Формализация и визуализация моделей

П. 3.2.3., с. 123 учебника

Информационные модели

наскальные рисунки

описательные модели

- рисунки

Например:

-Гелиоцентрическая модель мира Коперника

- Электростатическое взаимодействия двух зарядов

- Строение молекулы

Формальные языки

- математические формулы
- химические формулы
- нотная грамота
- языки программирования

Процесс построения информационных моделей с помощью формальных языков называется **формализацией**.

Таблица №1

№	Область применения	Описательная модель	Формализованная модель
1	*Химия*	Молекула воды состоит из атома кислорода и двух атомов водорода	H_2O
2	*Физика. Закон Кулона*	Сила взаимодействия двух точечных неподвижных заряженных тел в вакууме прямо пропорциональна произведению модулей зарядов и обратно пропорциональна квадрату расстояния между ними	$F = k \cdot \frac{q_1 \cdot q_2}{r^2}$
3	*Геометрия*	Площадь круга равна…	S = $\pi \cdot r^2$
4			
5			

Запишите в тетрадь ответы на следующие вопросы:

1. Приведите примеры **описательных** информационных моделей
2. Приведите пример **формализованных** информационных моделей
3. Самостоятельно заполните строки 4 и 5 в Таблице №1 (см. слайд №5)

Практическая работа
«Информационная модель преобразования одного объекта в другой»

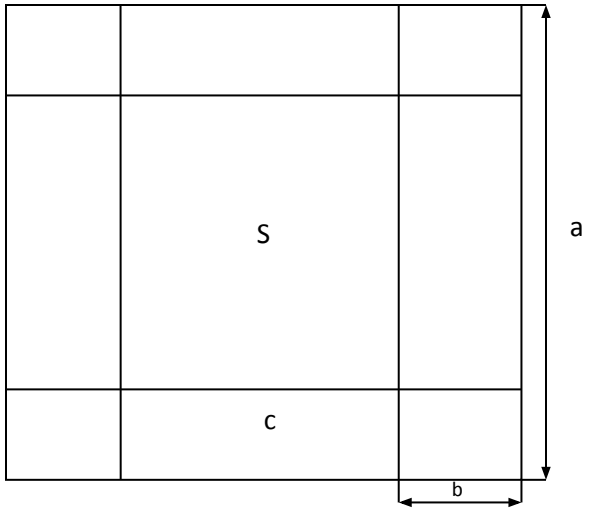

<u>Задача.</u> Имеется квадратный лист картона со стороной a = 24. Из листа делают коробку следующим образом: по углам вырезают четыре квадрата со стороной b <=a/2 и склеивают коробку с открытым верхом по сторонам вырезов. Составьте компьютерную модель в электронной таблице. (b_0 =1, шаг выреза - 1). Рассчитайте площадь дна и объем коробки с данным шагом и определите наибольший возможный объем коробки. Создайте копию таблицы и произведите расчеты с теми же данными, но с шагом изменения выреза в 0,5. Изменилось ли значение наибольшего возможного объема коробки?

Математическая модель

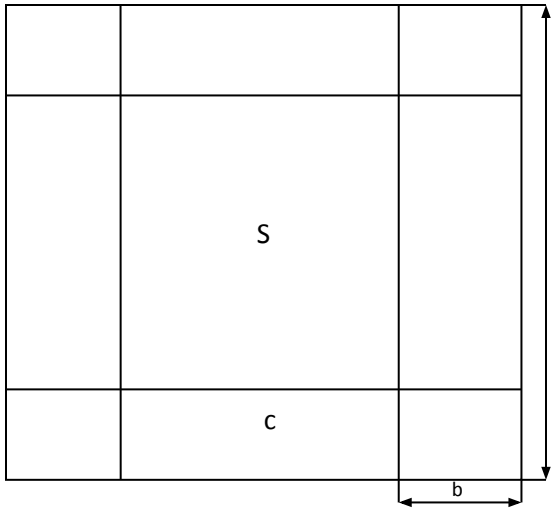

C = a-2*b - длина стороны дна,

S = c^2 -площадь дна,

V=S*b =$(a-2*b)^2$*b - объем (предмет оценки),

Где *a* - длина стороны картонного листа, *b* - длина выреза.

Информационная модель

В табличном процессор MS Excel создайте таблицу следующего вида

	A	B	C	D
1	**Склеивание коробки**			
2	Исходные данные			
3	Длина листа	**24**		
4	Шаг увеличения выреза	**1**		
5	**Расчет**			
6	Длина выреза	Длина стороны дна	Площадь дна	Объем
7	1			

Информационная модель

Введите формулы

	A	B	C	D
1	**Склеивание коробки**			
2	Исходные данные			
3	Длина листа	24		
4	Шаг увеличения выреза	1		
5	**Расчет**			
6	Длина выреза	Длина стороны дна	Площадь дна	Объем
7	1	=$B$3-2*A7	=B7*B7	=C7*A7
8	=A7+1	=$B$3-2*A8	=B8*B8	=C8*A8
9	=A8+1	=$B$3-2*A9	=B9*B9	=C9*A9
10	=A9+1	=$B$3-2*A10	=B10*B10	=C10*A10
11	…	…	…	…

Информационная модель

Полученная вами таблица должна иметь вид

	A	B	C	D
	Склеивание коробки			
1	Исходные данные			
2	Длина листа	24		
3	Шаг увеличения выреза	1		
4	**Расчет**			
5	Длина выреза	Длина стороны	Площадь	Объем
6	1	22	484	484
7	2	20	400	800
8	3	18	324	972
9	**4**	**16**	**256**	**1024**
10	5	14	196	980
11				
12				
13				

Компьютерный эксперимент

- 1. Исследовать, как изменяется наибольший объем коробки и соответствующий вырез при изменении стороны исходного листа (22, 18, 10, 45, 67 см)
- Подобрать размер картонного листа, из которого можно сделать картонную коробку с заданным наибольшим объемом (например, 5000 см^3).