Числа и цифры 1—5

Занятие 25

1

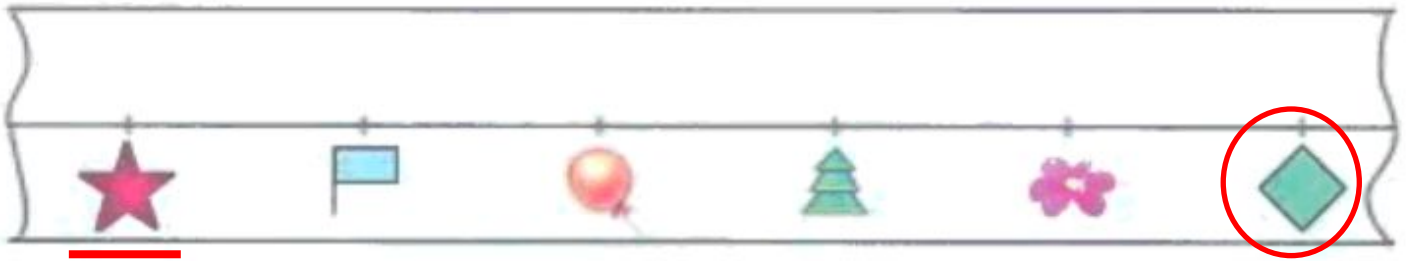

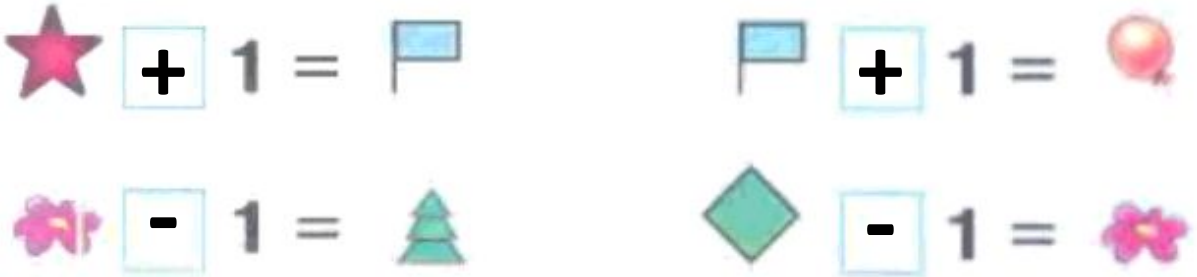

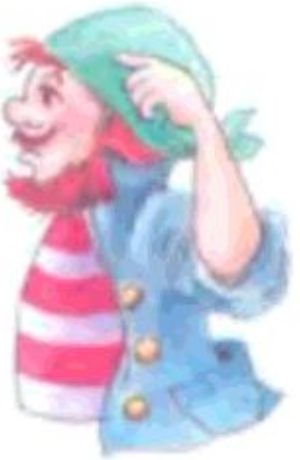

На полоске нарисован числовой отрезок. Вставь пропущенные знаки.

Подчеркните значок, который показывает самое маленькое число.
А самое большое – обведите.

2

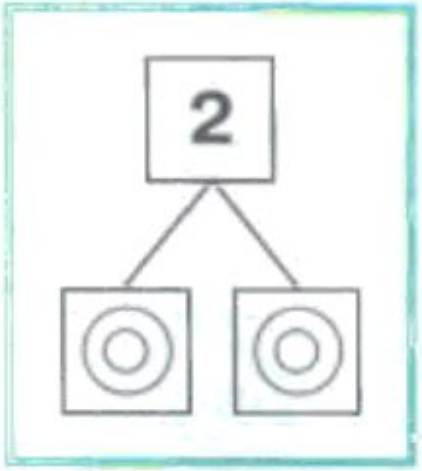

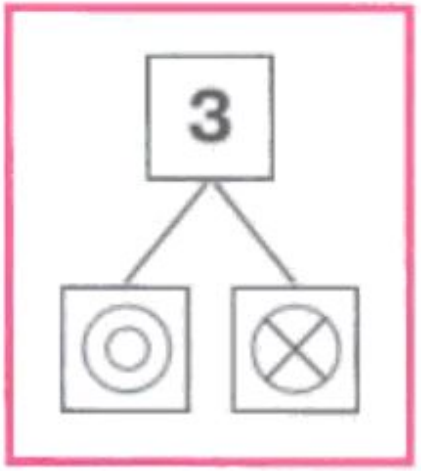

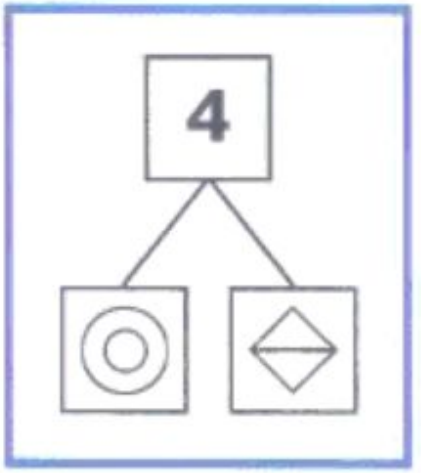

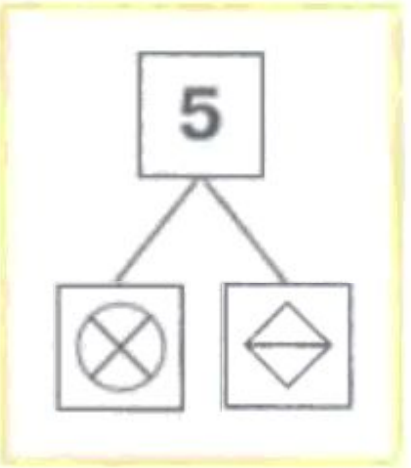

Расшифруй числа. Запиши состав числа 5, используя зашифрованные числа.

◎ — 1

⊗ — 2

⊖ — 3

2 3

3

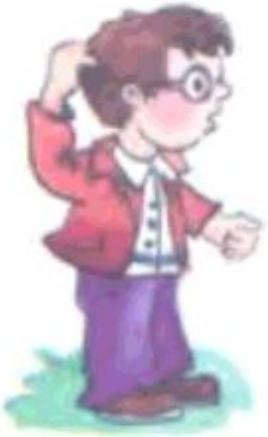

Сравни с помощью знаков >, < или =.

5 > 2	4 < 5	3 > 1
3 < 4	2 = 2	5 = 5
1 < 5	5 > 3	4 > 2

4

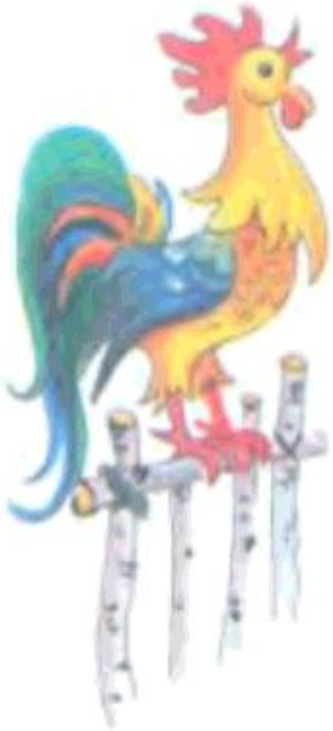

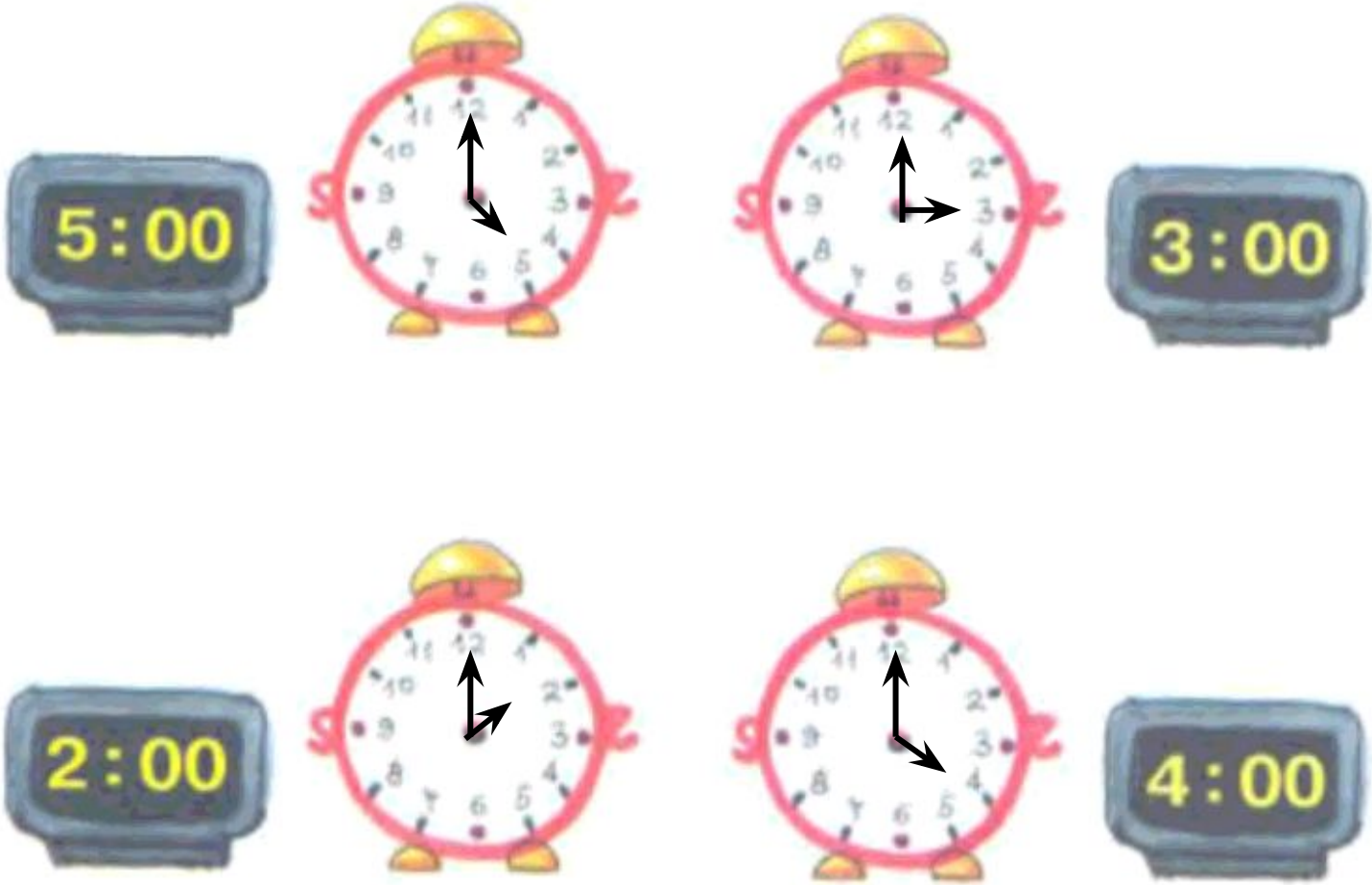

Нарисуй стрелки так, чтобы будильники показывали то же время, что электронные часы.

→ минутная стрелка

→ часовая стрелка

5

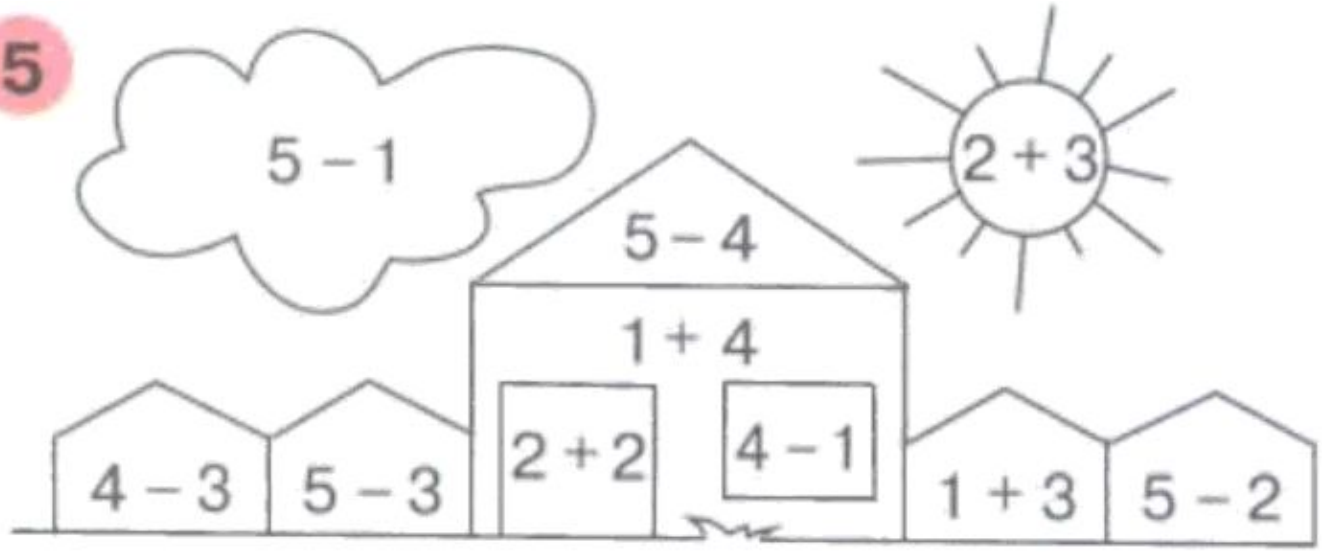

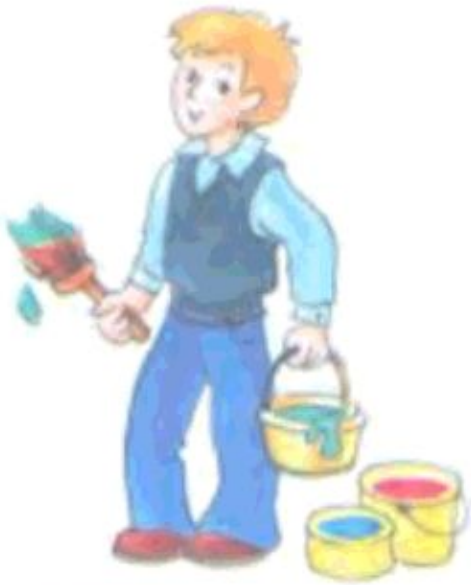

— 1 — 2 — 3 — 4 — 5

5

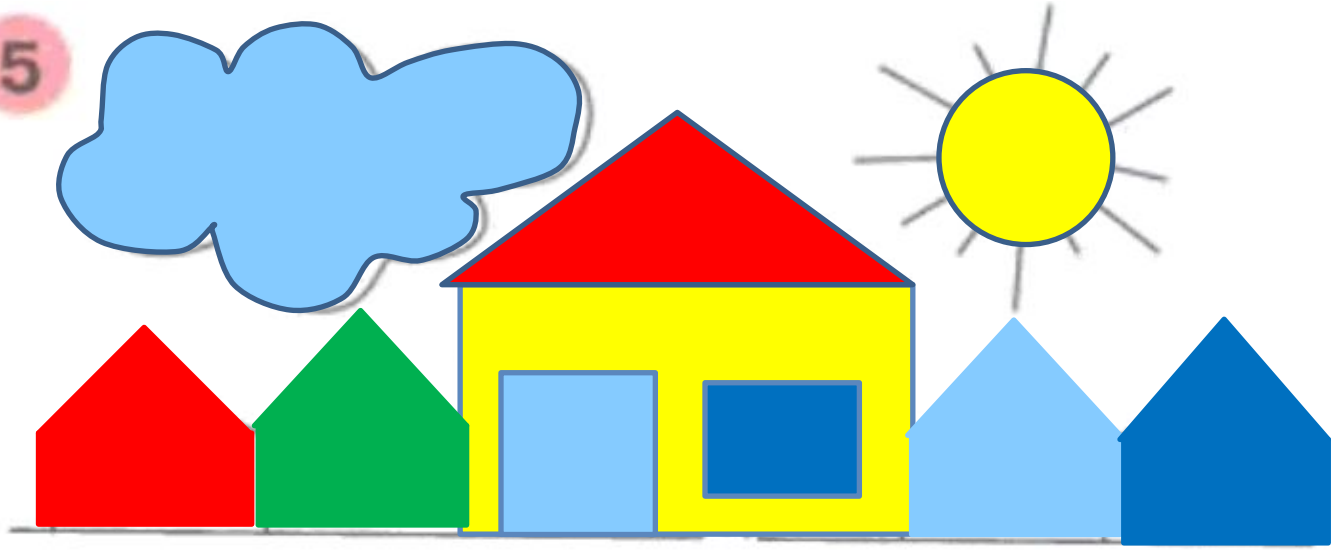

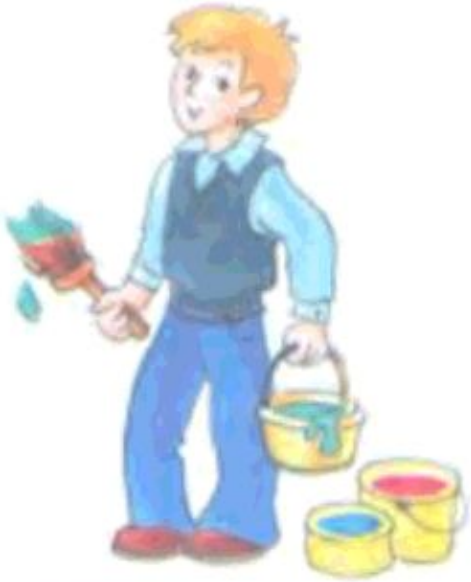

— 1 — 2 — 3 — 4 — 5

6

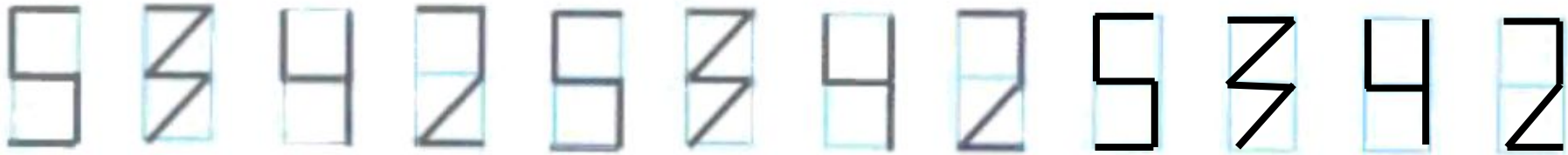

Продолжи ряд.