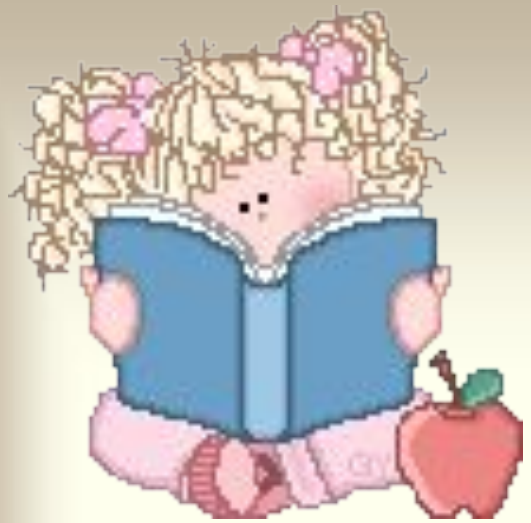

Тест по математике для 2 класса (конец года)

Результат теста

Верно: 10

Ошибки: 0

Отметка: 5

Найди число, в котором 9 дес.

10

90

9

Найди число, в котором 5дес.8ед.

5

85

58

Вставь пропущенное число: 30…50.

40

31

49

Найди на чертеже луч.

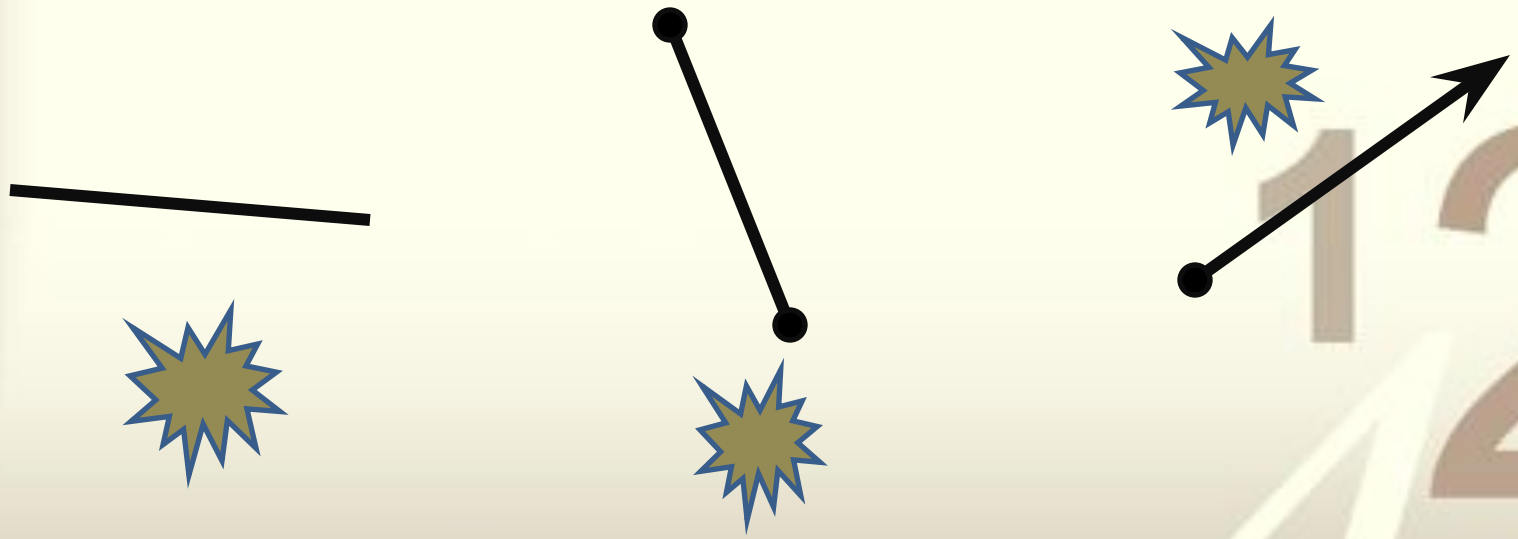

Закончи фразу: длина спички 4…

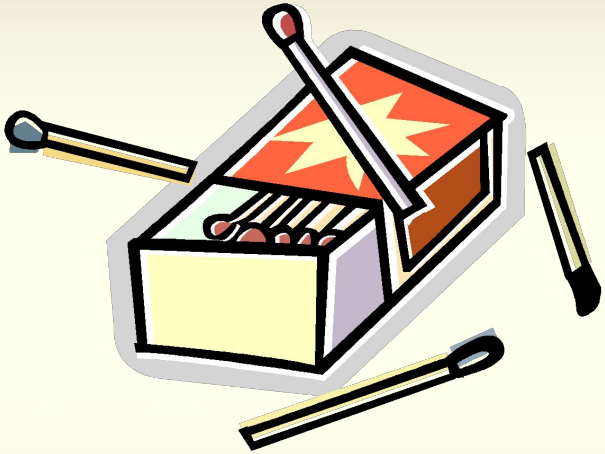

м

см

дм

Длина комнаты 5м, а ширина на 2м меньше. Чему равна ширина?

3м

7м

3дм

Назови фигуру.

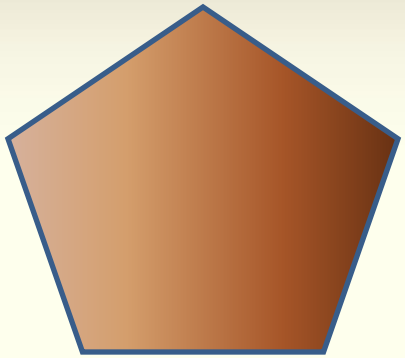

пятиугольник

прямоугольник

квадрат

Как называется фигура?

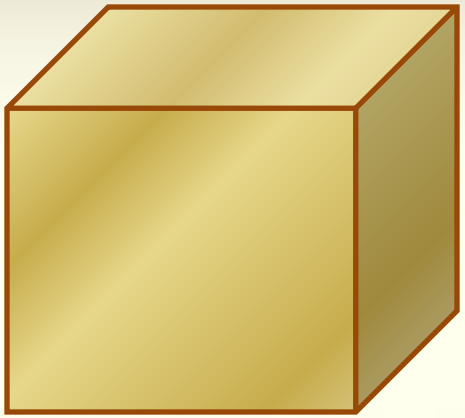

цилиндр

куб

квадрат

Реши граф.

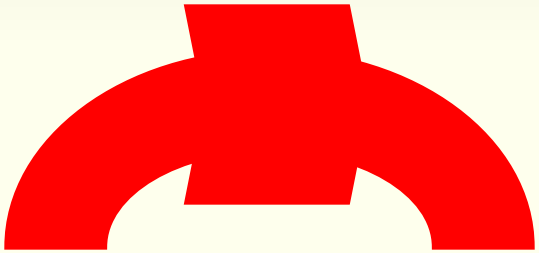

+...

24

36

12

50

40

Найди на чертеже цилиндр.

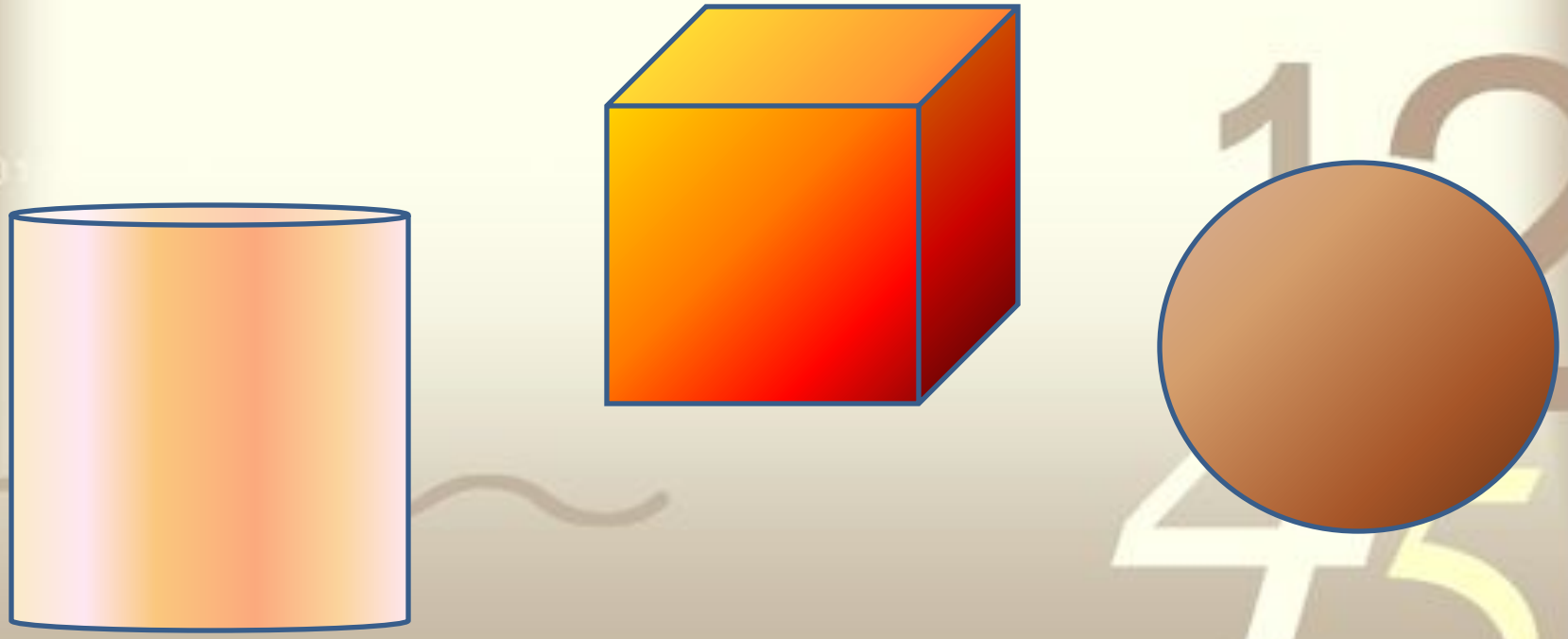