«Моя математика» 1 класс

Урок 16

Тема урока: «Отрезок»

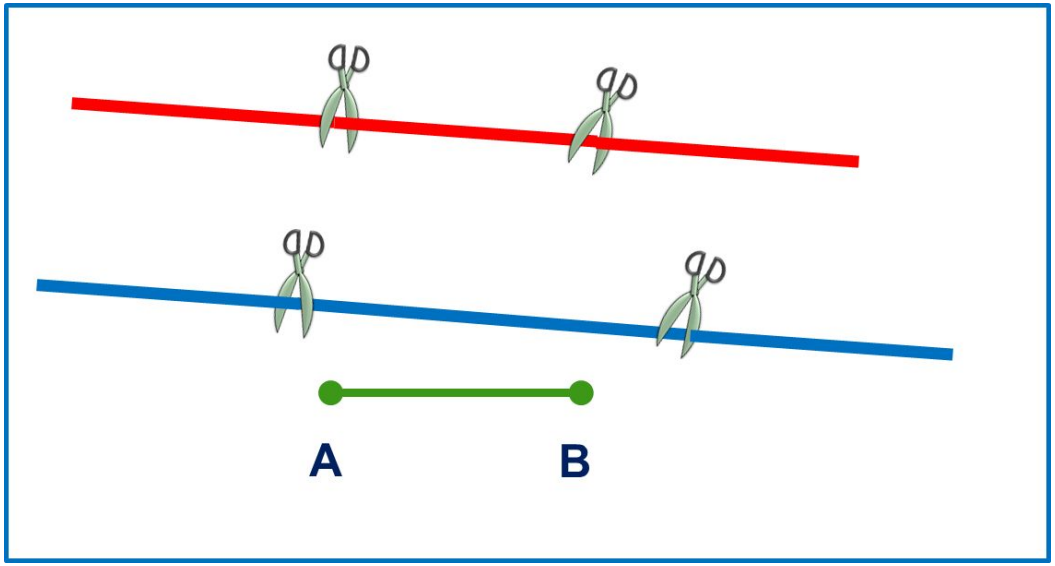

Автор презентации
Татузова Анна Васильевна
http://avtatuzova.ru
учитель школы № 1702
г. Москвы

Урок 16. Отрезок

1.

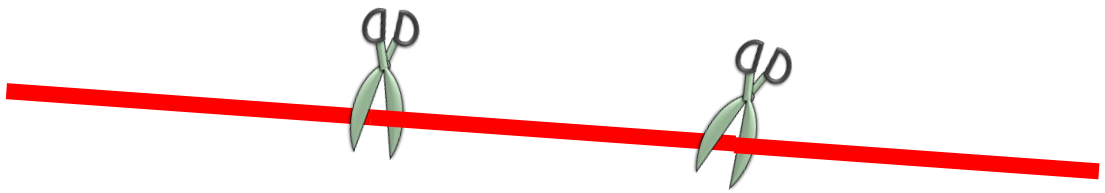

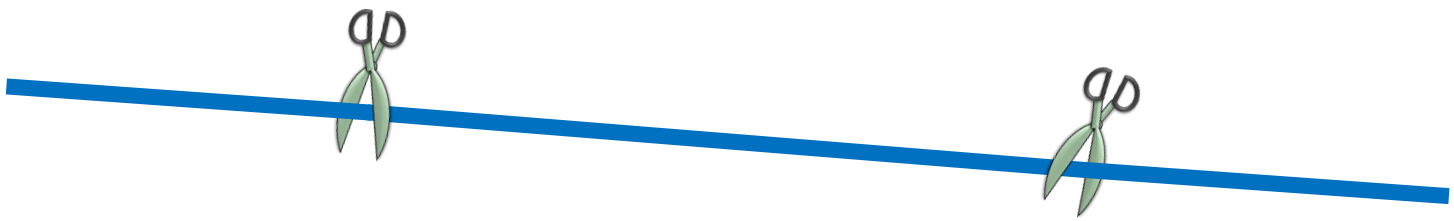

Рассмотри рисунок. Что мы сделали с прямой? Какие фигуры у нас получились?

Урок 16. Отрезок

2.

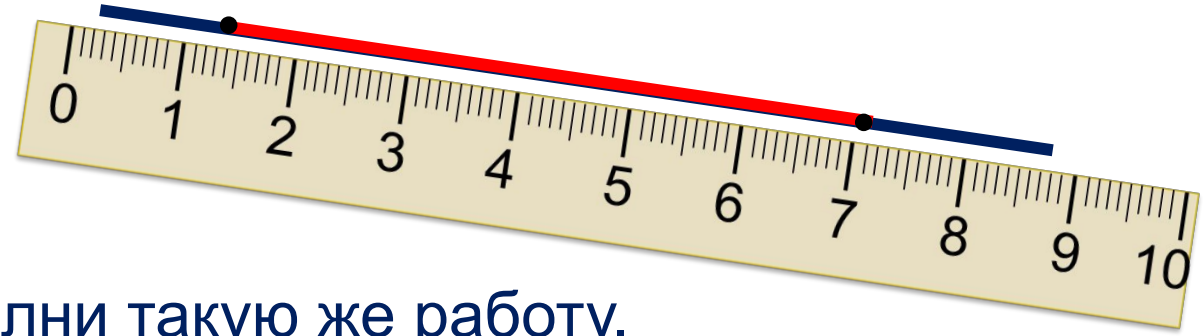

Катя поставила две точки. Провела через них прямую. Часть прямой между точками она выделила красным цветом.

- Выполни такую же работу.

Урок 16. Отрезок

2.

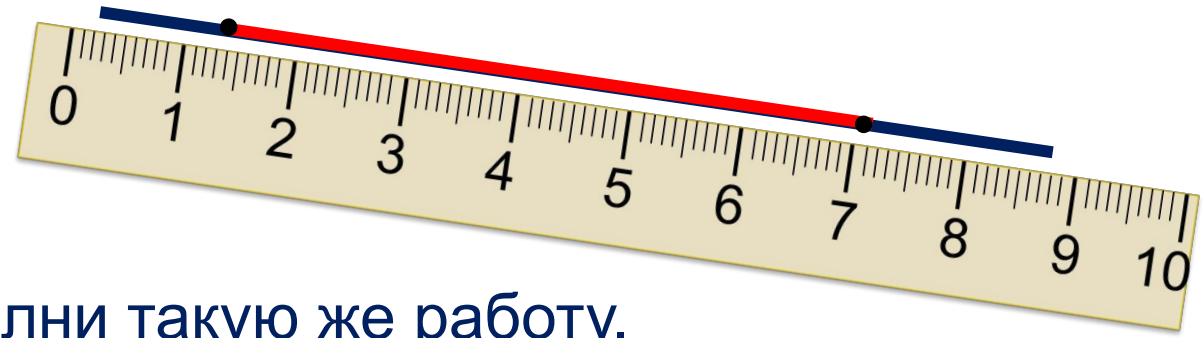

Катя поставила две точки. Провела через них прямую. Часть прямой между точками она выделила красным цветом.

- Выполни такую же работу.

? Как можно назвать фигуру, которая у вас получилась?

А

Б

! **Эта фигура – отрезок. Точки- концы отрезка. Их можно обозначить буквами.**

Урок 16. Отрезок

3. Катя начертила красный отрезок, Петя- синий, Вова – зелёный.

Как они назвали свои отрезки?

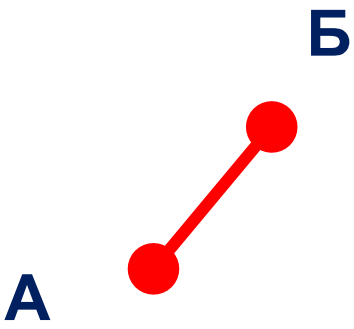

АБ или **БА**

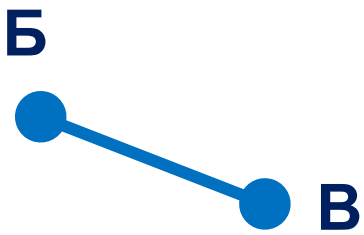

БВ или **ВБ**

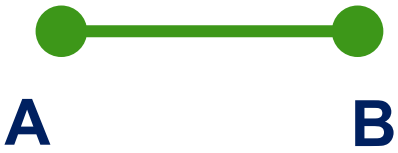

АВ или **ВА**

Урок 16. Отрезок

5. Найди неверные равенства и неравенства. Измени записи так, чтобы они стали верными.

1 = 1	1 < 1	2 > 1	2 = 2	1 = 2

= > <

Внимание!

Данное задание можно выполнить интерактивно.

Для этого презентацию надо перевести в режим редактирования.

Урок 16. Отрезок

5. Найди неверные равенства и неравенства. Измени записи так, чтобы они стали верными.

1 = 1	1 < 1	2 > 1	2 = 2	1 = 2

= > <

ПРОВЕРЬ!

Урок 16. Отрезок

7.

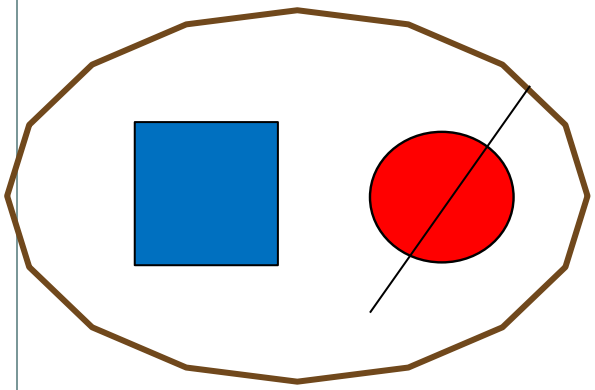

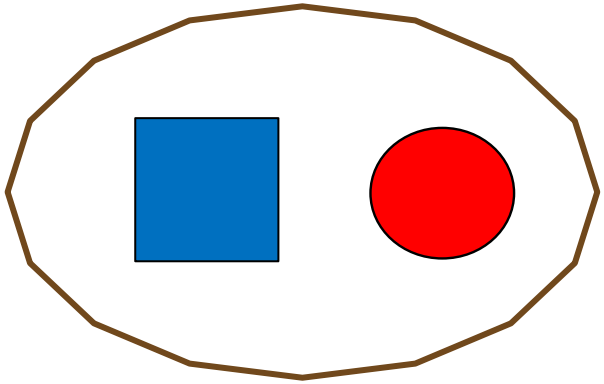

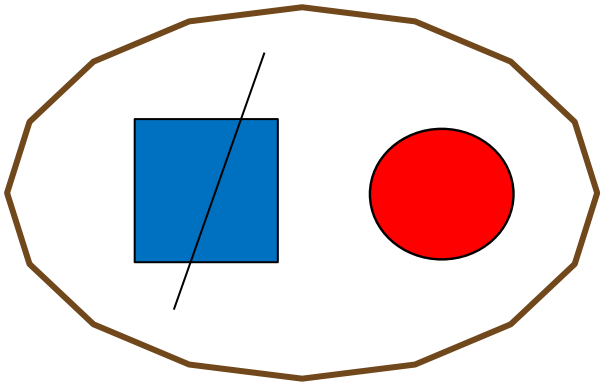

Помоги Кате, Пете и Вове подобрать числовые карточки к своим рисункам.

К. ☐ **П.** ☐ **В.** ☐

1 1 1 2 2 2

Внимание!

Данное задание можно выполнить интерактивно.

Для этого презентацию надо перевести в режим редактирования.

Урок 16. Отрезок

7.

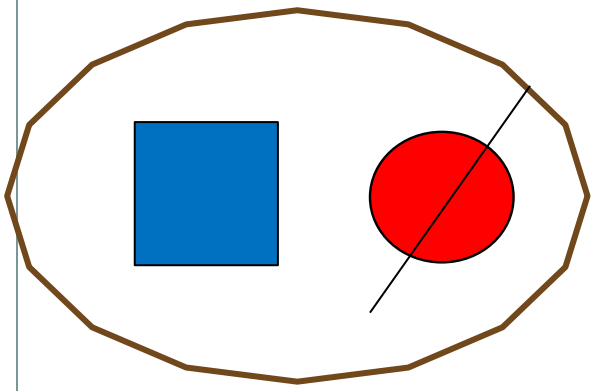

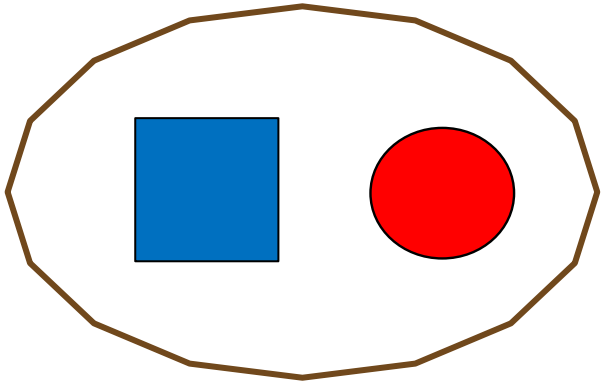

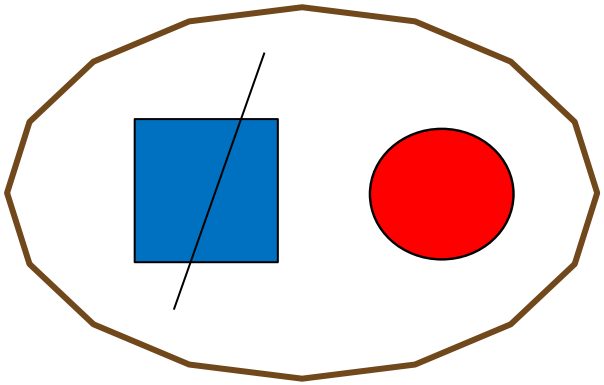

Помоги Кате, Пете и Вове подобрать числовые карточки к своим рисункам.

К. ☐ **П.** ☐ **В.** ☐

1 1 1 2 2 2

Урок 16. Отрезок

8.

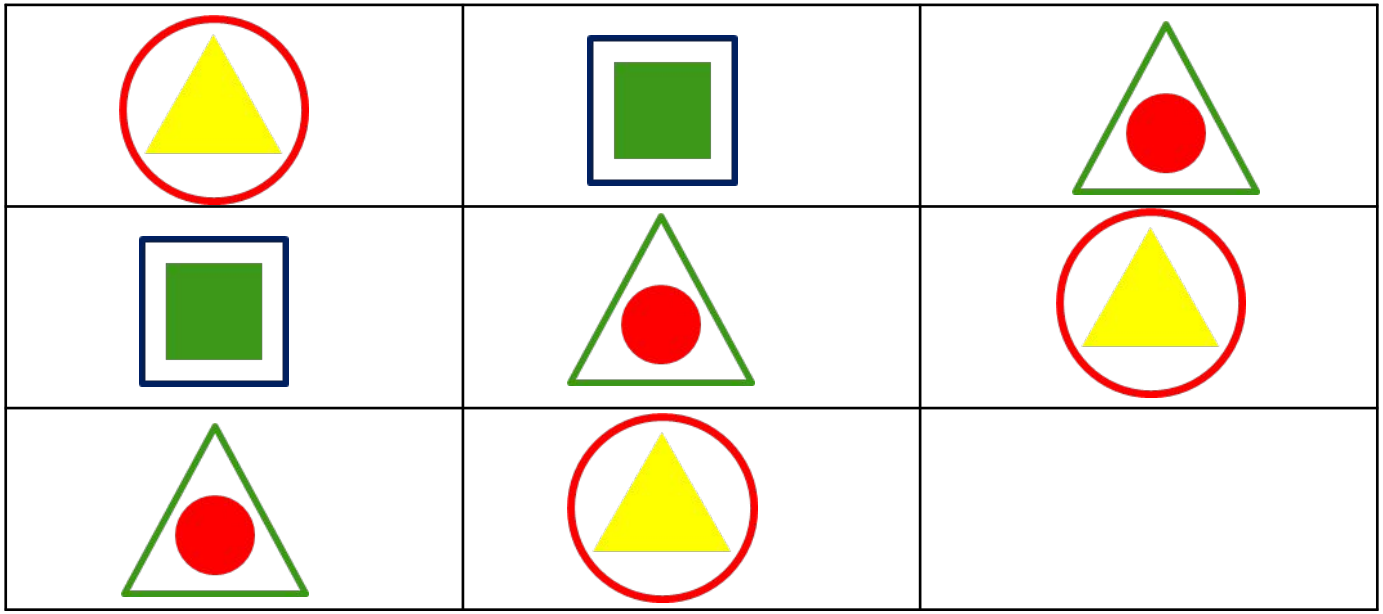

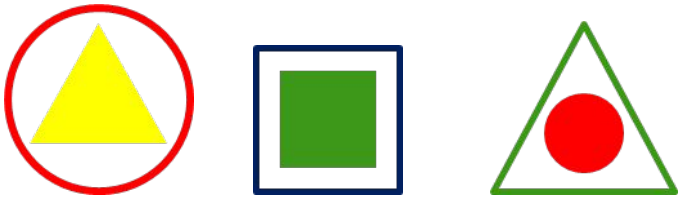

Назови недостающую фигуру.

Внимание!

Данное задание можно выполнить интерактивно.

Для этого презентацию надо перевести в режим редактирования.

Урок 16. Отрезок

8.

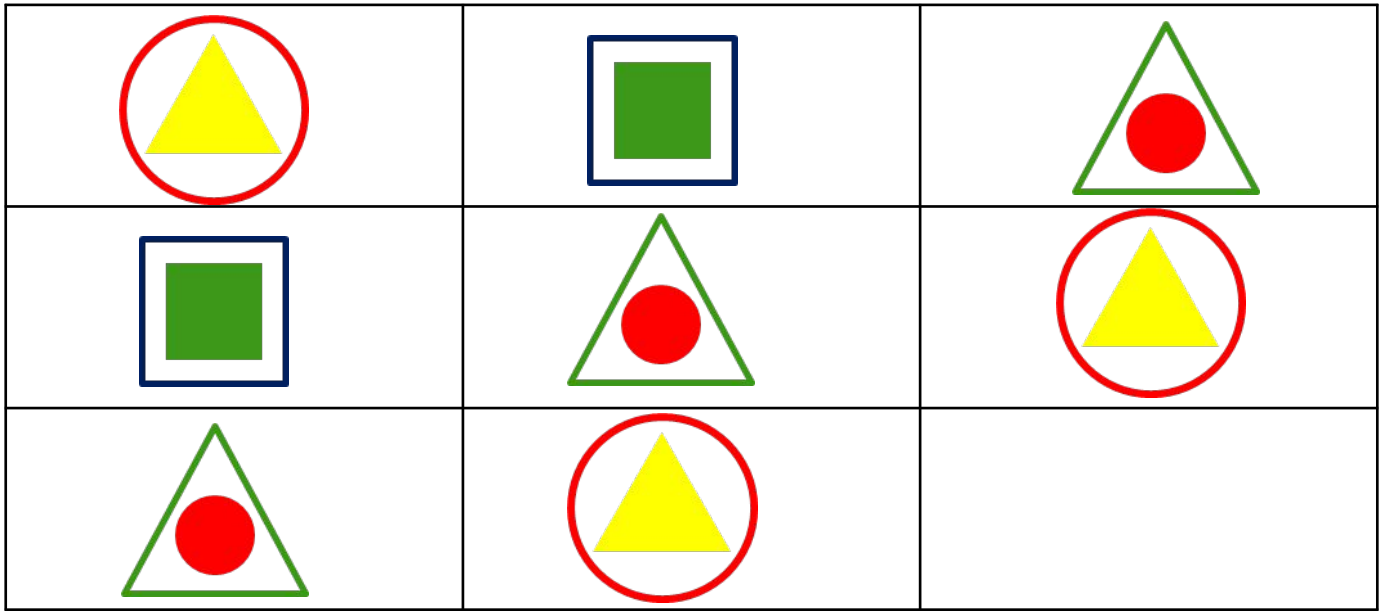

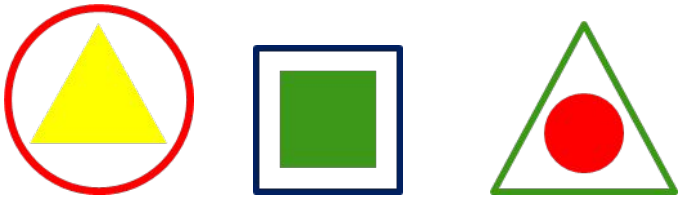

Назови недостающую фигуру.

Внимание!

Данное задание можно выполнять интерактивно. Во время демонстрации навести курсор на «лишнюю» фигуру до появления ладошки. Кликнуть!

Спасибо!