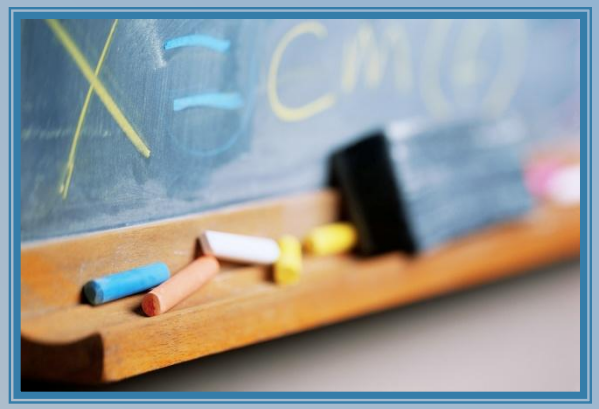

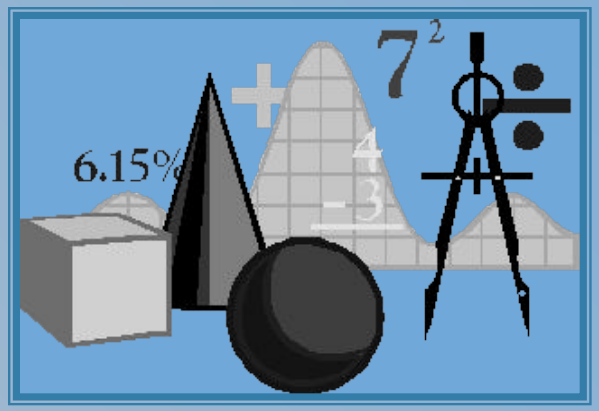

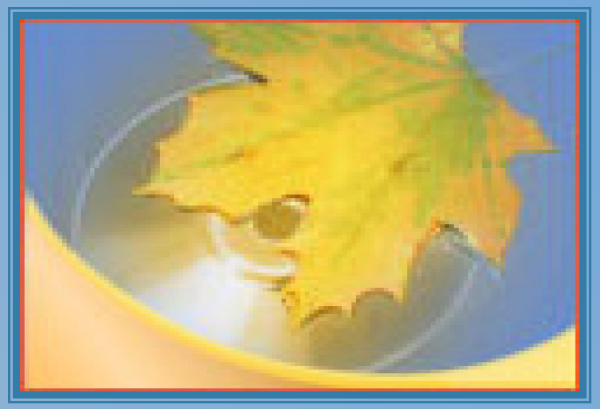

автор: Кондратьева Тамара Станиславовна

ГОУ СОШ № 534, город Москва

учитель математики,

первая квалификационная категория.

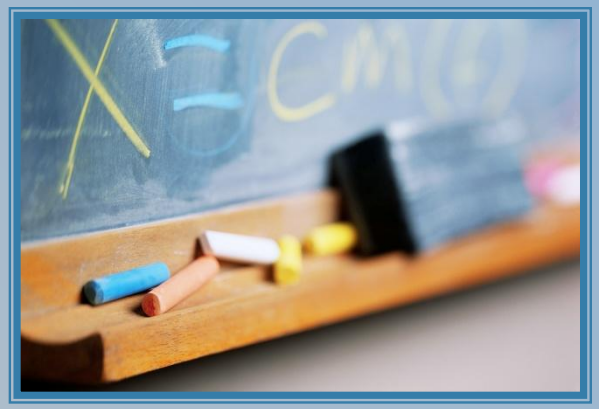

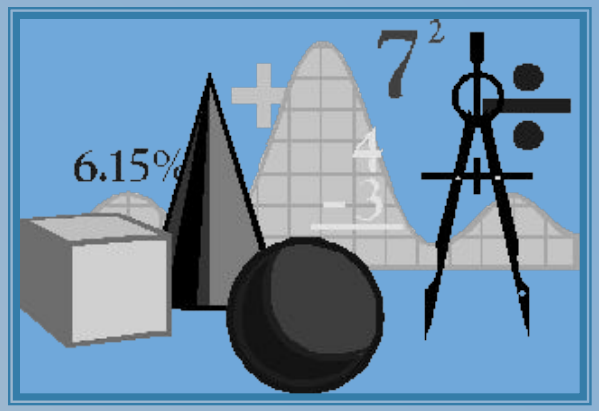

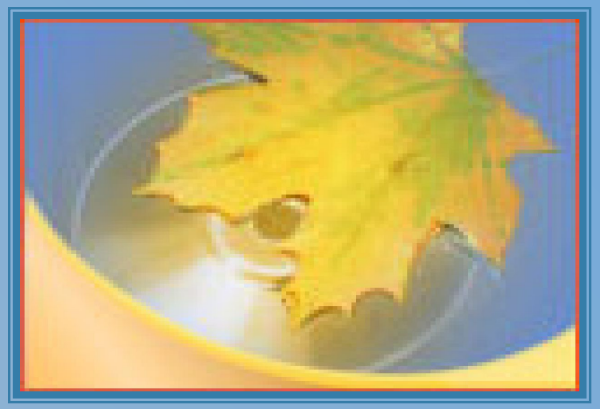

Квадратичная функция и квадратичные неравенства

9 класс

Интерактивный тренажер

Оглавление

График квадратичной функции и её свойства

- Вопрос №1
- Вопрос №2
- Вопрос №3
- Вопрос №4
- Вопрос №5
- Вопрос №6

Решение квадратичных неравенств

- Вопрос №7
- Вопрос №8
- Вопрос №9
- Вопрос №10

№1.

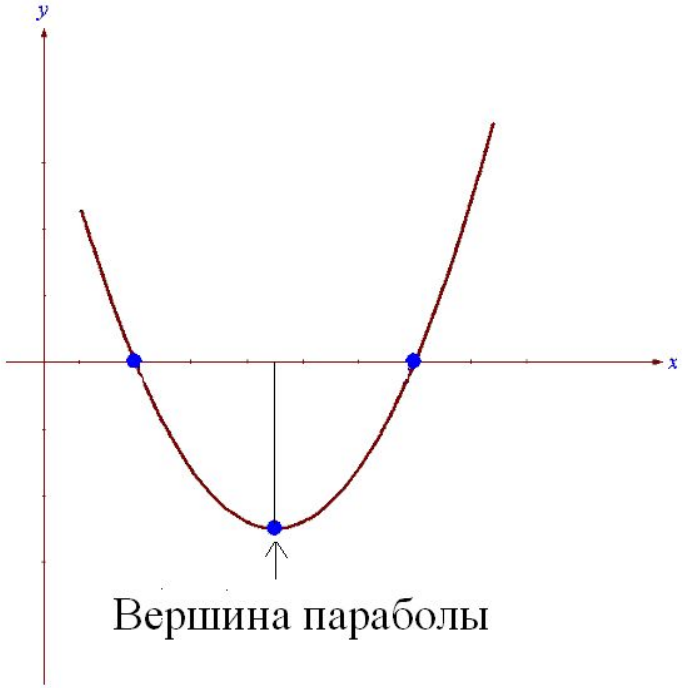

Найдите координаты вершины параболы:

$$y = -2x^2 + 8x - 13$$

а) (-2; - 5) **Неверно**

б) (- 2; - 9) **Неверно**

в) (2; 7) **Неверно**

г) (2; - 5) **Верно**

№2.

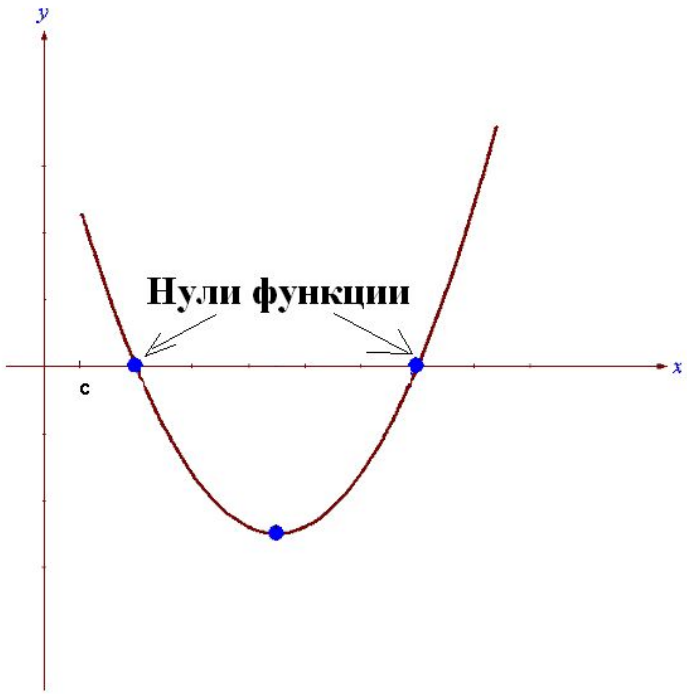

Найдите нули функции: $y = -9x + 7x^2$

а) $0;\ -1\frac{2}{7}.$ **Неверно**

б) $0;\ 1\frac{2}{7}.$ **Верно**

в) $0;\ \frac{7}{9}.$ **Неверно**

г) $0;\ -\frac{7}{9}.$ **Неверно**

№3.

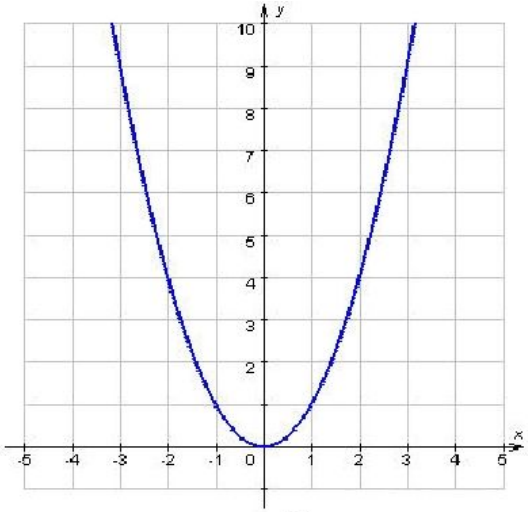

Найдите промежуток (промежутки) возрастания функции: $y = -2x^2 + 7x - 3$

а) $(-\infty; 1{,}75]$ **Верно**

б) $[1{,}75; +\infty)$ **Неверно**

в) $[-3{,}5; +\infty)$ **Неверно**

г) $(-\infty; 3{,}5]$ **Неверно**

Промежуток возрастания

№4. Найдите множество значений функции: $y = x^2 + 3x - 5$

а) $(-\infty; -5]$ **Неверно**

б) $[-5; +\infty)$ **Неверно**

в) $(-\infty; -7{,}25]$ **Неверно**

г) $[-7{,}25; +\infty)$ **Верно**

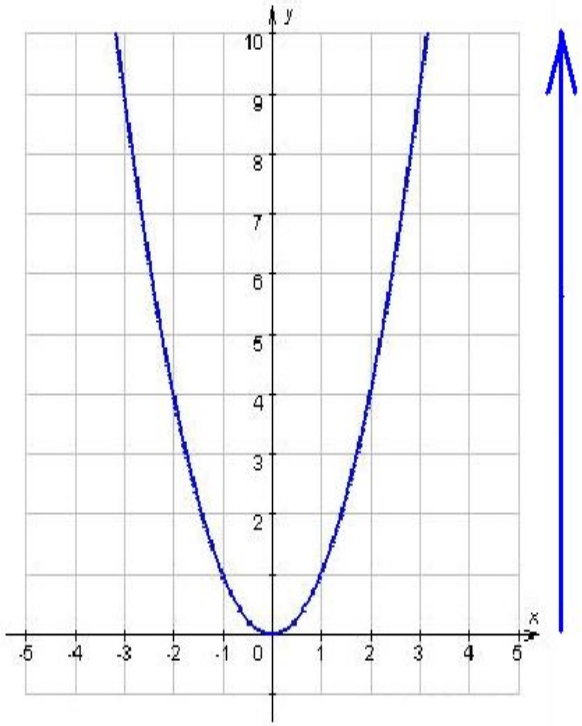

Множество значений функции

№5. Укажите график функции: $y = -x^2 + 4x - 3$

а)

Неверно

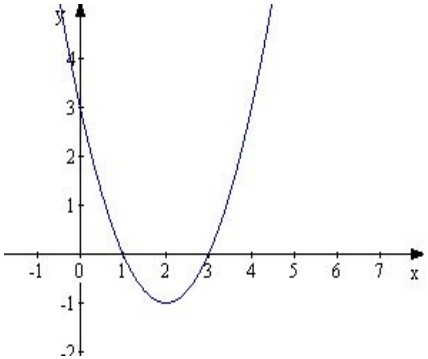

б)

Неверно

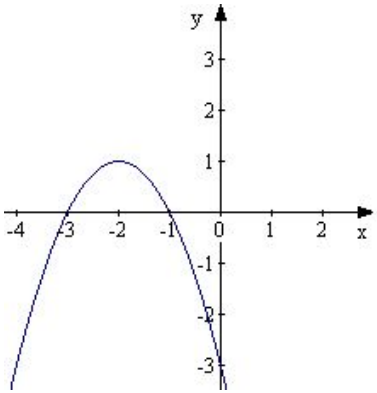

в)

Верно

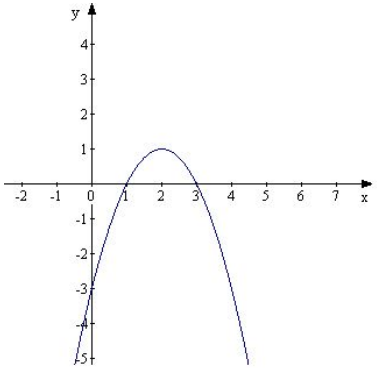

г)

Неверно

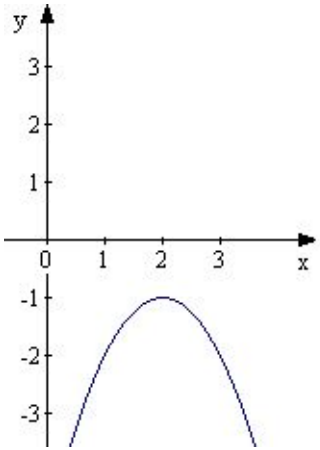

№6. Укажите график функции: $y = (x + 2)^2 + 1$

а)

Неверно

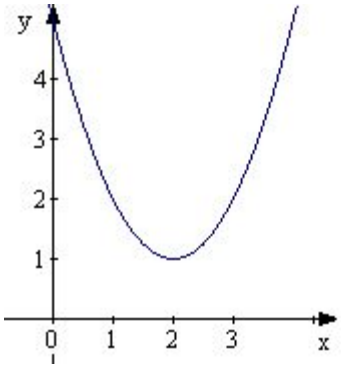

б)

Верно

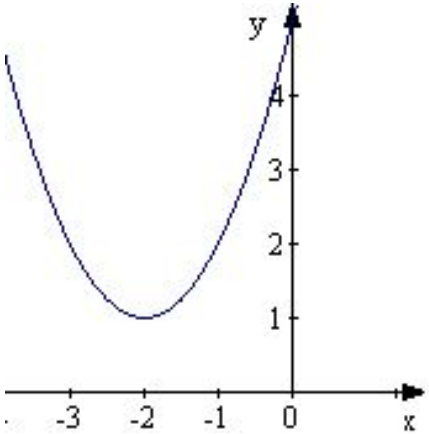

в)

Неверно

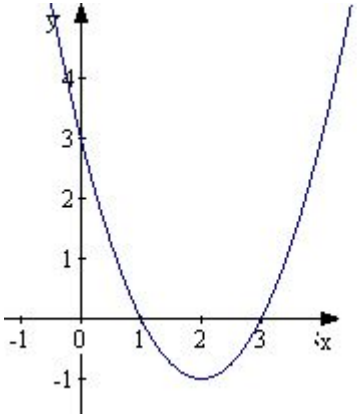

г)

Неверно

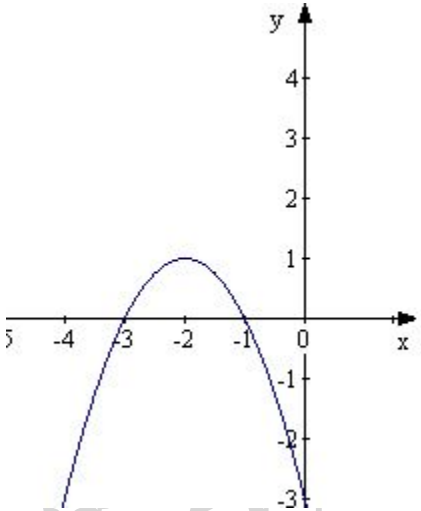

№7.

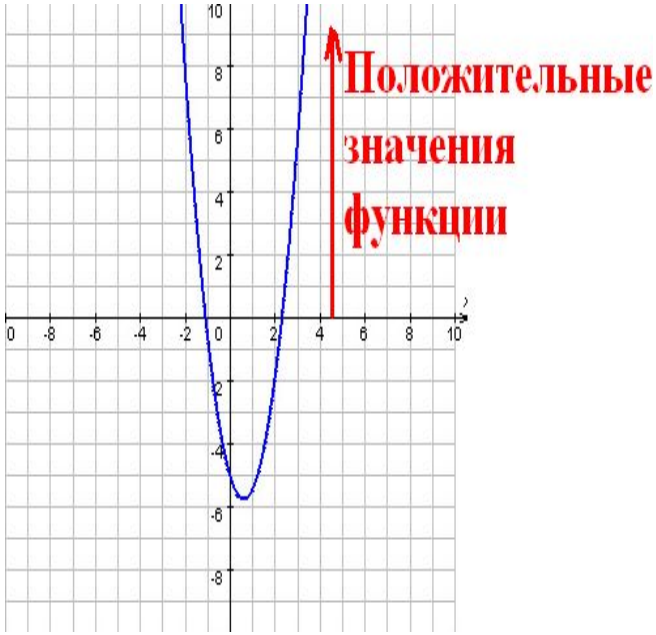

При каких значениях x значения функции $y = -x^2 - 2x + 8$ положительны?

а) $(-\infty;-4)\cup(2;+\infty)$ **Неверно**

б) $(-4;\ 2)$ **Верно**

в) $(-2;\ 4)$ **Неверно**

г) $(-\infty;-2)\cup(4;+\infty)$ **Неверно**

№8. Решите неравенство: $3x^2 - 5x + 2 \geq 0$

а) $(-\infty; -1] \cup \left[-\frac{2}{3}; +\infty\right)$

Неверно

б) $\left[-1; -\frac{2}{3}\right]$

Неверно

в) $\left[\frac{2}{3}; 1\right]$

Неверно

г) $\left(-\infty; \frac{2}{3}\right] \cup [1; +\infty)$

Верно

№9. Решите неравенство: $-x^2 + 9 > 0$

а) $(-\infty;-3)\cup(3;+\infty)$ **Неверно**

б) $(-\infty;\ 3)$ **Неверно**

в) $(-3;3)$ **Верно**

г) $(-3;+\infty)$ **Неверно**

№10. Решите неравенство и укажите наименьшее целое решение этого неравенства:

$$\frac{(3+x)^2}{5-x} \le 0$$

а) - 3

Неверно

б) - 2

Неверно

в) - 1

Неверно

г) 4

Верно

Литература:

- Алтынов П.И./ Алгебра. Тесты. 7 – 9 классы: Учебно-методическое пособие. – 3-е изд. – М.: Дрофа, 1999.

- Макарычев Ю.Н., Миндюк Н.Г., Нешков К.И., Суворова С.Б./ Алгебра. 9 класс: учебник для общеообразовательных учреждений. – 17-е изд. – М.: ОАО «Московские учебники», по лицензии ОАО «Издательство «Просвещение», 2010.

Источники иллюстраций:

- http://www.umsolver.com/image_rus/image_1.gif
- http://akak.ru/recipes/11651-kak-issledovat-funktsiyu-i-postroit-ee-grafik
- http://webmath.exponenta.ru/s/c/function/content/models/paraform.html
- На слайде №8 и №9 графики выполнены с помощью программы :

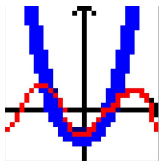

Graphics.exe