# Интерактивный тест

# “Формулы в электронных таблицах”

Фелофеева Татьяна Ивановна
учитель информатики
МБ ОУ Пузско-Слободской ООШ
Починковского района Нижегородской области

**Начать тест**

## Вопрос 1.

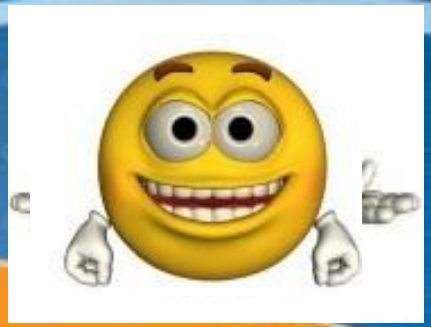

Сколько клеток входит в диапазон **A5:D8** ?

2

8

20

16

13

## Вопрос 2.

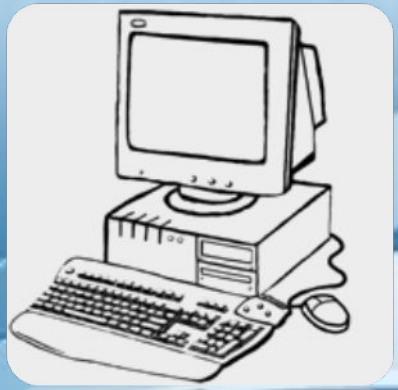

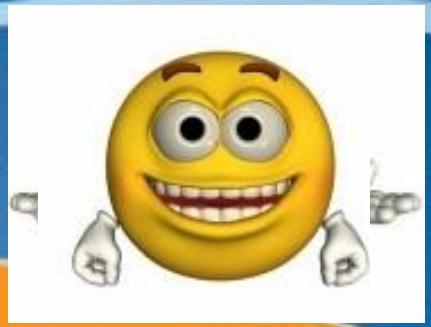

В электронных таблицах знак **$** перед номером строки в обозначении ячейки указывает на:

- денежный формат
- абсолютную адресацию
- относительную адресацию
- начало формулы
- перерасчёт номера строки

## Вопрос 3.

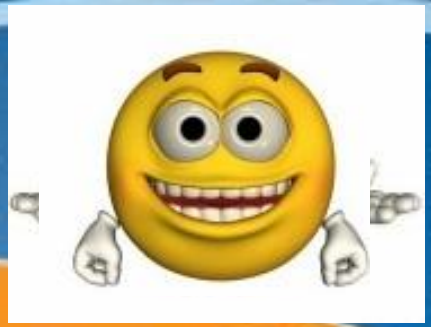

Дан фрагмент электронной таблицы в режиме отображения формул. Чему будут равны значения в ячейках **B2** и **B3** (после выхода из режима отображения формул) если в них скопировать содержание ячейки **B1**?

| | A | B |
|---|---|---|
| 1 | 20 | =$A$1+1 |
| 2 | | |
| 3 | | |

- 21 и 22
- 10 и 10
- 20 и 21
- 21 и 21
- 22 и 23

## Вопрос 4.

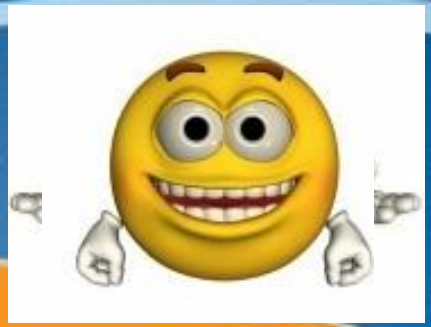

Дан фрагмент электронной таблицы в режиме отображения формул. Чему будут равны значения в ячейках **B3** и **B4** (после выхода из режима отображения формул) если в них скопировать содержание ячейки **B2**?

| | A | B |
|---|---|---|
| 1 | 0,1 | 0 |
| 2 | 0,2 | =B1+A$1 |
| 3 | | |
| 4 | | |

**0,1 и 0,2**

**0,3 и 0,4**

**0,2 и 0,3**

**0,3 и 0,2**

**0,1 и 0,1**

## Вопрос 5.

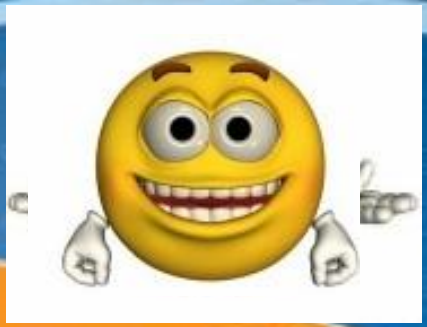

Дан фрагмент электронной таблицы, содержащий числа и формулы. После выполнения расчёта по формулам значение в ячейке **B3** равно:

| | A | B |
|---|---|---|
| **1** | 0,1 | 0 |
| **2** | 1 | =A2*2 |
| **3** | =A2+A1 | =A3*B2 |

**4,2**

**2,2**

**4**

**2,4**

**4,4**

## Вопрос 6.

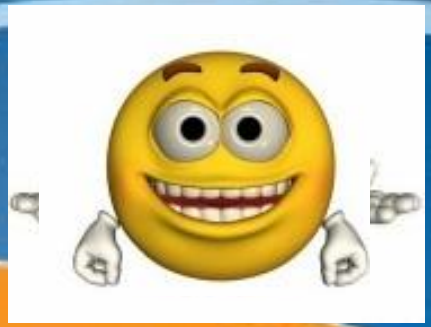

При копировании ячейки **D1**, содержащей формулу =МАКС(A1:C1), в ячейку **E2** эта ячейка будет содержать формулу:

| | A | B | C | D | E |
|---|---|---|---|---|---|
| 1 | | | | =МАКС(A1:C1) | |
| 2 | | | | | |

=МАКС(A1:C1)

=МАКС(A2:B3)

=МАКС(A2:C2)

=МАКС(A2:B2)

=МАКС(B2:D2)

## Вопрос 7.

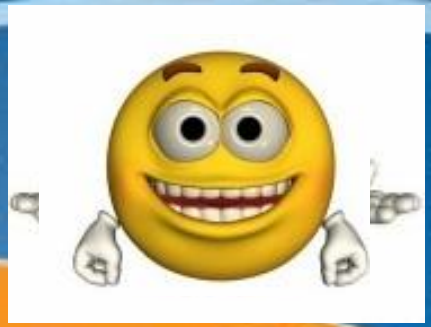

Дан фрагмент электронной таблицы. Определите, какое из утверждений истинно для этого фрагмента таблицы?

| | A | B | C | D |
|---|---|---|---|---|
| **1** | 1 | 8 | 5 | 9 |
| **2** | 9 | 5 | 3 | 15 |
| **3** | 7 | 7 | 9 | |
| **4** | | 24 | 3 | 6 |

**В ячейке D4 введена формула =(A1+B2+C3)/3**

**В ячейке C4 введена формула =МИН(A2;A3;C2)**

**В ячейке D1 введена формула =МАКС(A1:C1)**

**В ячейке D2 введена формула =СУММ(A2:C2)**

**В ячейке B4 введена формула =СУММ(B1:B3)*5**

## Вопрос 6.

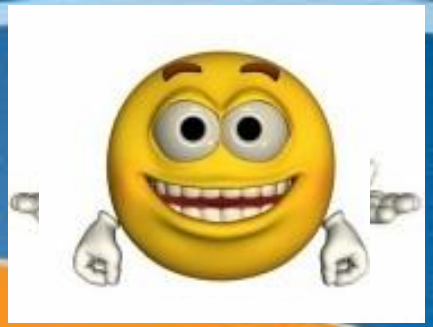

При копировании ячейки **D1**, содержащей формулу =МАКС(A1:C1), в ячейку **E2** эта ячейка будет содержать формулу:

| | A | B | C | D | E |
|---|---|---|---|---|---|
| 1 | | | | =МАКС(A1:C1) | |
| 2 | | | | | |

=МАКС(A1:C1)

=МАКС(A2:B3)

=МАКС(A2:C2)

=МАКС(A2:B2)

=МАКС(B2:D2)

## Вопрос 8.

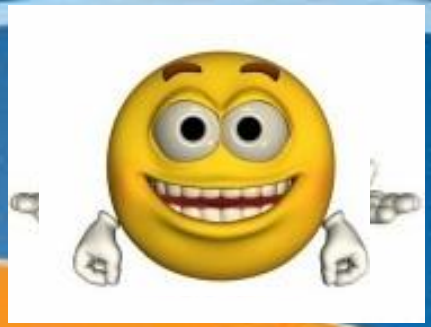

При копировании содержимого ячейки **A2** в клетки **B2** и **A3** в них были внесены формулы =$A1+C1 и =$A2+B2 соответственно. Какая формула была в ячейке **A2**?

| | A | B |
|---|---|---|
| 1 | | |
| 2 | | =$A1+C1 |
| 3 | =$A2+B2 | |

=$A$1+B1

=$A1+B1

=$A1+C1

=$A$1+C1

=A1+B1

# Поздравляем!!!
# Вы прошли тест!!!

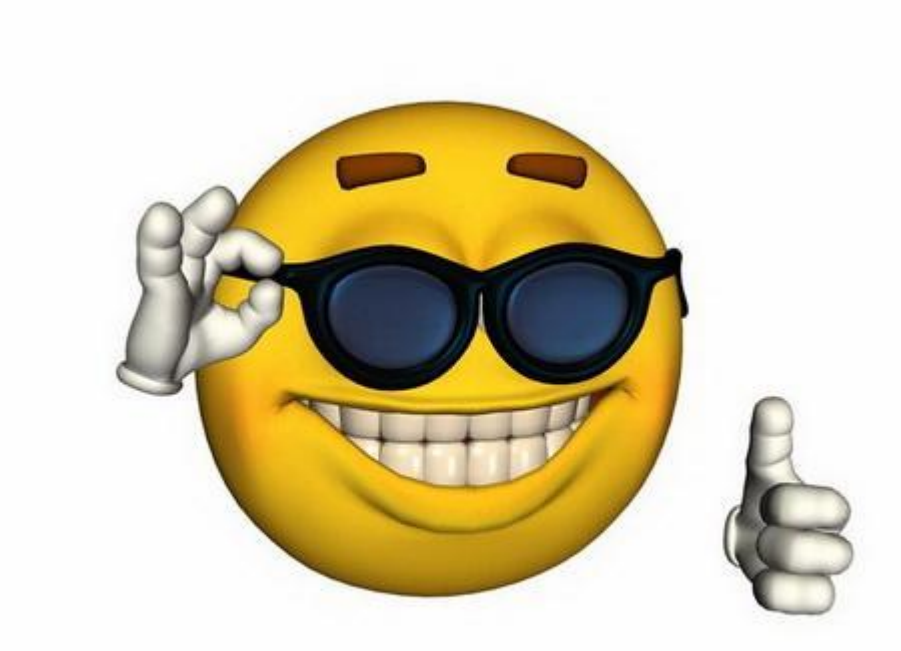

Список источников

# Список источников:

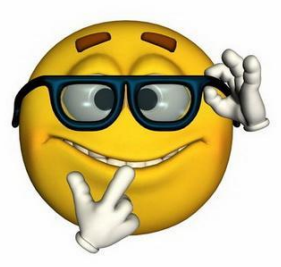


- Семакин И.Г. Информатика и ИКТ. Базовый уровень : учебник для 10-11 классов / И.Г. Семакин, Е.К. Хеннер. – 8-е изд. – М. : БИНОМ. Лаборатория знаний, 2012. – 2446 с. : ил.
- Горячев А.В. Информатика. 7 кл. : учеб. для общеобразоват. учреждений : в 2-х кн. Кн. 1 / А.В. Горячев, Л.А. Макарина, А.В. Паволоцкий, Н.С. Платонова. – М. : Баллас, 2014. – 256 с. : ил. (Образовательная система «Школа 2100»)
- Угринович Н.Д. Информатика и ИКТ. Профильный уровень : учебник для 10 класса / Н.Д. Угринович. – 3-е изд., испр. – М. : БИНОМ. Лаборатория знаний, 2008. – 387 с. : ил.
- http://www.tvoyrebenok.ru/fon-dlya-prezentacii.shtml
  фон для презентаций.
- http://files.school-collection.edu.ru/dlrstore/fb5fde5a-6ab7-4bc4-8033-875eccdc6cc7/9_146.swf
- http://school-collection.edu.ru/catalog/rubr/a30a9550-6a62-11da-8cd6-0800200c9a66/?interface=pupil&class[]=51&subject[]=19
- http://www.olimpus.org.ru/2013-07-23-08-13-22
- http://konkurskit.org/online-test.php
- http://tapisarevskaya.rusedu.net/post/1415/15332
  смайлики для презентаций


Выход