# Получение схемы логического элемента по итоговым значениям логической функции с использованием СДНФ ИЛИ СКНФ

**Учитель Информатики и ИКТ**
**Тропин Константин Львович**

МБОУ Гимназия
г.Новый Уренгой
2014г.

# Определения:

- **Конъюнкция – логическое умножение.**
- **Элементарной конъюнкцией** называется конъюнкция нескольких переменных, взятых с отрицанием или без отрицания, причем среди переменных могут быть одинаковые:
  $\neg C \wedge C$;
  $C \wedge \neg A$;
  $\neg C \wedge B \wedge \neg A$ ;
- **Дизъюнкция –логическое сложение.**
- **Элементарной дизъюнкцией** называется дизъюнкция нескольких переменных, взятых с отрицанием или без отрицания, причем среди переменных могут быть одинаковые:
  $\neg C \vee C$;
  $C \vee \neg A$;
  $\neg C \vee B \vee \neg A$ ;

# ДНФ и КНФ

- Всякую дизъюнкцию элементарных конъюнкций назовем **дизъюнктивной нормальной формой** (ДНФ): $(C \wedge C \wedge \neg B) \vee (\neg C \wedge A)$
- Всякую конъюнкцию элементарных дизъюнкций назовем **конъюнктивной нормальной формой** (КНФ): $(C \vee C \vee \neg B) \wedge (\neg C \vee A)$

# СКНФ и СДНФ

- **Совершенной ДНФ** называется ДНФ, в которой нет одинаковых элементарных конъюнкций и все конъюнкции состоят из одного и того же набора переменных, в который каждая переменная входит только один раз ( возможно с отрицанием) $(C \wedge B \wedge \neg A) \vee (C \wedge B \wedge A)$

- **Совершенной КНФ** называется КНФ, в которой нет одинаковых элементарных дизъюнкций и все дизъюнкции состоят из одного и того же набора переменных, в который каждая переменная входит только один раз ( возможно с отрицанием) $(\neg C \vee B \vee A) \wedge (C \vee \neg B \vee A)$

# Алгоритм получения СДНФ по таблице истинности:

**Дана таблица итоговых значений логической функции**

| F(A,B,C) |
|---|
| 1 |
| 0 |
| 1 |
| 0 |
| 1 |
| 0 |
| 0 |
| 0 |

1. Записываем исходные значения логических переменных.
2. Применяем СДНФ (так как значений «1» меньше):
3. Обрабатываем те строки ТИ, в последнем столбце которых стоят «1»
4. Выписываем для каждой отмеченной строки конъюнкцию все переменных следующим образом: если значение логической переменной в данной строке =1, то в конъюнкцию включают саму эту переменную, если =0, то ее отрицание:
5. Все полученные конъюнкции связать в дизъюнкцией (записат произведение сумм):
6. Упрощаем логическое выражение, применяя законы алгебры логики
   - Склеивания
   - Распределительный
   - Поглощения

| A | B | C | F(A,B,C) |
|---|---|---|---|
| 0 | 0 | 0 | 1 |
| 0 | 0 | 1 | 0 |
| 0 | 1 | 0 | 1 |
| 0 | 1 | 1 | 0 |
| 1 | 0 | 0 | 1 |
| 1 | 0 | 1 | 0 |
| 1 | 1 | 0 | 0 |
| 1 | 1 | 1 | 0 |

- Записываем СДНФ
- $(\neg a \wedge \neg в \wedge \neg c) \vee (\neg a \wedge в \wedge \neg c) \vee (a \wedge \neg в \wedge \neg c) =$

- 1) Применяем закон склеивания к 1-му и 3-му выражениям $(\neg a \wedge \neg в \wedge \neg c) \vee (\neg a \wedge в \wedge \neg c) \vee (\neg a \wedge \neg в \wedge \neg c) =$
- 2) Применяем распределительный закон $(\neg в \wedge \neg c) \vee (\neg a \wedge в \wedge \neg c) =$
- 3) Применяем закон поглощения $\neg c \wedge (\neg в \vee (\neg a \wedge в)) = \neg c \wedge (\neg в \vee (\neg a))$
- 4) Проставляем на полученной формуле порядок выполнения логических операций согласно приоритета

- $\neg c \wedge (\neg в \vee (\neg a))$

  3 5 2 4 1

изображаем каждую операцию на схеме логического элемента по порядку, заменяя операции соответствующим значком:

- ¬c Λ(¬в V(¬a))

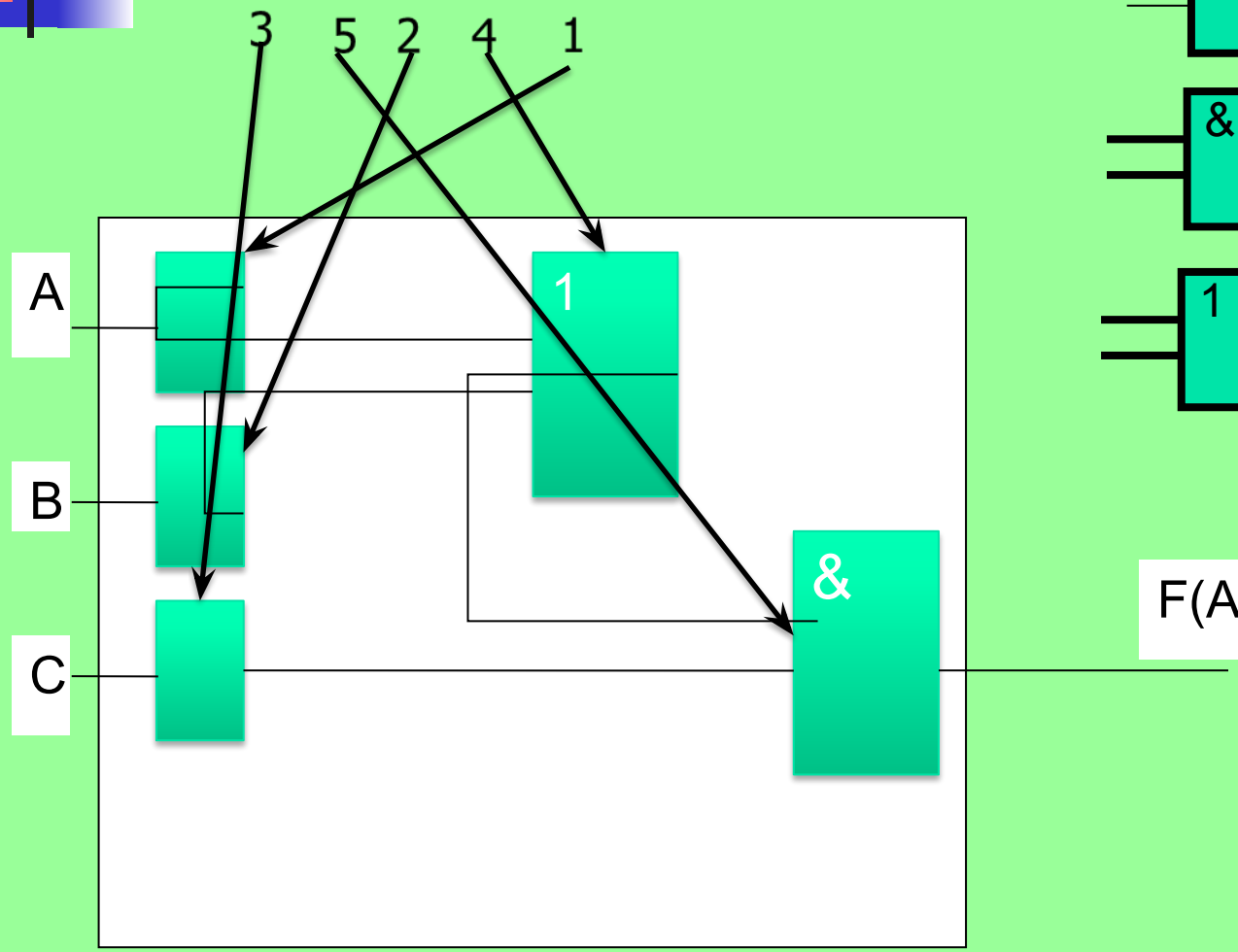


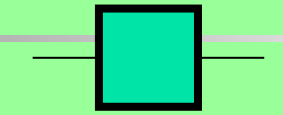

Инверсия ¬

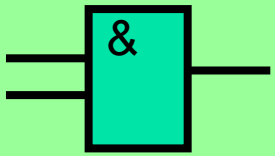


Конъюнкция Λ

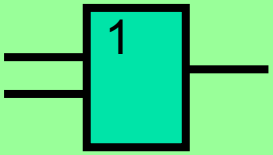


Дизъюнкция v

# Алгоритм получения СКНФ по таблице истинности:

**(В случае если среди значений функции значений «0»меньше, применяют СКНФ)**

- Отметить те строки таблицы истинности, в последнем столбце которых стоят 0:
- Выписать для каждой отмеченной строки дизъюнкцию всех переменных следующим образом: если значение некоторой переменной в данной строке =0, то в дизъюнкцию включают саму эту переменную, если =1, то ее отрицание:
- Все полученные дизъюнкции связать в конъюнкцию(записать сумму произведений):
- Упростить логическое выражение, применив законы
  - Склеивания
  - Распределительный
  - Поглощения
- (Предлагается выполнить самостоятельно)

# Задания: построить схемы логических элементов, реализующих заданные логические функции

| 1 вариант | 2 вариант | 3 вариант | 4. Вариант | 5. Вариант | 6. Вариант | 7. Вариант |
|---|---|---|---|---|---|---|
| F(A,B,C) | F(A,B,C) | F(A,B,C) | F(A,B,C) | F(A,B,C) | F(A,B,C) | F(A,B,C) |
| 1 | 0 | 0 | 1 | 0 | 1 | 1 |
| 1 | 1 | 0 | 0 | 0 | 0 | 1 |
| 0 | 0 | 0 | 1 | 1 | 1 | 1 |
| 1 | 1 | 0 | 1 | 1 | 1 | 1 |
| 1 | 0 | 1 | 0 | 0 | 1 | 0 |
| 1 | 1 | 0 | 0 | 0 | 0 | 0 |
| 0 | 0 | 1 | 0 | 1 | 1 | 1 |
| 0 | 0 | 1 | 0 | 0 | 0 | 0 |

*Законы алгебры логики:*

| | | | |
|---|---|---|---|
| Закон двойного отрицания | 1 | $a \equiv \bar{\bar{a}}$ | Двойное отрицание исключает отрицание. |
| Переместительный (коммутативный) закон | 2 | $a \vee b \equiv b \vee a$ | Для логического сложения |
| | 3 | $a \wedge b \equiv b \wedge a$ | Для логического умножения |
| Сочетательный (ассоциативный) закон: | 4 | $(a \vee b) \vee c \equiv a \vee (b \vee c) \equiv a \vee b \vee c$ | Для логического сложения |
| | 5 | $(a \wedge b) \wedge c \equiv a \wedge (b \wedge c) \equiv a \wedge b \wedge c$ | Для логического умножения |
| Распределительный (дистрибутивный) закон | 6 | $(a \vee b) \wedge c \equiv (a \wedge c) \vee (b \wedge c)$ | Для логического сложения |
| | 7 | $(a \wedge b) \vee c \equiv (a \vee c) \wedge (b \vee c)$ | Для логического умножения |
| Закон общей инверсии (законы де Моргана) | 8 | $\overline{a \vee b} \equiv \bar{a} \wedge \bar{b}$ | Для логического сложения |
| | 9 | $\overline{a \wedge b} \equiv \bar{a} \vee \bar{b}$ | Для логического умножения |
| Закон идемпотентности | 10 | $a \vee a \equiv a$ | Для логического сложения |
| | 11 | $a \wedge a \equiv a$ | Для логического умножения |
| Законы исключения констант | 12 | $a \vee 1 \equiv 1$ | Для логического сложения |
| | 13 | $a \vee 0 \equiv a$ | |
| | 14 | $a \wedge 1 \equiv a$ | Для логического умножения |
| | 15 | $a \wedge 0 \equiv 0$ | |
| Закон противоречия | 16 | $a \wedge \bar{a} \equiv 0$ | Для логического умножения |
| Закон исключающего третьего | 17 | $a \vee \bar{a} \equiv 1$ | Для логического сложения |
| Закон поглощения | 18 | $a \vee (a \wedge b) \equiv a$ <br> $a \vee (\bar{a} \wedge b) \equiv a \vee b$ | Для логического сложения |
| | 19 | $a \wedge (a \vee b) \equiv a$ <br> $a \wedge (\bar{a} \vee b) \equiv a \wedge b$ | Для логического умножения |
| Закон исключения (склеивания) | 20 | $(a \wedge b) \vee (\bar{a} \wedge b) \equiv b$ | Для логического сложения |
| | 21 | $(a \vee b) \wedge (\bar{a} \vee b) \equiv b$ | Для логического умножения |
| Закон контрапозиции (правило перевертывания) | 22 | $a \to b \equiv \bar{b} \to \bar{a}$ | |
| | 23 | $a \to b \equiv \bar{a} \vee b$ | |
| | 24 | $a \leftrightarrow b \equiv (a \to b) \wedge (b \to a)$ | |

Логические операции в порядке приоритета

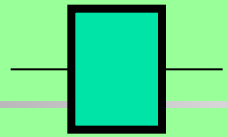

Инверсия ¬

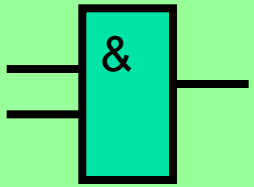


Конъюнкция ∧

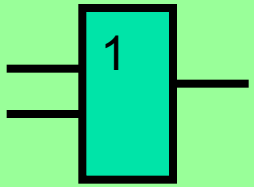


Дизъюнкция ∨

# Домашнее задание

- Анализ и упрощение логической схемы:
  - Нарисовать схему логического элемента с тремя логическими входами (X,Y,Z), содержащую не менее семи логических операций.
  - Построить таблицу истинности к ней. Применить СКНФ или СДНФ.
  - Упростить по приведенному в презентации алгоритму.
  - Построить новую схему.

# Ключ для проверки:

1. $C \vee (B \wedge \neg A)$
2. $C \wedge (\neg B \vee \neg A)$
3. $\neg C \wedge (\neg B \vee A)$
4. $\neg A \wedge (B \vee \neg C)$
5. $\neg B \wedge (C \vee \neg A)$
6. $\neg B \vee (C \wedge \neg A)$
7. $\neg A \vee (B \wedge \neg C)$