Школа фиксиков. Информатика

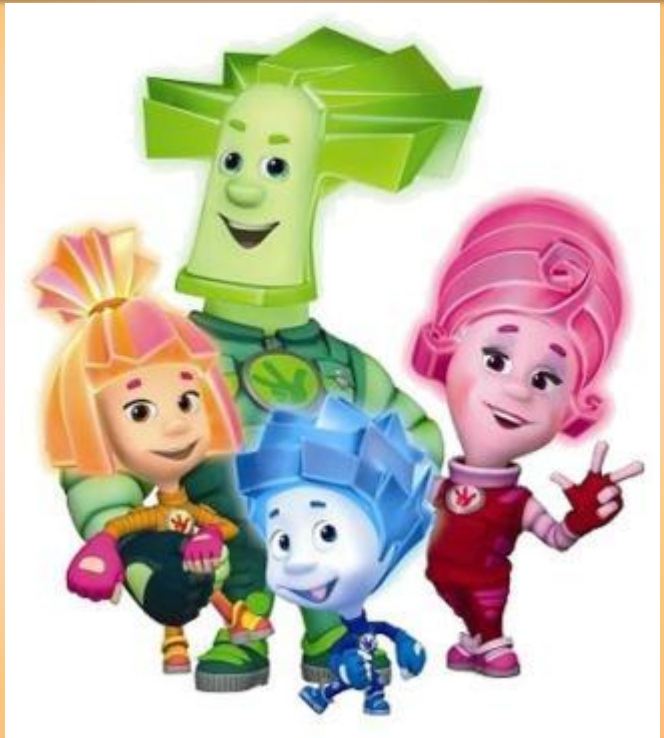

Познавательная игра для учащихся
5 класса

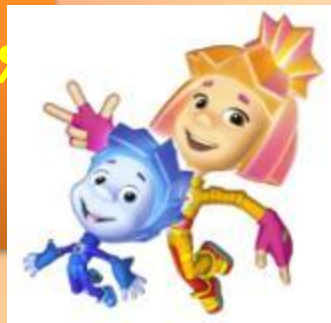

Автор, источники

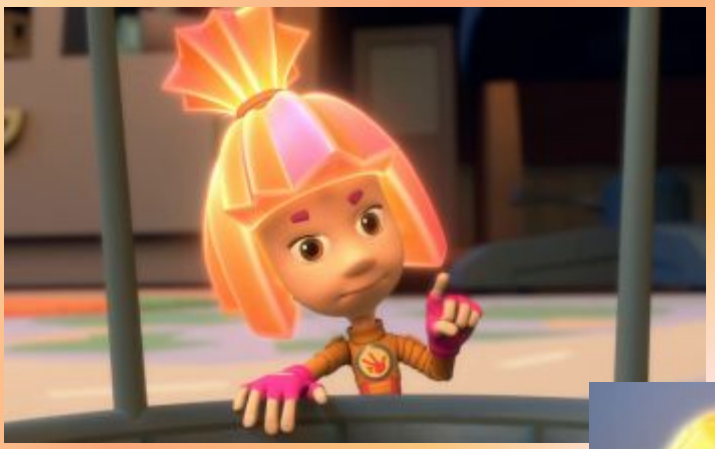

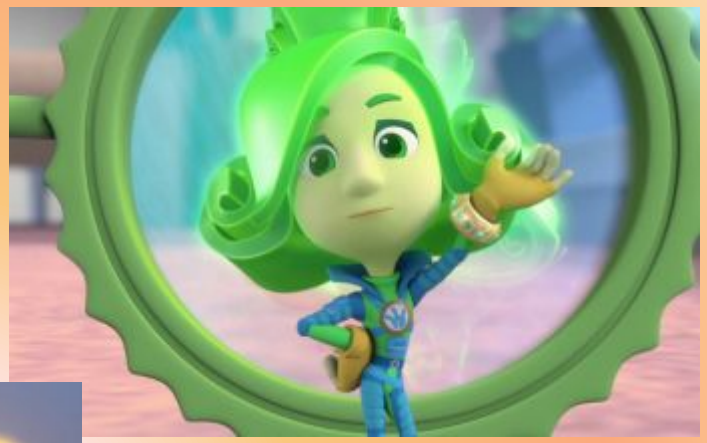

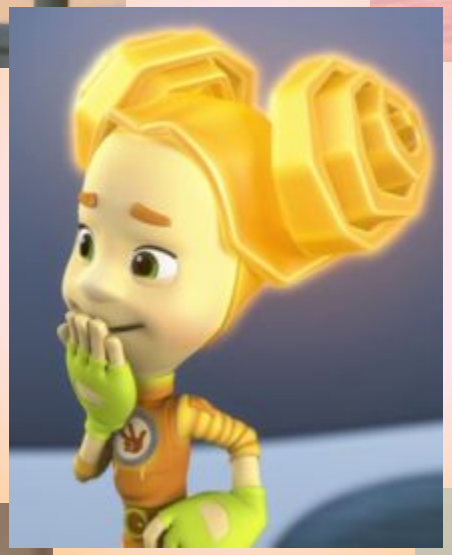

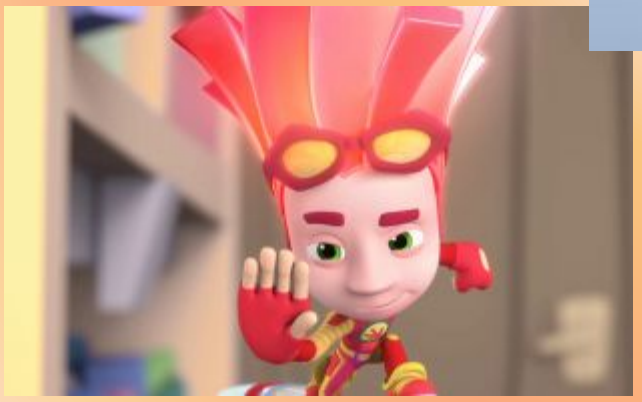

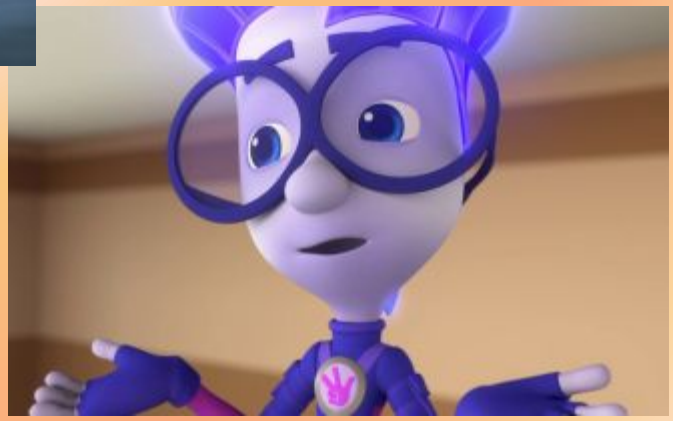

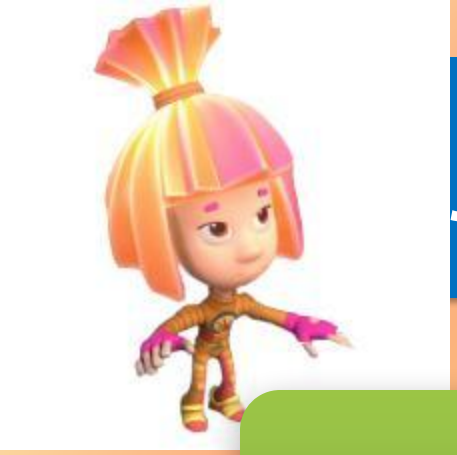

Логические задачи

1

2

3

4

5

6

7

8

9

10

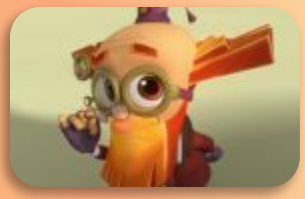

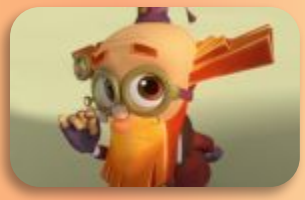

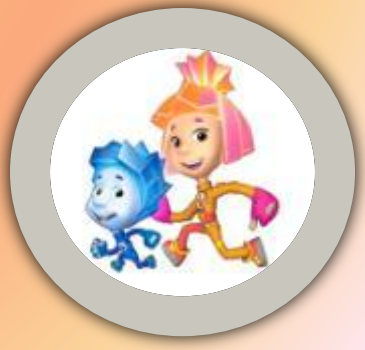

Вставь пропущенные букву и число

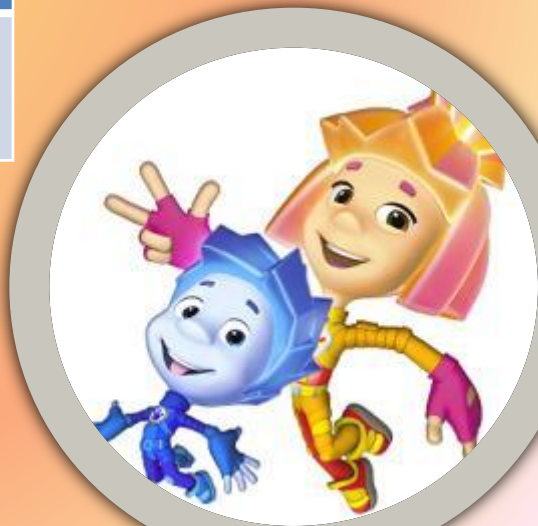

1	В	5	?
А	З	Д	?

Г	Е	Ё	З
4	5	7	9

Если к однозначному числу приписать такую же цифру, во сколько раз увеличится число?

В 2 раза

В 4 раза

В 10 раз

В 11 раз

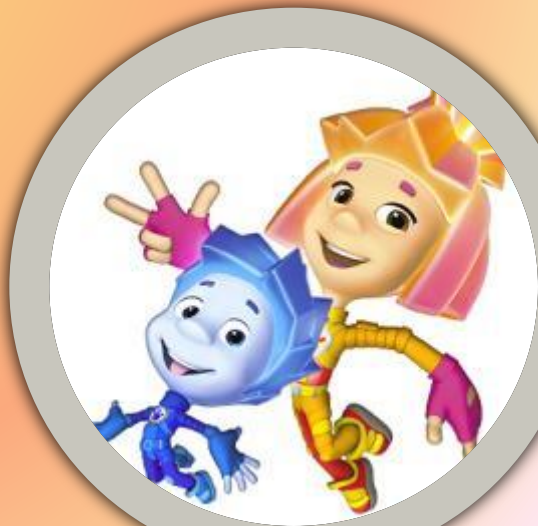

Сережу угостили яблоками. Половину он съел, а оставшиеся 4 яблока отнес своей сестре. Сколько яблок дали Сереже?

5

8

4

6

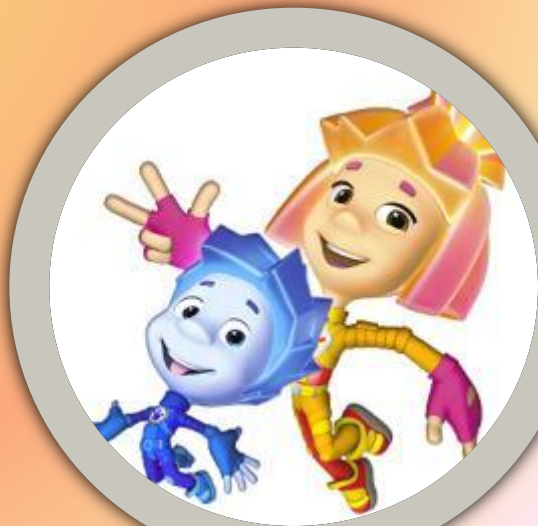

Оля старше Светы на 6 лет и старше Ани на 2 года. Кто старше – Света или Аня и на сколько?

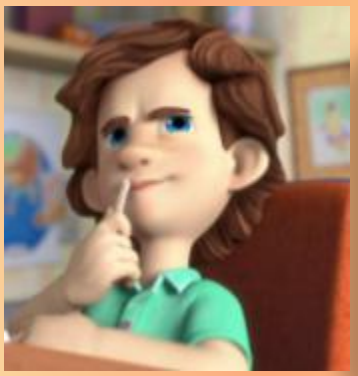

Аня старше Светы на 4 года

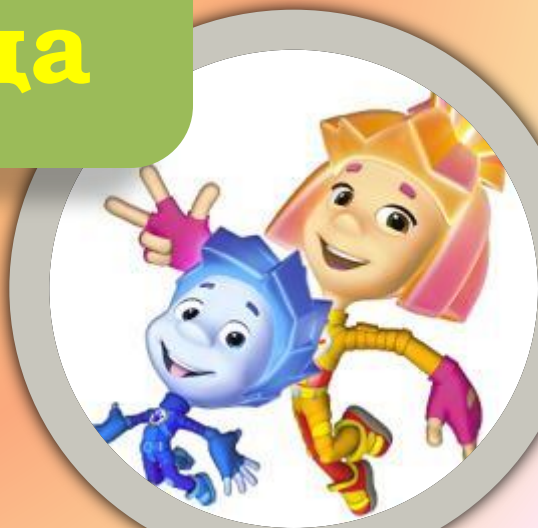

Из куска проволоки согнули квадрат со стороной 6см. Затем разогнули проволоку и согнули из нее треугольник с равными сторонами. Чему равна длина стороны треугольника?

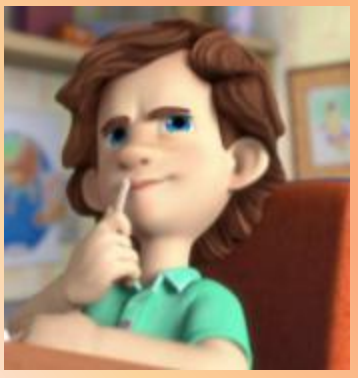

8 см

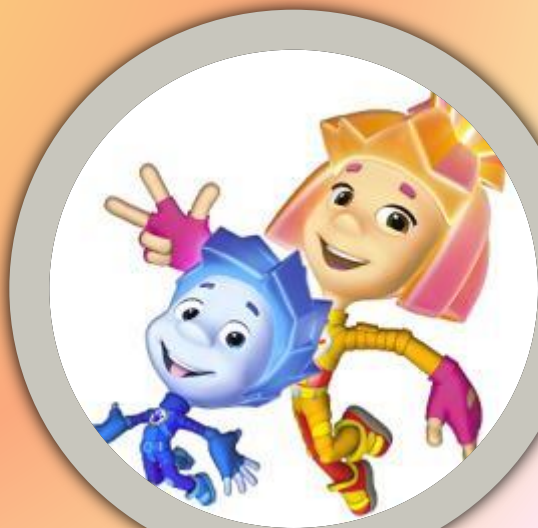

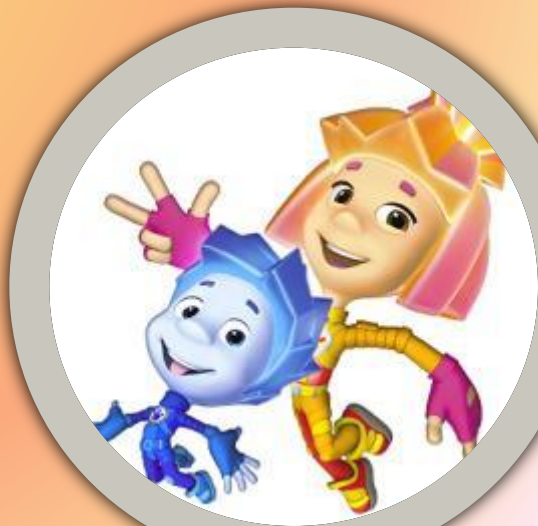

Саше 8 лет. Если сложить возраст Саши и его мамы, то вместе им будет 40 лет. Во сколько раз Саша младше мамы?

В 32 раза

В 24 раза

В 4 раза

Другой ответ

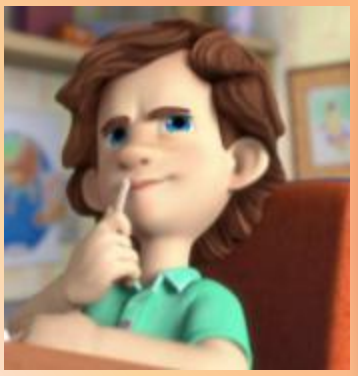

Ваня, Петя, Сережа и Женя живут в одном подъезде 4-этажного дома. Ваня живет выше Пети, но ниже Сережи, а Женя живет ниже Пети. На каком этаже живет каждый мальчик?

1 этаж – Женя
2 этаж – Петя
3 этаж – Ваня
4 этаж - Сережа

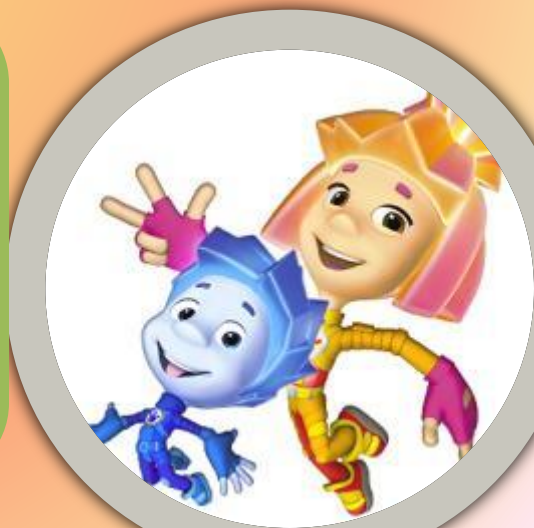

Найди «лишнее» слово:

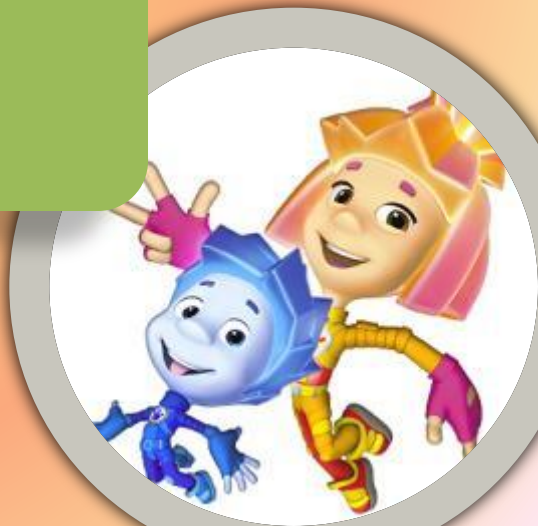

ОЛУГ

СУНОК

КУРГ

ТОЗЕРОК

Найди «лишнее» слово:

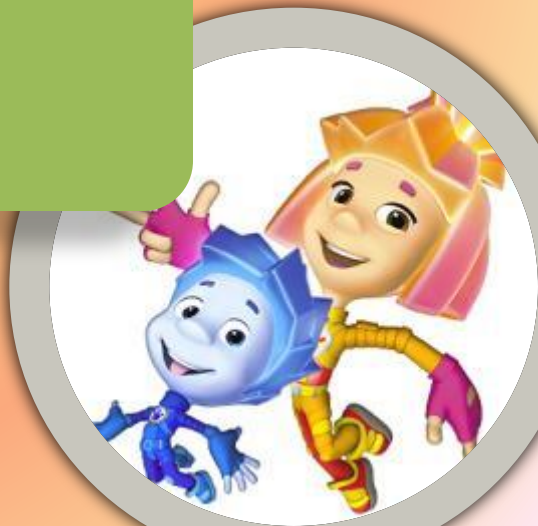

ТРЕМ

АСМАС

ТРИЛ

САЧ

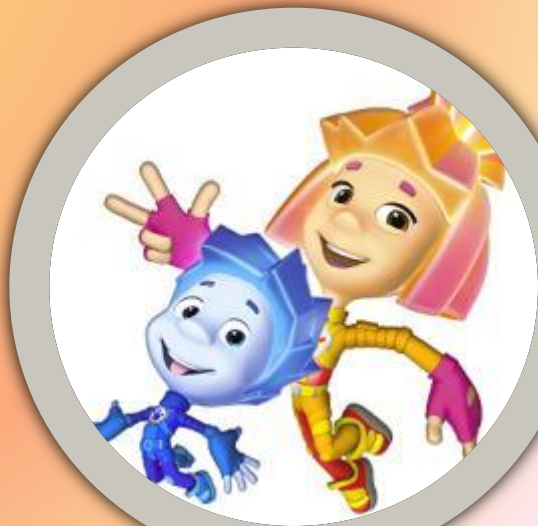

В трех банках с желтой, красной и синей наклейками находится вишневое, клубничное и малиновое варенье. Карлсон сказал Малышу, что малиновое варенье находится в банке с красной или желтой наклейкой, а в банке с красной наклейкой – вишневое. Его высказывания оказались ложными. В какой же банке находится каждое варенье?

Желтая – вишневое
Красная – клубничное
Синяя - малиновое

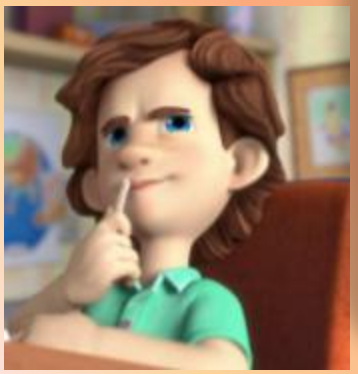

В трех банках с желтой, красной и синей наклейками находится вишневое, клубничное и малиновое варенье. Карлсон сказал Малышу, что малиновое варенье находится в банке с красной или желтой наклейкой, а в банке с красной наклейкой – вишневое. Его высказывания оказались ложными. В какой же банке находится каждое варенье?

Желтая – вишневое
Красная – клубничное
Синяя - малиновое

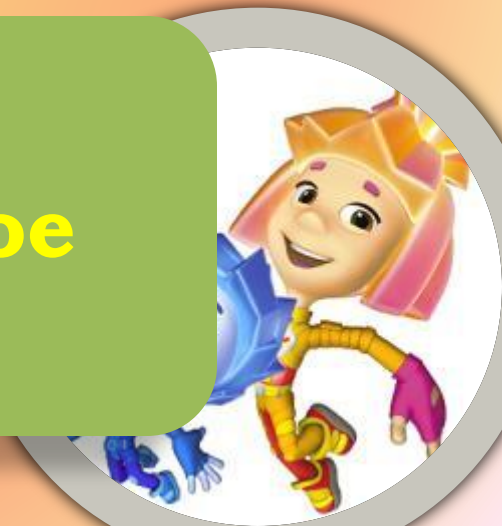

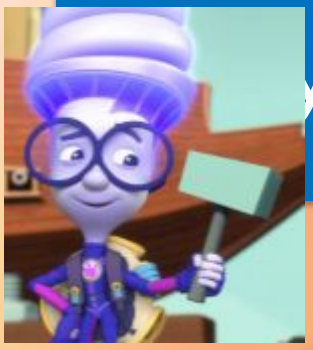

Устройство компьютера

1

2

3

4

5

6

7

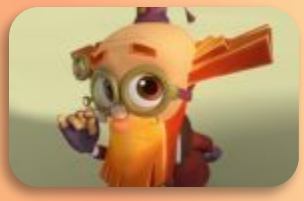

8

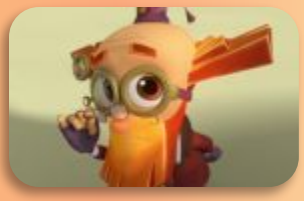

9

10

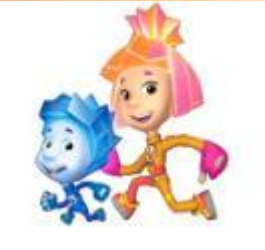

Клавиатура предназначена для…

Вывода информации на экран

Ввода информации в компьютер

Вывода информации на бумагу

Хранения информации

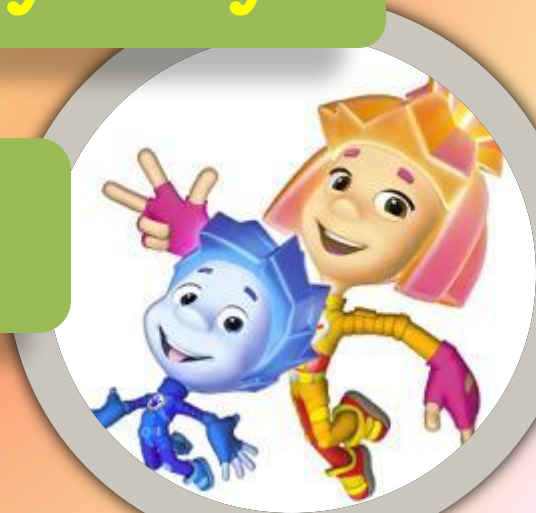

Какого вида клавиш не бывает на компьютере?

вспомогательных

буквенных

Все перечисленные ответы правильные

цифровых

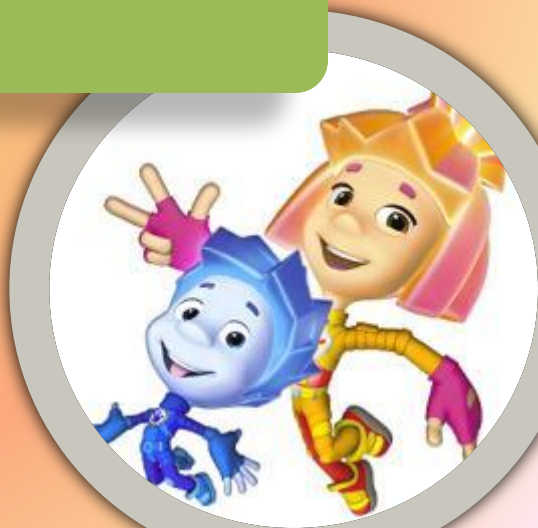

Каких дисплеев не бывает?

На жидких кристаллах

На твердых металлах

Черно-белых

цветных

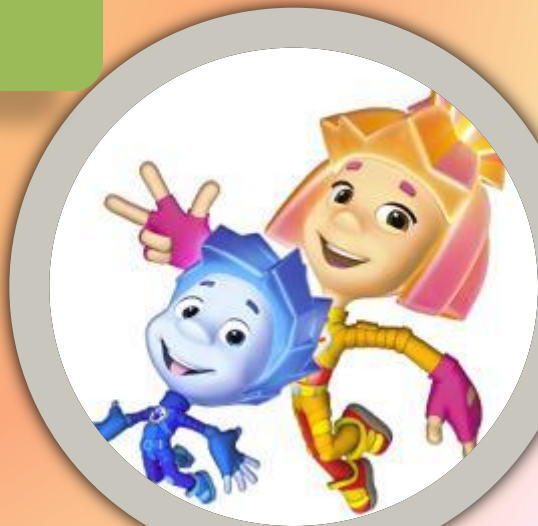

Какое устройство предназначено для считывания информации с диска?

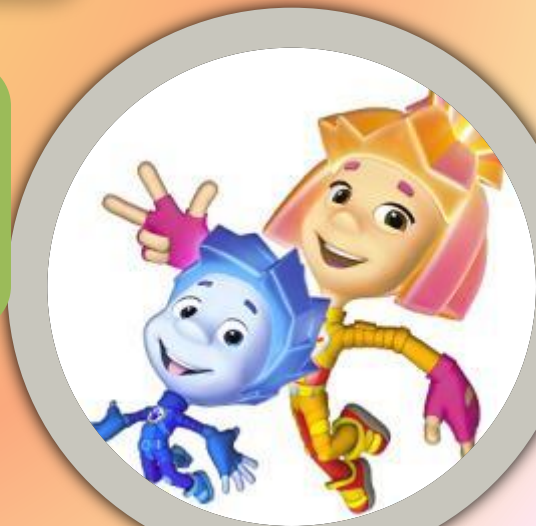

сканер

принтер

дисковод

мышь

Для чего предназначен принтер?

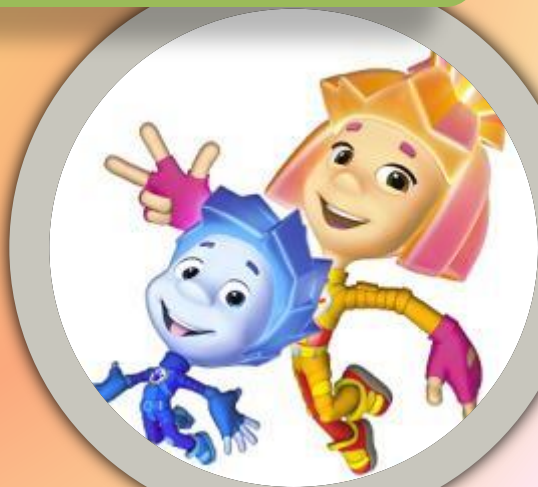

Для воспроизведения звуковой информации

Для ввода информации в компьютер

Для вывода информации на бумагу

Другой ответ

Что используется для считывания графической и текстовой информации в компьютер?

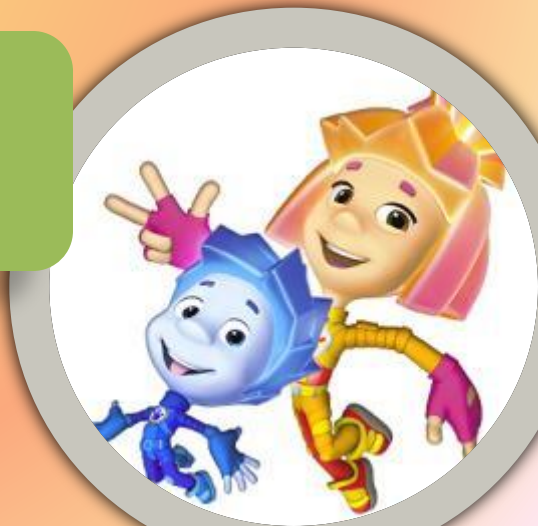

принтер

графопостроитель

световое перо

сканер

Что является устройством вывода информации?

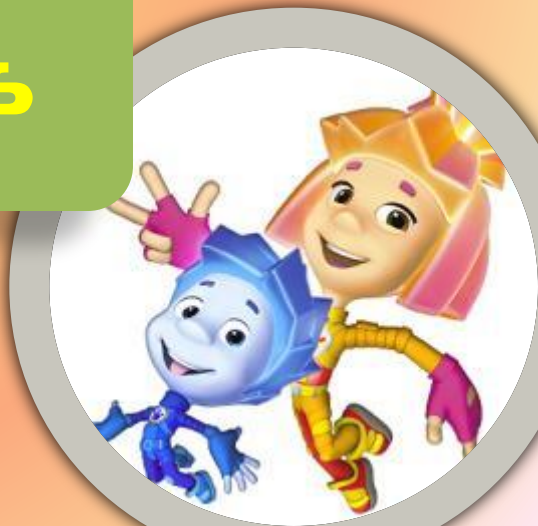

клавиатура

принтер

сканер

мышь

Какое из перечисленных устройств является лишним?

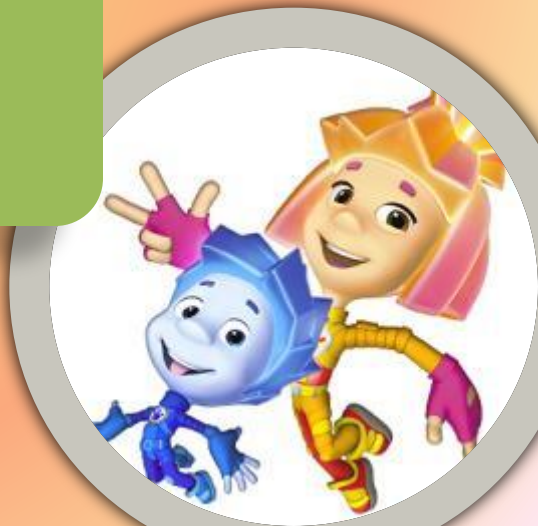

сканер

клавиатура

дисплей

мышь

Как называется устройство, с помощью которого можно подключиться к сети Интернет?

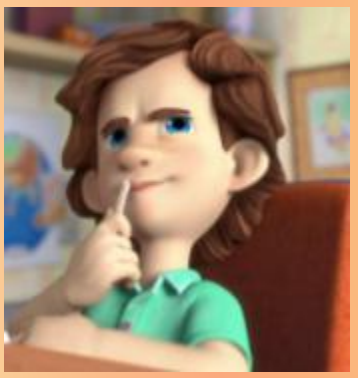

МОДЕМ

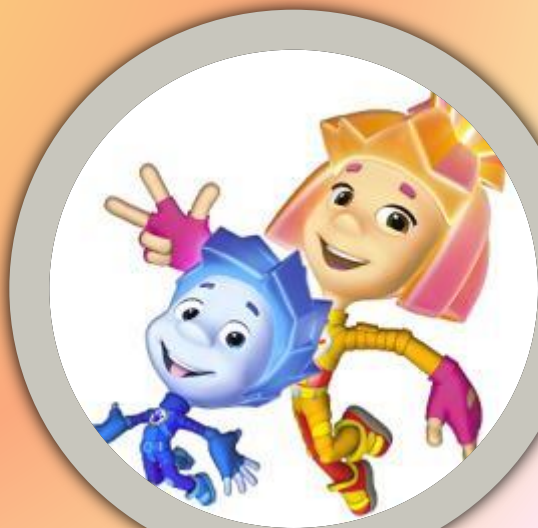

Как называется устройство, копирующее любую информацию в компьютер с бумаги?

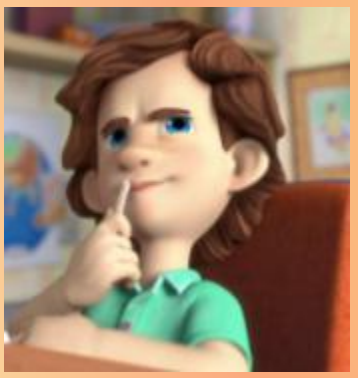

СКАНЕР

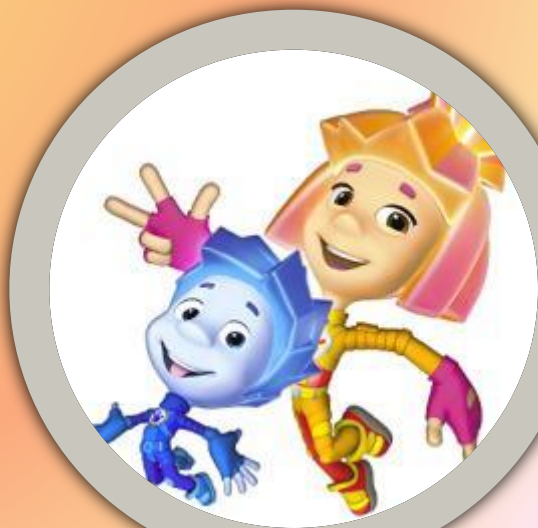

Как называется устройство, копирующее любую информацию в компьютер с бумаги?

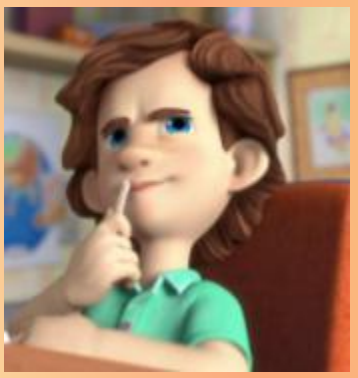

СКАНЕР

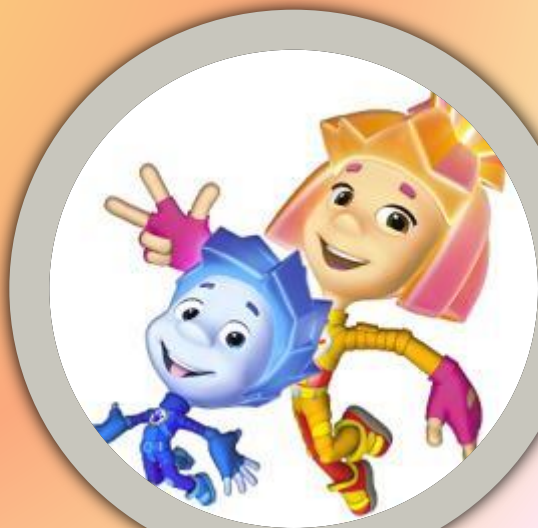

Информационные процессы

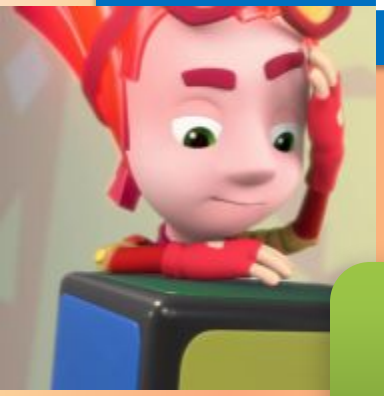

1

2

3

4

5

6

7

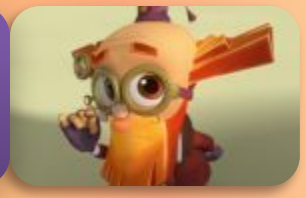

8

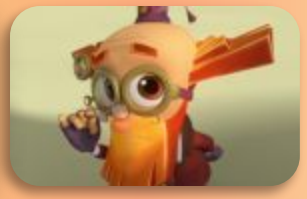

9

10

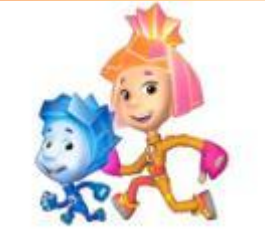

Что являлось носителем информации у древних людей при изображении наскальных рисунков?

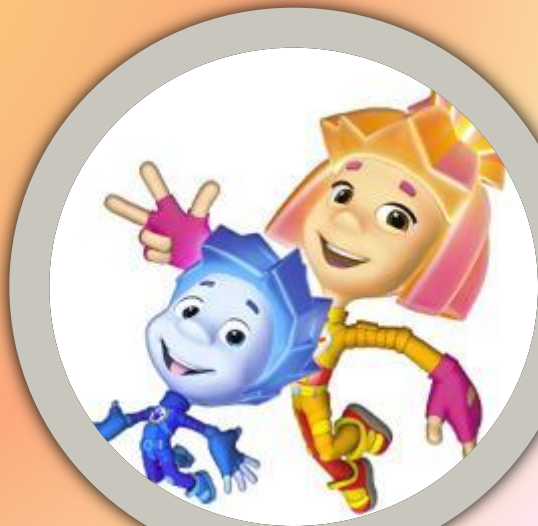

Магнитный диск

Каменная глыба

Электромагнитные волны

Бумага

Какой объект нельзя отнести к приемникам информации?

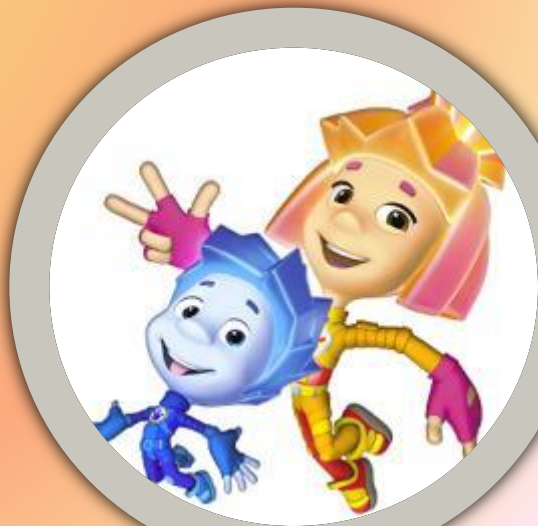

собака

человек

компьютер

стол

При помощи чего человек получает наибольший объем информации?

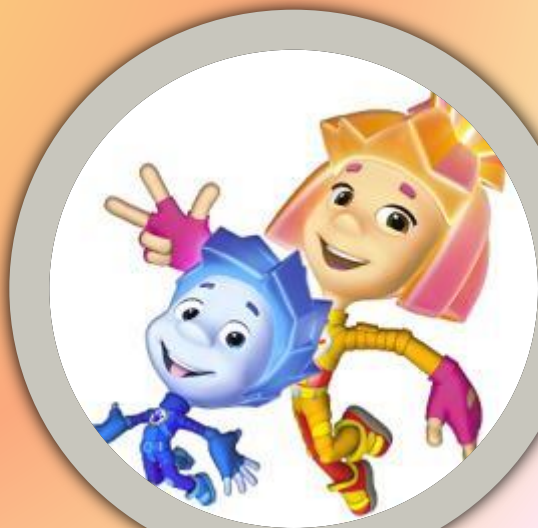

Органов слуха

Органов зрения

Органов осязания

Органов обоняния

Продолжите предложение: «К аудиоинформации можно отнести информацию, которая передается посредством…»

Переноса вещества

Электромагнитных волн

Световых волн

звуковых волн

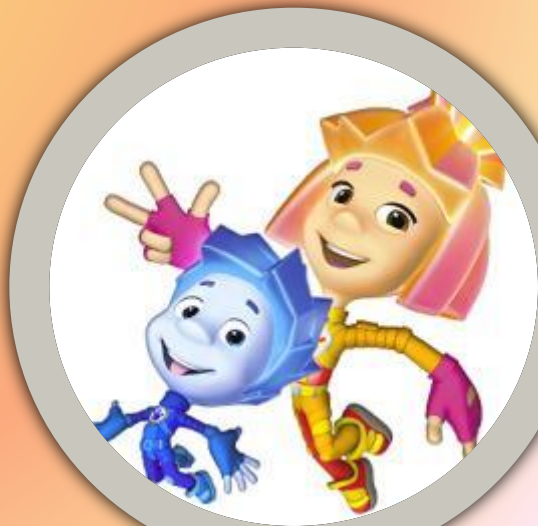

В каком виде хранится информация в учебнике математики?

Графическая, числовая и звуковая

Графическая, текстовая и числовая

Только числовая

Только текстовая

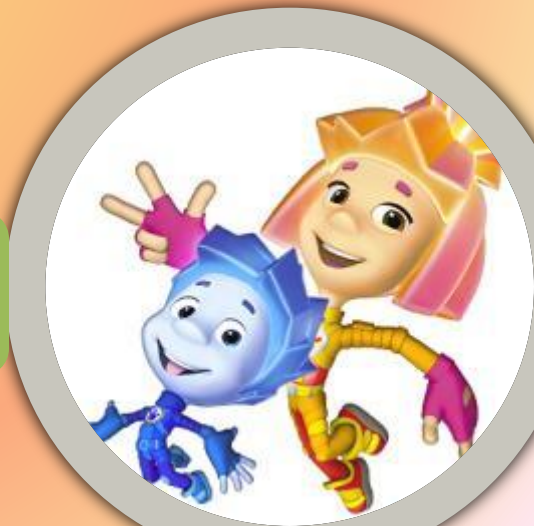

Своевременной называют информацию,…

Существенную и важную в настоящий момент

Отражающие реальные свойства объекта

Не зависящую от чьего-то личного мнения

В полной мере характеризующую объект

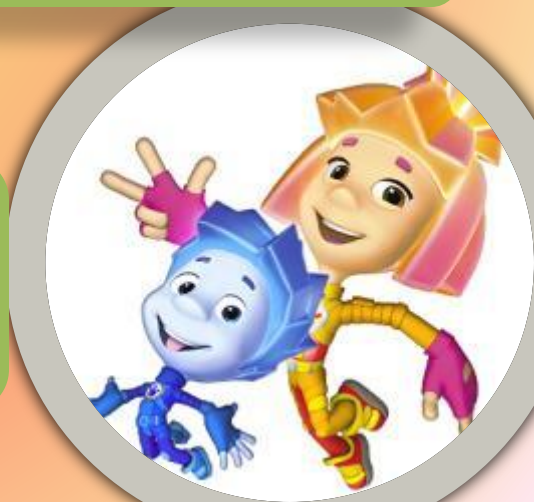

Что не относится к средствам массовой информации?

Система теле- и радиовещания

компьютер

Телефонные сети

телеграф

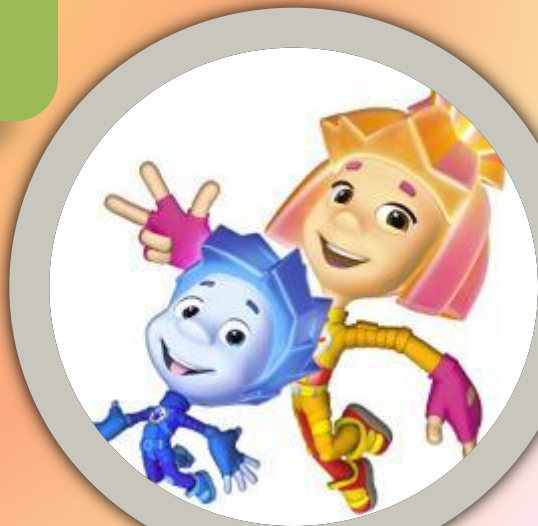

Укажите средство передачи звуковой информации

книга

радио

журнал

плакат

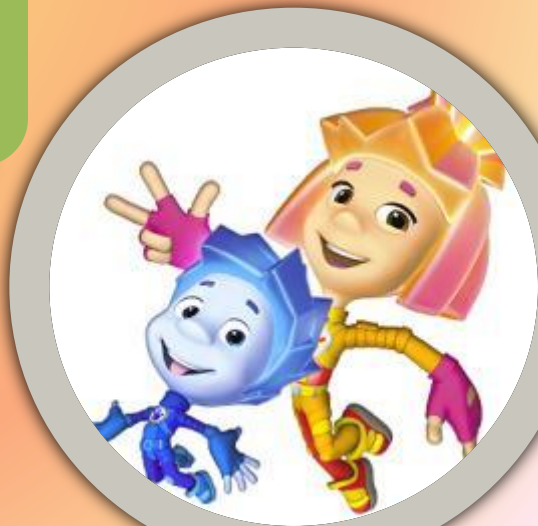

Как называется информационный процесс, при котором осуществляется перевод текста с английского на русский язык?

- Передача информации
- Поиск информации
- Обработка информации
- Хранение информации

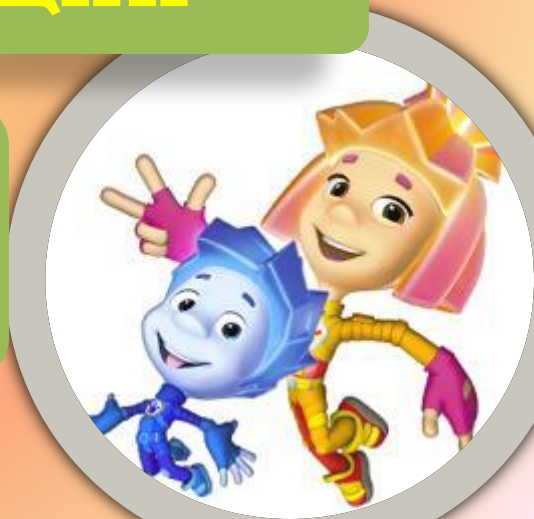

Укажите соответствие между свойствами информации и требованиям к ним

своевременность	Информация должна быть нужной
важность	Информация должна быть исчерпывающей
понятность	Информация должна поступать вовремя
полнота	Информация должна быть без ошибок
достоверность	Информация должна быть понятной

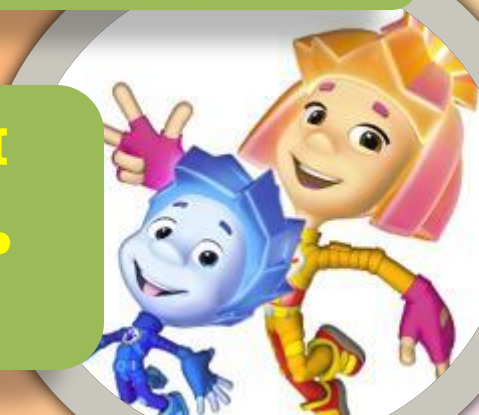

Кодирование информации

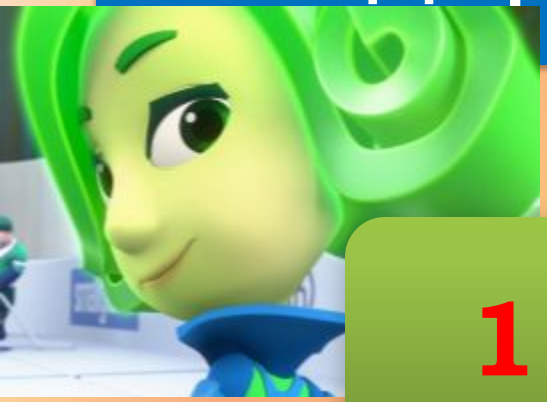

1

2

3

4

5

6

7

8

9

10

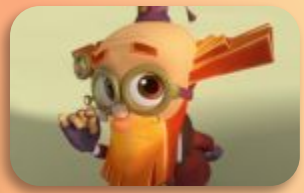

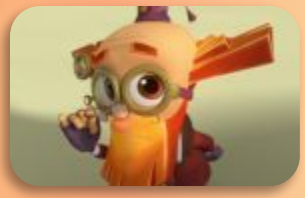

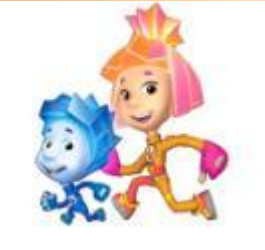

Используя шифр, в котором буква будет заменяться ее порядковым номером в алфавите, расшифруйте имя мальчика: 4 6 15 1

Толя

Гена

Вова

Женя

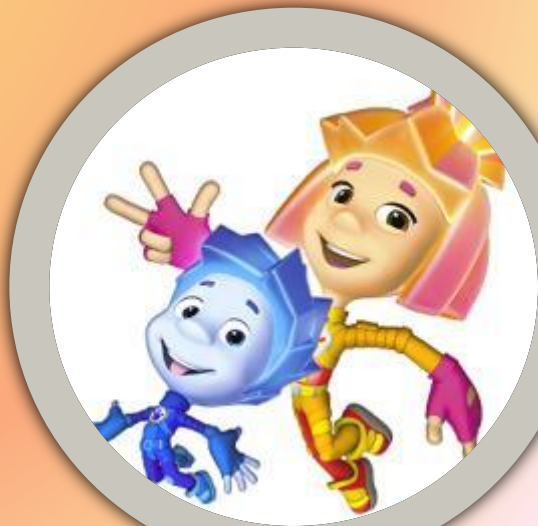

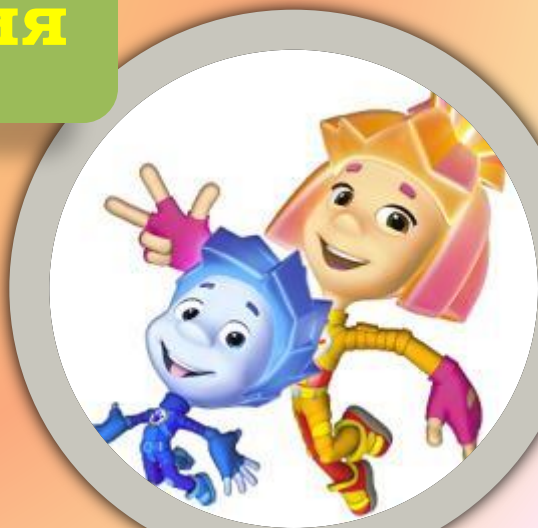

Используя шифр Цезаря (каждая буква исходного текста заменяется третьей после нее буквой в алфавите, который считается написанным по кругу), расшифруйте слово:
НУЛТХСЁУГЧЛВ

информация

криптография

каллиграфия

Другое слово

Разгадайте ребус:

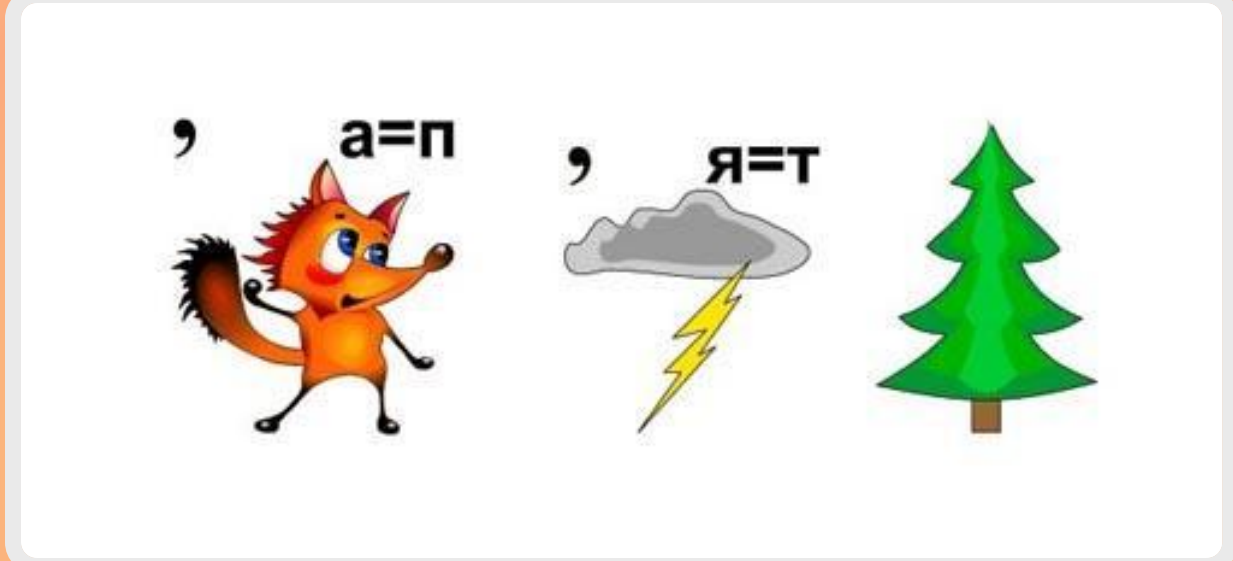

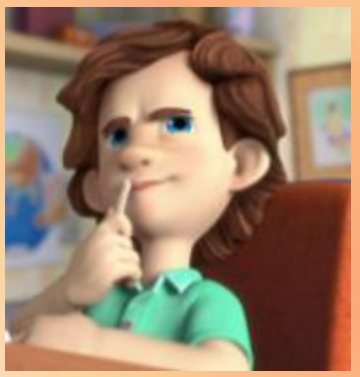

исполнитель

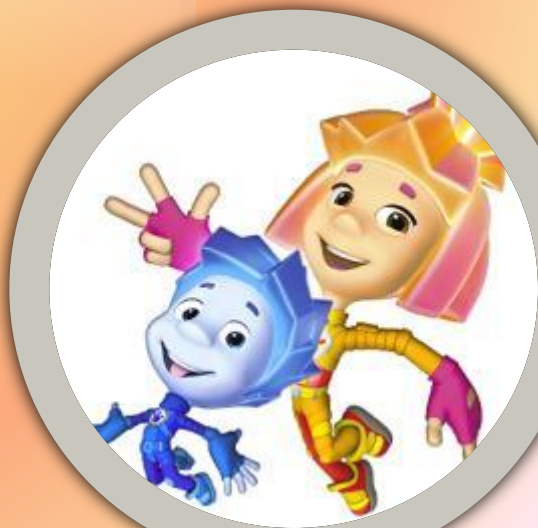

Определите, какое число записано с помощью римских цифр: XXXVII

352

307

35

37

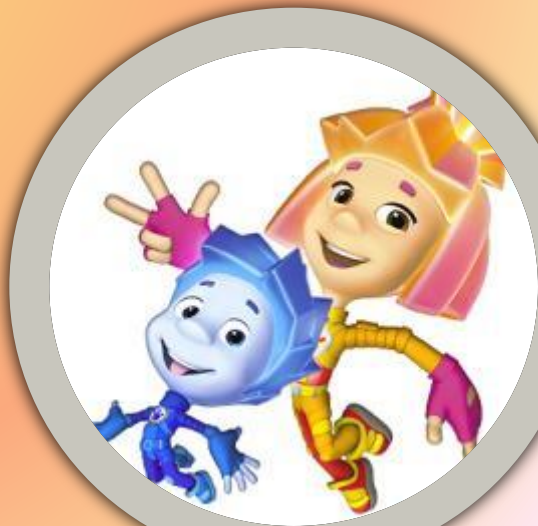

Запиши римскими цифрами число 16

XIV

VIX

IVX

XVI

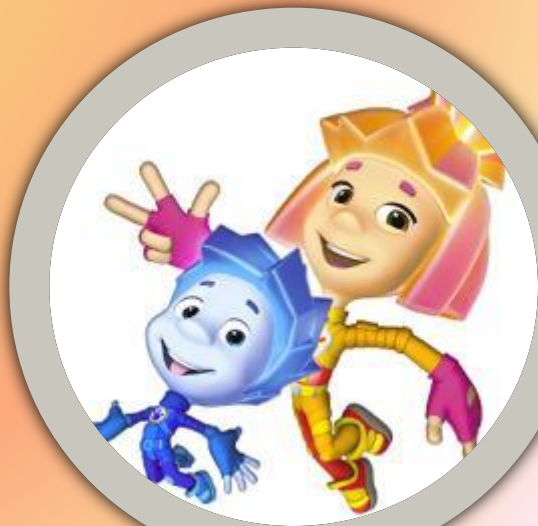

Выполни действие и запиши результат римскими цифрами: XXII-V

XV

XVII

XII

XVI

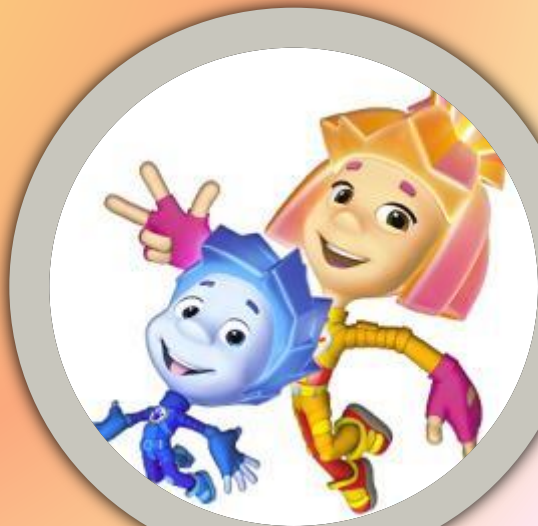

Найди «лишнее» слово:

НАЛПЕ

ДАШРАНКА

КАНЕЙЛИ

КЛАКУ

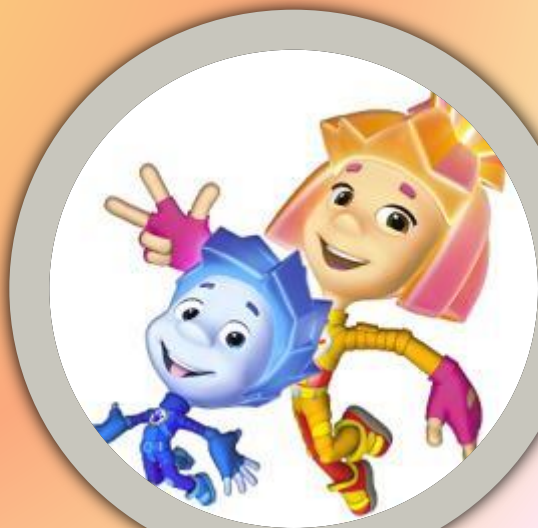

Расшифруй слово по адресам его букв:
(1,1), (3,3), (4,2), (5,1)

Г	П	Е	И	Н	3
С	У	Ф	К	Ы	2
Р	Л	М	Т	А	1
1	2	3	4	5	

СТУЛ

РЕКА

ЛАТЫ

ЛУКИ

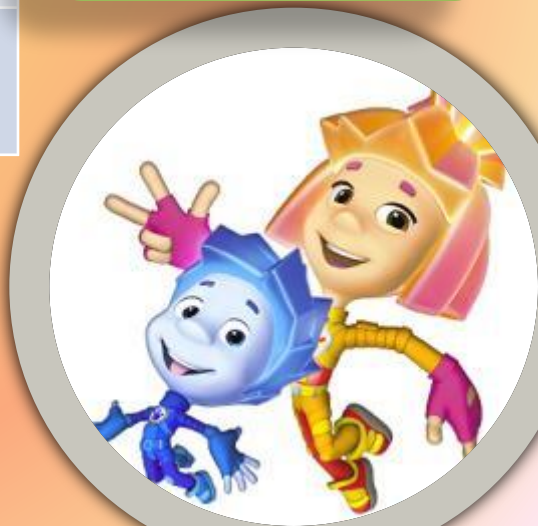

Разгадай шараду:
Чтоб отгадать,
имей терпенье.
С Л я – часть лица,
А с Б – растение.

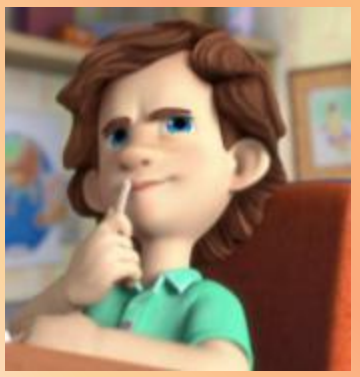

ЛОБ - БОБ

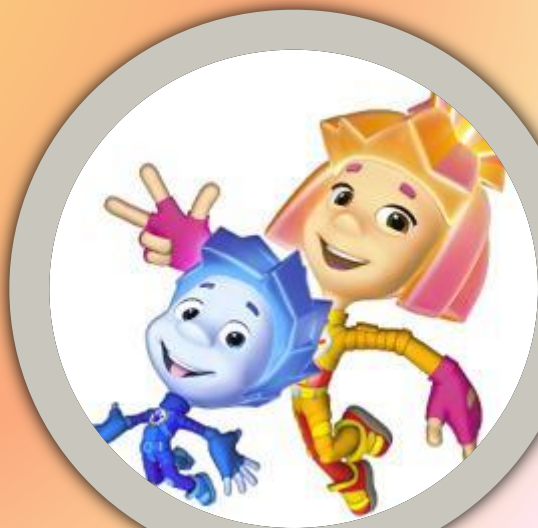

Разгадайте шараду:
С Л я слезы вызываю,
С Ж по воздуху летаю.

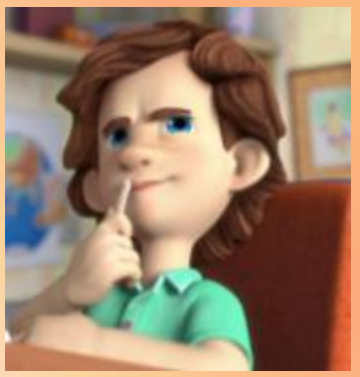

ЛУК - ЖУК

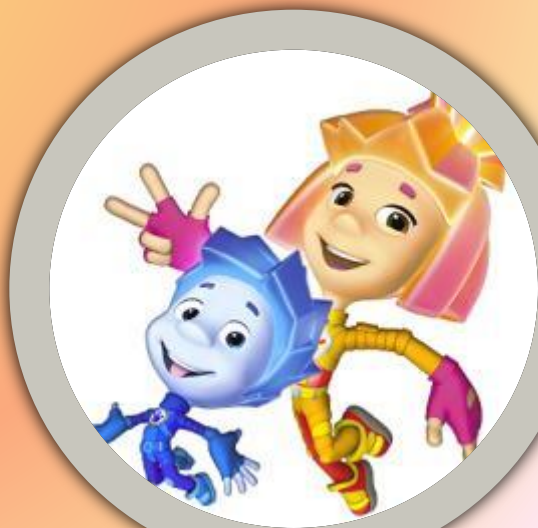

Всего понемногу

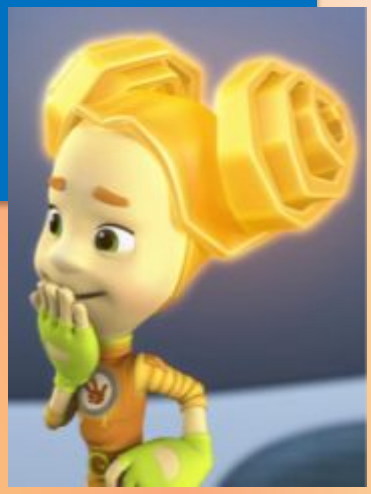

1

2

3

4

5

6

7

8

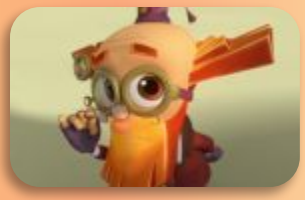

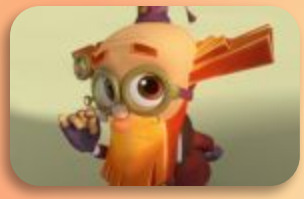

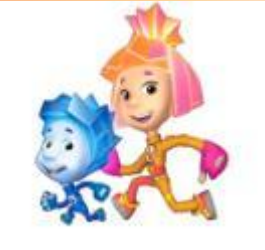

Вставьте в каждом слове одну букву так, чтобы получилось новое слово:

ГРОЗА

ТРУБКА

ЛАМПА

УДАР

ШАРФ

СТОЛБ

СКЛАД

УКСУС

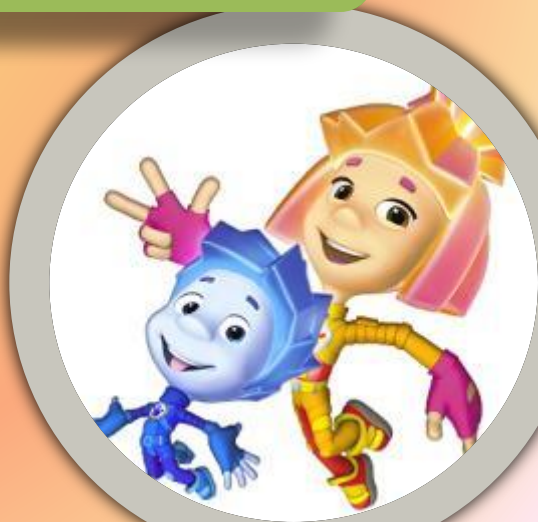

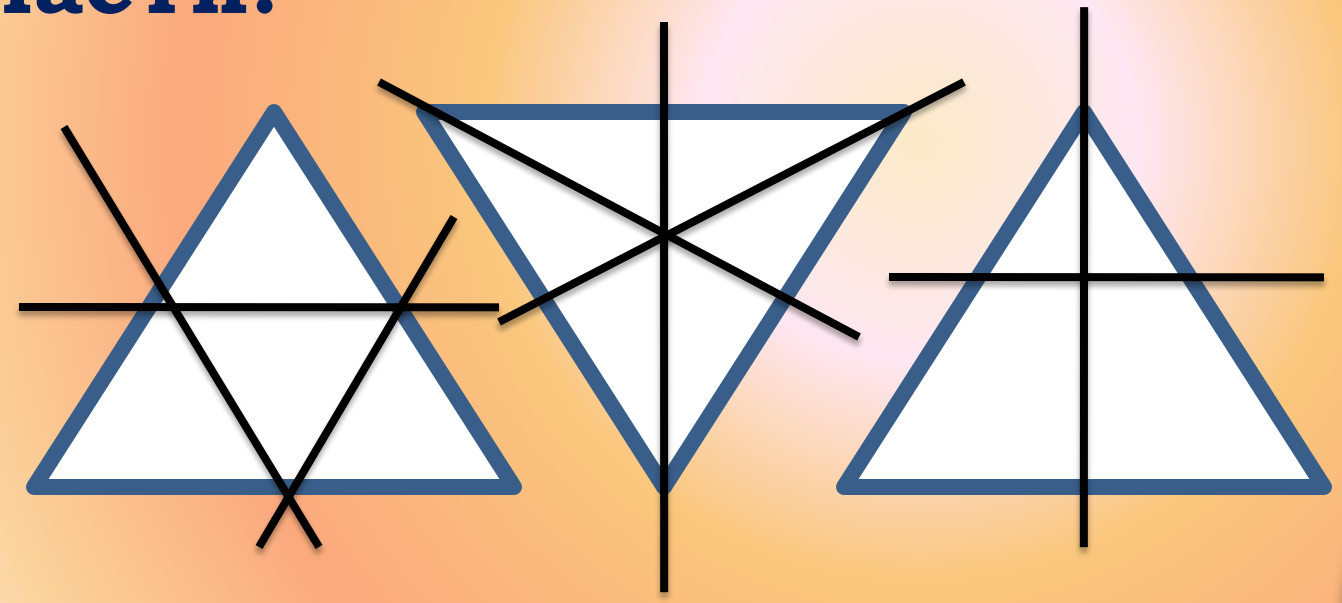

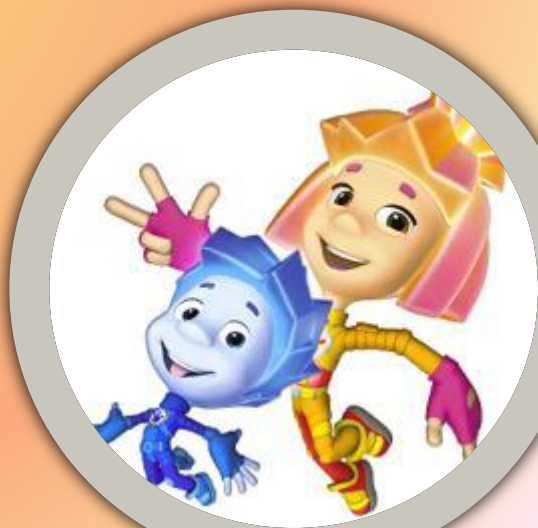

Разделите треугольник

1) тремя прямыми линиями на 4 равные части;

2) тремя линиями на 6 равных частей;

3) двумя прямыми линиями на 4 части.

Взяв из слов только вторые слоги, составьте новое слово:

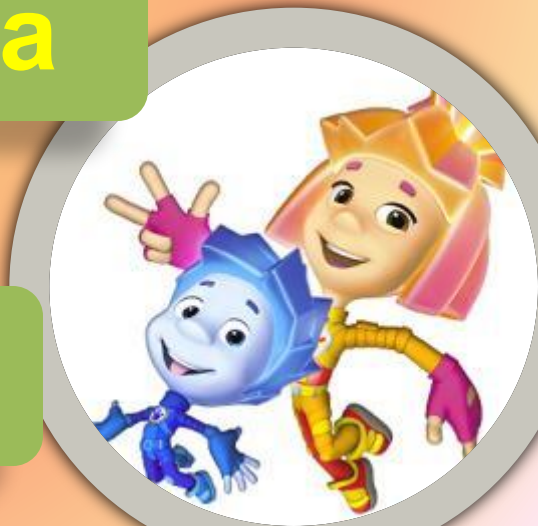

Соловей
Потолок

→ лото

Змея
Рама

→ яма

Пуговица
Молоток
Лава

→ голова

Поворот
Пороша
канава

→ ворона

Взяв из слов только вторые слоги, составьте новое слово:

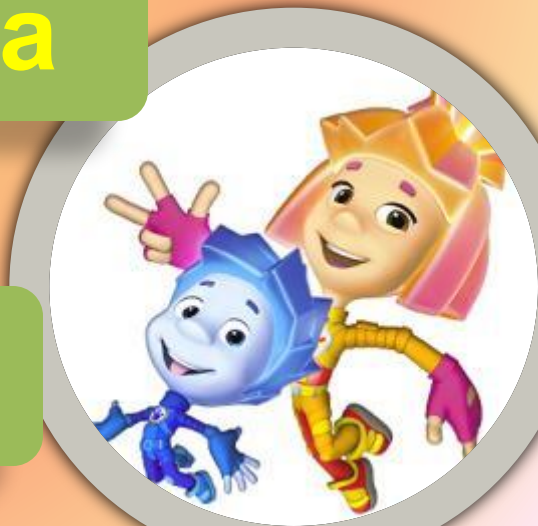

Соловей
Потолок

→ лото

Змея
Рама

→ яма

Пуговица
Молоток
Лава

→ голова

Поворот
Пороша
канава

→ ворона

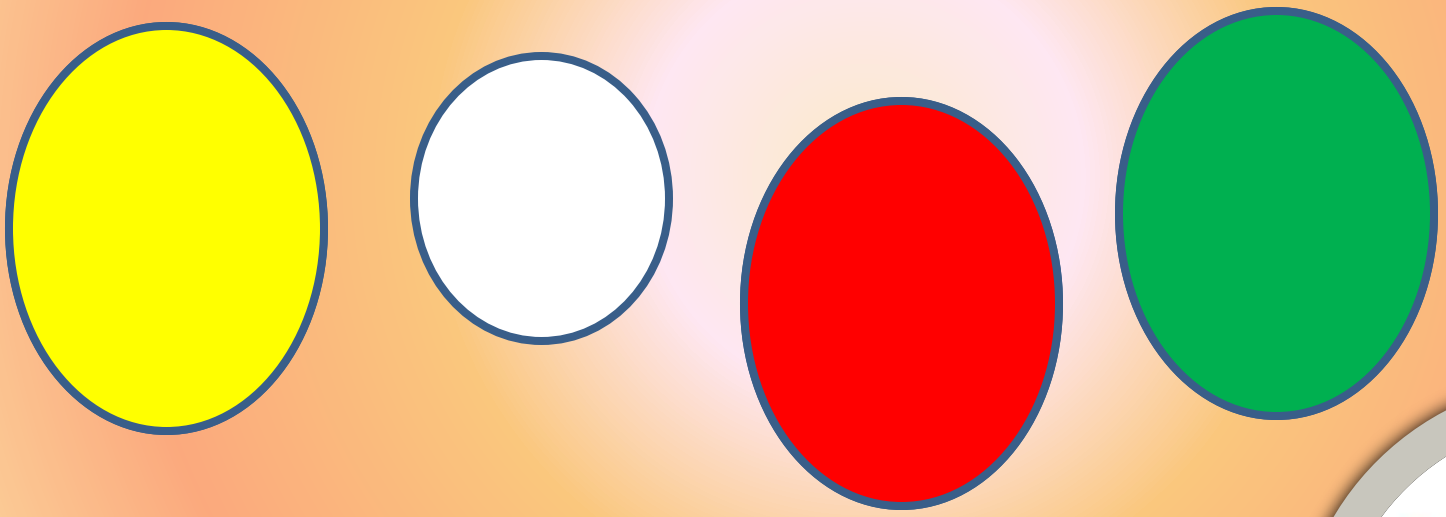

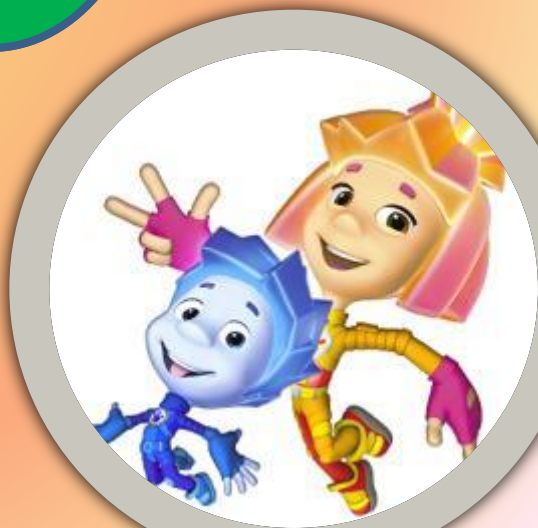

Раскрасьте большие шары так, чтобы маленький шар был между желтым и красным, а красный – рядом с зеленым

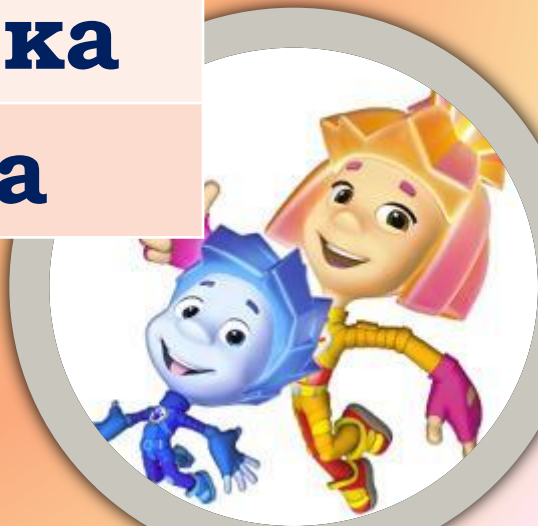

Подберите к каждому слову из левого столбика слово из правого так, чтобы получилось общеизвестное выражение

Красная	Вагон
Синяя	Кот
Голубой	Фламинго
Черный	Панама
Розовый	Шапочка
Белая	Птица

Составьте рассыпавшееся слово:

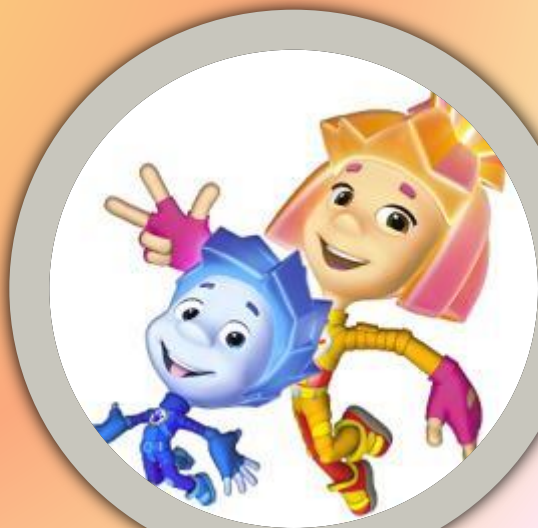

ТИФОРАКАМНИ

ИНФОРМАТИКА

Отгадайте слово, которое читает слон, если известно следующее:

-Это слово из 4 букв;
- это домашнее животное;
- у него есть рога.

Конь	Белка
Еж	Крот
Коза	Лиса
мышь	кошка

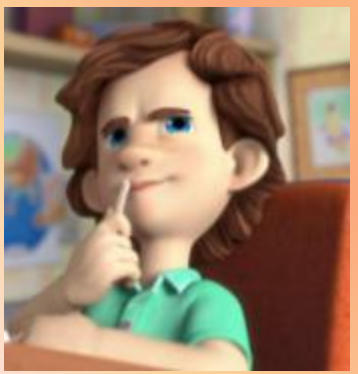

КОЗА

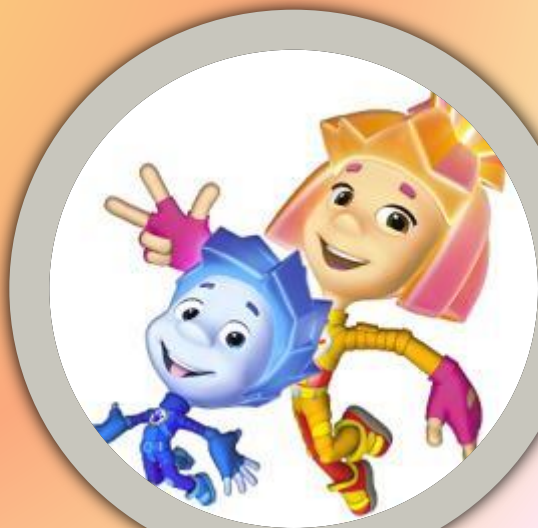

Расшифруйте пример:

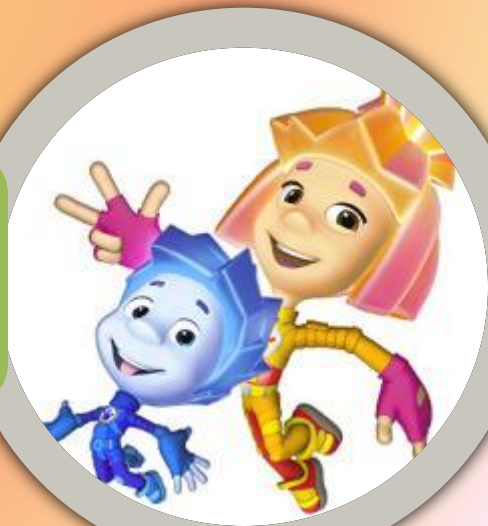

ТИР + МЕСЬ

СЯДЕТЬ

ТРИ + СЕМЬ = ДЕСЯТЬ

ФИКСИКИ

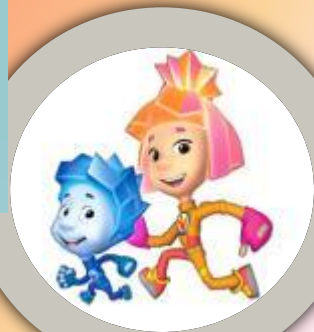

О СОТОВЫХ ТЕЛЕФОНАХ

Фиксики о компакт-дисках

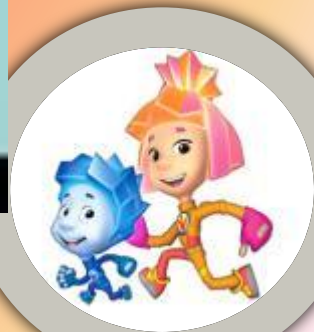

ФИКСИКИ

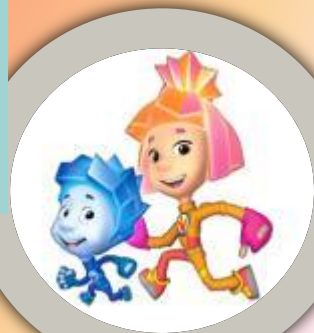

о фотоаппарате

ФИКСИКИ

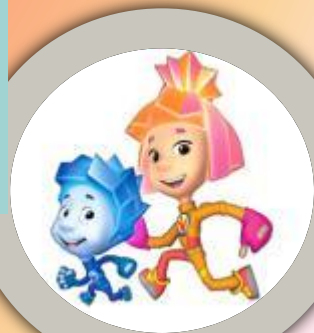

об интернете

Фиксики о клавиатуре

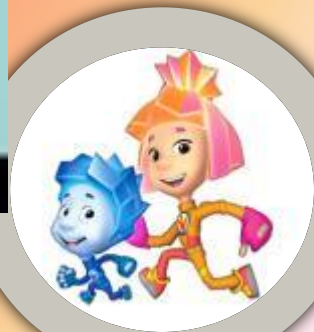

ФИКСИКИ

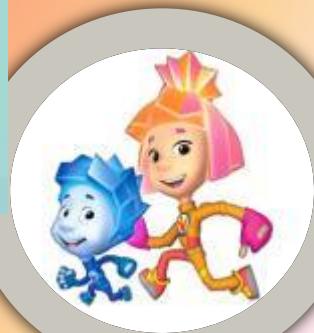

о навигаторе

ФИКСИКИ

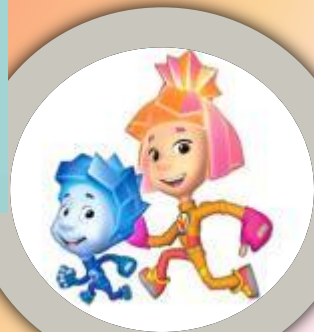

о наушниках и микрофоне

ФИКСИКИ

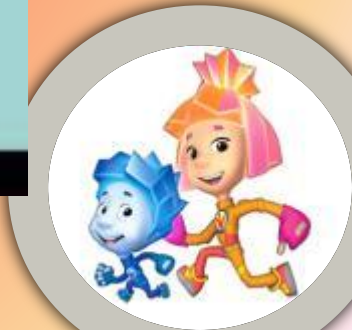

о печатной плате

ФИКСИКИ

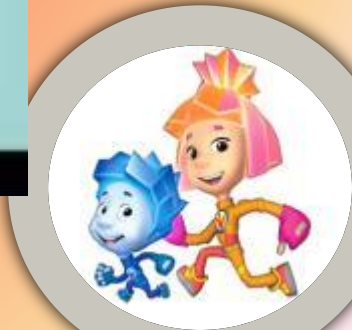

О пульте

ФИКСИКИ

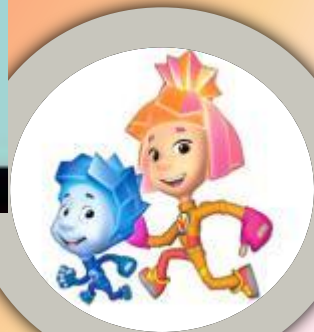

О ВЕНТИЛЯТОРЕ

Автор презентации, источники информации

- Карпова Наталья Владимировна, учитель информатики МБОУ СОШ №59 п.Белозерный Сальского района
- **Картинки:**

http://www.fixiki.ru/watch/9/?PAGEN_1=3
http://www.fixiki.ru/upload/iblock/0e7/exact_628x390_0e7c5fe988be4cd0fd9c90079fb88cf5.png
http://www.fixiki.ru/upload/iblock/818/exact_628x390_818cc4def55409eb934418a76e201048.png
http://www.fixiki.ru/upload/iblock/26f/exact_628x390_26fc2ebf8d8a013f9a2ab2459d715e7c.png
http://www.fixiki.ru/upload/iblock/a3e/exact_628x390_a3ef56b9089abdacf9f5bede00f4756c.png
http://www.fixiki.ru/upload/iblock/f6a/exact_628x390_f6aec82dc47774c59e5b5f59e628e1f7.jpg
http://www.fixiki.ru/upload/iblock/9be/exact_628x390_9beaabf074764f5a48b56da8edfc3761.png
http://www.fixiki.ru/upload/iblock/858/exact_628x390_8580b5192a485227c8da4668e1658dcc.png
http://www.fixiki.ru/upload/iblock/c0d/exact_628x390_c0d94e3754a2295c088f021ed1433dca.png
http://www.fixiki.ru/upload/iblock/136/exact_628x390_136f86b46dc0c986d915271167e6dea7.png
http://www.fixiki.ru/upload/iblock/a06/exact_628x390_a061e8c0510977e85b24972286058d96.png

видеоролики:

http://www.fixiki.ru/watch/9/180340/
http://www.fixiki.ru/watch/9/174245/
http://www.fixiki.ru/watch/9/46585/
http://www.fixiki.ru/watch/9/46301/
http://www.fixiki.ru/watch/9/32044/
http://www.fixiki.ru/watch/9/7506/
http://www.fixiki.ru/watch/9/407/
http://www.fixiki.ru/watch/9/401/
http://www.fixiki.ru/watch/9/92/

Автор презентации, источники информации

- Карпова Наталья Владимировна, учитель информатики МБОУ СОШ №59 п.Белозерный Сальского района.
- Сайты:

- http://www.fixiki.ru/watch/9/?PAGEN_1=3
- http://zaikinmir.ru/kartinki/fiksiki-kartinki.html

- Журналы:

- «Информатика в школе», №5, 2012 г.
- «Информатика и образование», №9, 2007 г.
- «Информатика и образование», №12, 2007 г.