Построение графиков функций в электронных таблицах MS Excel

Вопрос 1

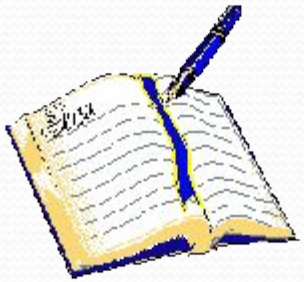

В электронной таблице основной элемент рабочего листа – это:

A. ячейка

B. строка

C. столбец

D. формула

Вопрос 2

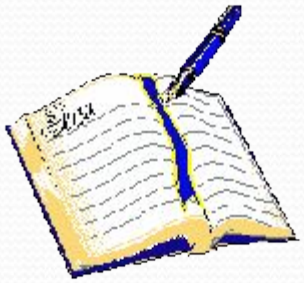

Выберите верное обозначение строки в электронной таблице:

A. 18D
B. K13
C. 34
D. AB

Вопрос 3

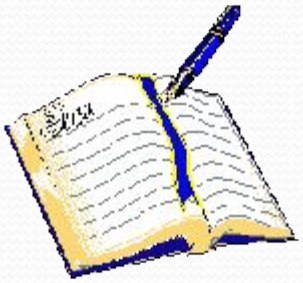

Выберите верное обозначение столбца в электронной таблице:

A. DF
B. F12;
C. АБ;
D. 113

Вопрос 4

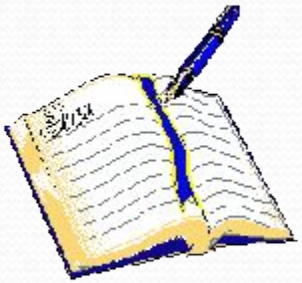

Выберите верный адрес ячейки в электронной таблице:

A. 11D;
B. F12;
C. АБ3;
D. B1A.

Вопрос 5

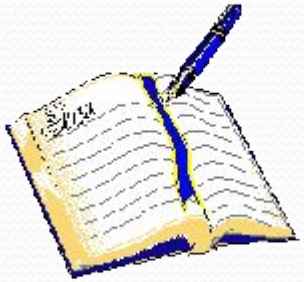

Как обычно (то есть по умолчанию) выравниваются числа в ячейках электронной таблицы?

A. по центру;
B. по центру выделения;
C. по правому краю;
D. по левому краю.

Вопрос 6

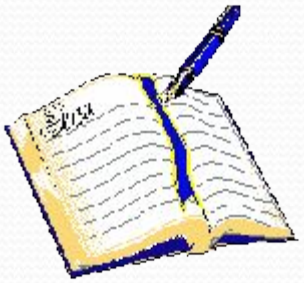

В электронной таблице невозможно удалить:

A. строку
B. столбец
C. содержимое ячейки
D. имя ячейки

Вопрос 7

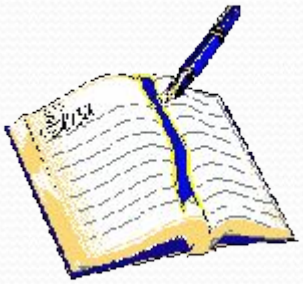

Сколько ячеек содержит диапазон A1: B4 в электронной таблице:

A. 4

B. 8

C. 9

D. 10.

Вопрос 8

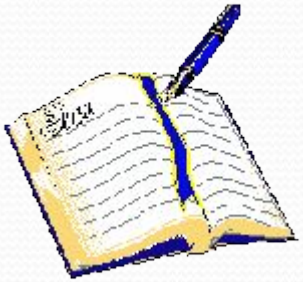

Дана электронная таблица. В ячейку D2 введена формула: (A2*B1+C1) Какое значение появится в ячейке D2?

	A	B	C	D
1	5	2	4	
2	10	1	6	

A. 6
B. 14
C. 16
D. 24

Вопрос 9

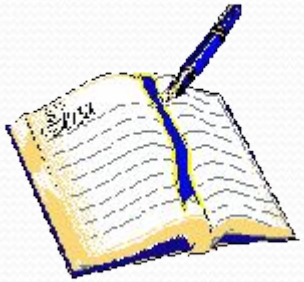

Выберите ссылку, которая не является смешанной:

A. F$15
B. $B4
C. $A$1
D. $C12

Вопрос 10

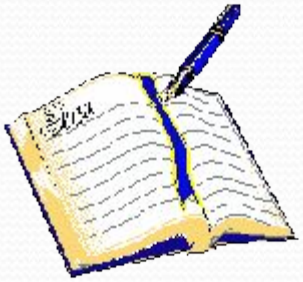

В ячейке B2 записана формула =2*$A1. Какой вид приобретет формула, после того как ячейку B2 скопируют в ячейку C2?

A. =2*$B1

B. =2*$A2

C. =3*$A1

D. =2*$A1

	A	B	C
1			
2		=2*$A1	
3			
4			

Алгоритм построения графика функции

Microsoft Excel - Книга1

$y=x^2+5$											
x	-5	-4	-3	-2	-1	0	1	2	3	4	5
y	30	21	14	9	6	5	6	9	14	21	30

Заполнить таблицу:

1. Вписать в ячейку А1 функцию
2. Во второй строке - значения переменной Х
3. В третей строке – подсчитать значения У

Microsoft Excel - Книга1

$y=x^2+5$

x	-5	-4	-3	-2	-1	0	1	2	3	4	5
y	30	21	14	9	6	5	6	9	14	21	30

1. **Выделить таблицу**
2.

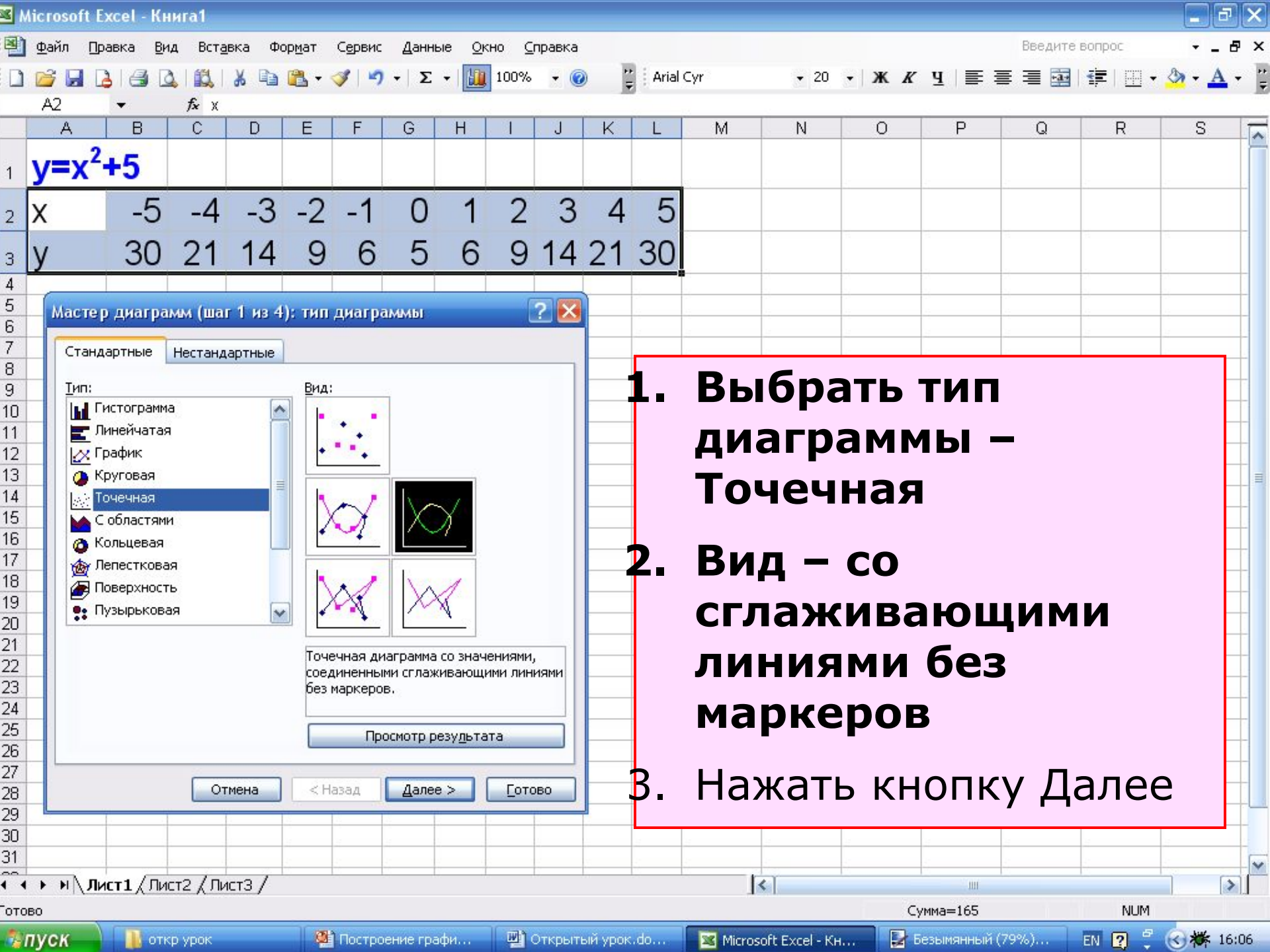

Нажать кнопку Мастер диаграмм

1. **Выбрать тип диаграммы – Точечная**
2. **Вид – со сглаживающими линиями без маркеров**
3. Нажать кнопку Далее

Microsoft Excel - Книга1

Файл Правка Вид Вставка Формат Сервис Данные Окно Справка

$y=x^2+5$

x	-5	-4	-3	-2	-1	0	1	2	3	4	5
y	30	21	14	9	6	5	6	9	14	21	30

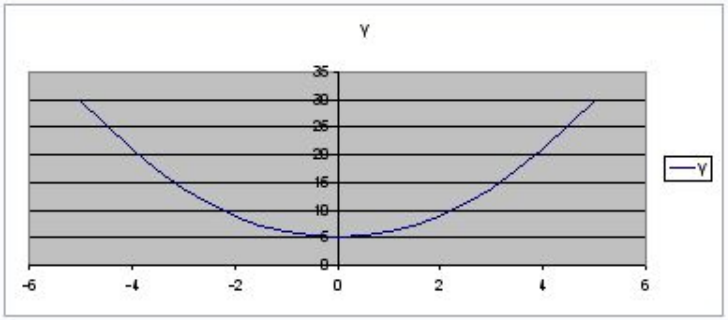

Мастер диаграмм (шаг 2 из 4): источник данных диаграммы

Диапазон данных | Ряд

Ряд

Y

Имя: y=x2+5

Значения X: =Лист1!$B$2:$L$2

Значения Y: =Лист1!$B$3:$L$3

Добавить Удалить

Отмена < Назад Далее > Готово

1. **В закладке ряд вписать имя функции**
2. Нажать кнопку Далее

Лист1 Лист2 Лист3

Ввод NUM

пуск | откр урок | Построение графи... | Открытый урок.do... | Microsoft Excel - Кн... | Безымянный (79%)... | EN | 16:07

Microsoft Excel - Книга1

Файл Правка Вид Вставка Формат Сервис Данные Окно Справка

$y=x^2+5$

x	-5	-4	-3	-2	-1	0	1	2	3	4	5
y	30	21	14	9	6	5	6	9	14	21	30

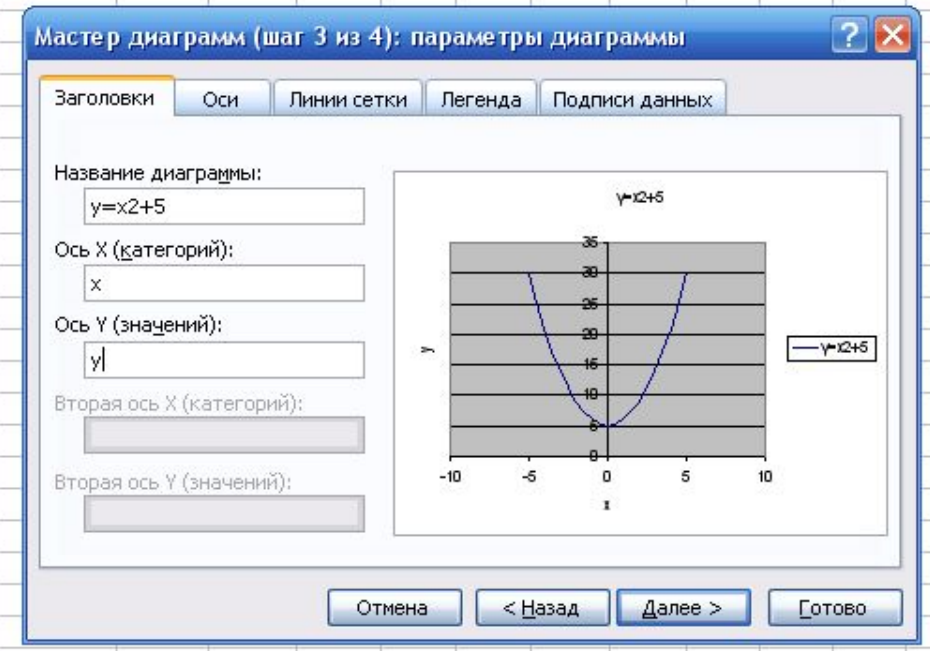

1. **В закладке Заголовки обозначить оси X и У**
2. Нажать кнопку Далее

Лист1 Лист2 Лист3

Готово

NUM

пуск | откр урок | Построение графи... | Открытый урок.do... | Microsoft Excel - Кн... | Безымянный (79%)... | EN | 16:08

Microsoft Excel - Книга1

Файл Правка Вид Вставка Формат Сервис Данные Окно Справка

$y=x^2+5$

x	-5	-4	-3	-2	-1	0	1	2	3	4	5
y	30	21	14	9	6	5	6	9	14	21	30

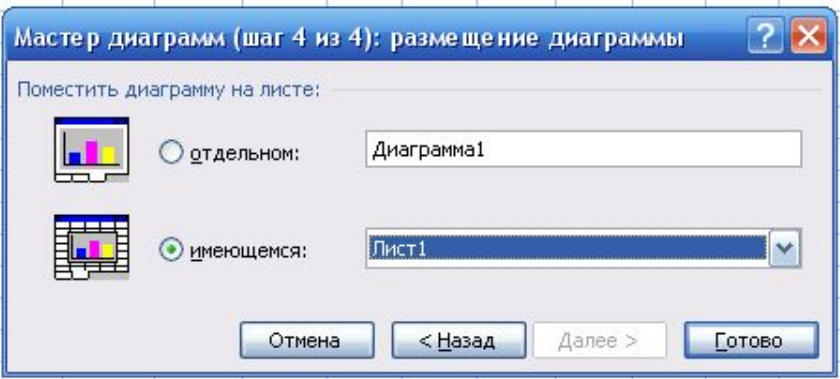

1. Выбрать «Поместить диаграмму **на имеющемся листе**
2. Нажать кнопку Готово

Лист1 Лист2 Лист3

Готово

NUM

пуск откр урок Построение графи... Открытый урок.do... Microsoft Excel - Кн... Безымянный (79%)... EN 16:10

Microsoft Excel - Книга1

Файл Правка Вид Вставка Формат Сервис Диаграмма Окно Справка

Введите вопрос

Диагр. 1

$y=x^2+5$

x	-5	-4	-3	-2	-1	0	1	2	3	4	5
y	30	21	14	9	6	5	6	9	14	21	30

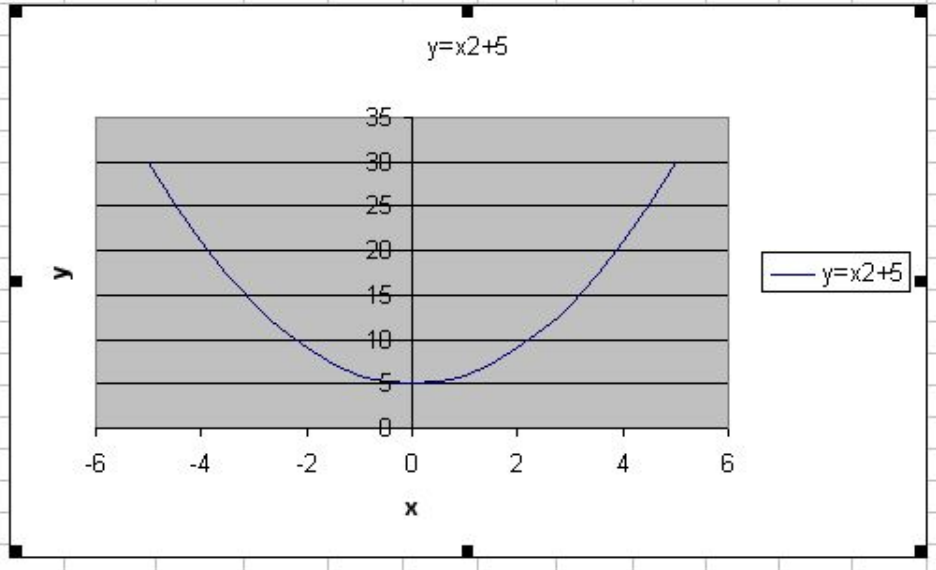

1. Необходимо **переместить подписи осей X и У.**
2. Изменить Ориентацию подписи оси У

Лист1 Лист2 Лист3

Готово

NUM

пуск откр урок Построение графи... Открытый урок.do... Microsoft Excel - Кн... Безымянный (79%)... EN 16:11

Microsoft Excel - Книга1

Файл Правка Вид Вставка Формат Сервис Диаграмма Окно Справка

Введите вопрос

Arial Cyr 10

Область диа...

$y=x^2+5$

x	-5	-4	-3	-2	-1	0	1	2	3	4	5
y	30	21	14	9	6	5	6	9	14	21	30

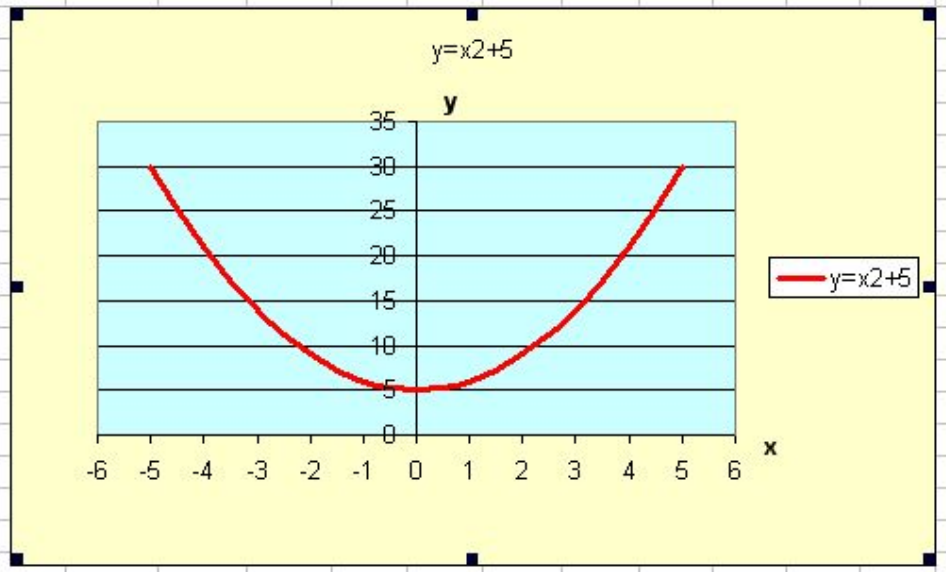

Оформить график, выбирая пкм все области диаграммы

Лист1 Лист2 Лист3

Готово

NUM

пуск откр урок Построение графи... Открытый урок.do... Microsoft Excel - Кн... Безымянный (79%)... EN 16:13

Задача 1

Построить график функции **$y=x^2+5$** в промежутке [-5;5] с шагом 1 в электронных таблицах MS EXCEL.

Задача 2

Построить графики функций $y = x^2$ и $y = 2x^2$ на отрезке [-4;4] с шагом 0,5.

Задача 3

Построить график функции $y=|x^2-10|$ на отрезке [-6;6] с шагом 1.

Задача 4

Найти решение уравнения

$$5x = x^2 + 4.$$

Задача 5

Построить график функции y=sin x/2 на отрезке [-5;5] с шагом 1.

Источники материалов:

- http://www.alleng.ru/edu/comp1.htm
- http http://http://www http://www.http://www.klyaksa http://www.klyaksa.http://www.klyaksa.net http://www.klyaksa.net/http://www.klyaksa.net/htm http://www.klyaksa.net/htm/http://www.klyaksa.net/htm/kopilka http://www.klyaksa.net/htm/kopilka/http://www.klyaksa.net/htm/kopilka/index http://www.klyaksa.net/htm/kopilka/index.http://www.klyaksa.net/htm/kopilka/index.htm
- http http://http://infoschool http://infoschool.http://infoschool.narod http://infoschool.narod.http://infos