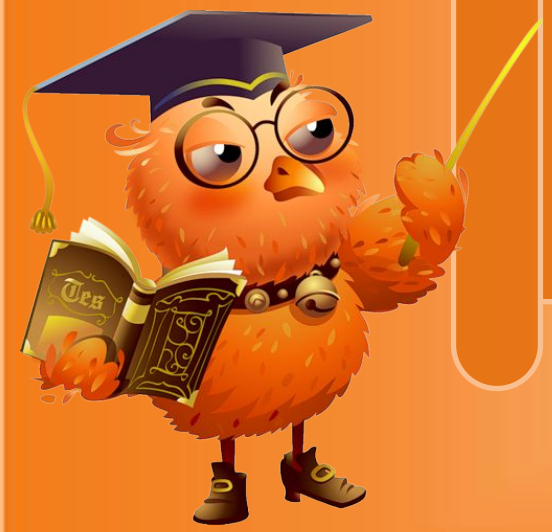

Подготовка к ГИА

Учитель информатики и ИКТ
МБОУ «СОШ № 22» г.Абакан
Шленсковая Оксана Александровна

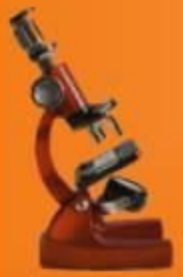

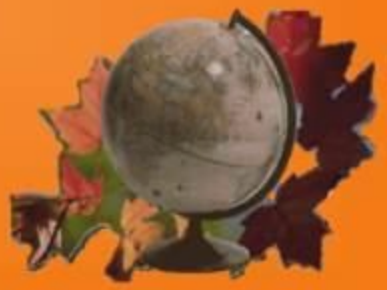

Исполнитель - ЧЕРЕПАШКА

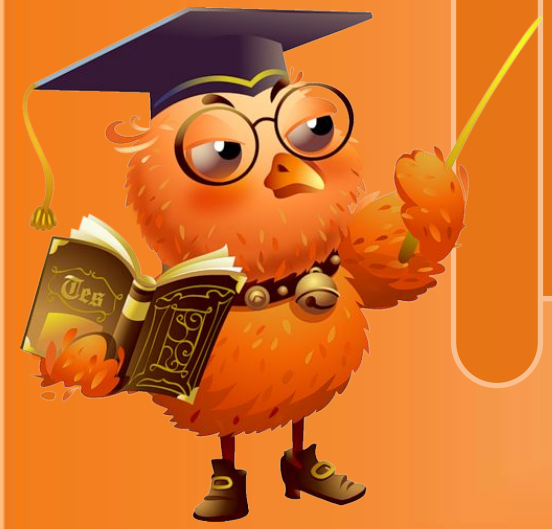

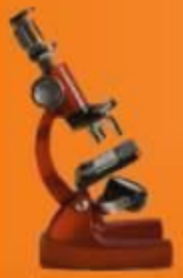

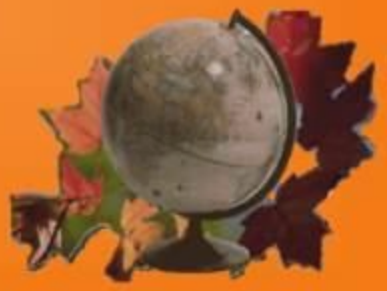

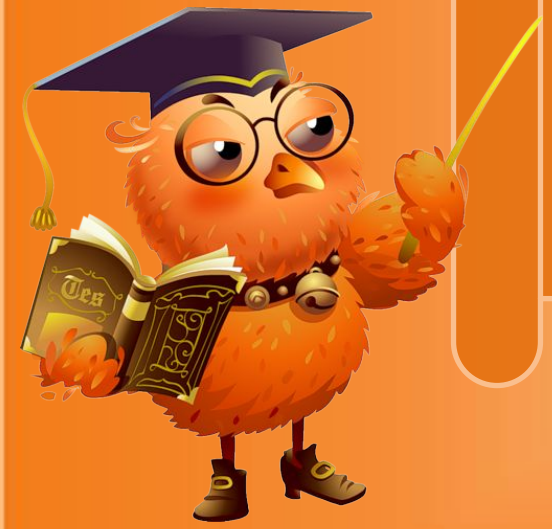

ЧАСТЬ 1

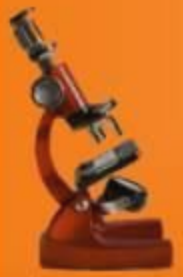

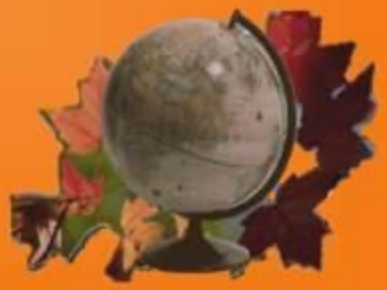

Задача 1

Исполнитель *Черепашка* ползет по клеткам бесконечной вертикальной клетчатой доски, переходя по одной из команд: **Вверх, вниз, вправо, влево** –

в соседнюю клетку в указанном направлении. *Черепашка* выполнила следующую программу:

Вправо вниз вправо вверх влево вверх вверх влево, - в результате которой перешла из клетки А в клетку В. Укажите наименьшее возможное число команд в программе, переводящей черепашку из начальной клетки А в клетку В.

1) 1 2)2 3)3 4)4

Задача 2

Исполнитель *Черепашка* ползет по клеткам бесконечной вертикальной клетчатой доски, переходя по одной из команд: **Вверх, вниз, вправо, влево** –

в соседнюю клетку в указанном направлении. *Черепашка* выполнила следующую программу:

Вправо вниз вправо вниз вправо вверх влево вверх , - в результате которой перешла из клетки А в клетку В. Укажите наименьшее возможное число команд в программе, переводящей черепашку из начальной клетки А в клетку В.

1) 1 2)2 3)3 4)4

Задача 3

Исполнитель *Черепашка* ползет по клеткам бесконечной вертикальной клетчатой доски, переходя по одной из команд: **Вверх, вниз, вправо, влево** –

в соседнюю клетку в указанном направлении. *Черепашка* выполнила следующую программу:

Вправо вправо влево вверх вверх вниз влево вверх, - в результате которой перешла из клетки А в клетку В. Укажите наименьшее возможное число команд в программе, переводящей черепашку из начальной клетки А в клетку В.

1) 1 2)2 3)3 4)4

Задача 4

Исполнитель *Черепашка* ползет по клеткам бесконечной вертикальной клетчатой доски, переходя по одной из команд: **Вверх, вниз, вправо, влево** –

в соседнюю клетку в указанном направлении. *Черепашка* выполнила следующую программу:

Вправо вниз вниз вниз вправо влево вверх вверх, - в результате которой перешла из клетки А в клетку В. Укажите наименьшее возможное число команд в программе, переводящей черепашку из начальной клетки А в клетку В.

1) 1 2)2 3)3 4)4

Задача 5

- Исполнитель *Черепашка* перемещается на экране компьютера, оставляя след в виде линии. У исполнителя существуют 4 команды:

Вверх, вниз, вправо, влево –

При выполнении каждой из которых он движется в соответствующем направлении на 1 см.

Черепашка выполнила следующую программу:

Вверх вправо вправо вниз вниз влево вверх.

Укажите расстояние (в см) от начальной до конечной точки.

1) 1 2)7 3)$\sqrt{7}$ 4)5

Задача 6

- Исполнитель *Черепашка* перемещается на экране компьютера, оставляя след в виде линии. У исполнителя существуют 4 команды:

Вверх, вниз, вправо, влево –

При выполнении каждой из которых он движется в соответствующем направлении на 1 см.

Черепашка выполнила следующую программу:

Вверх вверх вправо вправо вверх влево вниз.
Укажите расстояние (в см) от начальной до конечной точки.

1) 7 2) $\sqrt{7}$ 3)5 4)$\sqrt{5}$

Задача 7

- Исполнитель *Черепашка* перемещается на экране компьютера, оставляя след в виде линии. У исполнителя существуют 4 команды:

Вверх, вниз, вправо, влево –

При выполнении каждой из которых он движется в соответствующем направлении на 1 см.

Черепашка выполнила следующую программу:

Вниз влево влево вниз вниз вправо вверх вправо.

Укажите расстояние (в см) от начальной до конечной точки.

1) 8 2) 2 3) $\sqrt{8}$ 4) $\sqrt{32}$

Задача 8

- Исполнитель *Черепашка* перемещается на экране компьютера, оставляя след в виде линии. У исполнителя существуют 4 команды:

Вверх, вниз, вправо, влево –

При выполнении каждой из которых он движется в соответствующем направлении на 1 см.

Черепашка выполнила следующую программу:

Вправо вверх вверх влево влево вниз.

Укажите расстояние (в см) от начальной до конечной точки.

1) 6 2) $\sqrt{6}$ 3) $\sqrt{2}$ 4) $\sqrt{18}$

Задача 9

Исполнитель *Черепашка* перемещается на экране компьютера, оставляя след в виде линии. В каждый конкретный момент известно положение исполнителя и направление его движения. У исполнителя существуют две команды:

Вперед *n* (где *n* - целое число), вызывающая передвижение Черепашки на *n* шагов в направлении движения.

Направо *m* (где *m* – целое число), вызывающая изменение направления движения на *m* градусов по часовой стрелке.

Запись **Повтори 5 [Команда1 Команда2]** означает, что последовательность команд в скобках повторится 5 раз.

Черепашке был дан для исполнения следующий алгоритм:

Повтори 10 [Вперед 5 Направо 45]

Какая фигура появится на экране?

1) правильный пятиугольник

2) Правильный десятиугольник

3) правильный восьмиугольник

4) незамкнутая ломаная линия

Задача 10

Исполнитель *Черепашка* перемещается на экране компьютера, оставляя след в виде линии. В каждый конкретный момент известно положение исполнителя и направление его движения. У исполнителя существуют две команды:

Вперед *n* (где *n* - целое число), вызывающая передвижение Черепашки на *n* шагов в направлении движения.

Направо *m* (где *m* – целое число), вызывающая изменение направления движения на *m* градусов по часовой стрелке.

Запись **Повтори 5 [Команда1 Команда2]** означает, что последовательность команд в скобках повторится 5 раз.

Черепашке был дан для исполнения следующий алгоритм:

Повтори 8 [Вперед 10 Налево 45]

Какая фигура появится на экране?

1) незамкнутая ломаная линия

2) квадрат

3) правильный шестиугольник

4) правильный восьмиугольник

Задача 11

Исполнитель *Черепашка* перемещается на экране компьютера, оставляя след в виде линии. В каждый конкретный момент известно положение исполнителя и направление его движения. У исполнителя существуют две команды:

Вперед *n* (где *n* - целое число), вызывающая передвижение Черепашки на *n* шагов в направлении движения.

Направо *m* (где *m* – целое число), вызывающая изменение направления движения на *m* градусов по часовой стрелке.

Запись **Повтори 5 [Команда1 Команда2]** означает, что последовательность команд в скобках повторится 5 раз.

Черепашке был дан для исполнения следующий алгоритм:

Повтори 6 [Вперед 5 Налево 135]

Какая фигура появится на экране?

1) незамкнутая самопересекающаяся ломаная линия

2) квадрат

3) правильный шестиугольник

4) правильный пятиугольник

Задача 12

Исполнитель *Черепашка* перемещается на экране компьютера, оставляя след в виде линии. В каждый конкретный момент известно положение исполнителя и направление его движения. У исполнителя существуют две команды:

Вперед *n* (где *n* - целое число), вызывающая передвижение Черепашки на *n* шагов в направлении движения.

Направо *m* (где *m* – целое число), вызывающая изменение направления движения на *m* градусов по часовой стрелке.

Запись **Повтори 5 [Команда1 Команда2]** означает, что последовательность команд в скобках повторится 5 раз.

Черепашке был дан для исполнения следующий алгоритм:

Повтори 4 [Налево 45 Вперед 4]

Какая фигура появится на экране?

1) незамкнутая ломаная линия

2) квадрат

3) правильный треугольник

4) Равнобедренный треугольник

Задача 13

Исполнитель *Черепашка* перемещается на экране компьютера, оставляя след в виде линии. В каждый конкретный момент известно положение исполнителя и направление его движения. У исполнителя существуют две команды:

Вперед *n* (где *n* - целое число), вызывающая передвижение Черепашки на *n* шагов в направлении движения.

Направо *m* (где *m* – целое число), вызывающая изменение направления движения на *m* градусов по часовой стрелке.

Запись **Повтори 5 [Команда1 Команда2]** означает, что последовательность команд в скобках повторится 5 раз.

Черепашке был дан для исполнения следующий алгоритм:

Повтори 4 [Налево 90 Вперед 2]

Какая фигура появится на экране?

1) незамкнутая ломаная линия

2) квадрат

3) правильный треугольник

4) Равнобедренный треугольник

Литература

- http://www.fipi.ru: материалы демо версий по информатике.
- Информатика и ИКТ. 9 класс. Подготовка к ГИА-2011./Под ред. Ф.Ф.Лысенко, Л.Н.Евич. – Ростов-на-Дону:Легион – М, 2011. – 272с. – (ГИА-9).
- Источники иллюстраций:
  - http://www.google.ru/imgres?q=сова-фото+мудрая+картинки
  - http://school-ppt.3dn.ru

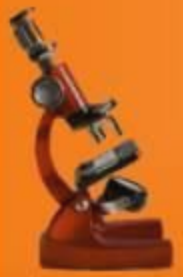

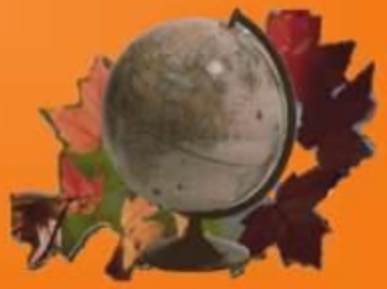