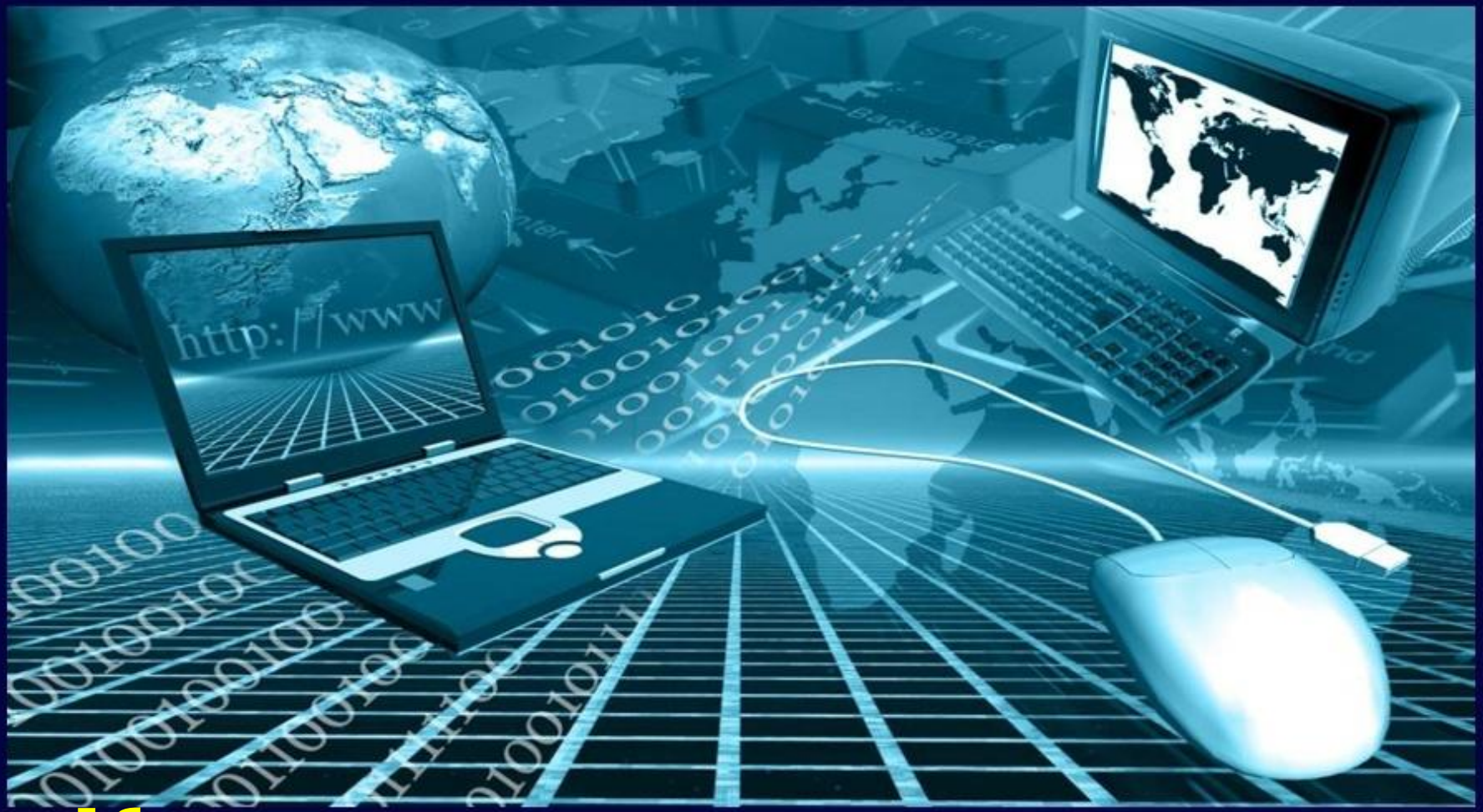

Компьютерные сети. Адресация в Internet.

Автор: Сергеенкова И.М., ГБОУ Школа № 1191, г. Москва

Интернет представляет собой всемирную информационную компьютерную сеть, которая объединяет в единое целое множество компьютерных сетей, работающих по единым правилам.

Пользователи Интернета подключаются к сети через компьютеры специальных организаций — **поставщиков услуг Интернета** или **провайдеров.**

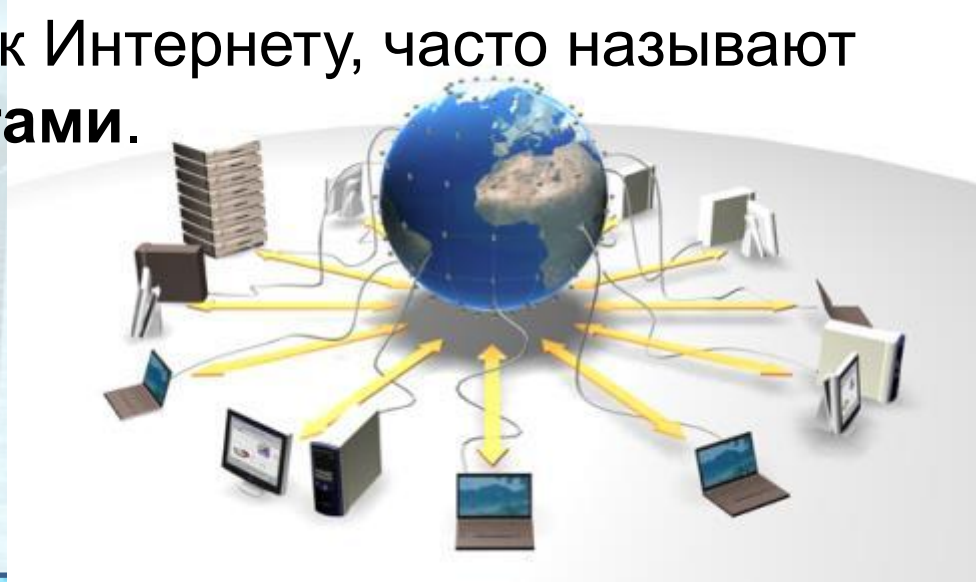

Интернет осуществляет обмен информацией между двумя любыми компьютерами, подключёнными к сети. Компьютеры, подключённые к Интернету, часто называют **узлами Интернета** или **Сайтами**.

Информация в Интернете передаётся с помощью **адресов и протоколов** (основных понятий Интернета). Даже при временном подключении компьютеру выделяется свой уникальный адрес. Адрес в Интернете однозначно определяет место нахождения компьютера.

Адреса – это важнейшая часть Интернета.

Протокол — это правила взаимодействия, это язык для обмена данными в сети Интернет. Чтобы два компьютера могли установить связь, они должны общаться на одном языке, т.е. использовать один и тот же протокол. Наиболее часто используют **TCP/IP** (Transmission Control Protocol / Internet Protocol).

Протокол TCP разбивает информацию на части и передаёт её по частям, а затем из этих частей собирает исходный образ (оригинал). **Протокол IP** ведает адресами в Интернете, т.е. путями прохождения информации.

Интернет является крупнейшим хранилищем файлов. **Протокол FTP** позволяет получать и передавать файлы. **Протокол FTP** (File Transfer Protocol - протокол передачи файлов) — средство доступа к отдалённому компьютеру, позволяющие просматривать его каталоги и файлы, переходить из одного каталога в другой, копировать, удалять и обновлять файлы.

Для взаимодействия между узлами (сайтами) также используется **протокол PPP** (Point-to- Point Protocol).

Адрес документа в Интернете состоит из следующих частей:

1. **протокол**, чаще всего **http** (для Web-страниц) или **ftp** (для файловых архивов)
1. **знаки ://,** отделяющие протокол от остальной части адреса
2. **доменное имя** (или IP-адрес) сайта
3. **каталог на сервере**, где находится файл
4. **имя файла**

Пример адреса:

http://testedu.ru/test/istoriya/11-klass/

IP – адрес и Маска сети

У каждого компьютера в сети Интернет есть свой уникальный адрес — Uniform Resource Locator (**URL**).
Цифровые адреса состоят из четырех целых десятичных чисел, разделённых точками, каждое из этих чисел находится в интервале **0…255**.

Пример: **225.224.196.10.**

Максимальное количество IP-адресов, которое может быть использовано в подсети определённого размера, называется **subnet mask (маской подсети).**
В терминологии сетей TCP/IP **маской подсети** или **маской сети** называется битовая маска, определяющая, какая часть IP-адреса узла сети относится к адресу сети, а какая — к адресу самого узла в этой сети.
Например, **узел с IP-адресом 12.34.56.78 и маской подсети 255.255.255.0 находится в сети 12.34.56.0/24**

В следствии того, что в двоичном виде маска представляет из себя непрерывную последовательность нулей или единиц, то в десятичном представлении, каждый октет сетевой маски может принимать только ограниченное число значений, а именно:

0, 128, 192, 224, 240, 248, 252, 254, 255.

Чтобы получить адрес сети, зная IP-адрес и маску подсети, необходимо применить к ним операцию поразрядной конъюнкции (логическое И).

Например,

IP-адрес: (192.168.1.2)

11000000 10101000 00000001 00000010

Маска подсети: (255.255.255.0)

11111111 11111111 11111111 00000000

Проведя порязрдную конъюнкцию получим

Адрес сети: 11000000 10101000 00000001 00000000

192. 168. 1. 0

<u>Адрес сети: 192.168.1.0</u>

Пример, адрес сети **192.168.0.0/16** (255.255.0.0) означает, что под адрес сети занято **16 бит**. Если адрес перевести в двоичное исчисление, то первые16 бит это – 192.168. Это и есть адрес сети: 192.168.0.0

11111111.11111111.00000000.00000000.

16 бит

Если мы видим обозначение **"/24"**, это значит что используется 24 бита, в виде единиц (1), слева направо. Например:

/14 = 255.255.0.0 = **11111111.11111**100.00000000.00000000

/20 = 255.255.240.0

= **11111111.11111111.1111**0000.00000000

Как посчитать, сколько же адресов может быть в сети.

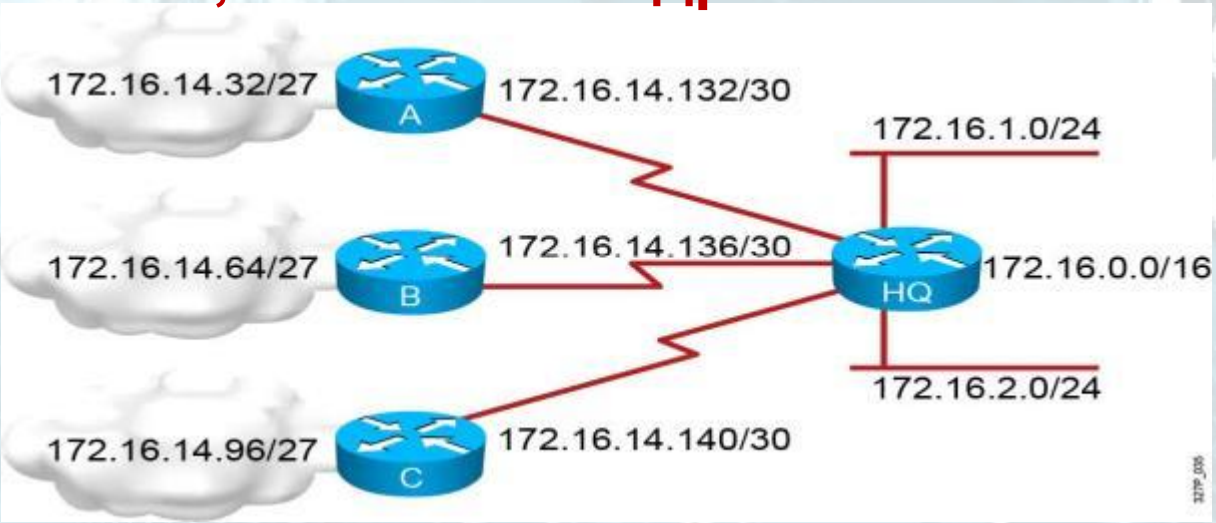

Важное замечание: **адресов в любой сети всегда четное!** Более того, оно **всегда кратно степени двойки**.

То есть **число адресов – это число, равное два в степени: число бит, оставшееся от вычитания количества бит под адрес сети из полного числа бит.** Всего в адресе 32 бита, в нашем случае под адрес сети **192.168.0.0** выделено **16 бит**, под адреса остается тоже 16. Это значит, чтобы узнать количество адресов в данной сети надо два возвести в 16 степень. Это будет **65536 адресов**.

Количество нулей в правом октете (правых октетах) связано с количеством хостов (hosts) — компьютеров в одной подсети, а **количество единиц** — с количеством самих подсетей.

Например, маска подсети с восемью нулями в четвёртом октете:

11111111 . 11111111 . 11111111 . 00000000,

означает, что в этой сети может быть всего **256** (2^8=256) хостов (компьютеров) с адресами от 0 до 255.

Задача 1.

Для некоторой подсети используется маска ***255.255.252.0.***
Сколько различных адресов компьютеров допускает эта маска?

Примечание. На практике два из возможных адресов не используются для адресации узлов сети: адрес сети, в котором все биты, отсекаемые маской, равны 0, и широковещательный адрес, в котором все эти биты равны 1.

Решение задачи 1:

Каждая часть IP-адреса (всего 4 части) занимает 8 бит
Поскольку младшая часть маски 255.255.252.**0** нулевая, 8 бит уже свободны
Третья часть маски **252** = 255 – 3 = $\mathbf{11111100_2}$ содержит 2 нулевых бита
общее число нулевых битов **N = 10 (8 + 2)**, число свободных адресов $\mathbf{2^N = 2^{10} = 1024}$
Поскольку из них 2 адреса не используются (адрес сети и широковещательный адрес) для узлов сети остается **1024 – 2 = 1022** адреса

Ответ: 1022.

Задача 2

Маска подсети 255.255.240.0 и
IP-адрес компьютера в сети 162.198.75.44.

Определите порядковый номер компьютера в сети .

Решение задачи 2

Первые два числа в маске равны 255, в двоичной системе это 8 единиц, поэтому первые два числа IP-адреса компьютера целиком относятся к номеру сети и про них (в этой задаче) можно забыть и последее число в маске – 0, поэтому последнее число IP-адреса целиком относится к номеру узла

Третье число маски – **240** = **11110000_2**, это значит, что первые 4 бита третьей части адреса (75) относятся к адресу сети, а последние 4 бита – к номеру узла:

240 = 11110000_2

75 = 01001011_2

Нулевые биты маски и соответствующие им биты IP-адреса, определяющие старшую часть номера компьютера в сети:

1011_2 = 11

Кроме того, нужно учесть еще и последнее число IP-адреса (44 = 00101100_2), таким образом, полный номер компьютера (узла) в двоичной и десятичной системах имеет вид

1011.00101100_2 = 11.44

Для получения полного номера узла нужно перевести число **101100101100_2** в десятичную систему: **101100101100_2 = 2860** или, что значительно удобнее, выполнить все вычисления в десятичной системе: первое число в полученном двухкомпонентном адресе **11.44** умножается на 2^8 = 256 (сдвигается на 8 битов влево), а второе просто добавляется к сумме:

$11 \cdot 256 + 44 = 2860$

Ответ: 2860.

Задача 3

По заданным IP-адресу узла и маске определите адрес сети.

IP-адрес узла: **218.137.218.137**
Маска: **255.255.248.0**

При записи ответа выберите из приведенных в таблице чисел 4 фрагмента четыре э лемента IP-
Адреса и запишите в нужном порядке соответствующие им буквы без точек.

A	B	C	D	E	F	G	H
255	249	218	216	137	32	8	0

Решение задачи 3

1. Запишем числа маски сети в двоичной системе счисления.

$255_{10} = 11111111_2$
$248_{10} = 11111000_2$
$0_{10} = 00000000_2$

2. Адрес сети получается в результате поразрядной конъюнкции чисел маски и чисел адреса узла (в двоичном коде). Так как конъюнкция 0 с чем-либо всегда равна 0, то на тех местах, где числа маски равны 0, в адресе узла стоит 0.

Аналогично, там, где числа маски равны 255, стоит само число, так как конъюнкция 1 с любым числом всегда равна этому числу.

3. Рассмотрим конъюнкцию числа 248 с числом 243.

$248_{10} = 11111000_2$
$218_{10} = 11011010_2$

Результатом конъюнкции является число
$11011000_2 = 216_{10}$.

4. Сопоставим варианты ответа получившимся числам:
218, 137, 216, 0.

О т в е т : CEDH

Решите самостоятельно

Задание 1

По заданным IP-адресу узла и маске определите адрес сети.

IP-адрес узла: 224.31.249.137

Маска: 255.255.240.0

При записи ответа выберите из приведённых в таблице чисел четыре элемента IP-адреса и запишите в нужном порядке соответствующие им буквы без использования точек.

A	B	C	D	E	F	G	H
255	249	240	224	137	31	8	0

Ответ: DFCH

Задание 2

Для некоторой подсети используется маска

255.255.255.192.

Сколько различных адресов компьютеров теоретически допускает эта маска, если два адреса (адрес сети и широковещательный) не используют?

Ответ: **62**

Задание 3

Определите порядковый номер компьютера в сети,

если маска подсети **255.255.255.224** и

IP-адрес компьютера в сети **162.198.0.157**.

Ответ: **29**

Список источников информации

1. http://www.36coder.com/wp-content/uploads/2012/06/1.jpg
2. http://images.dailytech.com/nimage/7825_large_Grid-2.jpg
3. http://kazatel.ru/network/network-mask
4. http://findotvet.ru/wp-content/uploads/2012/11/ICND1_Vol1_RUS_img_6943.jpg
5. http://pedsovet.lv/matherials/submasks/submasks1.htm
6. http://vk.com/shpargalkaege