Excel. Ссылки, диаграммы.

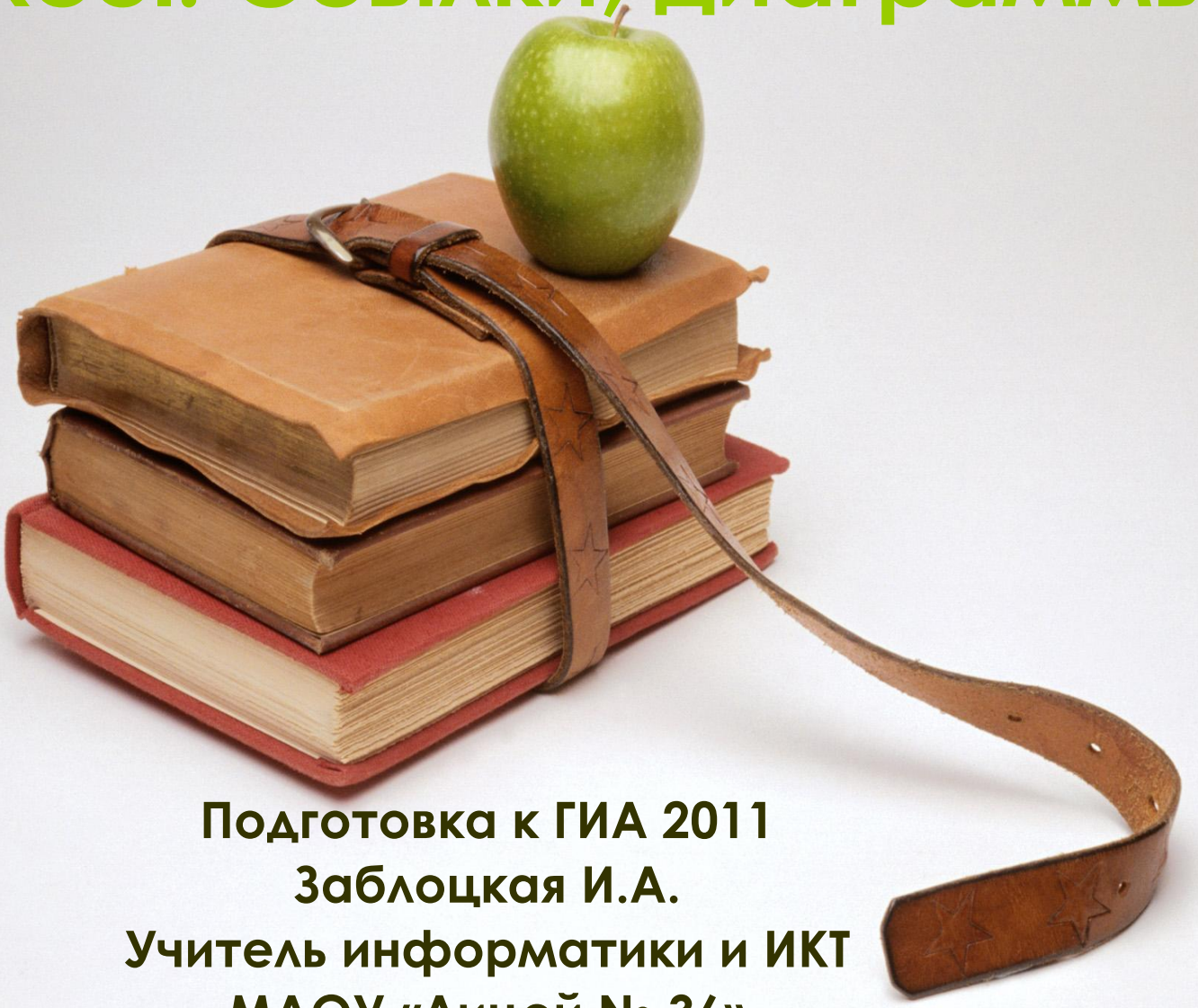

Подготовка к ГИА 2011

Заблоцкая И.А.
Учитель информатики и ИКТ
МАОУ «Лицей № 36»

14. Ввод математических формул и вычисления по ним.

(тип задания: с кратким ответом)

- **Проверяемые элементы содержания:** умение использовать формулы для вычислений в электронных таблицах
- **Максимальный балл за выполнение задания:** 1
- **Примерное время выполнения задания (мин.):** 2
- **Уровень сложности задания:** *базовый*

Excel. Ссылки.

- **Ссылка** – адрес ячейки в формуле.

  В среде табличного процессора существует несколько видов **ссылок**, различающихся по форме записи адреса ячейки:

  – **относительные,**

  – **абсолютные,**

  – **смешанные**.

Excel. Ссылки.Относительные.

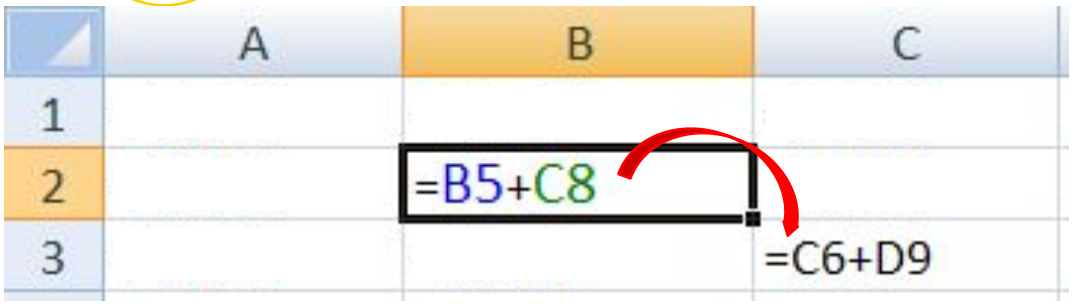

При копировании формулы в другую ячейку ссылка изменяется в соответствии с новым положением. Формула «переехала» на один столбец вправо и на одну строку вниз;

- имя столбца ↑ на 1
- номер строки ↑ на 1

Excel. Ссылки. Абсолютные.

- При абсолютной ссылке перед именем как столбца, так и строки располагается символ $(F4). При копировании формул программа абсолютные ссылки оставит без изменения.

	A	B
1	=$B$5+$C$8	=$B$5+$C$8
2	=$B$5+$C$8	=$B$5+$C$8
3	=$B$5+$C$8	=$B$5+$C$8

Excel. Ссылки. Смешанные.

В этой ссылке либо номер строки является абсолютным, а номер столбца относительным (тогда символ $ располагается только перед номером строки), либо номер столбца является абсолютным, а номер строки – относительным (и символ $ располагается только перед номером столбца)

	A	B	C
1	=$B4+B$8	=$B4+C$8	=$B4+D$8
2	=$B5+B$8	=$B5+C$8	=$B5+D$8
3	=$B6+B$8	=$B6+C$8	=$B6+D$8

Примеры заданий

- Какой вид примет содержащая формула **=A$1*2**, записанная в ячейке С1, после ее копирования в ячейку Е3? (при копировании значение константы не изменяется)

1. **=A$1*5**
2. **=A$1*2**
3. **=C$1*5**
4. **=C$1*2**

Примеры заданий

- Какой вид примет содержащая формула **=A$1*2**, записанная в ячейке С1, после ее копирования в ячейку Е3? (при копировании значение константы не изменяется)

1. **=A$1*5**
2. **=A$1*2**
3. **=C$1*5**
4. **=C$1*2**

Примеры заданий

- Какой вид примет содержащая абсолютную и относительную ссылку формула **=$A$1*B1**, записанная в ячейке С1, после ее копирования в ячейку С2?

	A	B	C	D
1	4	8	=$A$1*B1	
2			**=$A$1*B2**	
3				
4				
5				
6				

Примеры заданий

- Какой вид примет содержащая абсолютную и относительную ссылку формула **=$A7*D3**, записанная в ячейке D4, после ее копирования в ячейку B2?

1. **=$A7*D3**
2. **=$A5*D3**
3. **=$A7*B1**
4. **=$A5*D1**

Примеры заданий

- Какой вид примет содержащая абсолютную и относительную ссылку формула **=$A7*D3**, записанная в ячейке D4, после ее копирования в ячейку B2?

1. **=$A7*D3**
2. **=$A5*D3**
3. **=$A7*B1**
4. **=$A5*D1**

Примеры заданий

- Дан фрагмент электронной таблицы, в которой символ «$» используется для обозначения абсолютной адресации:

	A	B	C
1	4	6	=4*$A1+3*B$1
2	9	1	

- Формулу, записанную в ячейке C1, скопировали в буфер обмена и вставили в ячейку C2, при этом изменились относительные ссылки, использованные в формуле. Определите значение формулы, которая окажется в ячейке C2. В ответе укажите одно число – значение формулы. _____

Примеры заданий

	A	B	C
1	4	6	=4*$A1+3*B$1
2	9	1	

- Сначала вычисляем значение в ячейке С1 (подставим конкретные значения из соответствующих ячеек):

  =4*$A1+3*B$1 - 4*4+3*6=16+18+34

- Скопируем формулу из С1 в буфер обмена и вставили в ячейку С2. Получим формулу (меняется номер строки в ячейкеА2):

  =4*$A2+3*B$1 и произведём вычисления, подставив в неё значения из соответствующих ячеек –

  4*9+3*6=36+18=54

Примеры заданий

- Дан фрагмент электронной таблицы, в которой символ «$» используется для обозначения абсолютной адресации:

	A	B	C	D
1	1	2	3	=$A$1*B1+C2
2	4	5	6	
3	7	8	9	

- В ячейку D1 введена формула **=$A$1*B1+C2**, а затем скопирована в ячейку D2. Какое значение в результате появится в ячейке D2?

Примеры заданий

	A	B	C	D
1	1	2	3	=$A$1*B1+C2
2	4	5	6	
3	7	8	9	

- Вычислим значение ячейки D1 - **=$A$1*B1+C2**

  1*2+6=8

- Скопируем формулу из ячейки D1 в ячейку D2

  =$A$1*B2+C3 - 1*5+9=14

Примеры заданий

- Дан фрагмент электронной таблицы, в которой символ «$» используется для обозначения абсолютной адресации:

	A	B	C	D
1	9	5	1	=A$1*B1+$C2*3
2	4	2	7	
3	3	6	8	

- В ячейку D1 введена формула **=A$1*B1+$C2*3**, а затем скопирована в ячейку D2. Какое значение в результате появится в ячейке D2?

Примеры заданий

	A	B	C	D
1	9	5	1	=A$1*B1+$C2*3
2	4	2	7	
3	3	6	8	

- Вычислим значение в ячейке D1

  =A$1*B1+$C2*3 - 9*5+7*3=66

- Скопируем формулу из ячейки D1 в ячейку D2

  =A$1*B2+$C3*3 - 9*2+8*3=42

7. Представление формульной зависимости в графическом виде.

(тип задания: с выбором ответа)

- **Проверяемые элементы содержания:** умение представлять формульную зависимость в графическом виде
- **Максимальный балл за выполнение задания:** 1
- **Примерное время выполнения задания (минуты):** 3
- **Уровень сложности задания:** *повышенный*

Примеры заданий

- Дан фрагмент электронной таблицы

	A	B	C	D
1	3		3	2
2	=(C1+A1)/2	=C1–D1	=A2–D1	=A1–2

- После выполнения вычислений была построена диаграмма по значениям диапазона ячеек A2:D2. Укажите получившуюся диаграмму.

1)

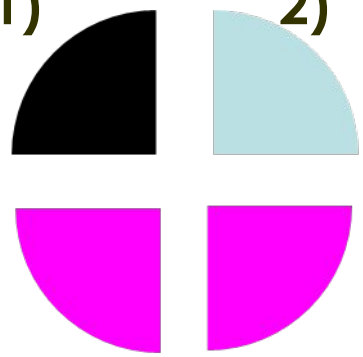

2)

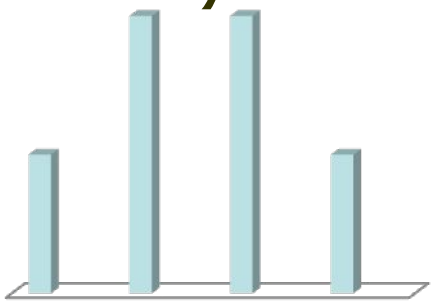

3)

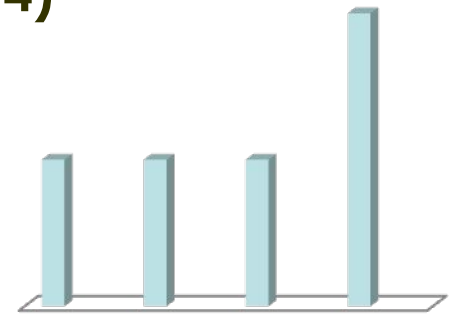

4)

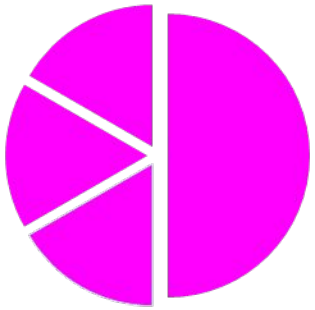

Решение

	A	B	C	D
1	3		3	2
2	=(C1+A1)/2	=C1–D1	=A2–D1	=A1–2

- Произведём соответствующие вычисления. Получим **A2 = 3; B2=1; C2=1; D2=1**

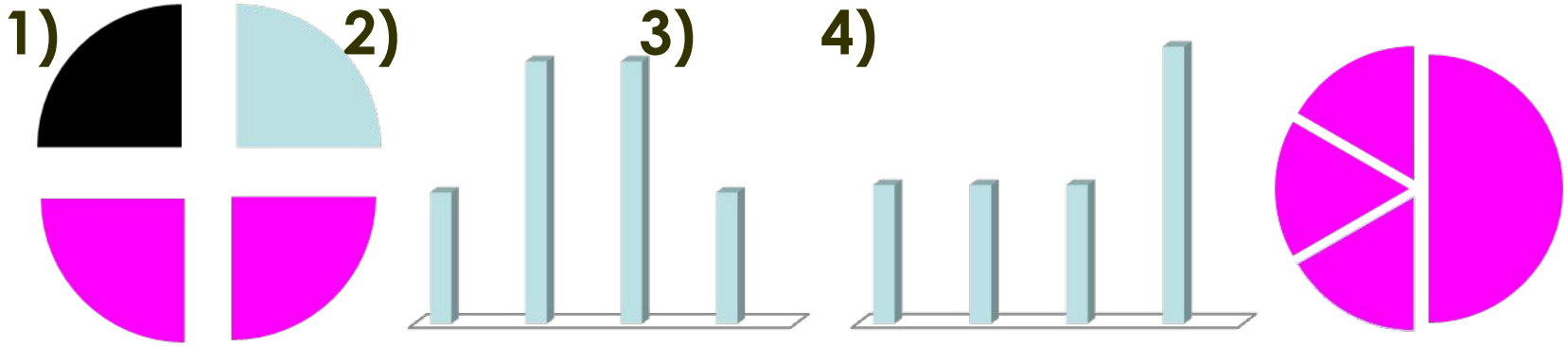

- Исходя из условия задачи нас интересует диапазон ячеек **A2:D2 - 3 : 1 : 1 : 1**

Решение

Найдём соответствие долям 3 : 1 : 1 : 1

1)

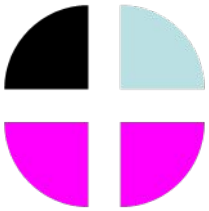

Здесь долям соответствуют значения: **1 : 1 : 1 :1**

2)

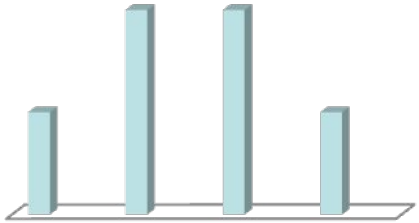

Здесь долям соответствуют значения: **1 : 2 : 2 :1**

3)

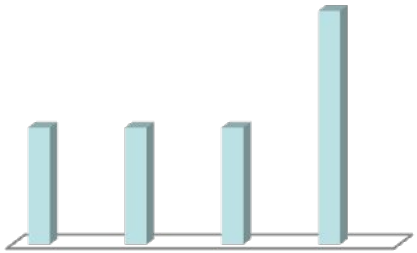

Здесь долям соответствуют значения: **1 : 1 : 1 :2**

4)

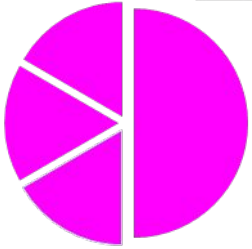

Здесь долям соответствуют значения: **1 : 1 : 1 : 3**

Примеры заданий

- Дан фрагмент электронной таблицы:
- После выполнения вычислений была построена диаграмма по значениям диапазона ячеек A2:D2. Укажите получившуюся диаграмму.

	A	B	C	D
1		3	4	
2	=C1-B1	=B1-A2*2	=C1/2	=B1+B2

1) 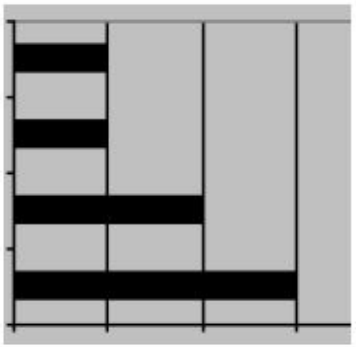

2) 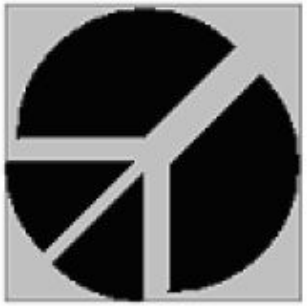

3) 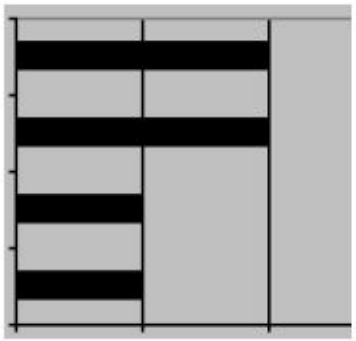

4) 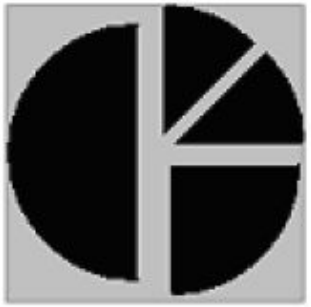

Решение

- Произведём соответствующие вычисления. Получим **A2 = 1; B2=1; C2=2; D2=4**
- Исходя из условия задачи нас интересует диапазон ячеек **A2:D2 - 1 : 1 : 2 : 4**

	A	B	C	D
1		3	4	
2	=C1-B1	=B1-A2*2	=C1/2	=B1+B2

Решение

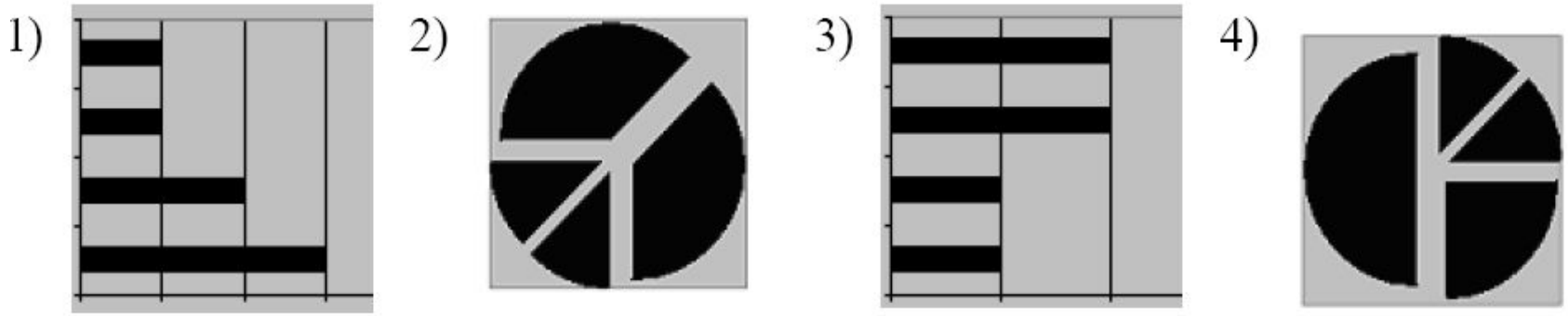

Найдём соответствие долям **1 : 1 : 2 : 4**

Очевидно, что это рисунок **4)**

Примеры заданий

- Дан фрагмент электронной таблицы:

	A	B
1	=B1+1	1
2	=A1+2	2
3	=B2-1	
4	=A3	

После выполнения вычислений, а построена диаграмма по ениям диапазона ячеек A1:A4. жите получившуюся диаграмму.

1)

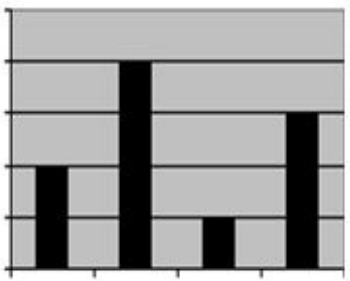

2)

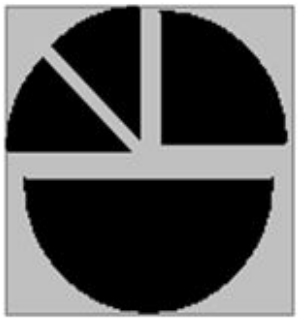

3)

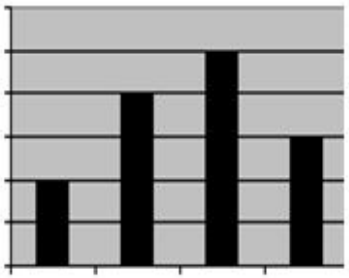

4)

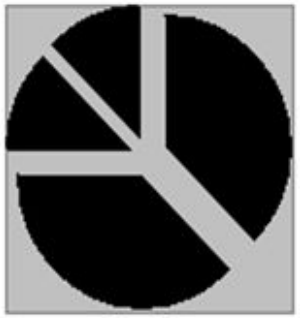

Решение

- Произведём соответствующие вычисления. Получим **A1=2; A2=4; A3=1;A4=1**
- Исходя из условия задачи нас интересует диапазон ячеек **A1:A4**

2 : 4 : 1 : 1

	A	B
1	=B1+1	1
2	=A1+2	2
3	=B2-1	
4	=A3	

Решение

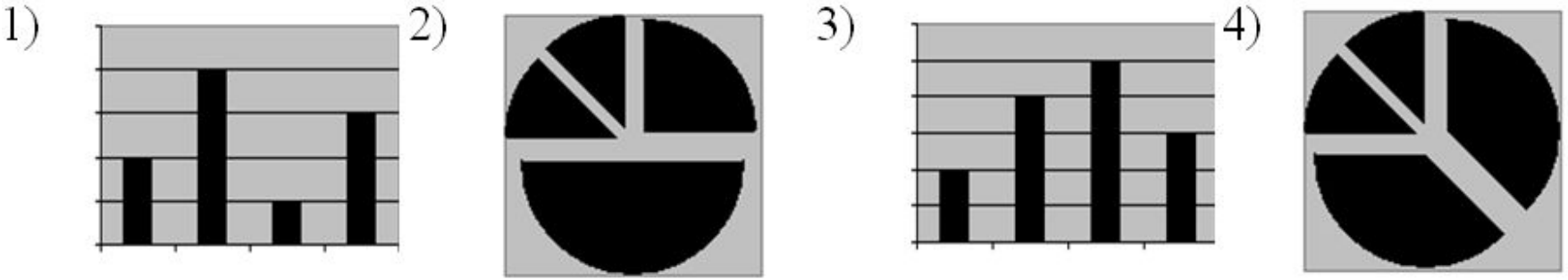

- Найдём соответствие долям **2 : 4 : 1 : 1**
- Очевидно, что это рисунок **2)**

Примеры заданий

Дан фрагмент электронной таблицы. После выполнения вычислений по значениям диапазона ячеек **A1:A4** была построена диаграмма. Укажите получившуюся диаграмму.

	A	B
1	=B2+2	5
2	=B4-1	0
3	=A1	
4	=A2+2	2

1)

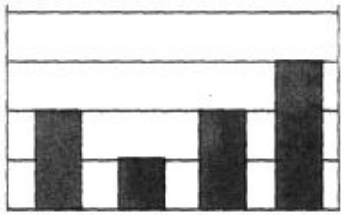

3)

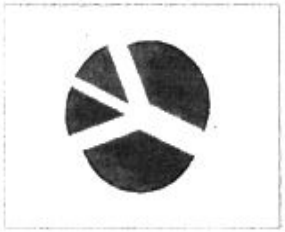

2)

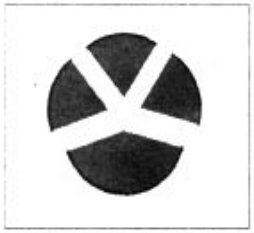

4)

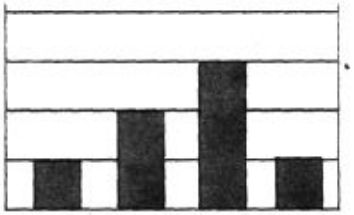

Решение

- Произведём соответствующие вычисления. Получим

A1=2; A2=1; A3=2; A4=3

- Исходя из условия задачи нас интересует диапазон ячеек **A1:A4**

1 : 1 : 2 : 3

	A	B
1	=B2+2	5
2	=B4-1	0
3	=A1	
4	=A2+2	2

Решение

Найдём соответствие долям

1 : 1 : 2 : 3

Очевидно, что это рисунок

4)

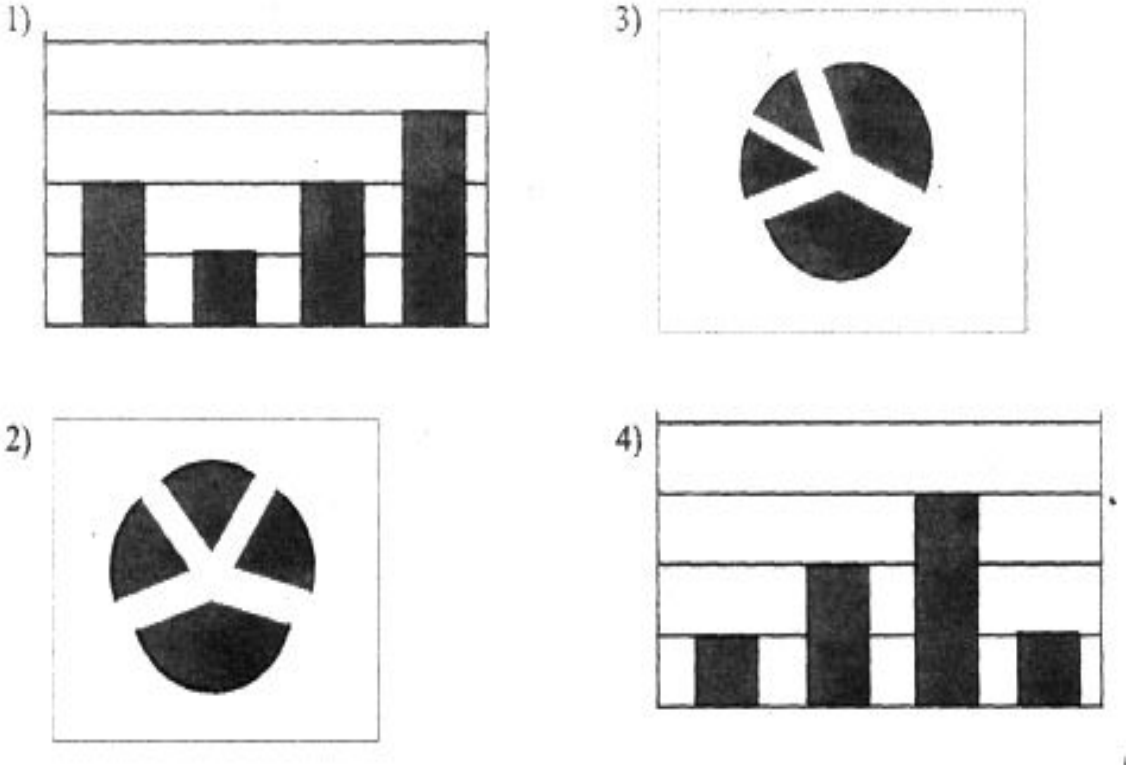

Примеры заданий

- Дан фрагмент электронной таблицы в режиме отображения формул. После выполнения вычислений построили диаграмму по значениям диапазона A1:D1. Укажите полученную диаграмму:

	A	B	C	D
1	=C2-B1	=B2-C2	=B1+C2	=(C1-C2)*3
2		3	2	

1)

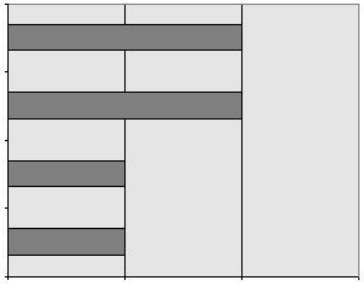

2)

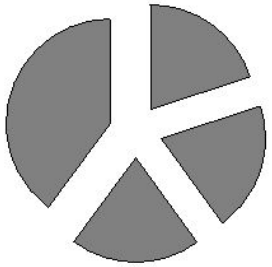

3)

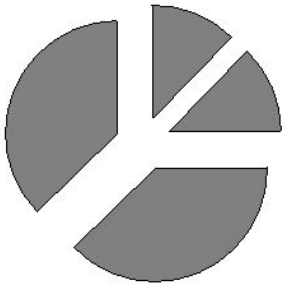

4)

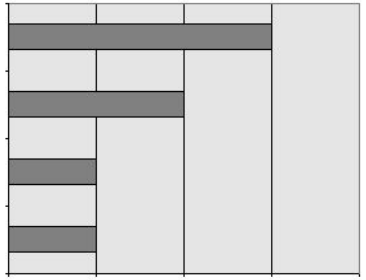

Решение

- Произведём соответствующие вычисления. Получим **A1=1; B1=1; C1=3; D1=3**
- Исходя из условия задачи нас интересует диапазон ячеек **A1: D1** **1 : 1 : 3 : 3**

	A	B	C	D
1	=C2-B1	=B2-C2	=B1+C2	=(C1-C2)*3
2		3	2	

Решение

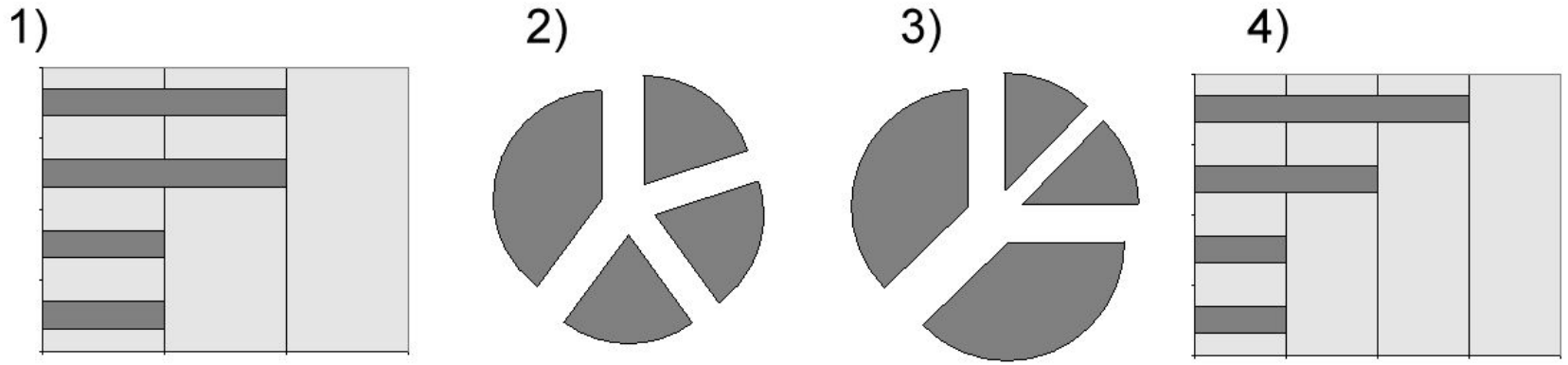

- Найдём соответствие долям **1 : 1 : 3 : 3**
- Очевидно, что это рисунок **3)**

Дискография

- Гусева И.Ю ЕГЭ Информатика: раздаточный материал тренировочных тестов Санкт-Петербург «Тригон»
- Якушкин П.А., Лещинин В.Р. Кириенко В.П. Информатика типовые тестовые задания Москва 2010 «Экзамен»
- Поляков К. ЕГЭ 2011