# Деловая графика в MS Exsel

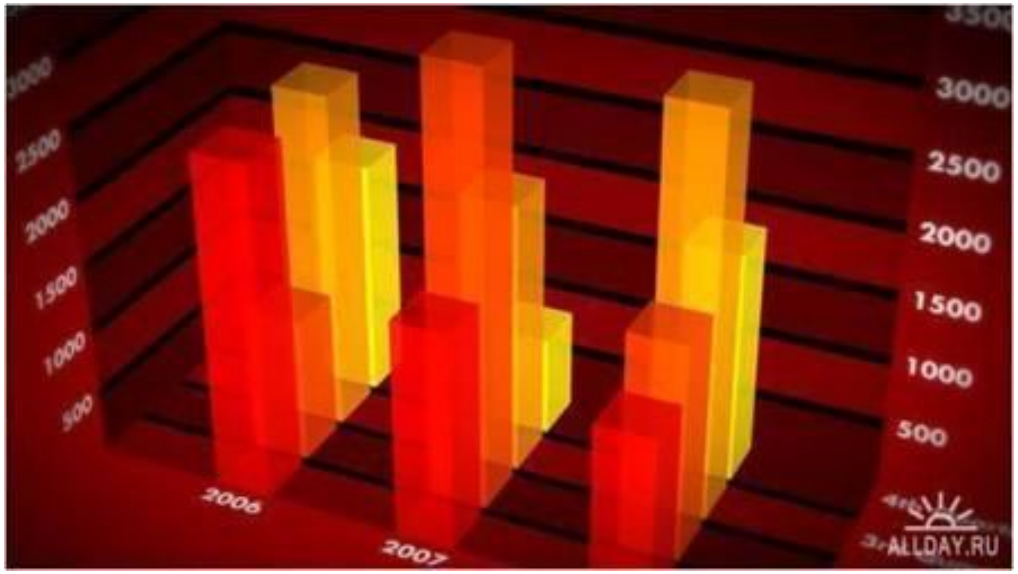


Презентация к уроку информатики в 9 классе
учителя информатики МОУ «СОШ п. Бурасы Новобурасского района Саратовской области»
КОЛЕСОВОЙ Ж. В.

http://aida.ucoz.ru

Для наглядного представления числовых данных используются такие средства графики, как **диаграммы.**

**Способ условного изображения числовых величин и их соотношений, с использованием геометрических средств называют ДИАГРАММОЙ.**

http://aida.ucoz.ru

Электронная таблица использует различные типы диаграмм.

Типы диаграмм задаются в зависимости от обрабатываемых данных и/или уровня наглядности представленных числовых данных.

Тип диаграммы можно подобрать уже после создания определенной диаграммы.

http://aida.ucoz.ru

# ТИПЫ ДИАГРАММ

- Гистограмма
- График
- Круговая
- Линейчатая
- Пузырьковая
- С областями
- Точечная
- Биржевая
- Поверхность
- Кольцевая
- Лепестковая

http://aida.ucoz.ru

# Построение диаграммы в MS Exsel 2007

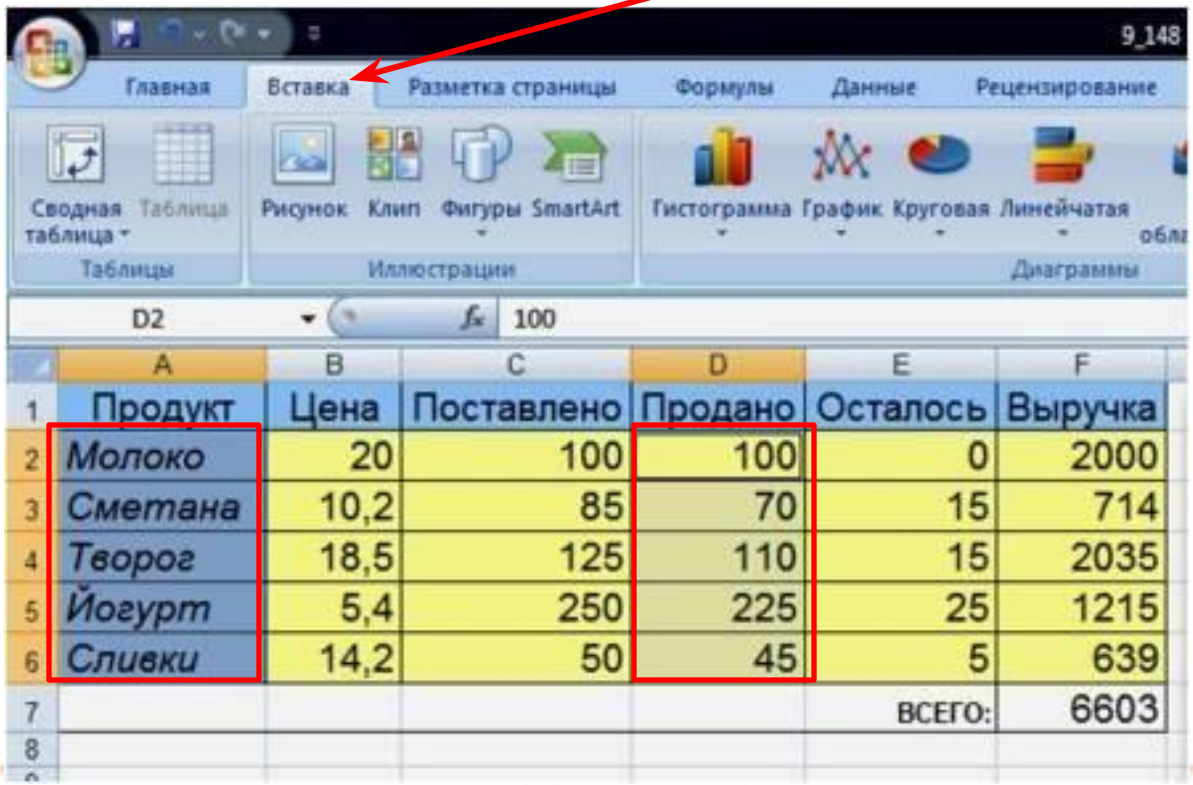

Построение диаграммы осуществляется лишь при наличии числовых данных. После ввода данных, необходимо выбрать вкладку **ВСТАВКА** и выделить нужные диапазоны ячеек.

http://aida.ucoz.ru

# Построение диаграммы в MS Exsel 2007

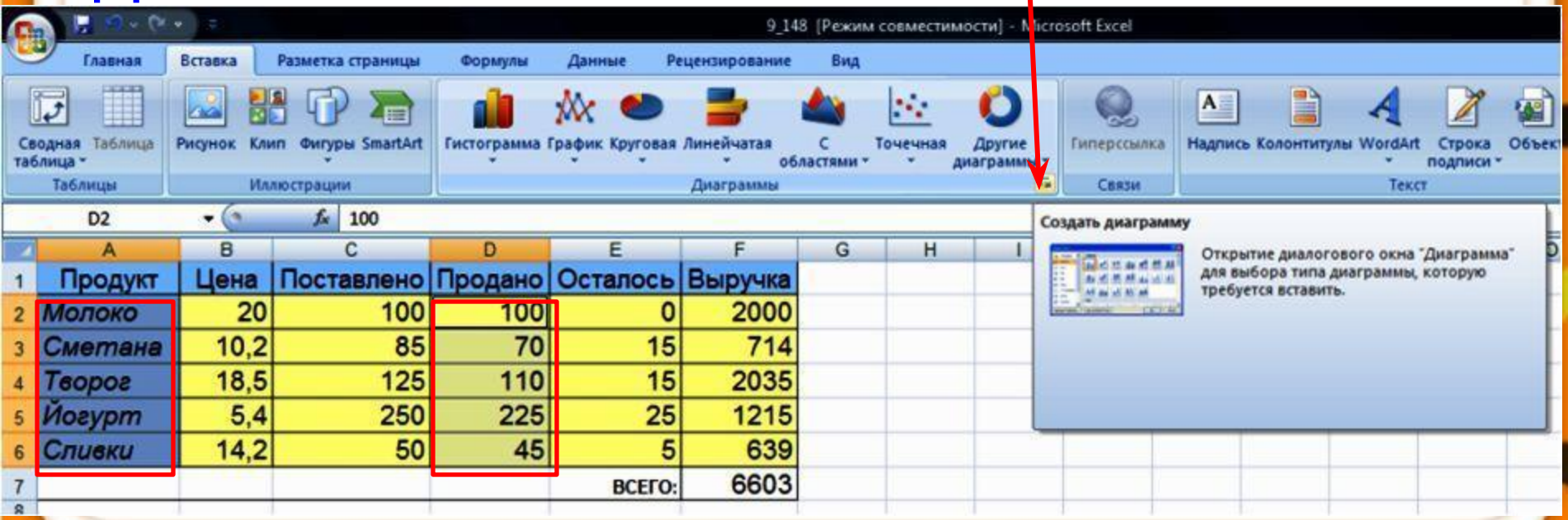

На панели ДИАГРАММЫ выбрать нужный тип диаграммы или нажать на стрелку в правом нижнем углу СОЗДАТЬ ДИАГРАММУ

http://aida.ucoz.ru

# Построение диаграммы в MS Exsel 2007

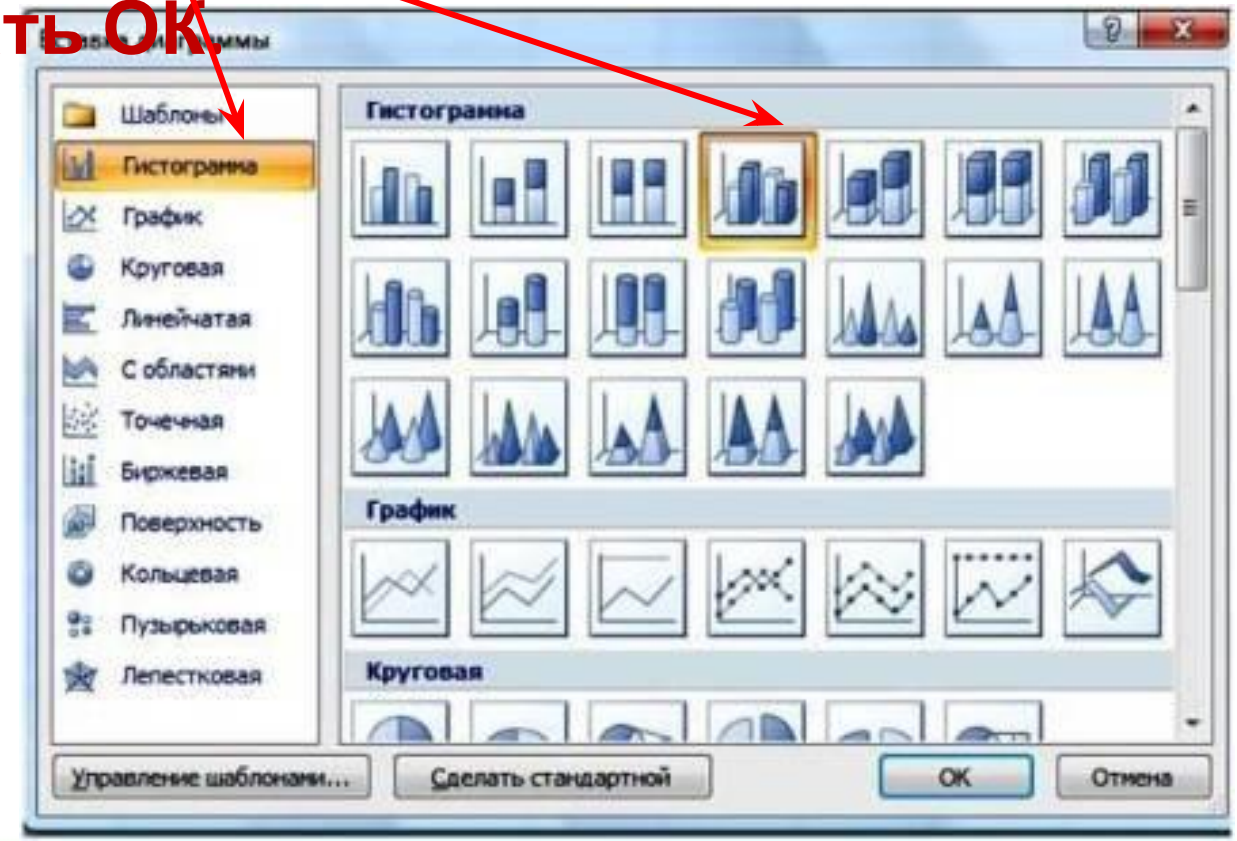

В открывшемся окне ВСТАВКА ДИАГРАММЫ нужный тип и вид диаграммы. Нажать ОК

http://aida.ucoz.ru

# Построение диаграммы в MS Exsel 2007

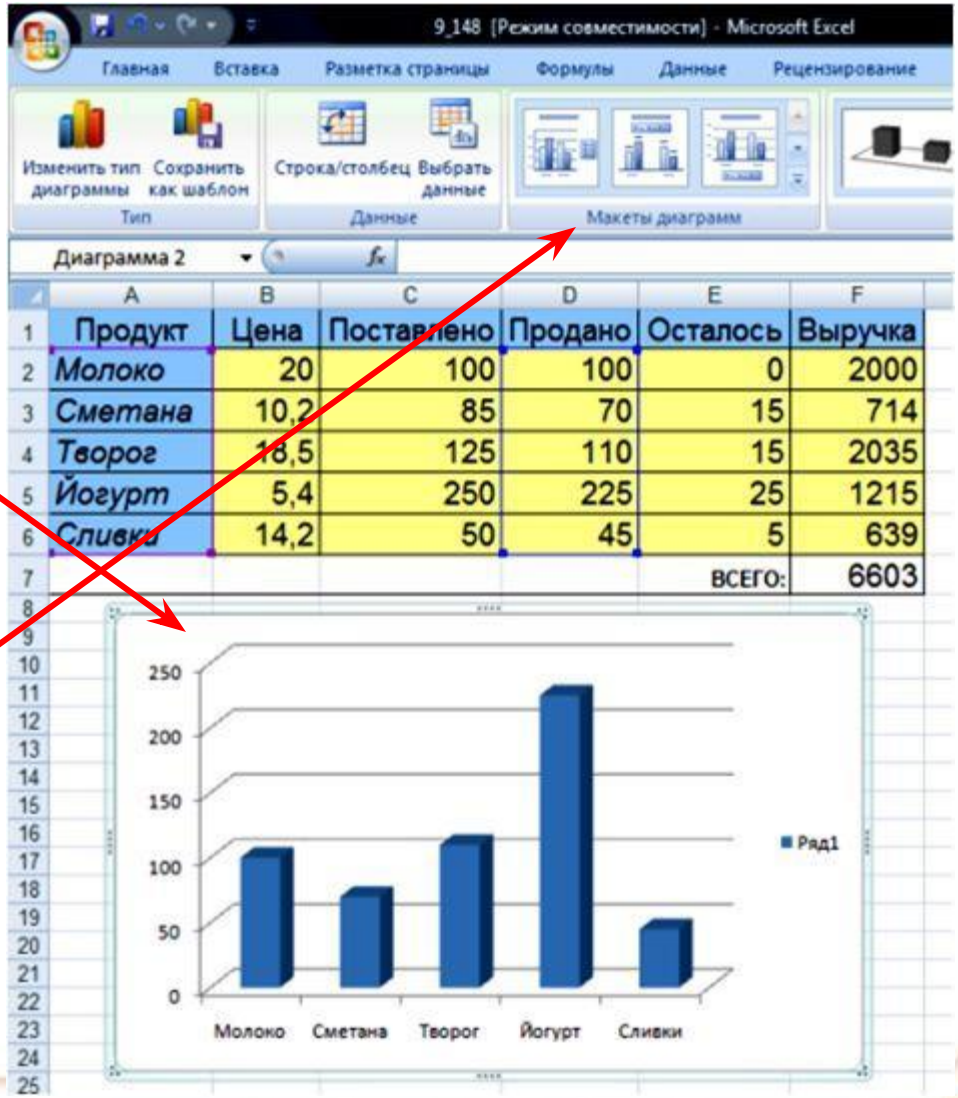

На листе рядом с данными появится диаграмма.

Далее (при необходимости) можно выбрать Макет диаграммы

http://aida.ucoz.ru

# Гистограмма продажи молочной продукции

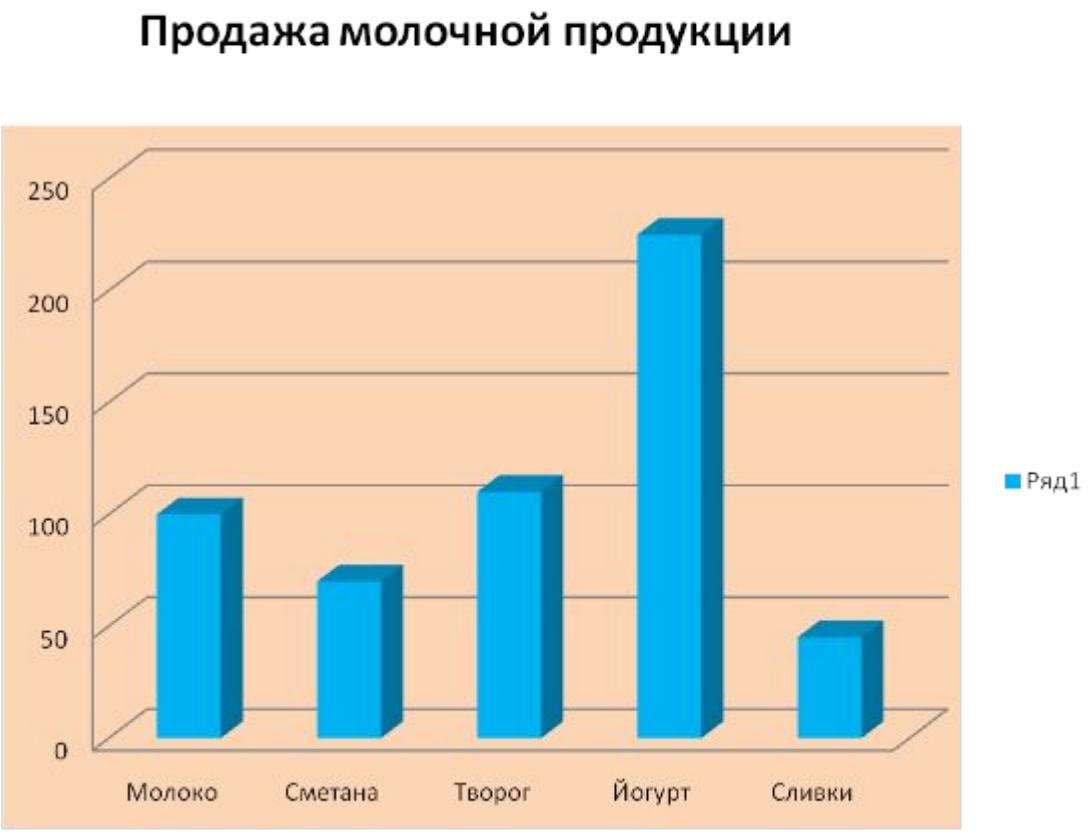

**При желании можно изменить цвет фона и диаграммы, выделив нужную область.**

http://aida.ucoz.ru

# Круговая диаграмма продажи молочной продукции

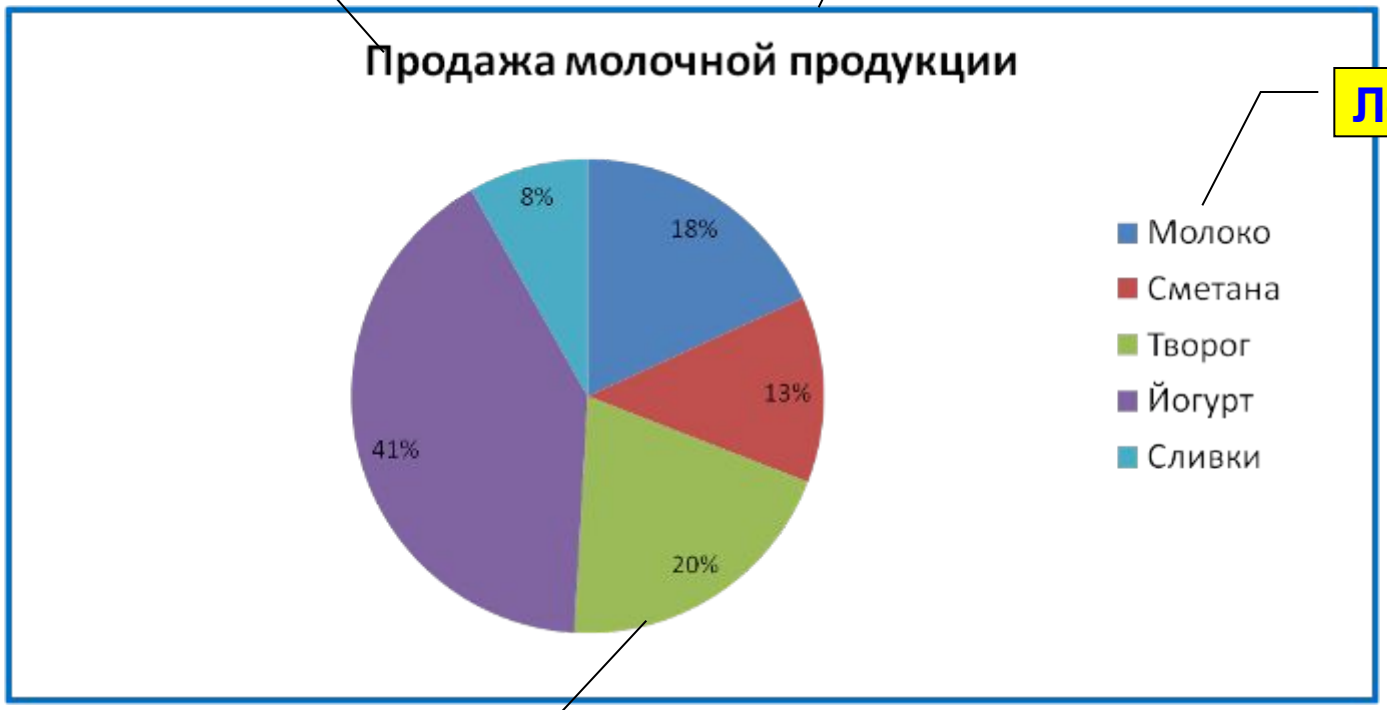

Название диаграммы

Область построения

Легенда

Подписи данных

**Легенда** - это подпись, определяющая категорию данных на диаграмме, с использованием различных

http://aida.ucoz.ru

# Построение графика функции

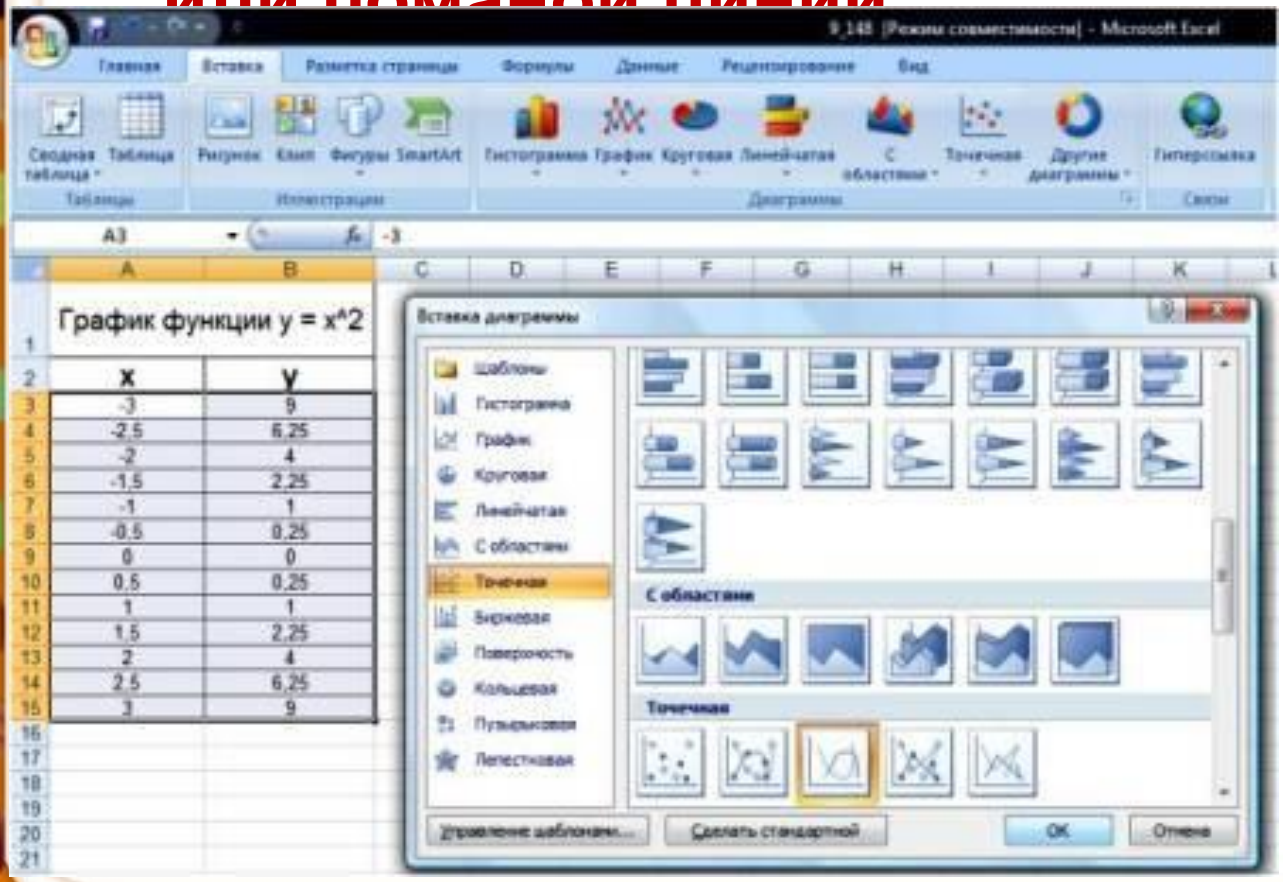

**График – диаграмма, изображающая функциональную зависимость переменных данных в виде кривой или ломаной линии**

1. Выделить диапазон числовых данных.
2. В окне **ВСТАВКА ДИАГРАММЫ** выбрать тип диаграммы **ТОЧЕЧНАЯ** и вид **ПЛАВНАЯ ЛИНИЯ.**
3. Нажать ОК.

http://aida.ucoz.ru

# Построение графика функции

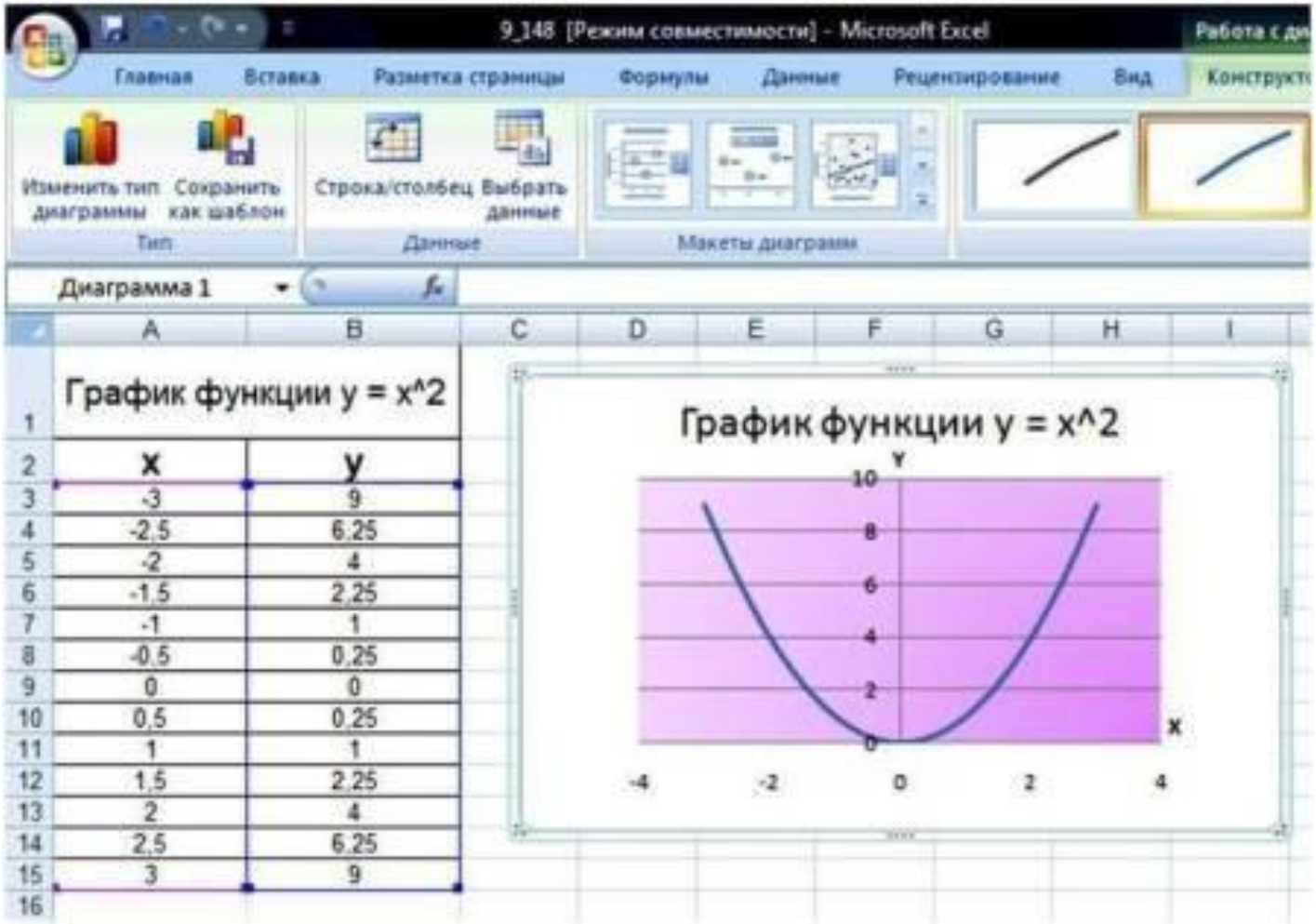

4. Выбрать МАКЕТ ДИАГРАММЫ.

5. Оформить цветом фон диаграммы.

http://aida.ucoz.ru

# Практическая работа

**Задания для практической работы находятся на Рабочем столе в папке 9 класс – файл *«Практическая работа ДЕЛОВАЯ ГРАФИКА»***

http://aida.ucoz.ru

# Закрепление изученного материала

1.

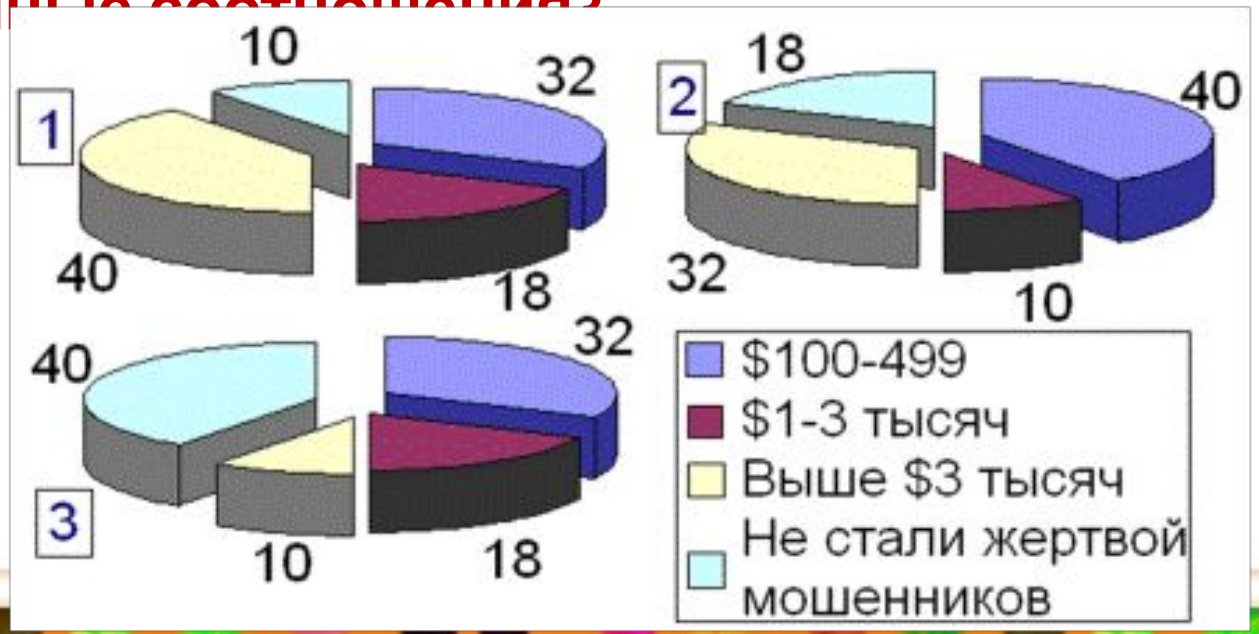

Из-за развития телекоммуникаций все больше мошенников начинает оперировать в виртуальном пространстве. Общаясь с потенциальными жертвами, мошенники обычно подчеркивают, что их деятельность абсолютно законна. В 32% случаев жуликам удается похитить от 100 до 499 долл., в 18% – от 1-й до 3-х тыс. долл. Лишь в каждом десятом случае, финансовые потери жертвы превышают 3 тыс. долл. Какая диаграмма верно отображает названные соотношения?

# Закрепление изученного материала

2. В прошлом году в школе в игре «Инфознайка» приняли участие 258 человек. На подготовительном уровне играли две третьи от общего количества участников. На основном играли на 56 человек больше, чем на углубленном. Какая диаграмма верно отображает указанное соответствие:

1

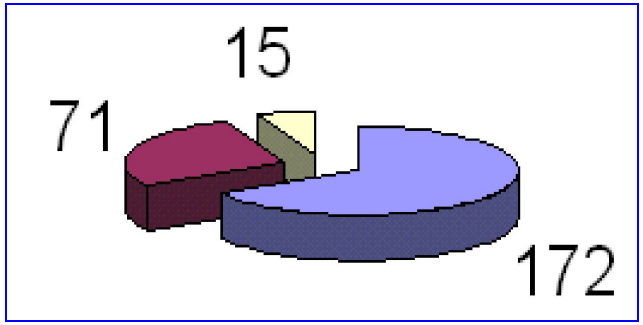


2

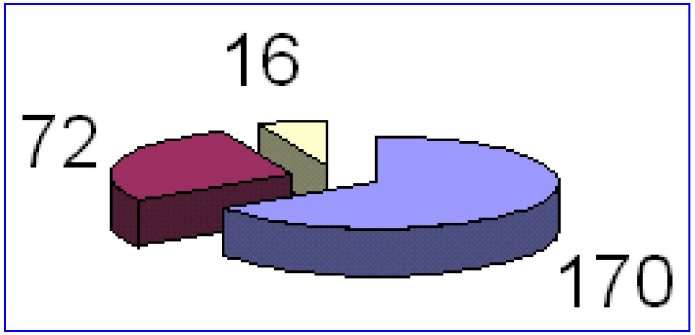


3

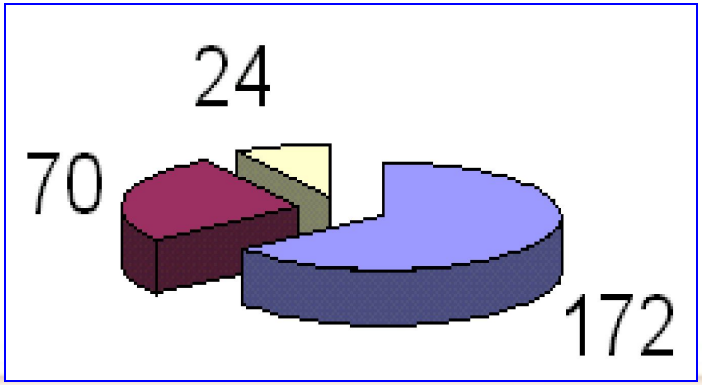


http://aida.ucoz.ru

# Закрепление изученного материала

3. Ежегодные потери правообладателей от продажи контрафактного программного обеспечения составляют миллиарды долл. В 2006 г в РФ продано 5 млн. экз. лицензионного программного обеспечения и 20 млн. экз. нелицензионного программного обеспечения. Какая диаграмма верно отобр

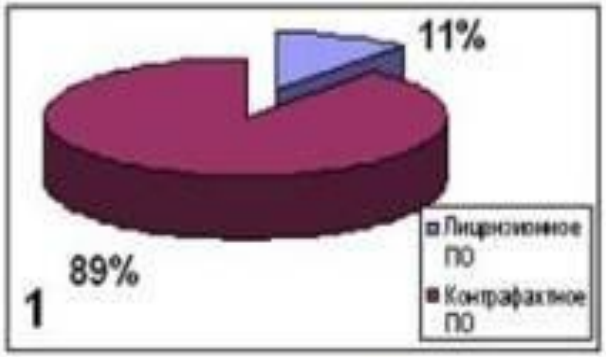


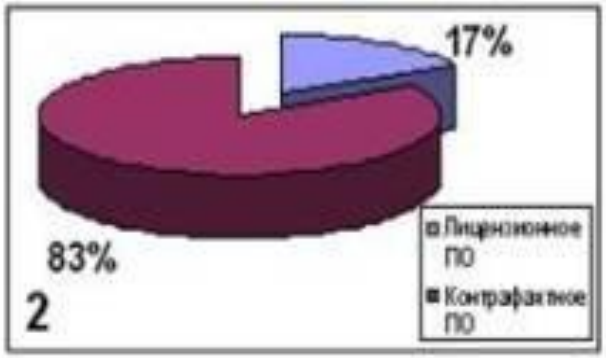


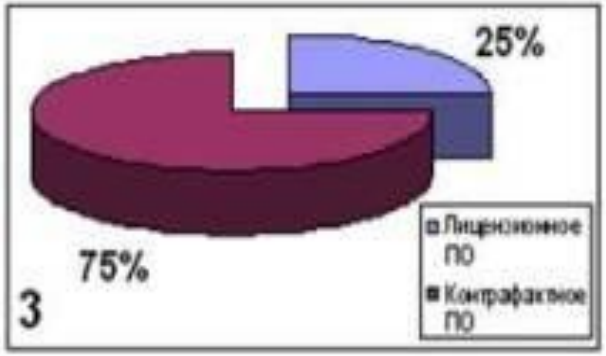


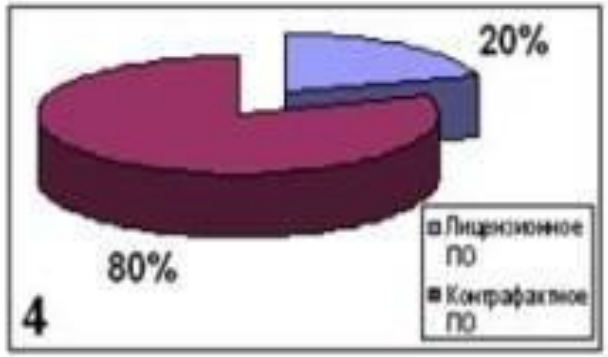


http://aida.ucoz.ru

# Закрепление изученного материала

**4. В таблице Excel приведен фрагмент данных, по которым построен график функции. Какой график построен по приведенным данным?**

| | A | B |
|---|---|---|
| 1 | -3 | -0,14112001 |
| 2 | -2,8 | -0,33498815 |
| 3 | -2,6 | -0,51550137 |
| 4 | -2,4 | -0,67546318 |
| 5 | -2,2 | -0,8084964 |
| 6 | -2 | -0,90929743 |
| 7 | -1,8 | -0,97384763 |
| 8 | -1,6 | -0,9995736 |
| 9 | -1,4 | -0,98544973 |

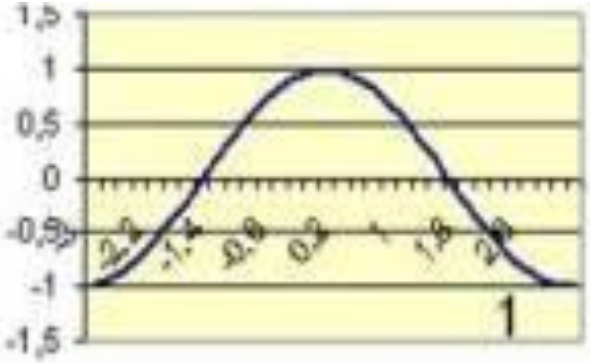


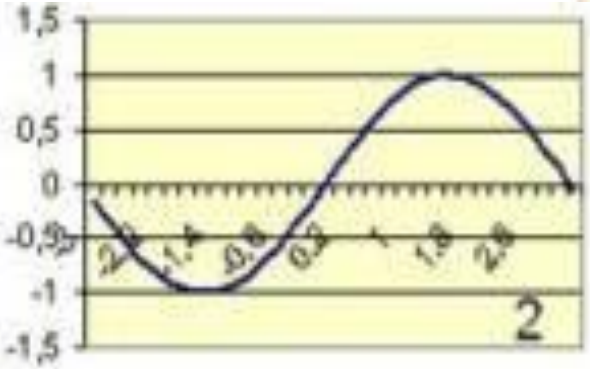


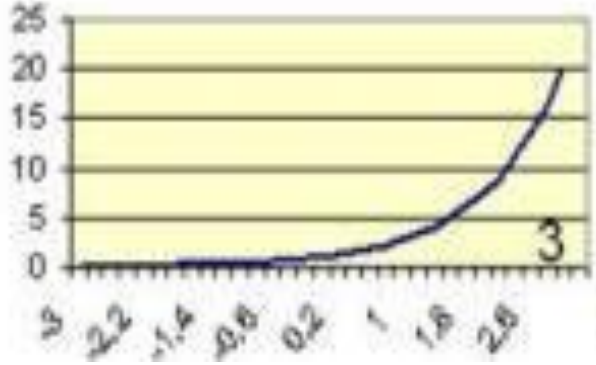


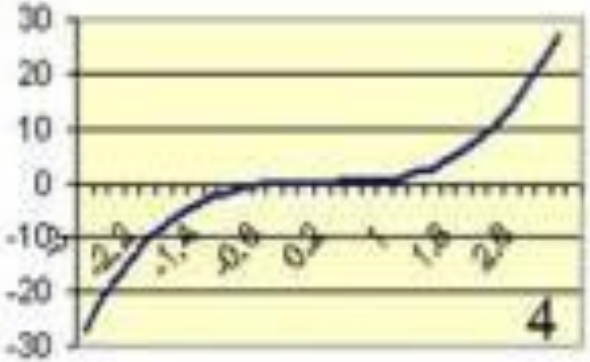


http://aida.ucoz.ru

# Закрепление изученного материала

5. Известно, что доход предприятия по годам изменялся следующим образом: 2002 – 10 млн.руб., 2003 – 12 млн.руб., 2004 – 11 млн.руб., 2005 – 15 млн.руб., 2006 – 14 млн. руб., 2007 – 12 млн. руб. Для выявления динамики развития предприятия построили диаграмму (см.рис.). Какая из диаграмм наиболее наглядно представляет динамику развития предприятия?

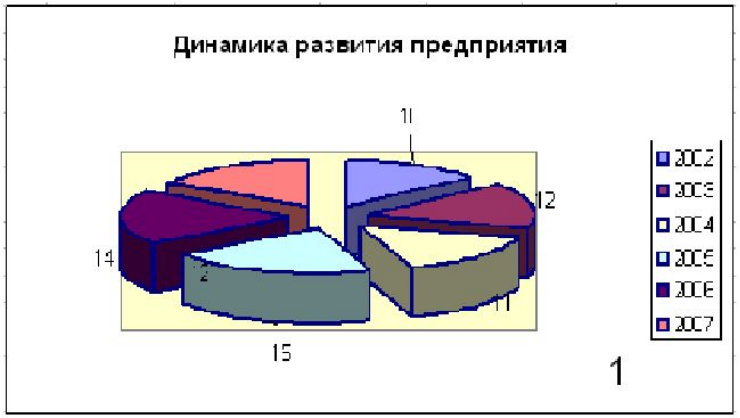


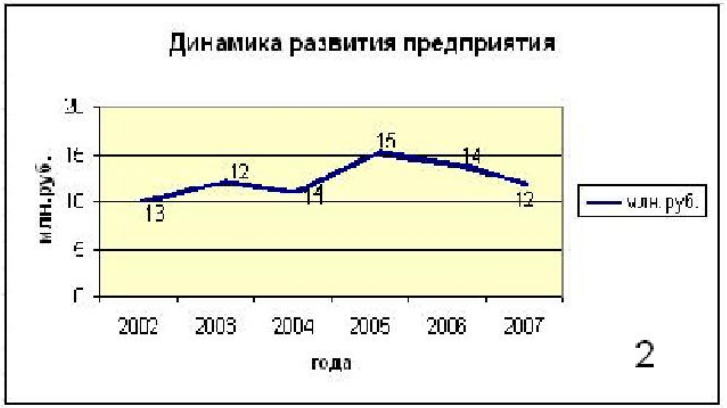


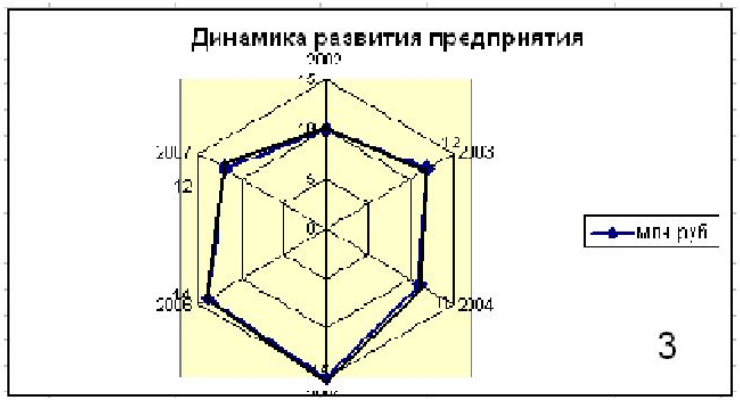


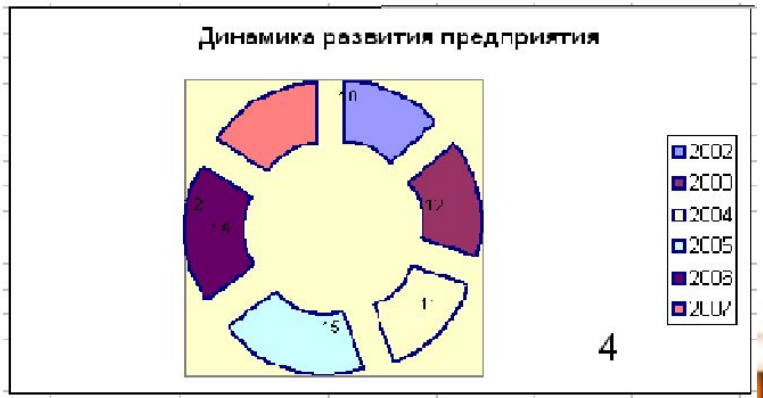

# Закрепление изученного материала

**6. Известны следующие статистические данные: Ежегодные потери правообладателей от продажи контрафактного программного обеспечения составляют миллиарды долл. В 2006 г. потери от контрафакта составили:**

- **в РФ 2,2 млрд. $;**
- **В КНР 5,4 млрд. $;**
- **В США более 7 млрд. $.**

**Какая диаграмма неверно отображает эти данные?**

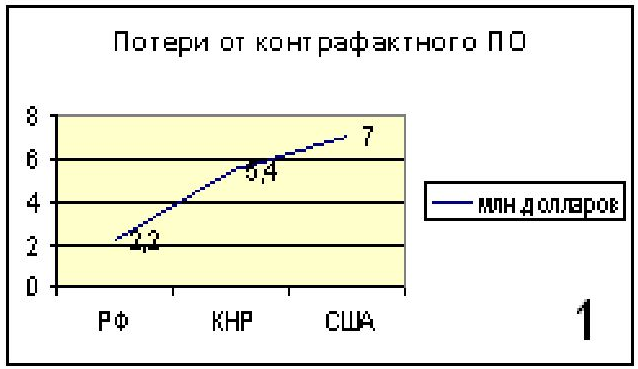


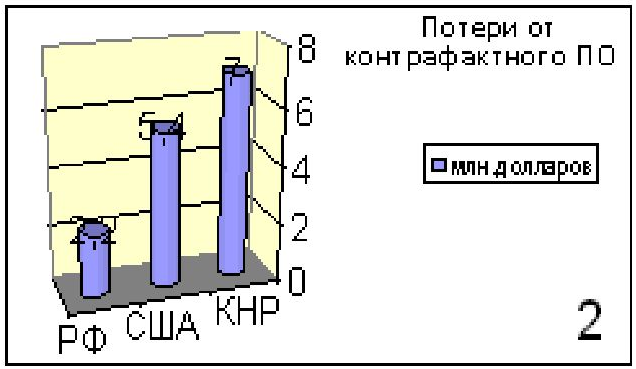


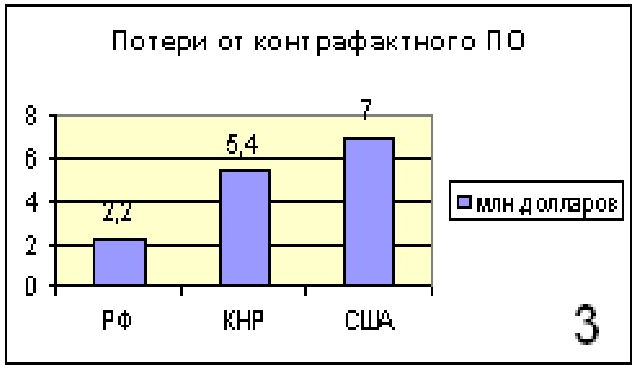


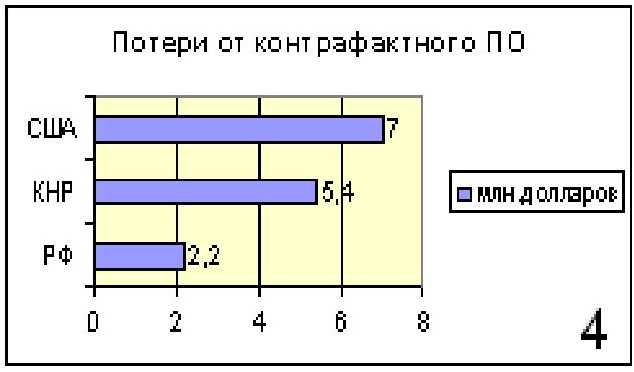

# Домашнее задание

1. § 21 (1 часть)
2. Задания № 3,4 к § 21
3. Подготовить презентацию о различных типах диаграмм (по желанию), используя ссылку http://office.microsoft.com/ru-ru/excel-help/HA001233737.aspx

http://aida.ucoz.ru