SCHUKINA
GALINA
VITALYEVNA

АНАЛИЗ ДИАГРАММ В ЭЛЕКТРОННОЙ ТАБЛИЦЕ

SCHUKINA
GALINA
VITALYEVNA

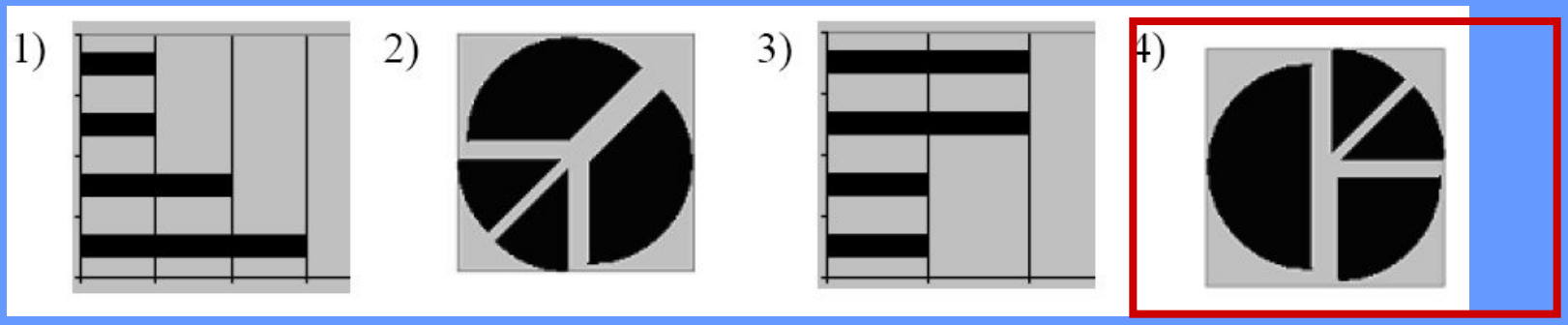

Дан фрагмент электронной таблицы:

	A	B	C	D
1		3	4	
2	=C1-B1	=B1-A2*2	=C1/2	=B1+B2

После выполнения вычислений была построена диаграмма по значениям диапазона ячеек A2:D2.

Укажите получившуюся диаграмму:

SCHUKINA
GALINA
VITALYEVNA

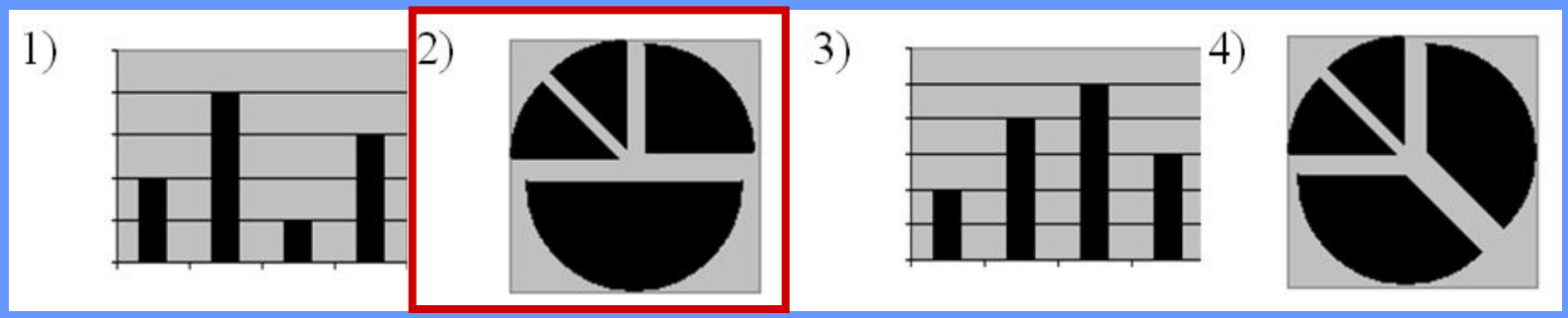

Дан фрагмент электронной таблицы:

	A	B
1	=B1+1	1
2	=A1+2	2
3	=B2-1	
4	=A3	

После выполнения вычислений, была построена диаграмма по значениям диапазона ячеек A1:A4. Укажите получившуюся диаграмму.

Дан фрагмент электронной таблицы:

	A	B
1	=B2+2	5
2	=B4-1	0
3	=A1	
4	=A2+2	2

После выполнения вычислений по значениям диапазона ячеек A1:A4 была построена диаграмма.

Укажите получившуюся диаграмму.

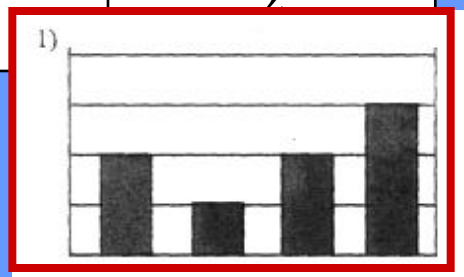

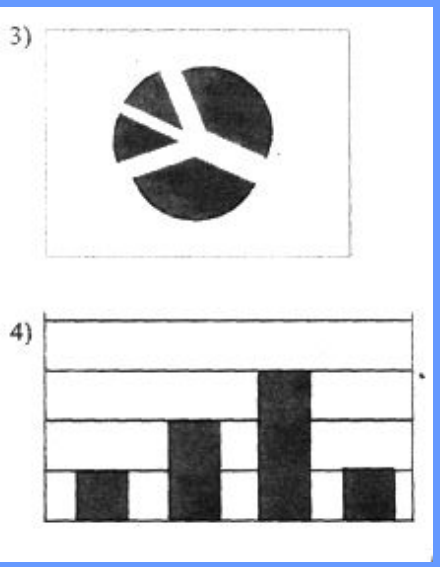

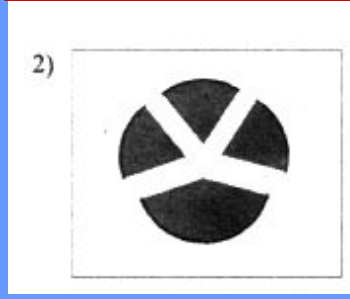

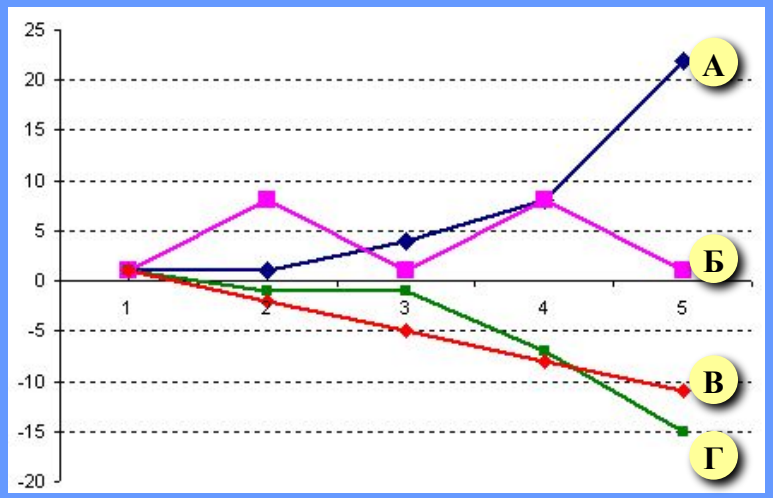

Дан фрагмент электронной таблицы в режиме отображения формул.

	A	B	C	D	E
1	1	3			
2	-1	1	1	1	1
3	=B2+A1	=$A$3*B2+A2	=-C2+3*$B$1	=D2-A3	=E2-$B$1

После копирования диапазона ячеек A3:E3 в диапазон A4:E6 была построена диаграмма (график) по значениям столбцов диапазона ячеек B2:E6.

Значениям B2:B6 соответствует график

1) А **2) Б** **3) В** **4) Г**

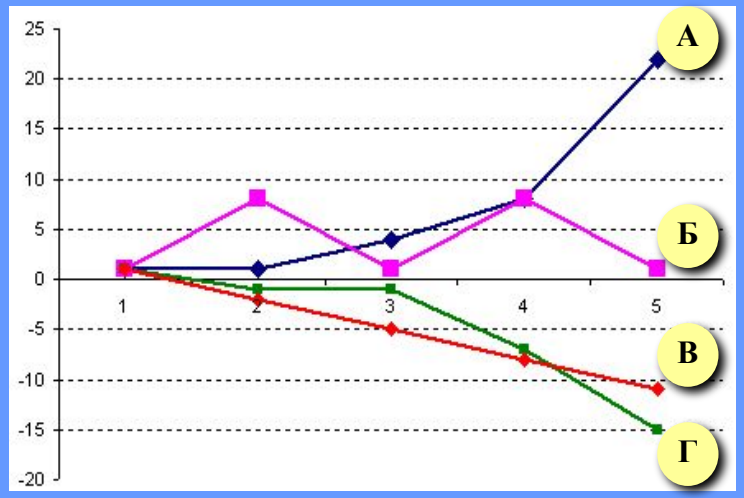

Дан фрагмент электронной таблицы в режиме отображения формул.

	A	B	C	D	E
1	1	3			
2	-1	1	1	1	1
3	=B2+A1	=$A$3*B2+A2	=-C2+3*$B$1	=D2-A3	=E2-$B$1

После копирования диапазона ячеек A3:E3 в диапазон A4:E6 была построена диаграмма (график) по значениям столбцов диапазона ячеек B2:E6.

Значениям D2:D6 соответствует график

1) А 2) Б 3) В 4) Г

Дан фрагмент электронной таблицы в режиме отображения формул.

	A	B	C	D
1	=B2-2	=A1*A2	=B2-(A1+B1)	=A1*2
2	1	3		

После выполнения вычисления построили диаграмму по значениям диапазона A1:D1. Укажите полученную диаграмму:

1)

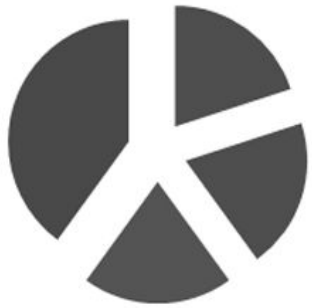

2)

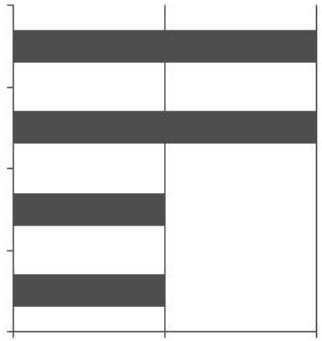

3)

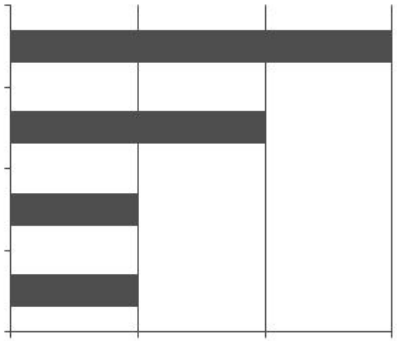

4)

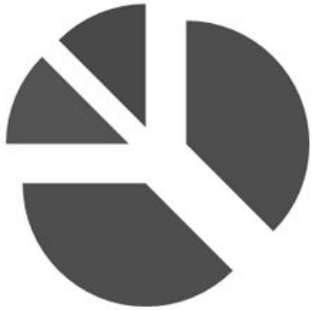

SCHUKINA
GALINA
VITALYEVNA

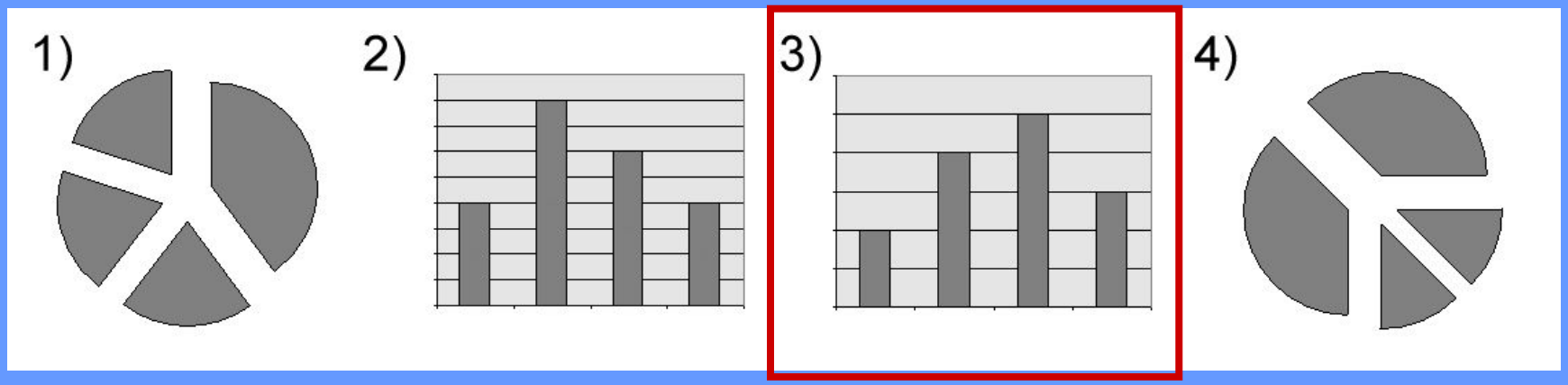

Дан фрагмент электронной таблицы в режиме отображения формул.

	A	B	C	D
1	=C2-1	=A1*2	=C2+B1-2	=(B1+D2)/2
2			3	2

После выполнения вычислений построили диаграмму по значениям диапазона A1:D1. Укажите полученную диаграмму:

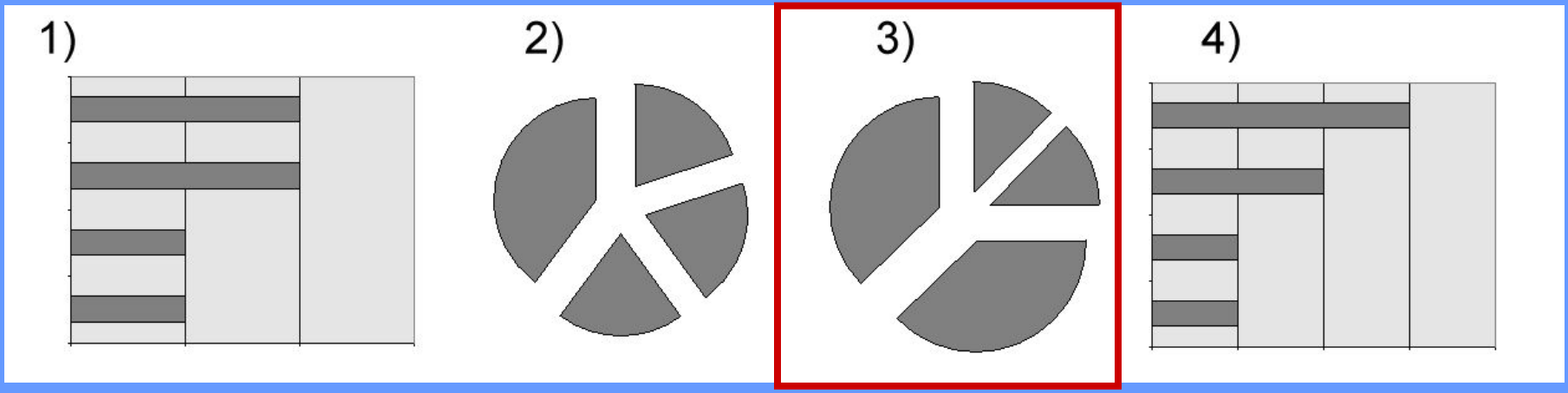

Дан фрагмент электронной таблицы в режиме отображения формул.

	A	B	C	D
1	=C2-B1	=B2-C2	=B1+C2	=(C1-C2)*3
2		3	2	

После выполнения вычислений построили диаграмму по значениям диапазона A1:D1. Укажите полученную диаграмму:

Дан фрагмент электронной таблицы:

	A	B	C	D
1	=C2	=C1-A1	=A1*2	=B1*2+B2
2		4	2	

После выполнения вычислений по значениям диапазона ячеек A1:D1 была построена диаграмма. Укажите получившуюся диаграмму.

1) 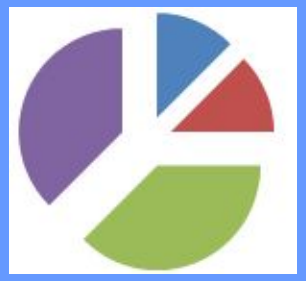

2) 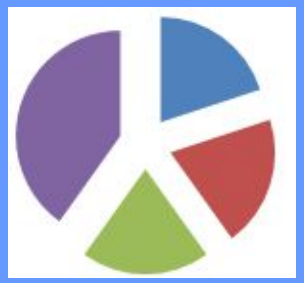

3) 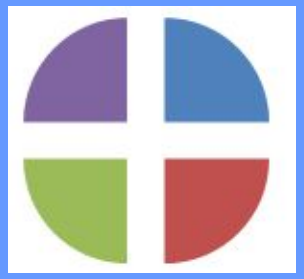

4) 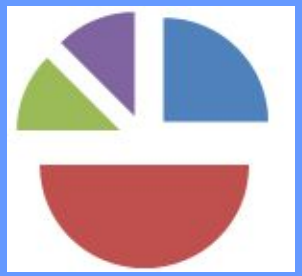

Дан фрагмент электронной таблицы:

	A	B	C	D
1	=B2+C2	=C1+B2	=A1-C2	=B1-C1
2		1	3	

После выполнения вычислений по значениям диапазона ячеек A1:D1 была построена диаграмма. Укажите получившуюся диаграмму.

1) 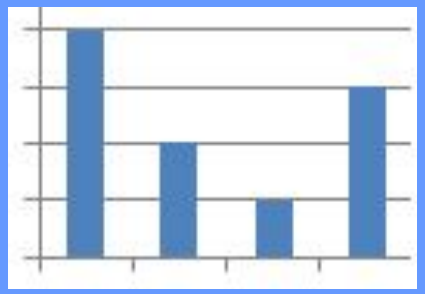

2) 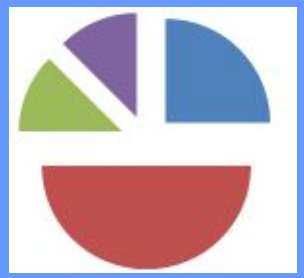

3) 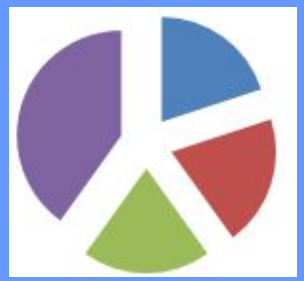

4) 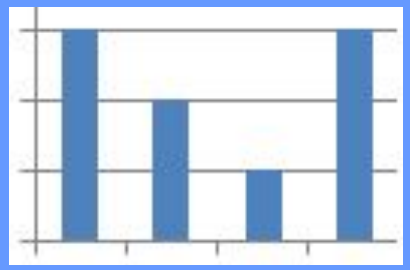