Интерактивные тесты на уроках информатики и математики

Учитель информатики
Украинцева Ю.В.

Тазовский
2014

Основные задачи:

- *повышение интереса ученика к уроку;*
- *взаимодействие учителя и ученика;*
- *создание учителем наилучших условий для развития мотивации творческой, эмоциональной, экспериментальной деятельности обучаемых;*
- *создание благоприятного эмоционального поля.*
- *объединение индивидуальной и коллективной работы учащихся.*

Интерактивные методы:

- ***Презентации;***
- ***Интерактивные тесты;***
- *«Обучая – учусь» ;*
- *«Мозговой штурм»;*
- *«Микрофон» ;*
- *«Совместный проект» ;*
- *«Синтез идей» и т.д.*

Преимущества использования ИД на уроках информатики и математики:

- *возможность преподнести ученикам информацию, используя широкий диапазон средств визуализации (карты, таблицы, схемы, диаграммы, фотографии и др.) в разном масштабе;*
- *возможность сохранения хода решения;*
- *возможность производить on-line запись процесса решения;*
- *возможность пользоваться таймерами при решении;*
- *возможность ученику осуществлять ход решения с места, пользуясь дистанционной мышью;*
- *возможность предъявления информации с помощью различных мультимедийных ресурсов;*
- *возможность использования различных интерактивных приемов предъявления информации и проверки правильности выполненного решения и т. д.*

«В мире кодов» для 5 классов

	1	2	3	4	5	6	7	8	9	10	11	12
1	К	Л	М	Н	О	Ь	Ъ	Ы	Э	Ю	Я	<про бел>
2	П	Р	С	Т	У	Ф	Х	Ч	Ц	Ш	Щ	,
3	А	Б	В	Г	Д	Е	Ё	Ж	З	И	Й	.

Пользуясь данной таблицей, расшифруйте головоломку:

(3,2); (10,3); (3,2); (4,2); (6,3); (3,1); (1,3); (12,1); (1,1); (5,1); (5,1); (2,2); (5,3); (10,3); (4,1); (1,3); (4,2)

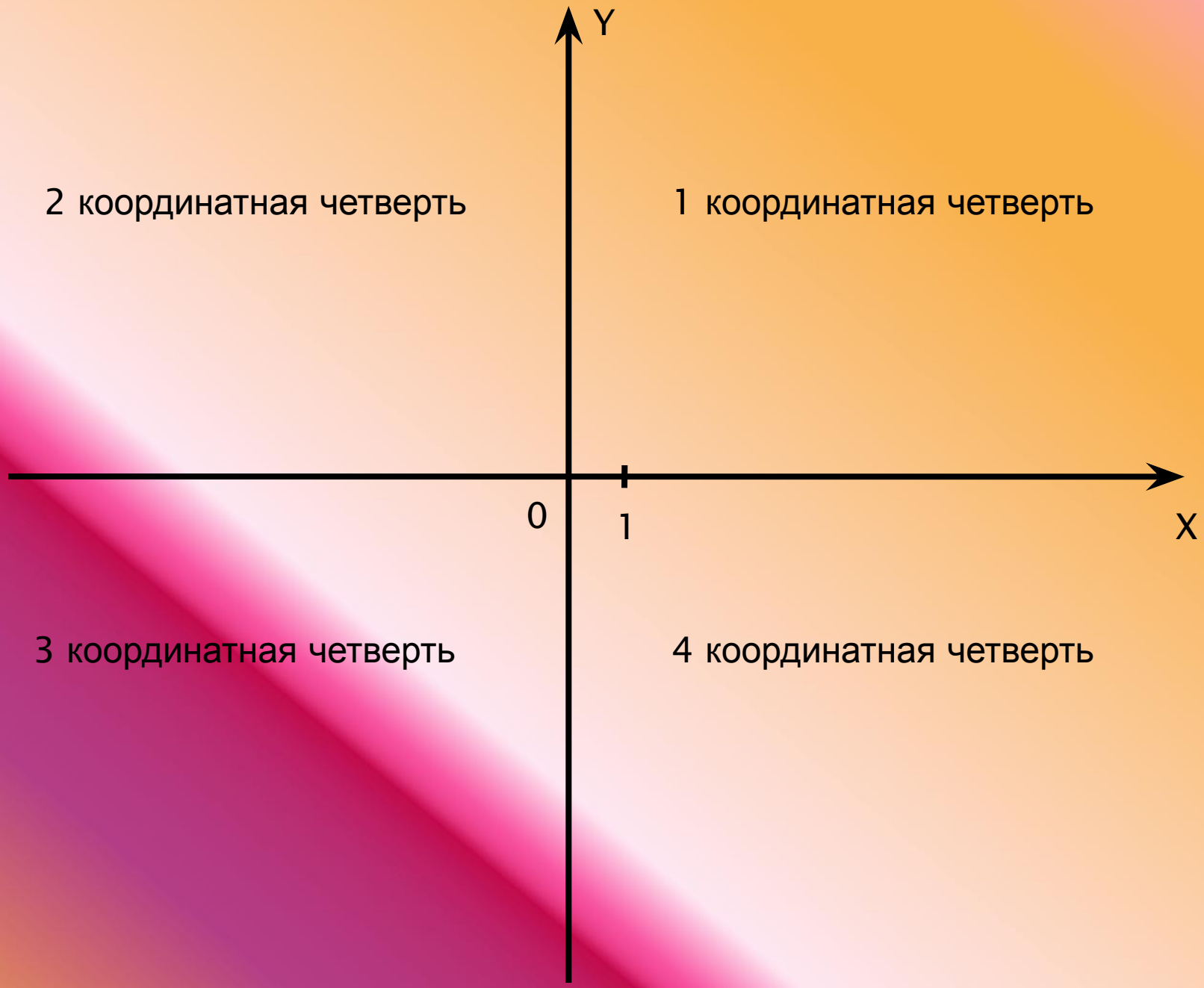

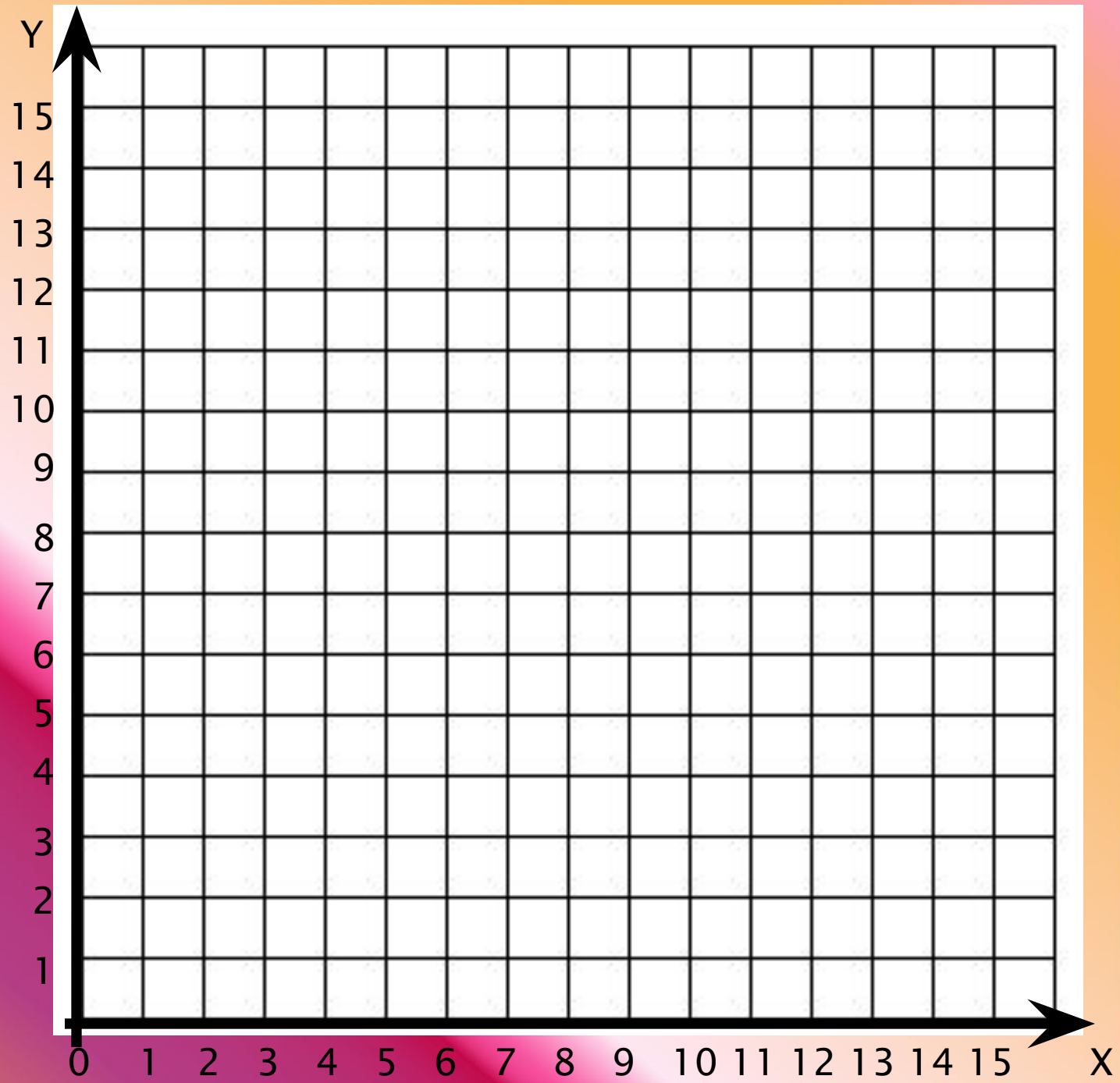

Y
2 координатная четверть
1 координатная четверть
0
1
X
3 координатная четверть
4 координатная четверть

A (2,5)
B (6,5)
C (11,7)
D (11,4)
E (6,2)
F (2,2)
G (4,8)
H (9,9)
I (3,2)
J (3,4)
K (5,4)
L (5,2)

A-B-C-D-E-F-A-
-G-H-C.

G-B-E.

I-J-K-L.

Конструктор ПК

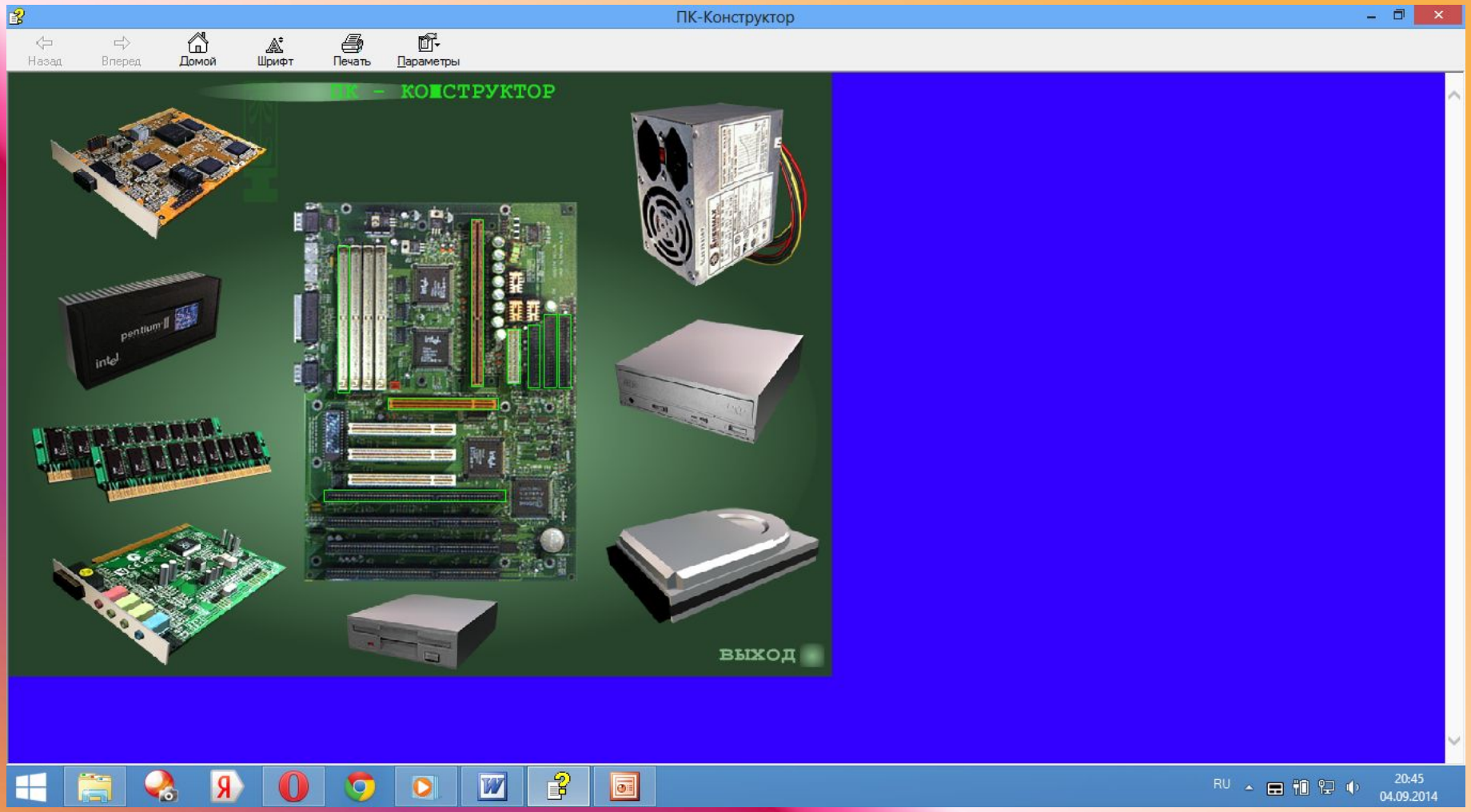

Информация и информационные процессы

ТЕСТ

О созданных тестах в программе Smart netbook.

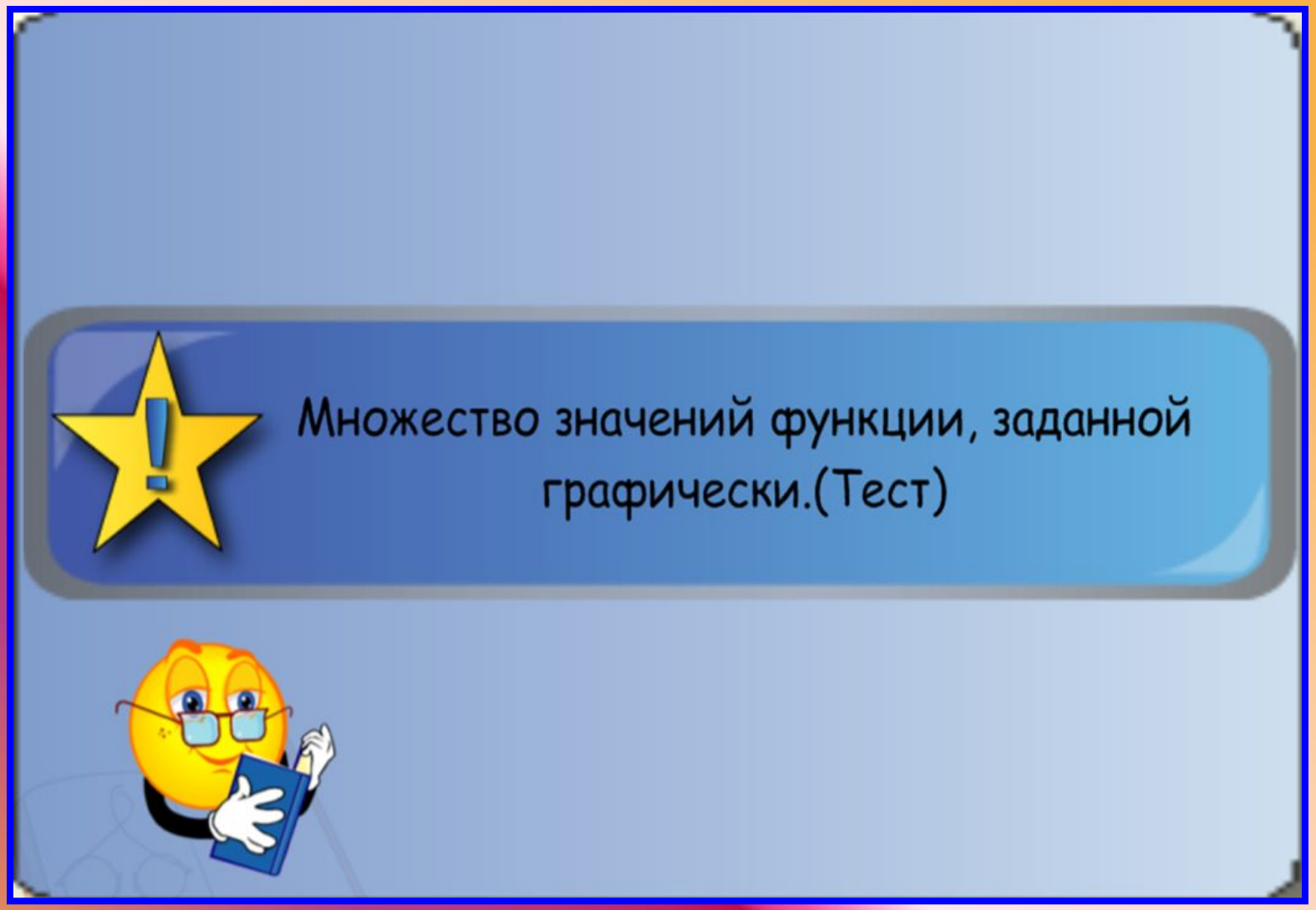

Тест А.

Тест Б.

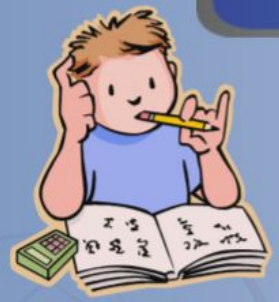

Тест А.

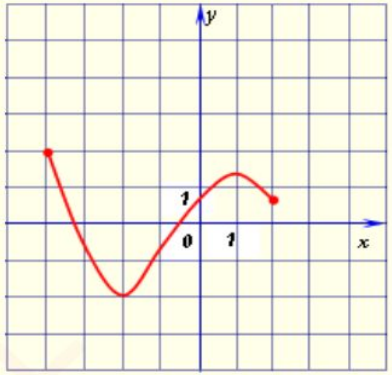

Укажите множество значений функции, график которой изображен на рисунке:

1

1. (-4;2)
2. (-2;2]
3. [-2;2]
4. [-4;2]

2

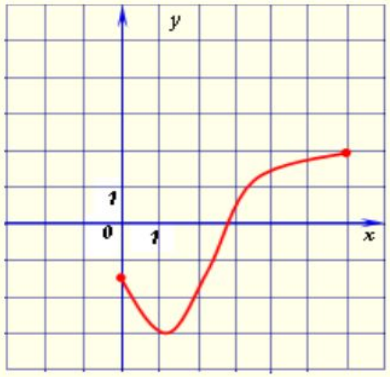

1. [0;6]
2. [-3;2]
3. [-1,5;2]
4. (0;6]

Тест Б.

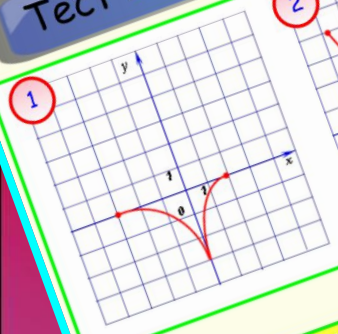

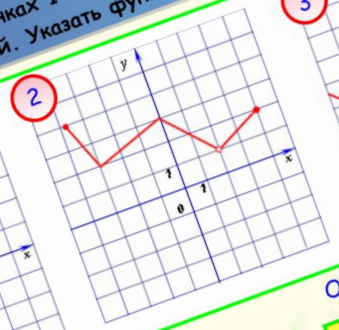

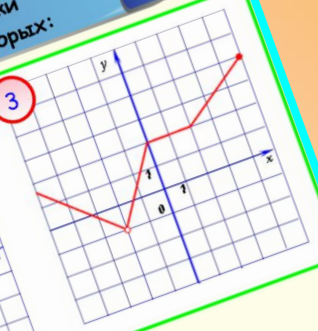

На рисунках 1- 5 изображены графики функций. Указать функции, для которых:

Помощь

Ответ

1	Число 1 не принадлежит множеству значений	1,2	3	2
2	E(y)=[-1;+∞)	2	2,3	3
3	E(y)=(1;4]	2	1,3	2,3

Тест С.

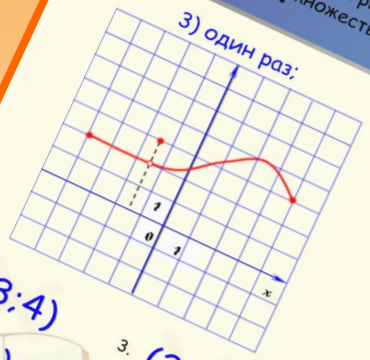

На рисунке изображён график функции y=f(x). Укажите множество тех значений y,принадлежащих области функции y=f(x), которые функция принимает:

3) один раз;

1. (3;4)
2. (2;3)∪{4}
3. (2;4)
4. (2;3)∪(3;4)

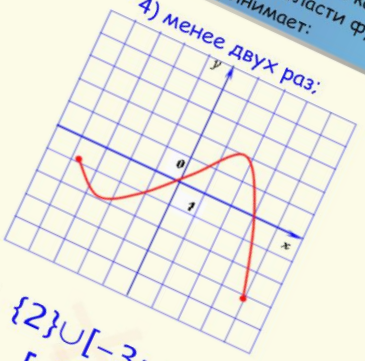

4) менее двух раз;

1. {2}∪[-3;-2]
2. [-3;-2)
3. [-3;-2)∪{2}
4. {2}

Тесты

Область значений функции,заданной графически.

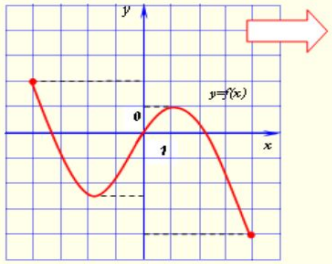

Область значений функции,заданной графически-это множество ординат точек графика.

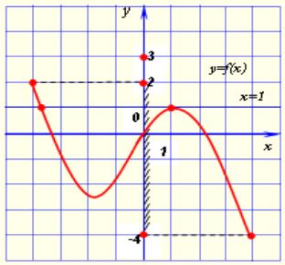

Чтобы найти область значений функции, заданной графически,надо из каждой точки графика опустить перпендикуляр на ось ОУ. E(y)=[-4;2].
Наименьшее натуральное число, не принадлежащее области значений функции равно 3.
Положительное значение функции, которое она принимает ровно два раза равно 1.

Тесты