Домашнее задание

1. Выполнить сложение двоичных чисел:

111000	111111	1100111	100111
+ 1010	+ 1001	+ 1101	+ 111000
1000010	1001000	1110100	1011111

2. Выполнить умножение двоичных чисел:

1101	1011	110	1101101
x 11	x 101	x 10	x 101
100111	110111	1100	1000100001

ПРЕДСТАВЛЕНИЕ ЧИСЕЛ В ПАМЯТИ КОМПЬЮТЕРА

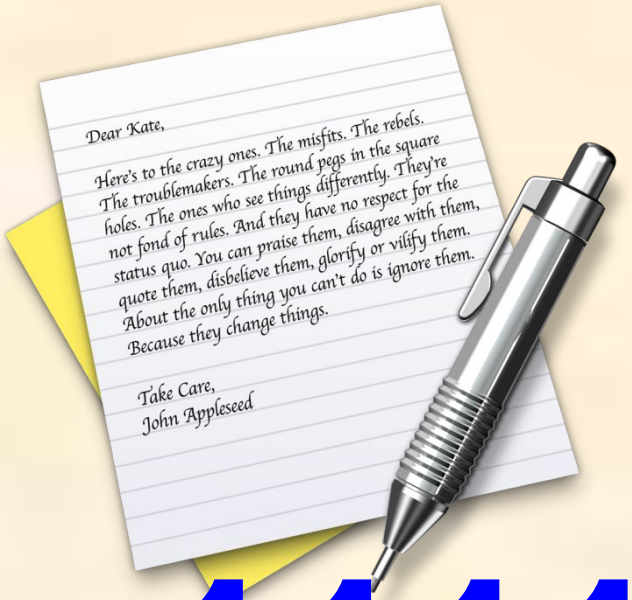

2018

11111100010

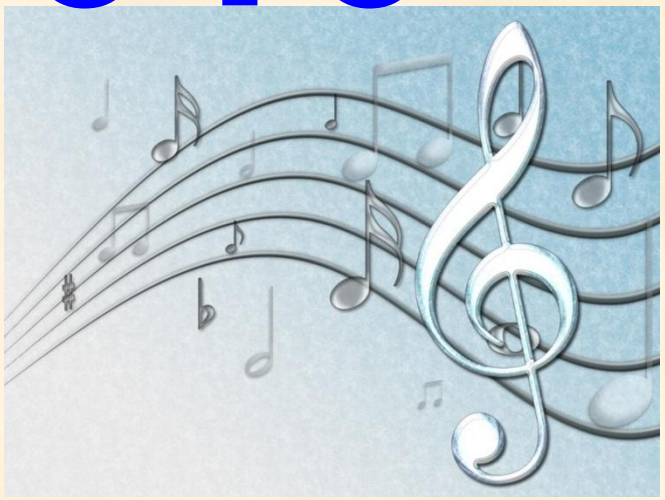

Числа в памяти компьютера

Целые числа

Форма с фиксированной точкой

Вещественные числа

Форма с плавающей точкой

Часть памяти, в которой хранится одно число, называется **ячейка**. Минимальный размер ячейки, в которой может храниться ***целое*** число,

8 битов, или 1 байт.

Представим число 17 в памяти компьютера.

Переведем число в двоичную систему счисления и впишем его в восьмиразрядную ячейку. Число записывается «прижатым» к правому краю ячейки. Оставшиеся слева разряды заполняются нулями.

0	0	0	1	0	0	0	1

Самый старший разряд – первый слева – хранит знак числа. Если число положительное, то в этом разряде ноль, если отрицательное – единица.

Мы получили внутреннее представление числа.

Представление положительных целых чисел

Алгоритм получения прямого кода числа:

1. Перевести десятичное число в двоичную СС;
2. Вписать полученное двоичное число в ячейку памяти, начиная с последней цифры (справа налево) ;
3. Оставшиеся пустые ячейки заполнить нулями.

Целые положительные числа

- **Самому большому положительному целому числу** соответствует следующий код: **01111111**.
- **1111111** = $1*2^6 + 1*2^5 + 1*2^4 + 1*2^3 + 1*2^2 + +1*2^1 + 1*2^0 = 64 + 32 + 16 + 8 + 4 + 2 + 1 =$ 127_{10}

Максимальное целое положительное число, помещающееся в 8-разрядную ячейку, равно 127.

Представление отрицательных целых чисел

Алгоритм получения дополнительного кода отрицательного числа:

1. записать внутреннее представление соответствующего ему положительного числа (**прямой код**);
2. заменить во всех разрядах полученного числа 0 на 1, 1 на 0 (**обратный код**);
3. к полученному числу прибавить 1 (**дополнительный код**).

Определим внутреннее представление числа -17_{10} в восьмиразрядной ячейке.

- Запишем внутреннее представление числа 17_{10} – 00010001
- Запишем обратный код – 11101110
- К полученному числу прибавим 1 – 11101110 + 1 = 11101111

1	**1**	**1**	**0**	**1**	**1**	**1**	**1**

Проверим результаты:

- При сложении чисел +17 и -17 должен получиться ноль.
- Сложим числа 00010001 и 11101111:

$$\begin{array}{r} 00010001 \\ + \quad \underline{11101111} \\ 100000000 \end{array}$$

~~1~~	0	0	0	0	0	0	0	0

Размер ячейки и диапазон значений чисел

Разрядность	8	16	32
Минимум (без знака)	0	0	0
Максимум (без знака)	255	65 535	4 294 967 295
Минимум (со знаком)	- 128	- 32 768	- 2 147 483 648
Максимум (со знаком)	127	32 767	2 147 483 647

- В восьмиразрядной ячейке можно получить числа диапазоном -128<=X<=127.
- В 16-рядной ячейке можно получить числа диапазоном -32768<=X<=32767
- В 32-разрядной ячейке можно получить числа диапазоном -2147483648<=X<=2147483647

В общем виде: $-2^{N-1} <= X <= 2^{N-1} - 1$

При выходе результатов вычислений с целыми числами за допустимый диапазон (переполнение) работа процессора не прерывается. Компьютер продолжает считать, но при этом результаты могут оказаться неверными.

Вещественные числа

- Целые и дробные числа в совокупности называются вещественными числами.
- В математике также используется термин «действительные числа».
- Решение большинства математических задач сводится к вычислениям с вещественными числами.
- Например, число **15,324** - вещественное

Представление вещественных чисел

Всякое вещественное число X записывается в виде произведения мантиссы m и основания системы счисления p в некоторой целой степени n, которую называют порядком.

$$X=m*p^n$$

Пример:

Число 15,324 можно записать как $0{,}15324*10^{2}$ или $153{,}24*10^{-1}$.

В первом случае
мантисса: 0,15324, порядок: 2,

а во втором случае
мантисса: 153,24, порядок: -1.

Порядок указывает, на какое количество позиций и в каком направлении должна сместиться десятичная запятая в мантиссе.

Представление вещественных чисел

- Чаще всего для хранения вещественных чисел в памяти компьютера используется 32-разрядная или 64-разрядная ячейка. В первом случае это будет представлением с обычной точностью, во втором - с удвоенной точностью.
- В ячейке хранятся два числа в двоичной системе счисления: мантисса и порядок.

Особенности работы компьютера с вещественными числами

1. Диапазон вещественных чисел при использовании 32-разрядной ячейки следующий: $-3{,}4 \cdot 10^{38} \leq X \leq 3{,}4 \cdot 10^{38}$.

2. Выход за диапазон (переполнение) - аварийная ситуация для процессора, который прерывает свою работу.

3. Результаты машинных вычислений с вещественными числами содержат погрешность. При использовании удвоенной точности эта погрешность уменьшается.

Закрепление изученного

- Представить число 45_{10} для записи числа в памяти компьютера.
- Представить число -87_{10} для записи числа в памяти компьютера.

Домашнее задание:

1. Запишите внутреннее представление следующих десятичных чисел, используя 8-разрядную ячейку.

а) 32; в) 102; д) 126;

б) -32; г) -102; е) -126.

2. Определите, каким десятичным числам соответствуют следующие двоичные коды 8-разрядного представления целых чисел.

а) 00010101; в) 00111111;

б) 11111110; г) 10101010.