Трехмерное моделирование в компас 3D LT

Кто не идет вперед,
тот отстает.

Построение геометрических тел.

Проверь свое пространственное мышление.

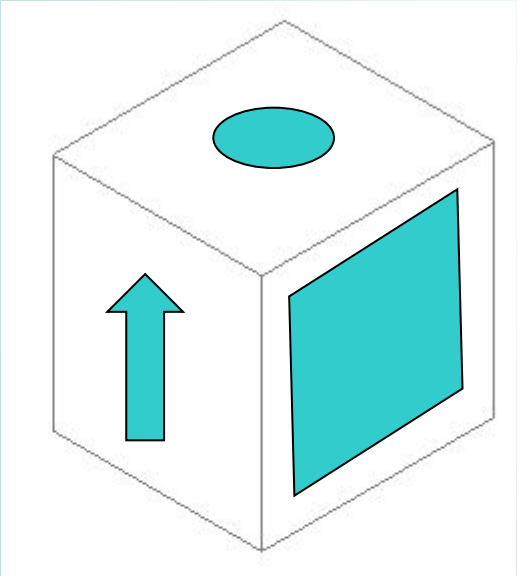

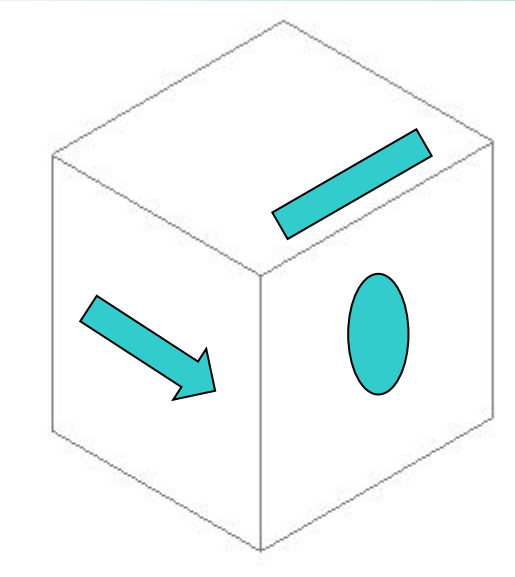

Принадлежит ли пара изображений одному и тому же кубику?

Принадлежит ли пара изображений одному и тому же кубику?

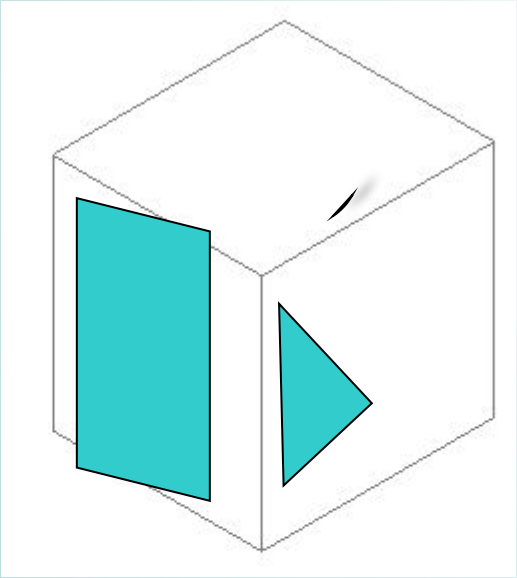

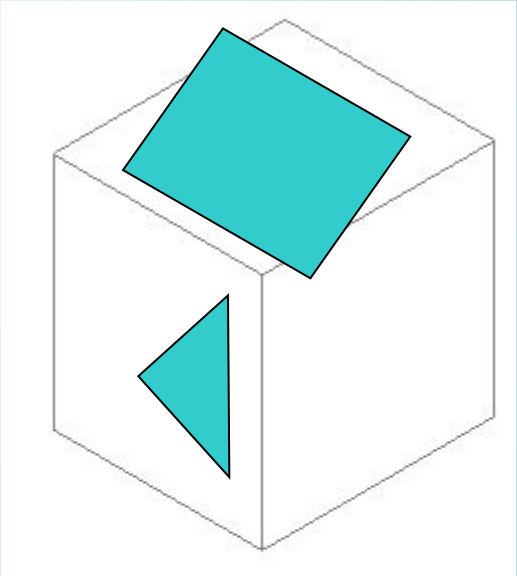

Найди соответствие букв и цифр.

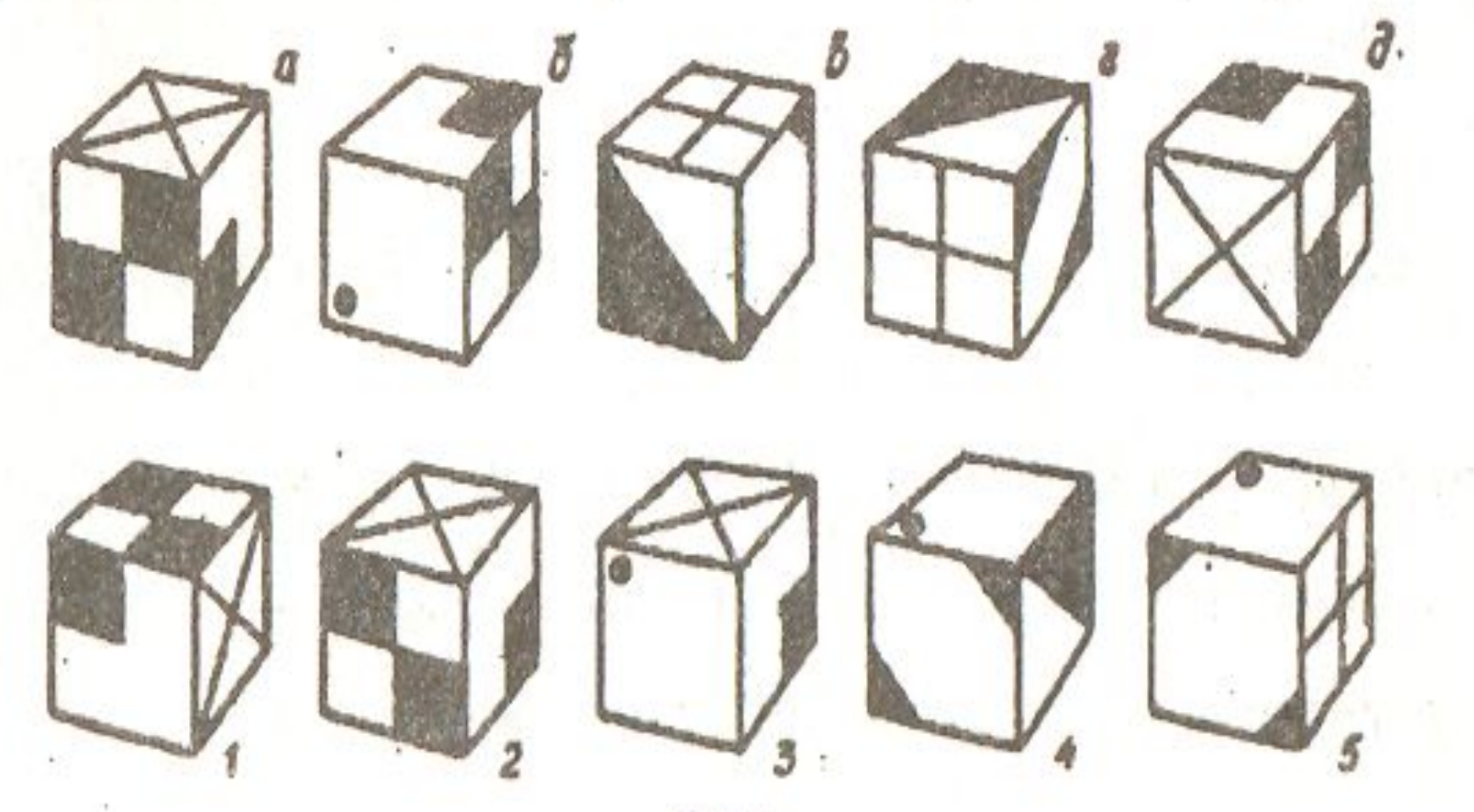

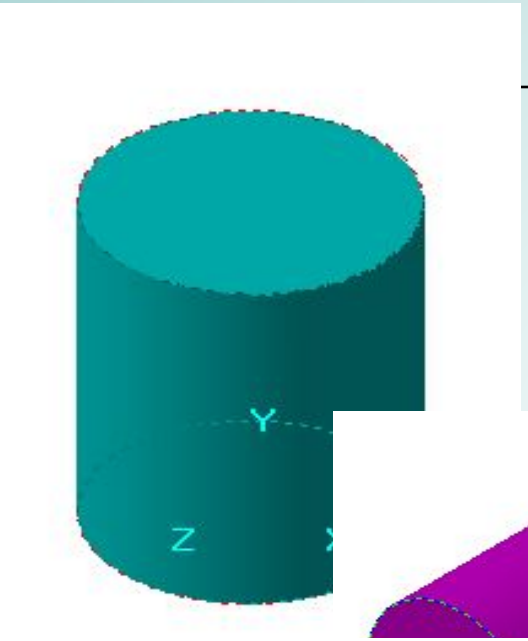
Y
Z

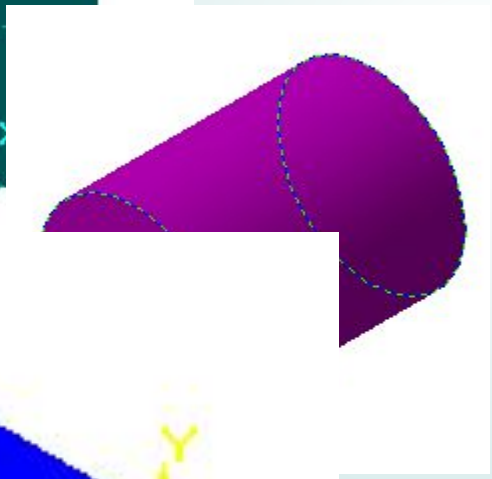

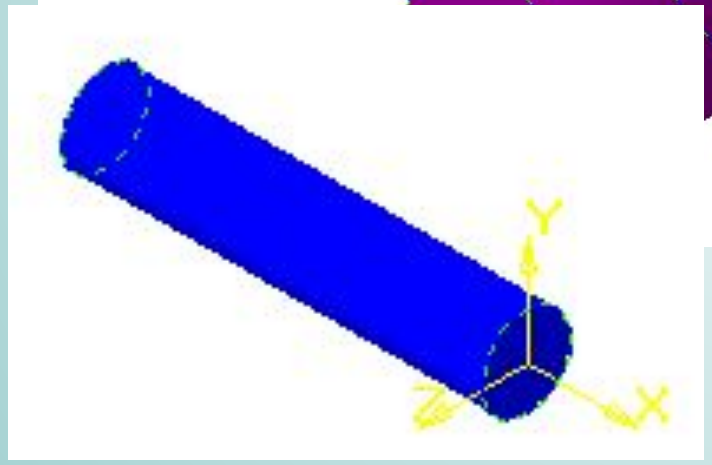
Y
Z
X

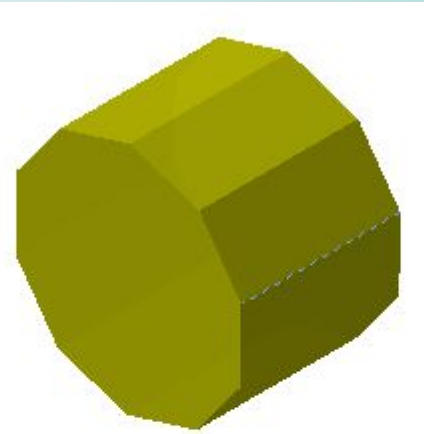

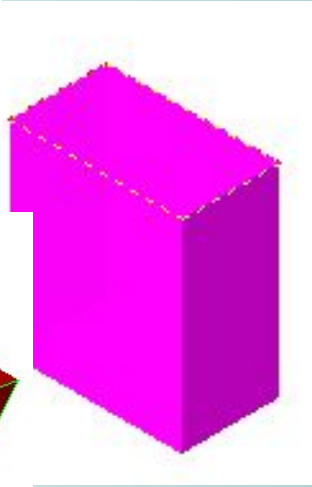

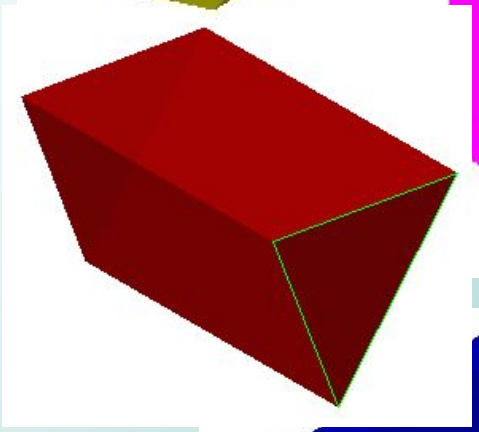

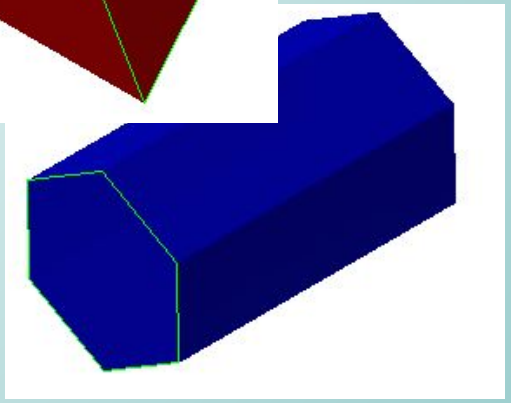

Конусы

Шар

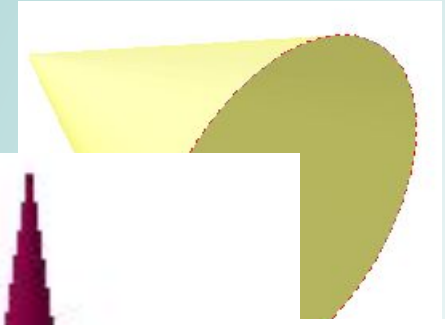

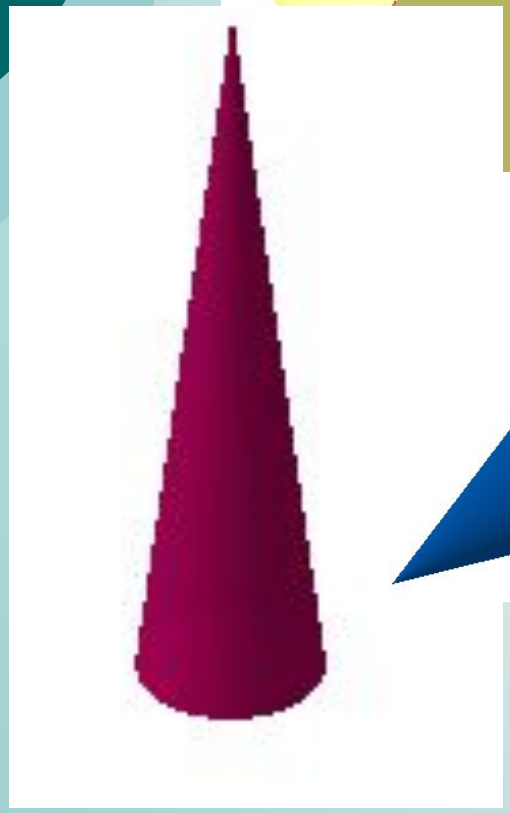

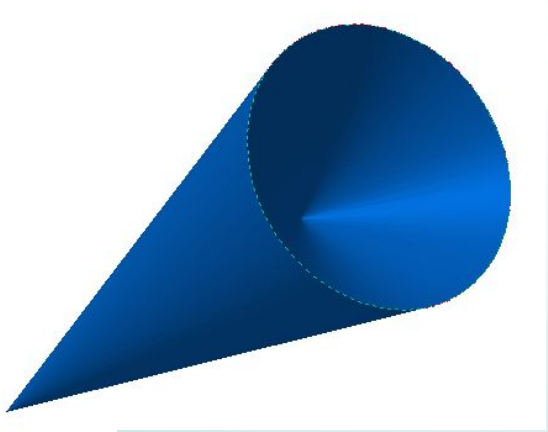

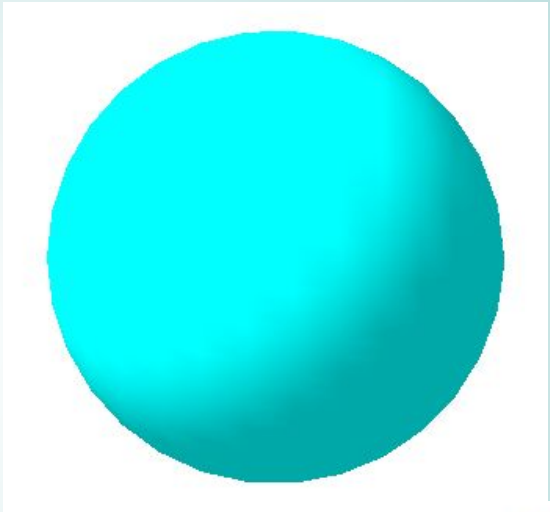

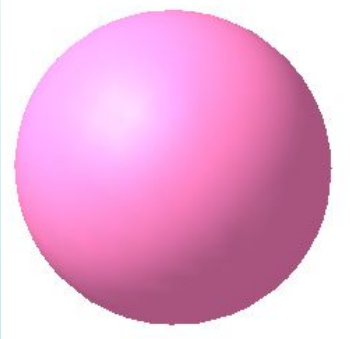

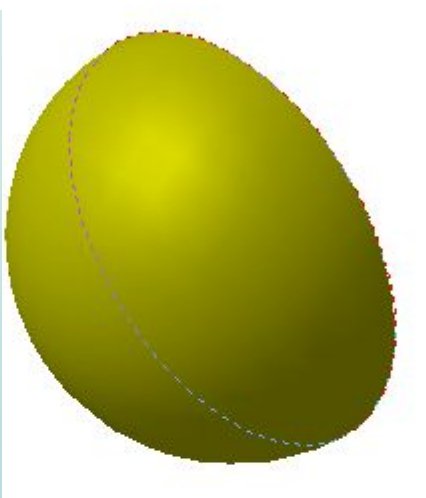

Все детали состоят из геометрических тел.

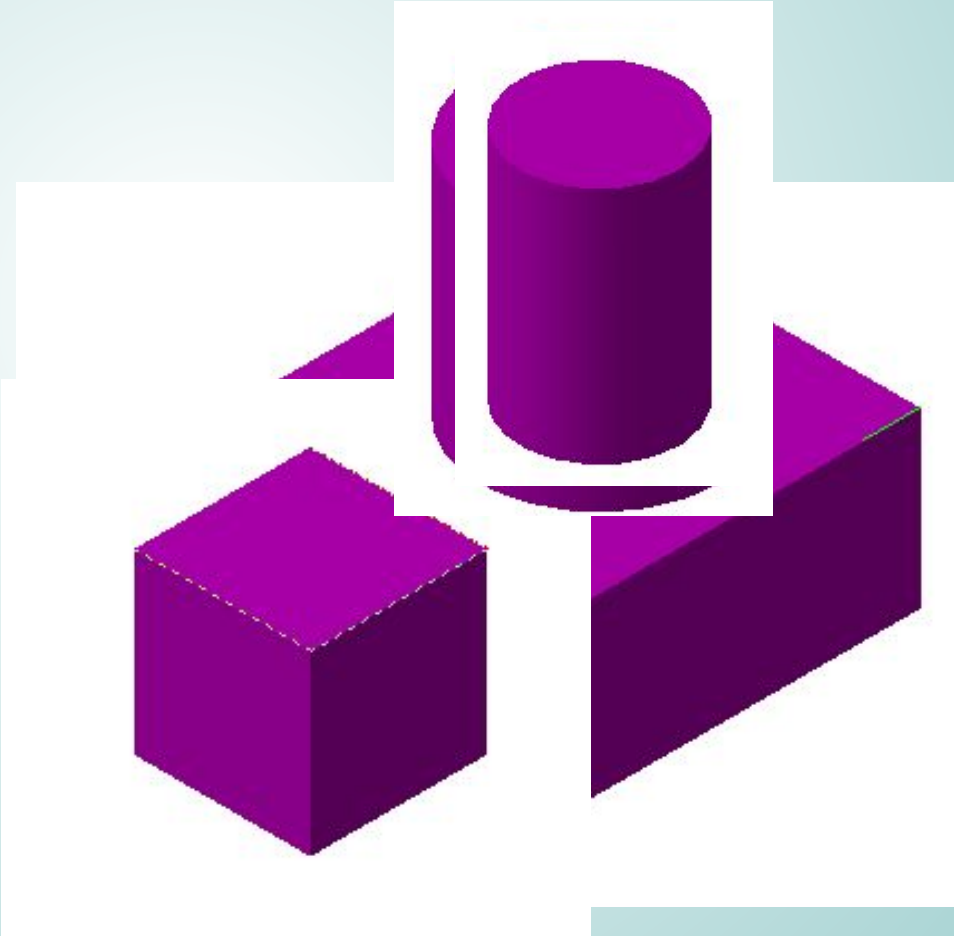

Детали, построенные в компас 3D LT

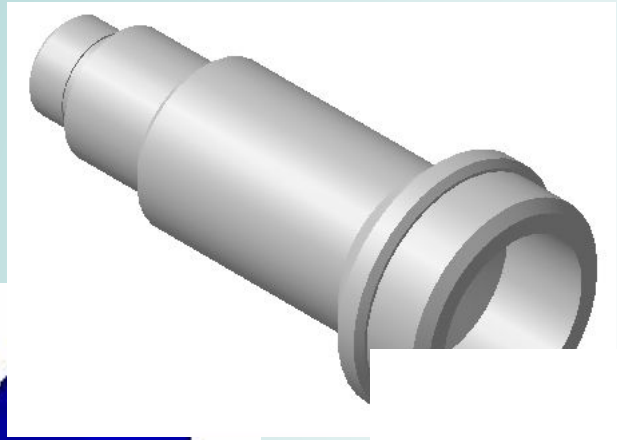

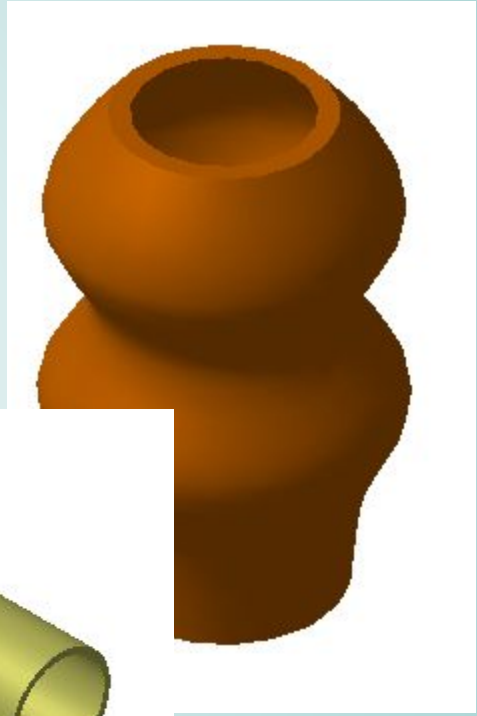

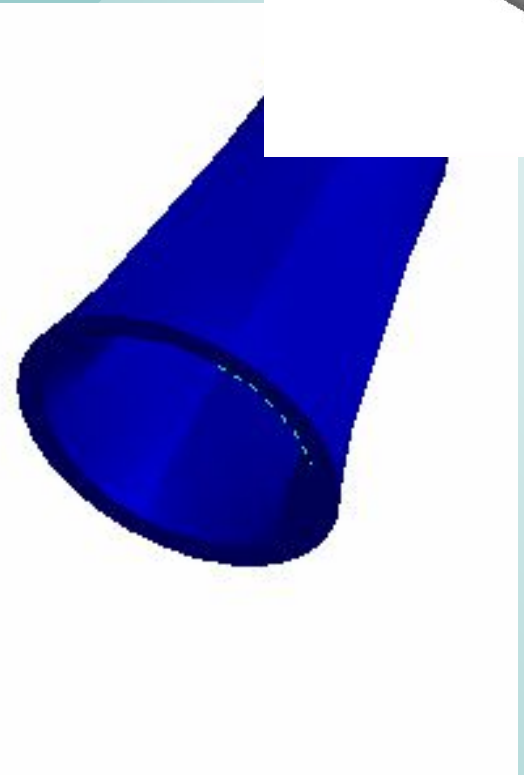

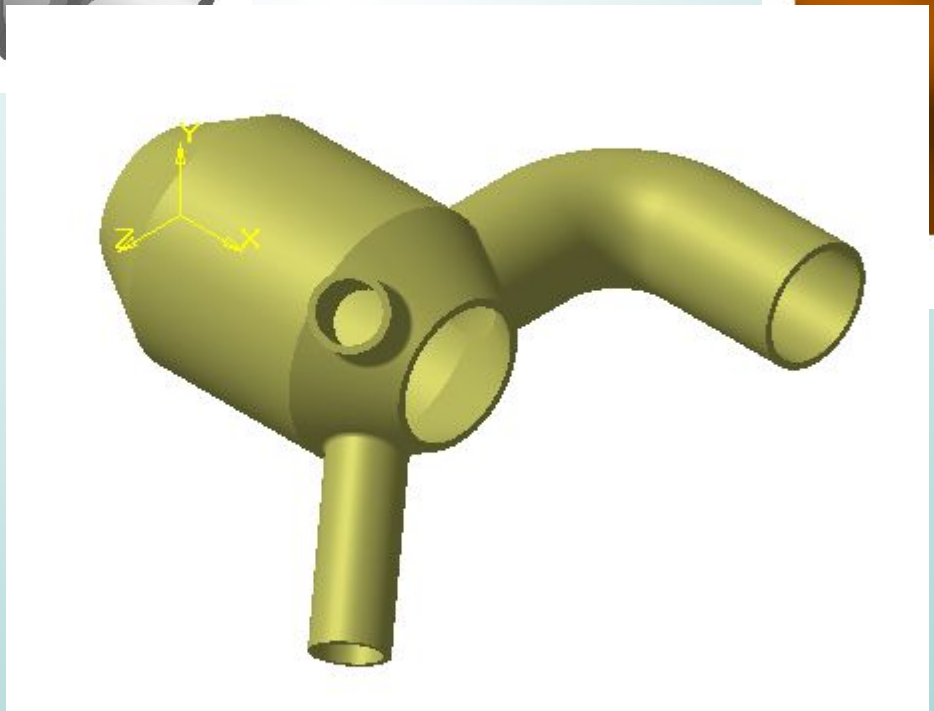

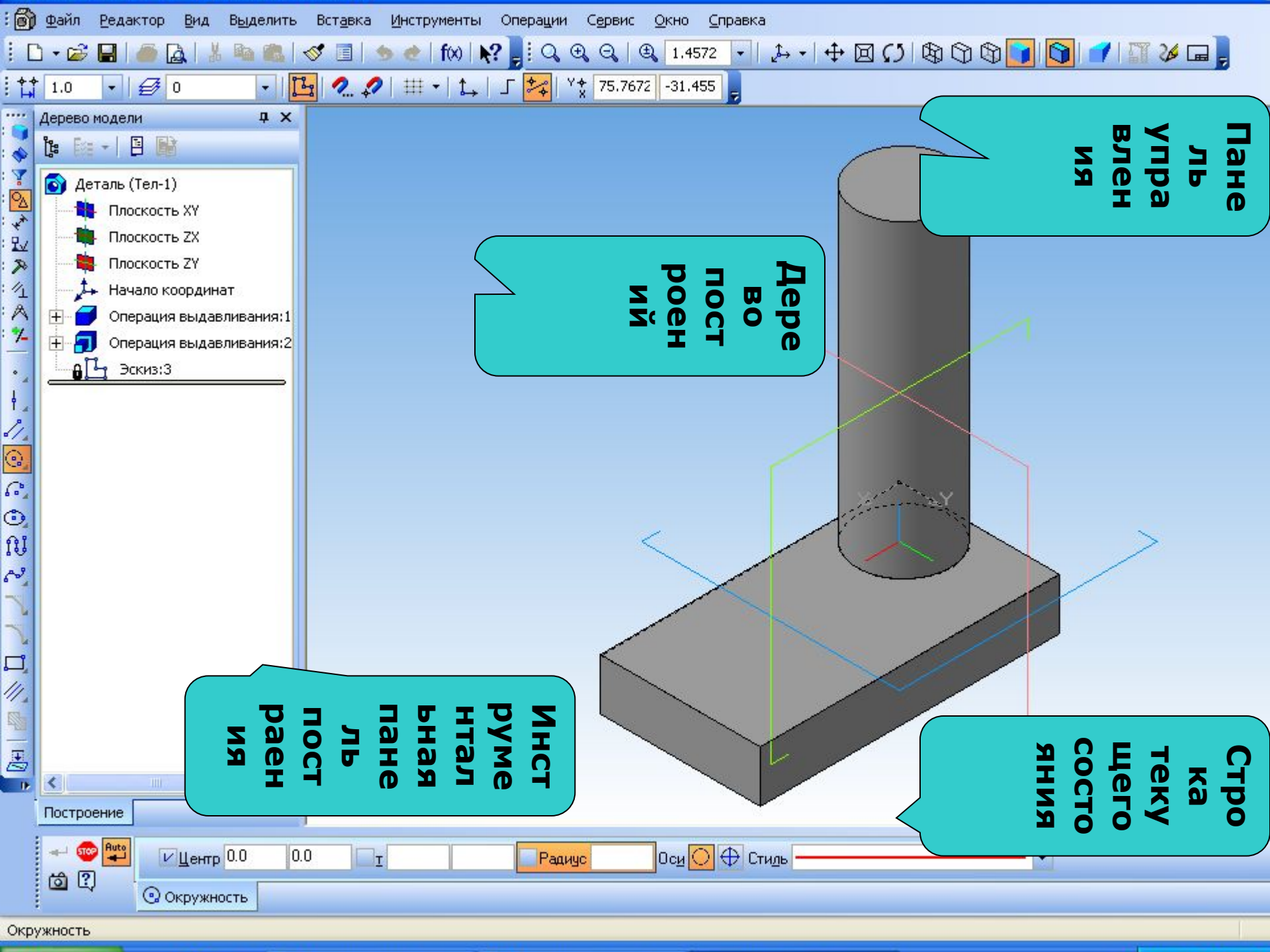
Файл Редактор Вид Выделить Вставка Инструменты Операции Сервис Окно Справка
Дерево модели
Деталь (Тел-1)
Плоскость XY
Плоскость ZX
Плоскость ZY
Начало координат
Операция выдавливания:1
Операция выдавливания:2
Эскиз:3
Построение
Центр
Радиус
Оси
Стиль
Окружность
Панель управления
Дерево построений
Инструментальная панель построения
Строка текущего состояния

Схема построения цилиндра.

- Нажать кнопку « деталь»
- Выбрать изометрию YZX в строке панели управления
- Выбрать плоскость в окне дерева построения.
- Операция → эскиз.
- На панели геометрического построения выберем построение окружности.
- Операции - эскиз
- Операция выдавливания на инструментальной панели. Создать.

Постойте цилиндр с центром в точке (0;0) и радиусом 30 мм.
Высота цилиндра 60 мм.

Построение призмы.

- Выбрать изометрию YZX в строке текущего состояния
- Выбрать плоскость в окне дерева построения.
- Операция → Эскиз.
- На панели геометрического построения выберем построение четырехугольника.
- Операция → Эскиз.
- Операция выдавливания на инструментальной панели. Создать.

Постройте шестиугольную призму с центром в точке (20;20) и радиусом описанной окружности 30 мм. Высота призмы 50 мм.

Схема построения.

1.

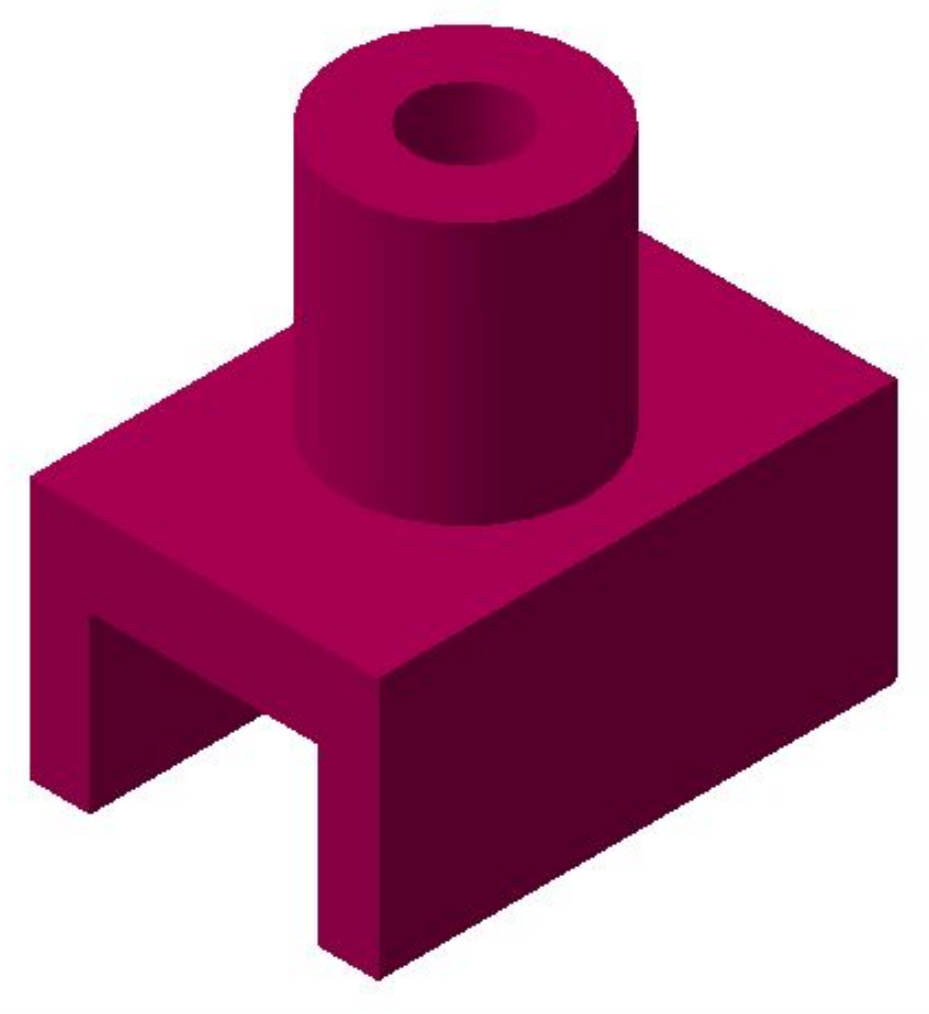

Построить призму. Прямоугольник с вершиной в начале координат, высотой 60 мм и шириной 40мм.

2. Выделить верхнюю грань призмы. Построить цилиндр. Окружность с центром в точке (20,-30) Операция приклеить выдавливанием.

3.Построить паз. Выделить боковую Грань. Построит эскиз прямоугольника с вершиной в точке (7; -30), высотой 20мм и шириной 26 мм. Операция вырезать выдавливанием. Выдавливание на 55 мм.

4. Выделить верхнее основание цилиндра. Привязка – центр. Построить эскиз окружности радиусом 6 мм. Операция вырезать Выдавливанием через все.