Васильева Н.И.
Учитель информатики и ИКТ МОУ СОШ №35 г.Белгорода

ПОСТРОЕНИЕ ЦИРКУЛЕМ И ЛИНЕЙКОЙ. РЕШЕНИЕ ЗАДАЧ НА ПОСТРОЕНИЕ

Практическая работа. Геометрические построения с использованием **САПР**.

(Информатика, геометрия, 7 класс)

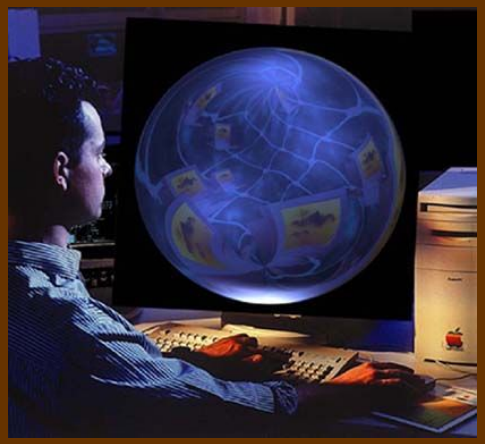

Презентационное сопровождение урока

5klass.net

Задачи на построение

Окружность

Предложение, в котором разъясняется смысл того или иного выражения или названия, называется **определением.** Мы уже встречались с определениями, например с определением угла, смежных углов, равнобедренного треугольника и т. д. Дадим определение еще одной геометрической фигуры — окружности.

Определение

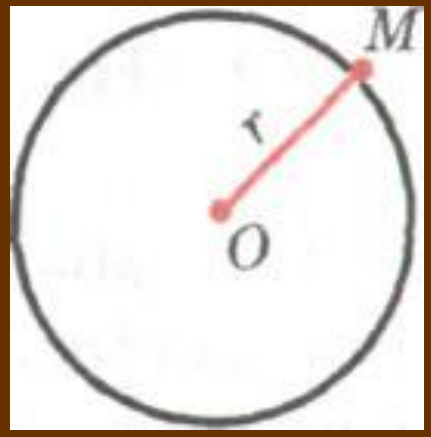

Окружностью называется геометрическая фигура, состоящая из всех точек, расположенных на заданном расстоянии от данной точки.

Данная точка называется **центром** окружности, а отрезок, соединяющий центр с какой-либо точкой окружности, — радиусом окружности. Из определения окружности следует, что все радиусы имеют одну и ту же длину.

Отрезок, соединяющий две точки окружности, называется ее **хордой.** Хорда, проходящая через центр окружности, называется **диаметром.**

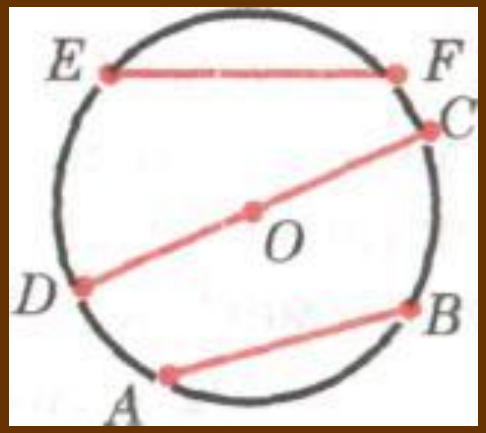

На рисунке отрезки *AB* и *EF* — хорды окружности, отрезок *CB* — диаметр окружности. Очевидно, диаметр окружности в два раза больше ее радиуса.

Центр окружности является серединой любого диаметра.

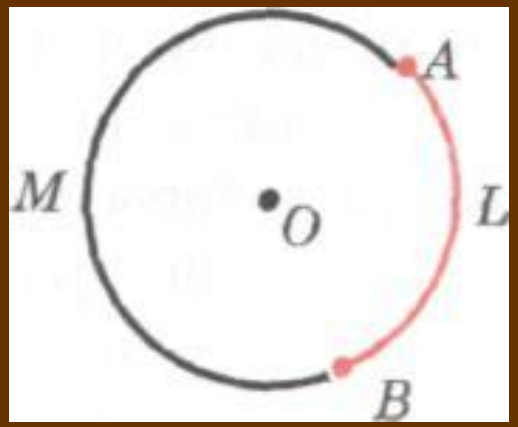

Любые две точки окружности делят ее на две части. Каждая из этих частей называется дугой окружности. На рисунке *ALB* и *AMB* — дуги, ограниченные точками *A и B*.

Построения циркулем и линейкой

Оказывается, что многие построения можно выполнить с помощью только циркуля и линейки без масштабных делений. Поэтому в геометрии специально выделяют те задачи на построение, которые решаются с помощью только этих двух инструментов.

Что можно делать с их помощью? Ясно, что **линейка позволяет провести произвольную прямую, а также построить прямую, проходящую через две данные точки. С помощью циркуля можно провести окружность произвольного радиуса, а также окружность с центром в данной точке и радиусом, равным данному отрезку.** Выполняя эти несложные операции, мы сможем решить много интересных задач на построение:

- построить угол, равный данному;
- через данную точку провести перпендикулярную к данной прямую прямой;
- разделить данный отрезок пополам и другие задачи.

Задача. На данном луче от его начала отложить отрезок, равный данному.

Решение

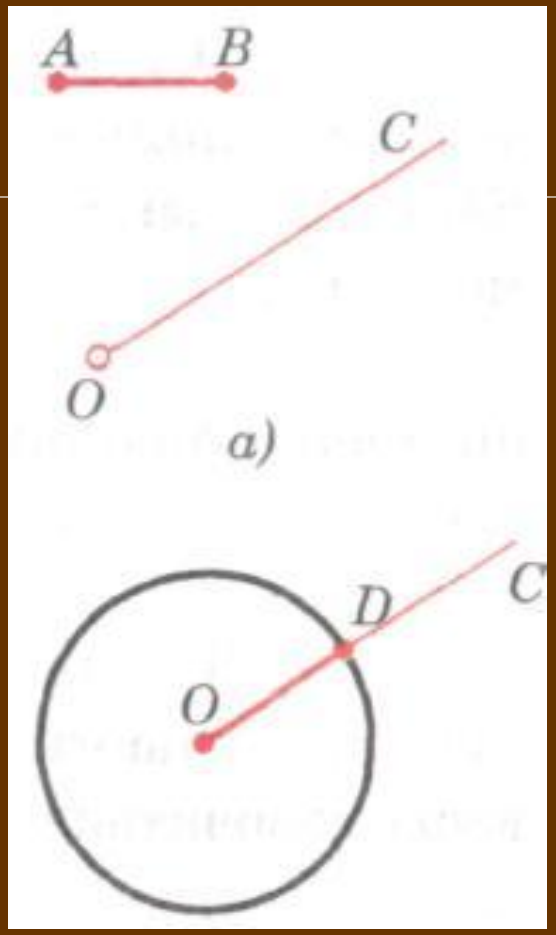

Изобразим фигуры, данные в условии задачи: луч *OC* и отрезок *AB*. Затем циркулем построим окружность радиуса *AB* с центром *O*. Эта окружность пересечет луч *OC* в некоторой точке *B*. Отрезок *OB* — искомый.

Задача

Отложить от данного луча угол, равный данному.

Решение

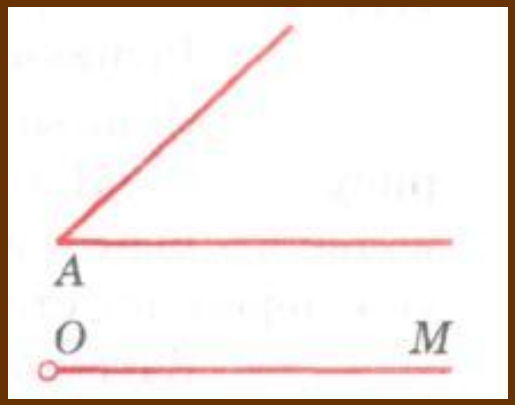

Данный угол с вершиной *A* и луч *OM* изображены на рисунке. Требуется построить угол, равный углу А, так, чтобы одна из его сторон совпала с лучом *OM*.

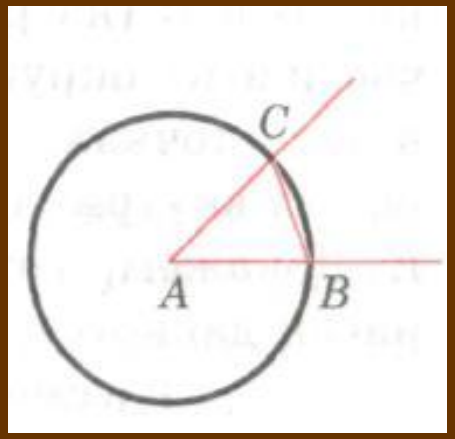

Проведем окружность произвольного радиуса с центром в вершине *A* данного угла. Эта окружность пересекает стороны угла в точках *B и C*.

Затем проведем окружность того же радиуса с центром в начале данного луча *OM*. Она пересекает луч в точке D.

После этого построим окружность с центром D, радиус которой равен *BC*. Окружности с центрами O и *D* пересекаются в двух точках. Одну из этих точек обозначим буквой *E*. Докажем, что угол *MOE* — искомый.

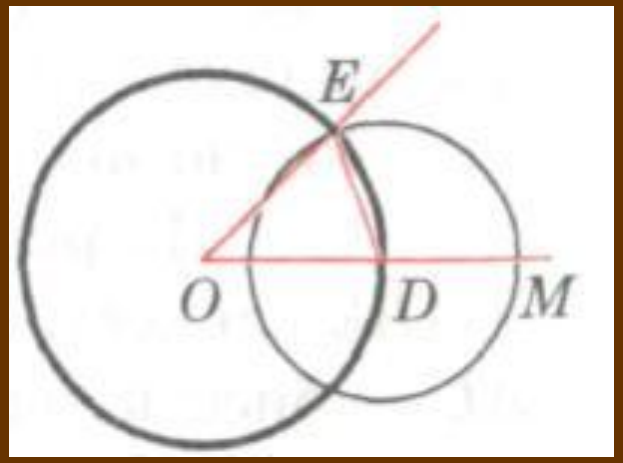

Рассмотрим треугольники *ABC* и *ODE*. Отрезки *AB* и *AC* являются радиусами окружности с центром А, а отрезки *OD* и *OE* — радиусами окружности с центром *O*.

Так как по построению эти окружности имеют равные радиусы, то *AB* = *OD*, *AC* = *OE*. Также по построению *BC* = *DE*.

Следовательно, Δ*ABC* = Δ *ODE* по трем сторонам. Поэтому ∟*DOE* = ∟ *BAC*, т. е. построенный угол *MOE* равен данному углу *A*.

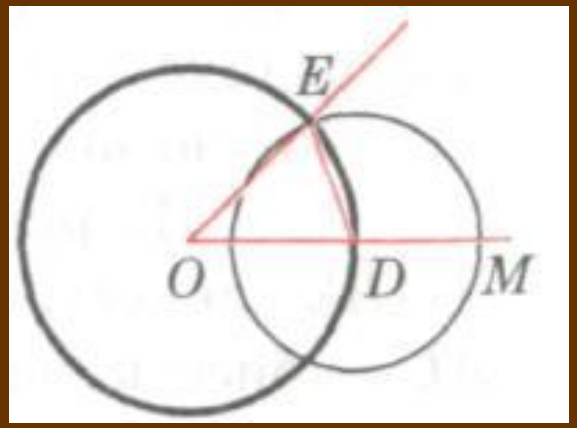

Задача. Построить биссектрису данного угла.

Решение

Данный угол *BAC* изображен на рисунке. Проведем окружность произвольного радиуса с центром в вершине *A*. Она пересечет стороны угла в точках *B и C*.

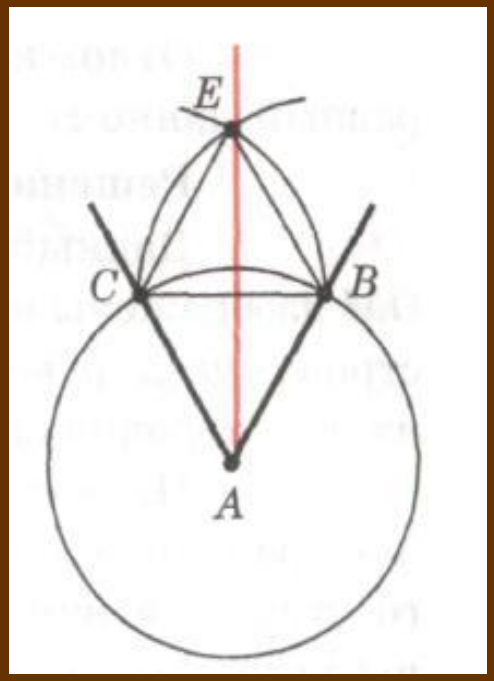

Затем проведем две окружности одинакового радиуса *BC* с центрами в точках B и C. Они пересекутся в двух точках. Ту из этих точек, которая лежит внутри угла *BAC,* обозначим буквой *E*. Докажем, что луч *AE* является биссектрисой данного угла *BAC*.

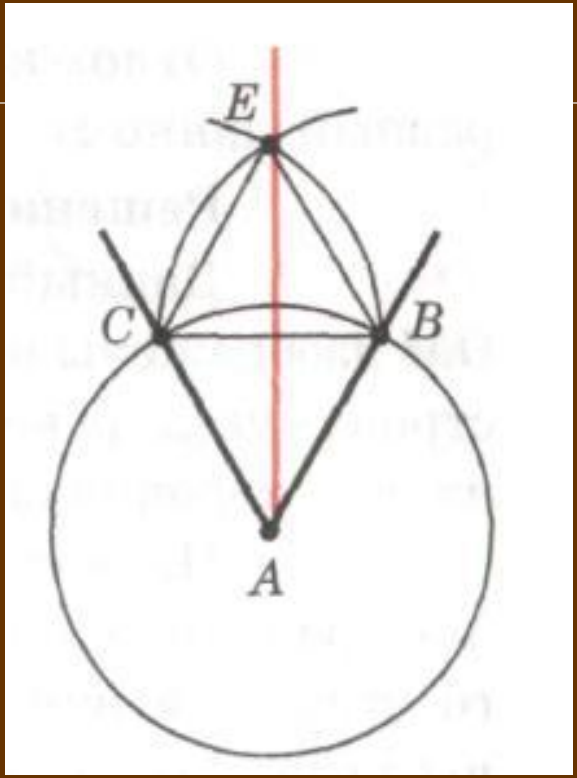

Рассмотрим треугольники *ACE* и *ABE*. Они равны по трем сторонам. В самом деле, *AE* — общая сторона; *AC* и *AB* равны как радиусы одной и той же окружности; *CE* = *BE* по построению.

Из равенства треугольников *ACE* и *ABE* следует, что *ACAE* = *ABAE*, т. е. луч *AE* — биссектриса данного угла *BAC*.

Построение перпендикулярных прямых.

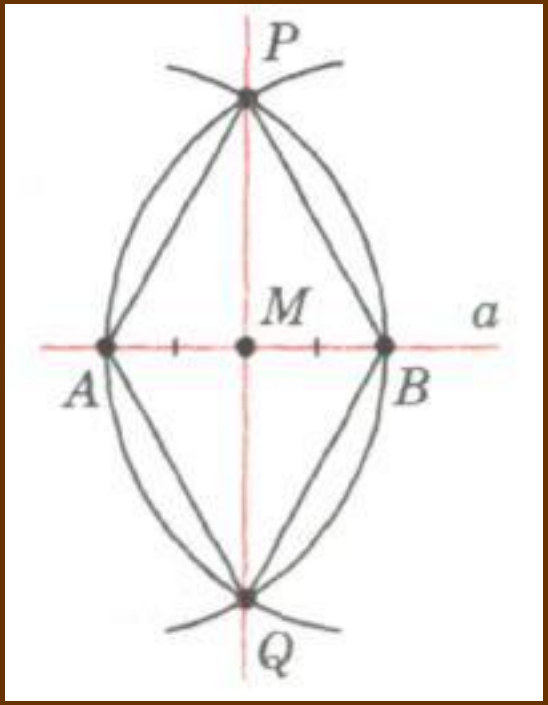

Задача

Даны прямая и точка на ней. Построить прямую, проходящую через данную точку и перпендикулярную к данной прямой.

Решение

Данная прямая *a* и данная точка *M*, принадлежащая этой прямой, изображены на рисунке .

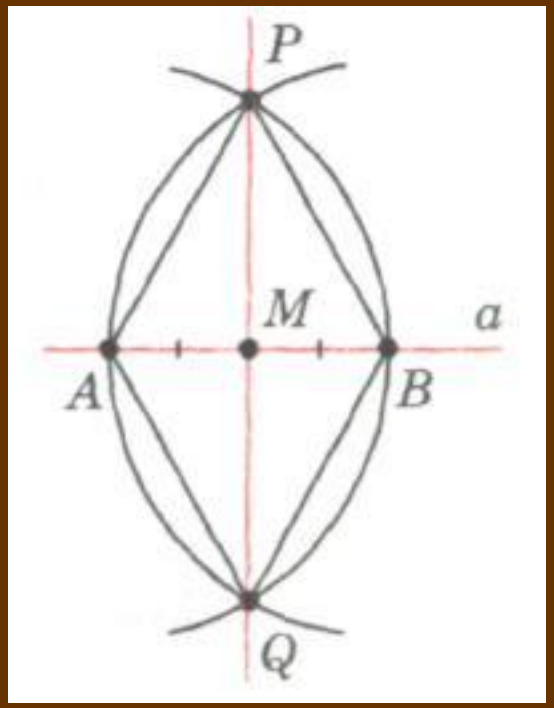

На лучах прямой а, исходящих из точки *M*, отложим равные отрезки *MA* **и** *MB*. Затем построим две окружности с центрами *A* и *B* радиуса *AB*. Они пересекаются в двух точках: *P* и *Q*.

Проведем прямую через точку *M* и одну из этих точек, например прямую *MP*, и докажем, что эта прямая — искомая, т. е. что она перпендикулярна к данной прямой *a*.

В самом деле, так как медиана *PM* равнобедренного треугольника *PAB* является также высотой, то $PM \perp a$.

Система автоматизированного проектирования КОМПАС-ГРАФИК

- Системы автоматизированного проектирования (САПР) являются векторными графическими редакторами, предназначенными для создания чертежей.
- При классическом черчении с помощью карандаша, линейки и циркуля производится построение элементов чертежа (отрезков, окружностей, прямоугольников и т.д.) с точностью, которую предоставляют чертежные инструменты. Использование САПР позволяет создавать чертежи с абсолютной точностью и обеспечивает возможность реализации сквозной технологии проектирования и изготовления деталей. На основе компьютерных чертежей генерируются управляющие программы для станков с числовым программным управлением (ЧПУ), в результате по компьютерным чертежам изготавливаются высокоточные детали из метал ла, дерева и т.д.

- В центре рабочего окна КОМПАС-ГРАФИК размещается система координат. Положение курсора отсчитывается от начала системы координат, а текущие значения его координат X и Y отображаются в правой часты *Строки текущего состояния,* расположенной в нижней части окна приложения.
- Создание и редактирование чертежа реализуется с помощью *Инструментальной панели,* которая по умолчанию размещается в левом верхнем углу окна приложения. *Инструментальная панель* включает в себя пять различных рабочих панелей, каждая из которых содержит набор кнопок определенного функционального назначения и *Панель переключения,* которая обеспечивает переход от одной рабочей панели к другой.

Окно системы автоматизированного проектирования КОМПАС-3D

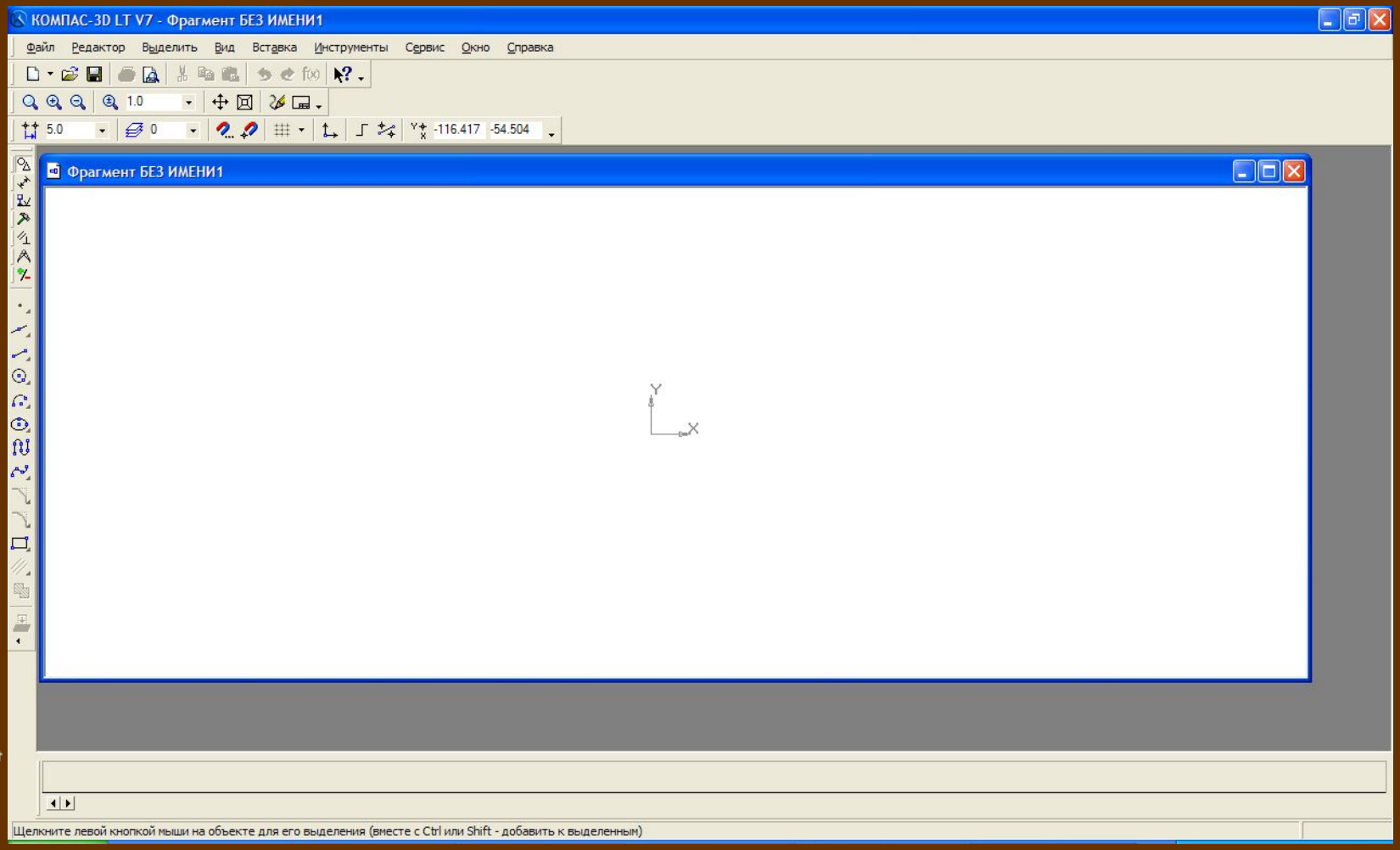

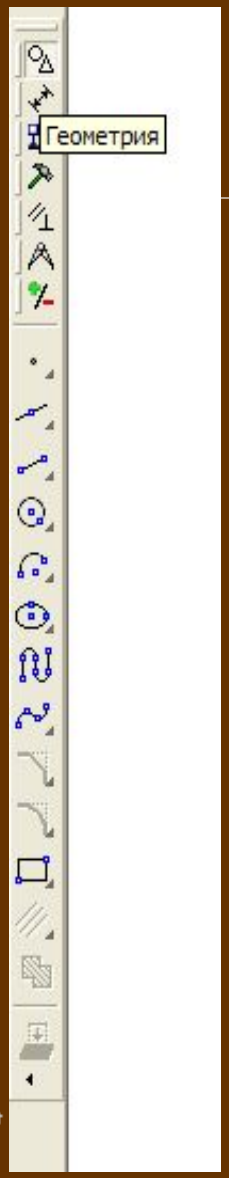

Инструментальная панель

Рабочая панель *Геометрические построения* содержит кнопки, позволяющие рисовать на чертеже определенные объекты: точка, отрезок, окружность, прямоугольник и др.

Панель *Редактирование* содержит кнопки, которые позволяют вносить изменения в чертеж, производя над объектами различные операции: перемещение, копирование, масштабирование и т.д.

Панель *Выделение* позволяет осуществить различные ва рианты выделения объектов: отдельные объекты, группы объектов и т.д.

Панель *Измерения* позволяет измерять расстояния (вычисляются и отображаются в миллиметрах), углы (в градусах), периметры и площади различных объектов.

Панель *Размеры и технологические обозначения* позволяет грамотно оформить чертеж: обозначить на чертеже размеры деталей, сделать надписи и т.д.

Размеры

Обозначения

Редактирование

Параметризация

Измерения (2D)

Выделение

Построение основных чертежных объектов

- Выбор создаваемого чертежного объекта (точка, отрезок, окружность, прямоугольник и т.д.) осуществляется с помощью панели *Геометрические построения.* После выбора объекта щелчком мыши по соответствующей кнопке появляется *Строка параметров объекта.* Каждый объект обладает определенным набором параметров, которые характеризуют его размеры и положение на чертеже.
- Например, после выбора на панели *Геометрические построения* кнопки *Ввод отрезка* появится строка с параметрами отрезка: координатами его начальной и конечной точек, длиной , углом наклона и стилем линии.

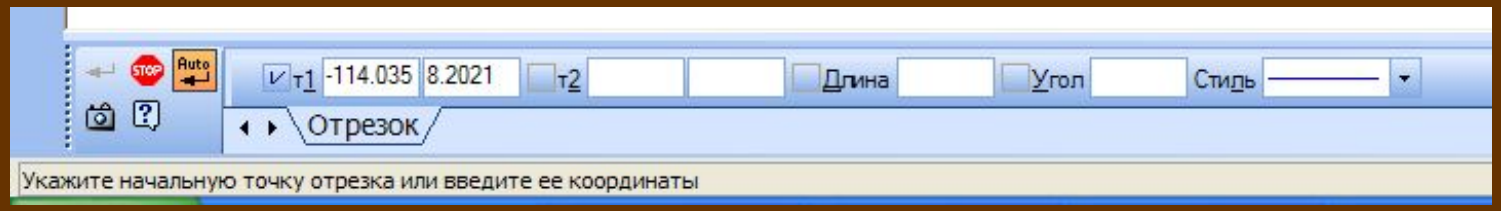

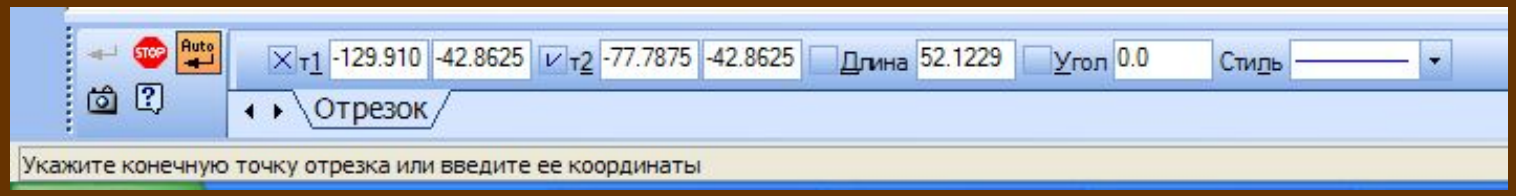

- *Строка параметров* включает в себя *кнопки состояния полей* и сами *поля*. По внешнему виду кнопки можно судить о состоянии поля, которое может находиться в одном из трех состояний: *фиксированном* (обозначается «крестиком»), *в режиме ожидания ввода* (обозначается «галочкой») и просто *доступном для ввода*.

- При создании и редактировании объектов работа со *Строкой параметров* сводится к активизации нужных полей и вводу в них заданных параметров. После ввода минимального набора параметров, достаточных для построения объекта (для отрезка координат начальной и конечной точек), система автоматически создает объект.

Можно осуществлять *Автоматический ввод параметров, Ручной ввод параметров* и *Ввод параметров с использованием Геометрического калькулятора*.

Построение отрезка в автоматическом режиме

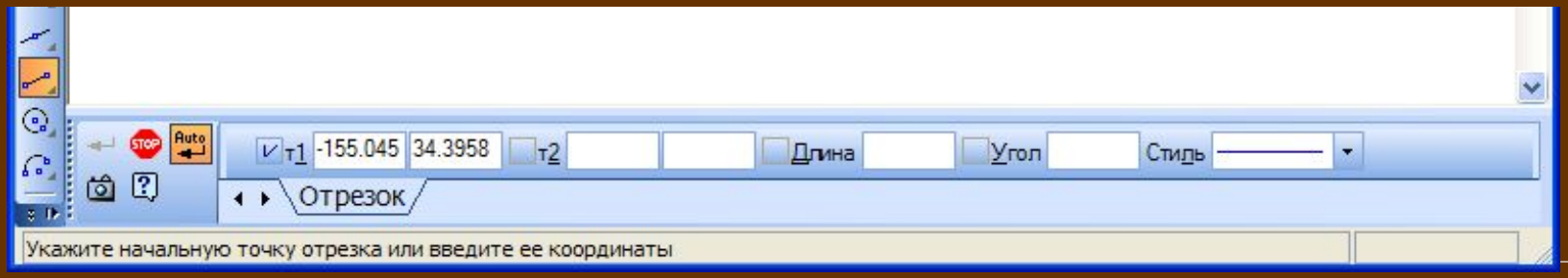

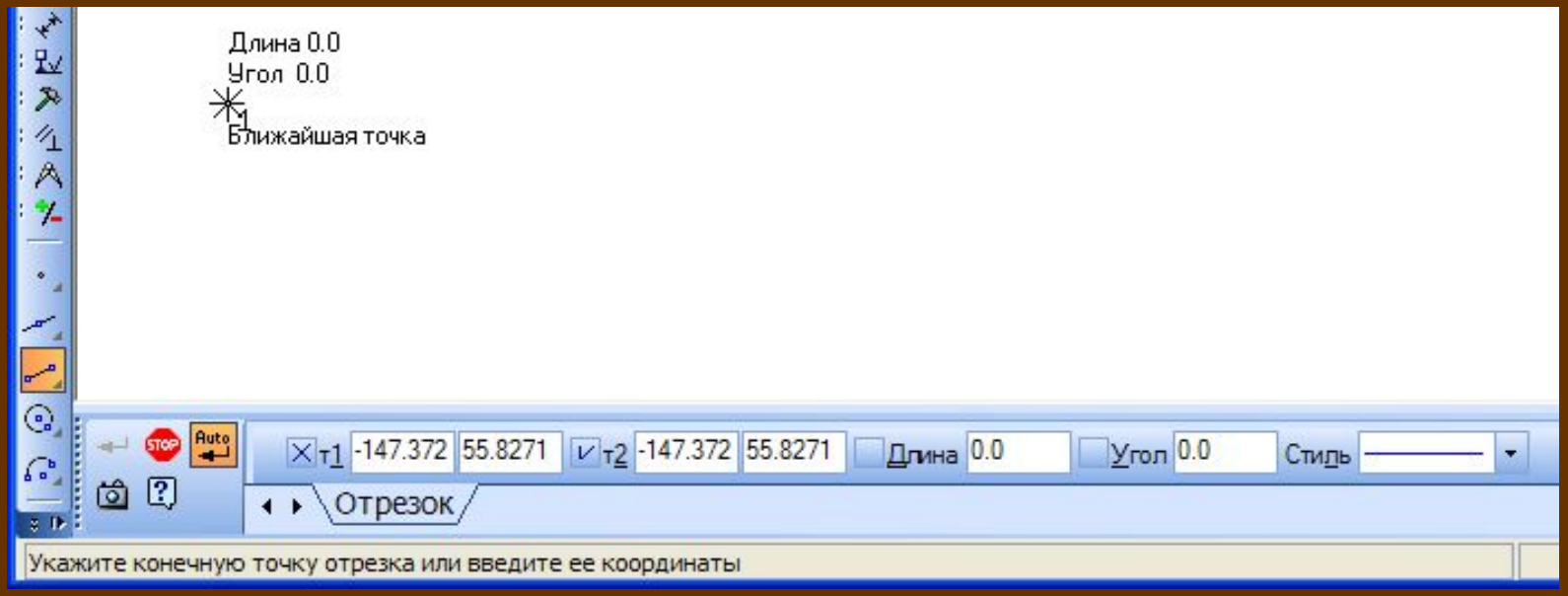

На панели *Геометрические построения* щелкнуть по кнопке *Ввод отрезка.* Появится *Строка параметров* отрезка, а в Строке сообщений появится запрос *Укажите начальную точку отрезка или введите ее координаты.*

Установить курсор в поле чертежа на точку с начальными координатами отрезка и произвести щелчок. При этом в поля координат точки т1 будут внесены значения координат указанной точки на чертеже, а в *Строке параметров* символ «галочка» сменится на символ «крестик», это означает, что введенные параметры зафиксированы.

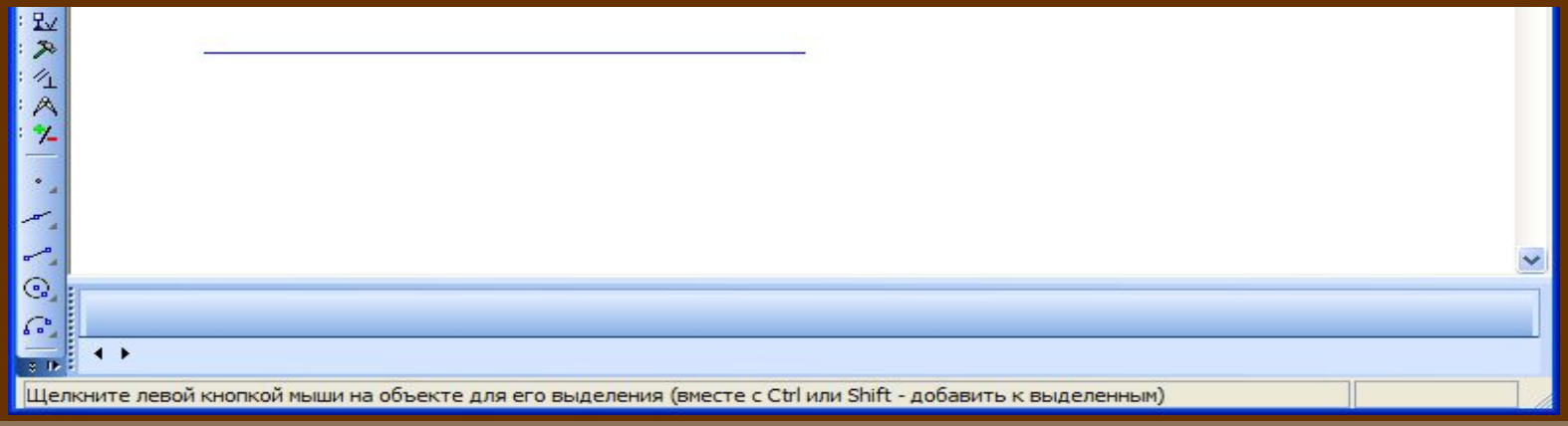

Установить курсор в поле чертежа на точку т2 с конечными координатами отрезка и произвести щелчок. Отрезок построен.

т1 -155.045 34.3958
т2
Длина
Угол
Стиль
Отрезок
Укажите начальную точку отрезка или введите ее координаты

Длина 0.0
Угол 0.0
Ближайшая точка
т1 -147.372 55.8271
т2 -147.372 55.8271
Длина 0.0
Угол 0.0
Стиль
Отрезок
Укажите конечную точку отрезка или введите ее координаты

Щелкните левой кнопкой мыши на объекте для его выделения (вместе с Ctrl или Shift - добавить к выделенным)

Построение прямоугольника в ручном режиме

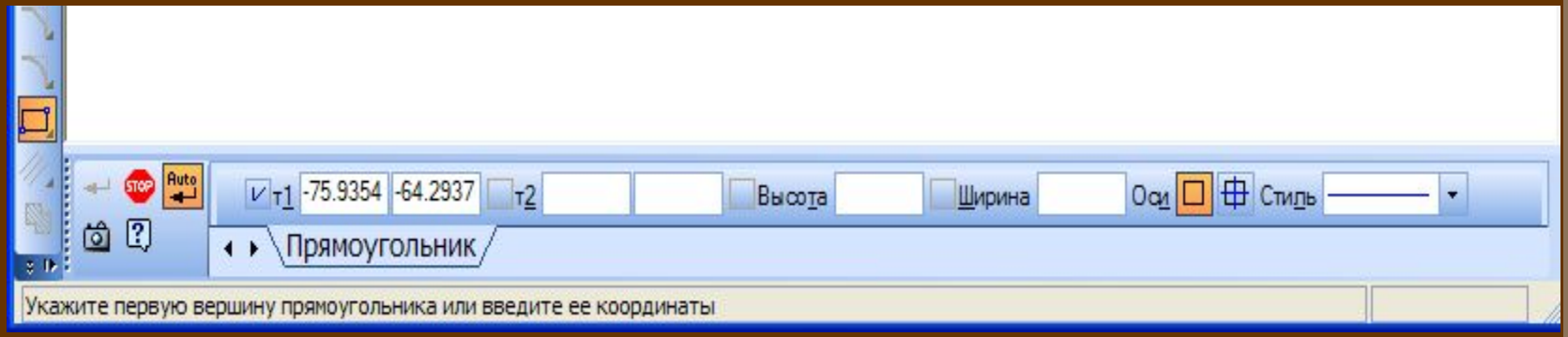

На панели *Геометрические построения* щелкнуть по кнопке *Ввод прямоугольника*. Появится *Строка параметров* прямоугольника, содержащая координаты левой верхней (т1) и правой нижней (т2) вершин, высоту и ширину прямоугольника и стиль линии:

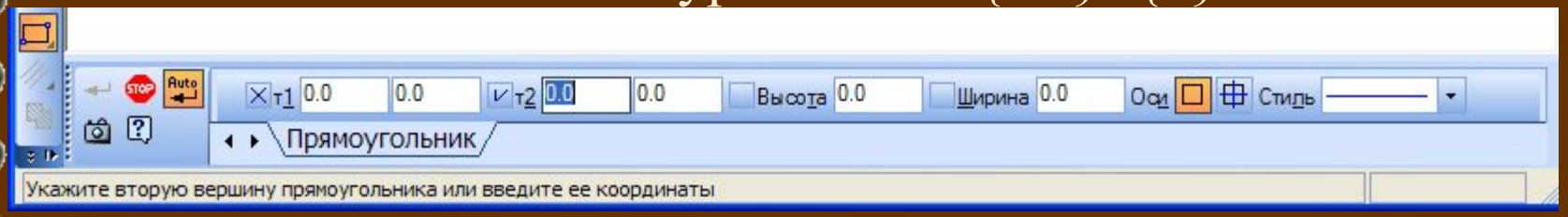

Активизировать поля координат точки т1 совместным нажатием на клавиатуре клавиш *{Alt}+{1}*. Ввести числовые значения координат, осуществляя переход между полями координат X и Y с помощью клавиши *{Tab}*.

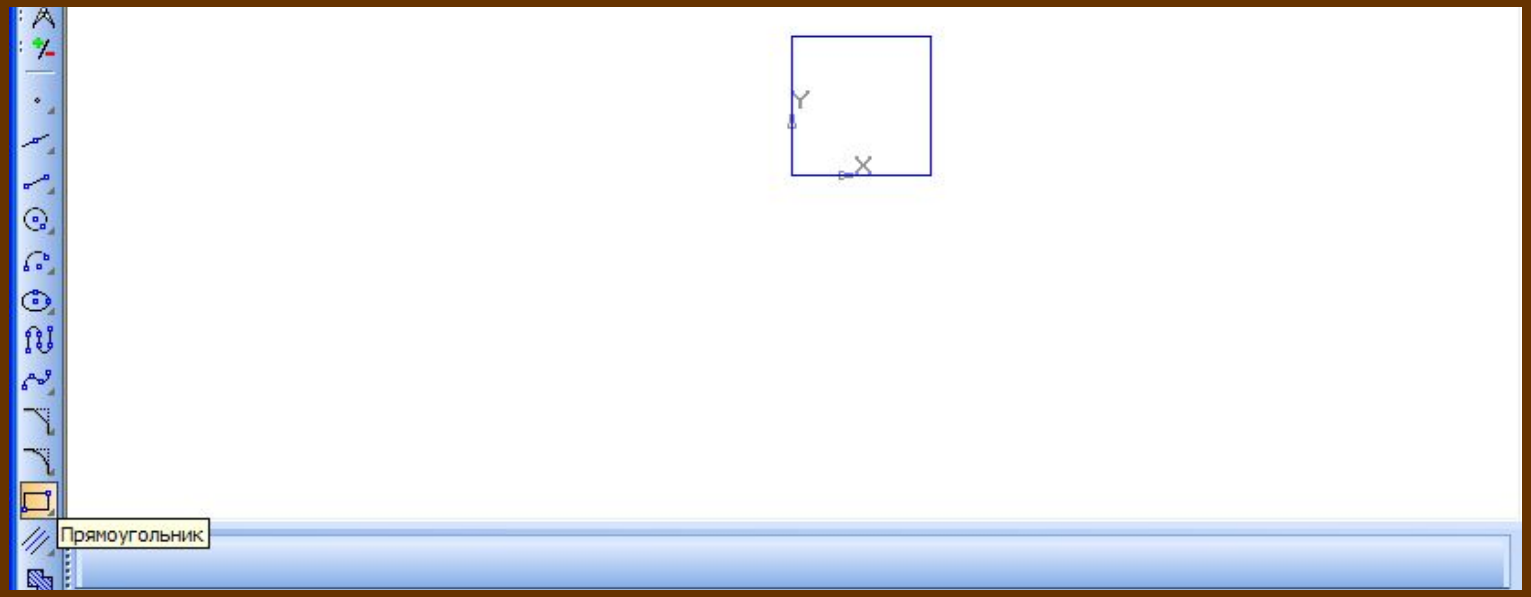

Активизировать поля координат точки т2 совместным нажатием на клавиатуре клавиш *{Alt}+{2}*. Ввести

Построение окружности с использованием *Геометрического калькулятора.*

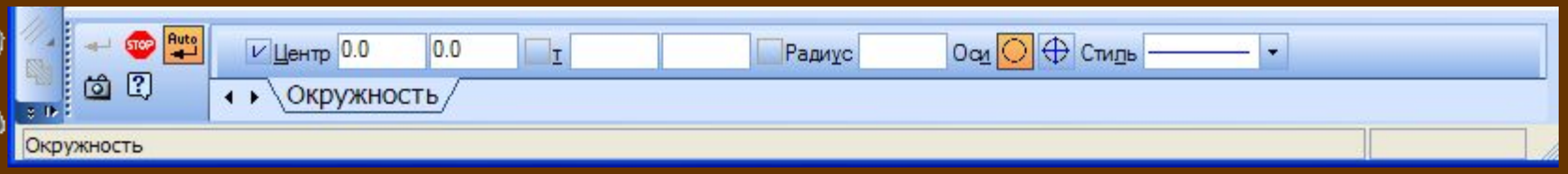

На панели *Геометрические построения* щелкнуть по кнопке *Ввод окружности.* Появится *Строка параметров* окружности, содержащая координаты центра окружности, точки на окружности, радиуса окружности и стиль линии.

Установить курсор в поле чертежа на точку центра окружности и произвести щелчок, в поля координат центра окружности будут внесены значения координат указанной на чертеже точки.

Щелкнуть правой клавишей мыши в поле *Радиус окружности* и в появившемся меню выбрать пункт *Длина кривой.* Курсор примет форму мишени.

Выбрать отрезок и щелкнуть левой клавишей мыши. Система автоматически измерит длину выбранного отрезка и построит окружность с таким радиусом.

Центр 0.0 0.0
т
Радиус
Оси
Стиль
Окружность
Окружность

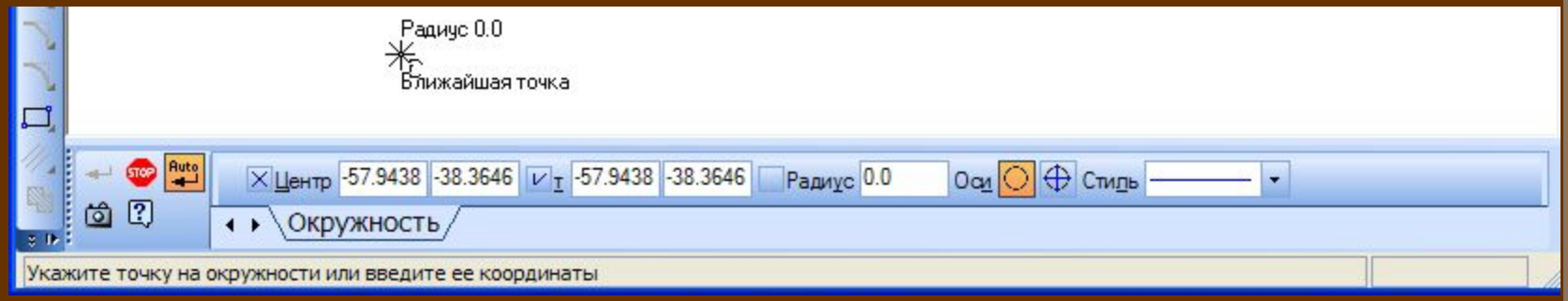
Радиус 0.0
Ближайшая точка
Центр -57.9438 -38.3646
т -57.9438 -38.3646
Радиус 0.0
Оси
Стиль
Окружность
Укажите точку на окружности или введите ее координаты

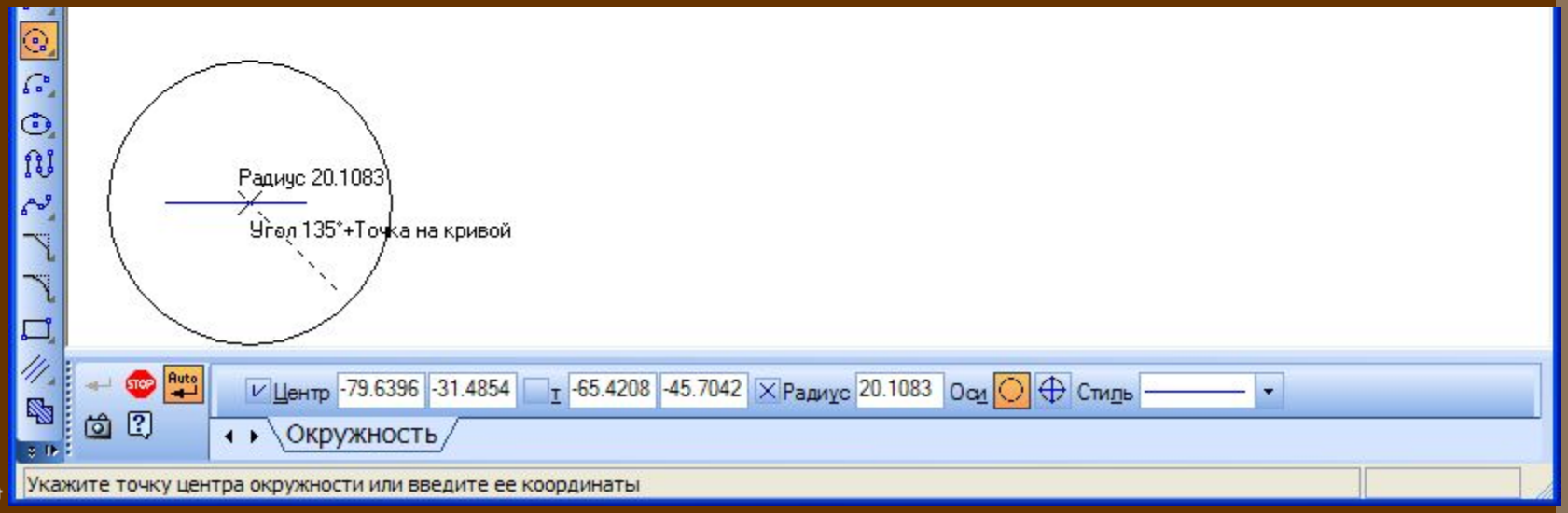
Радиус 20.1083
Угол 135°+Точка на кривой
Центр -79.6396 -31.4854
т -65.4208 -45.7042
Радиус 20.1083
Оси
Стиль
Окружность
Укажите точку центра окружности или введите ее координаты

Выполнение геометрических построений

Системы автоматизированного проектирования позволяют создавать чертежи и выполнять геометрические построения. В школьном курсе геометрии рассматриваются геометрические построения с использованием линейки и циркуля, такие построения можно выполнять и на компьютере.

Рассмотрим задачу о построении перпендикуляра к прямой.

Условия задачи следующие: Даны прямая и точка на ней. Построить прямую через данную точку и перпендикулярную к данной прямой.

Составим сначала алгоритм выполнения заданного построения.

1. Построить прямую а и точку М на ней.
2. На равных расстояниях от точки М построить на прямой точки А и В.
3. Построить две окружности с центрами в точках А и В с радиусом АВ.
4. Через точки пересечения окружностей Р и Q провести прямую. Данная прямая пройдет через точку М и будет являться перпендикуляром к прямой а.

Теперь выполним построение в соответствие с разработанным алгоритмом с использованием системы КОМПАС-ГРАФИК.

Построение перпендикуляра к заданной прямой.

Построить прямую а.

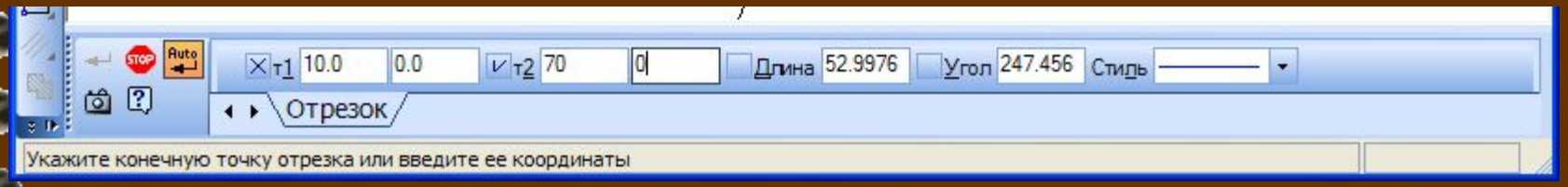

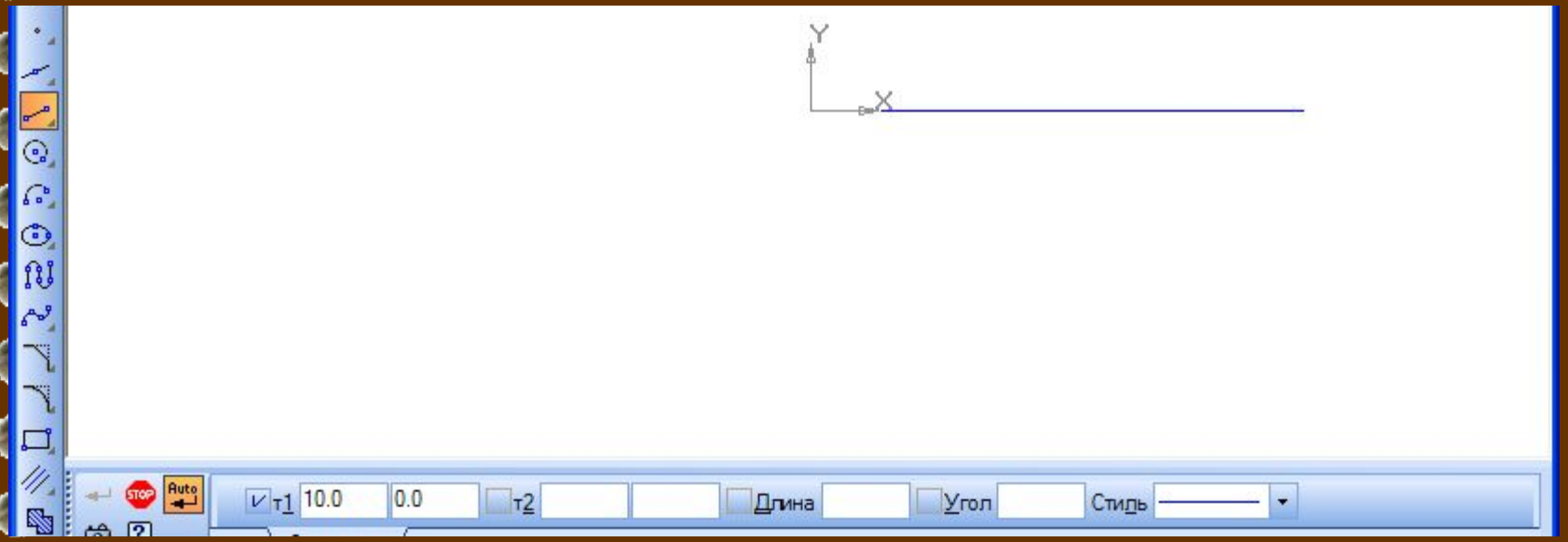

На панели *Геометрические построения* щелкнуть по кнопке *Ввод отрезка* и с использованием ручного ввода параметров задать координаты начальной точки т1(10,0) и конечной точки т2 (70,0).

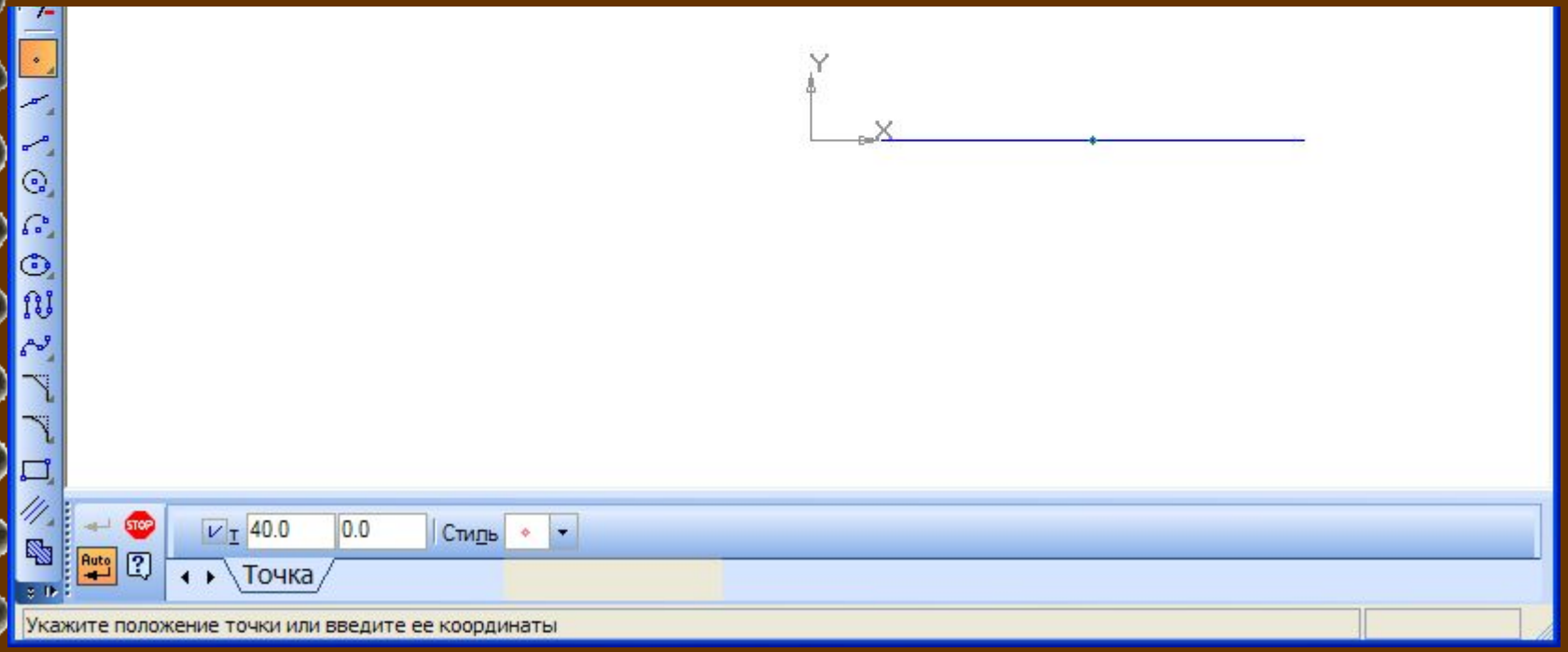

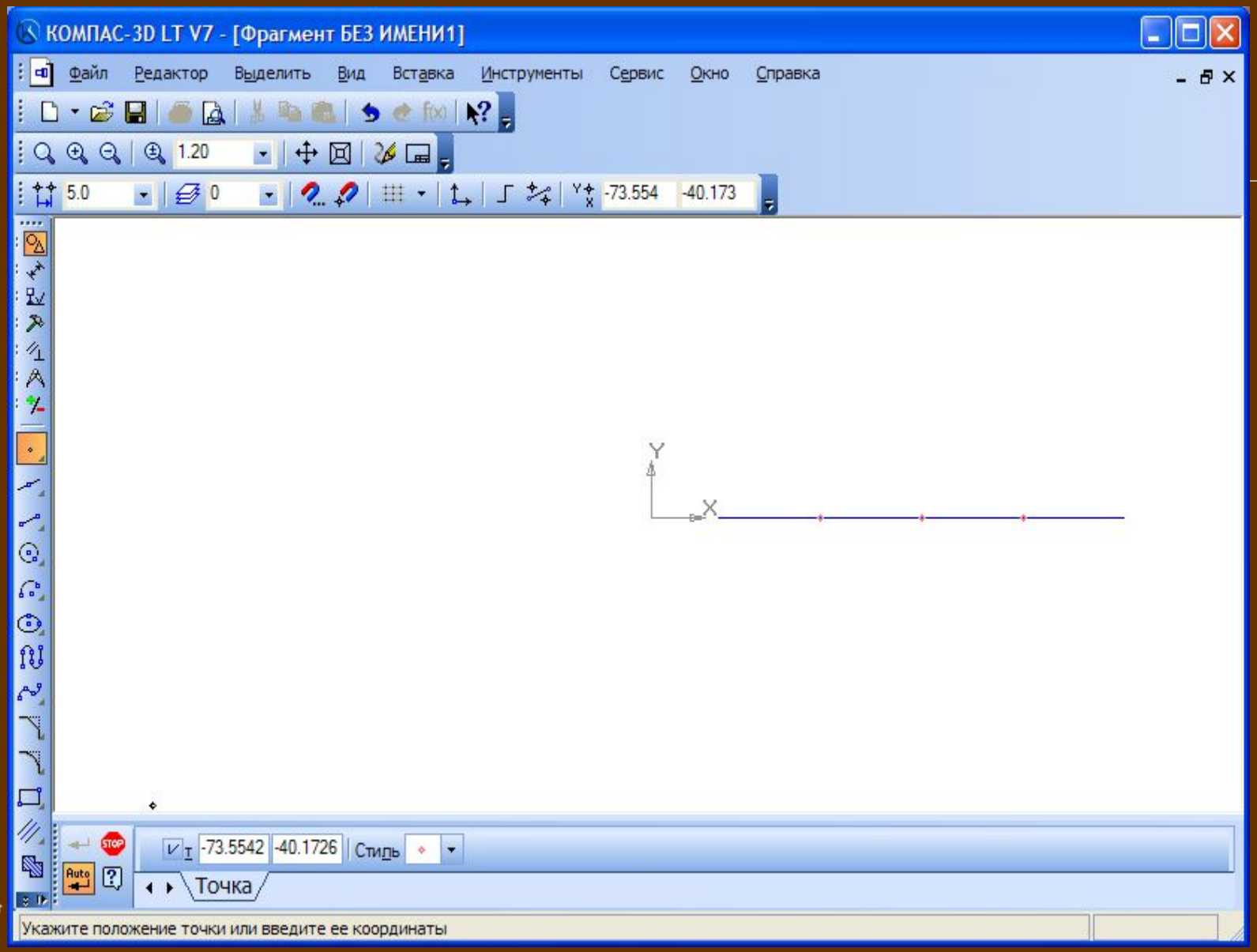

Построить точки М, А и В на прямой а. На панели *Геометрические построения* щелкнуть по кнопке *Ввод точки* и с использованием ручного ввода параметров задать координаты точки М (40,0), точки А (25,0) и точки В(55,0).

КОМПАС-3D LT V7 - [Фрагмент БЕЗ ИМЕНИ1]
Файл Редактор Выделить Вид Вставка Инструменты Сервис Окно Справка
1.20
5.0
0
-73.554
-40.173
Y
X
-73.5542
-40.1726
Стиль
Точка
Укажите положение точки или введите ее координаты

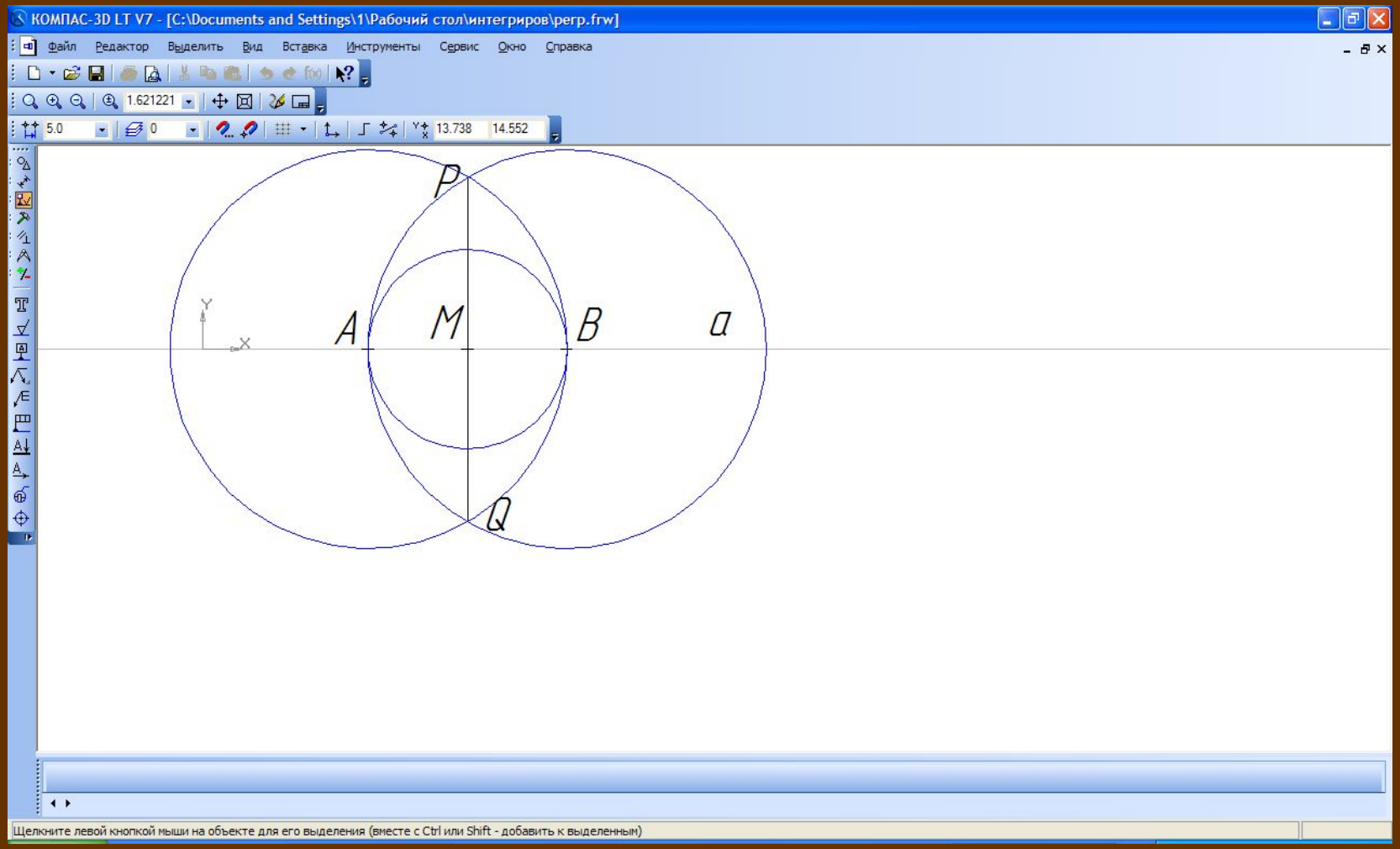

Построить окружность с центром в точке А и с радиусом АВ. На панели *Геометрические построения* щелкнуть по кнопке *Ввод окружности* и с использованием ручного ввода параметров задать координаты центра (25,0).

Задать радиус окружности с использованием *Геометрического калькулятора,* для этого щелкнуть правой клавишей мыши в поле *Радиус окружности* и в появившемся меню выбрать пункт *Между двумя точками.* После того как курсор примет форму мишени, щелкнуть по точкам А и В. Окружность с заданным радиусом будет построена.

Аналогично построить окружность с центром в точке В и с радиусом АВ.

Соединить точки пересечения окружностей отрезком. Задать начальную и конечную точки отрезка с использованием *Геометрического калькулятора,* выбрав пункт меню *Пересечение.*

Ввести на чертеже обозначения. Выбрать на *Панели управления* кнопку *Размеры и технологические обозначения,* и на появившейся панели щелкнуть по кнопке *Ввод текста.* Ввести обозначения.

Алгоритм построения перпендикуляра к заданной точке прямой выполнен.

КОМПАС-3D LT V7 - [C:\Documents and Settings\1\Рабочий стол\интегриров\perp.frw]
Файл Редактор Выделить Вид Вставка Инструменты Сервис Окно Справка
1.621221
5.0
0
13.738
14.552
P
A
M
B
a
Q
Щелкните левой кнопкой мыши на объекте для его выделения (вместе с Ctrl или Shift - добавить к выделенным)

Практические задания
по группам

1. Построить угол, равный данному.
2. Построить биссектрису угла

Практическое задание. «Построение угла равного заданному».

Отложить угол равный заданному углу *A* от луча *OM*.

Составим сначала алгоритм выполнения заданного построения:

1. Построить окружность произвольного радиуса с центром в вершине заданного угла *A*, которая пересечет стороны угла в точках *B* и *C*.
2. Построить окружность того же радиуса с центром в начале заданного луча *OM*, которая пересечет луч в точке *D*.
3. Построить окружность с центром в точке *D* и радиусом *BC*.
4. Обозначить точку пересечения окружностей с центрами *O* и *D*, не лежащую на луче *OM*, буквой *E*.
5. Полученный угол *MOE* равен заданному *A*.

Построить произвольный угол *A* (ввести отрезки с использованием автоматического ввода параметров).

Построить произвольный луч *OM* (ввести отрезок с использованием автоматического ввода параметров).

Построить окружность с центром в точке *A* (с использованием ручного ввода) и произвольного радиуса (с использованием автоматического ввода).

Обозначить точки пересечения окружности со сторонами угла буквами *B* и *C*.

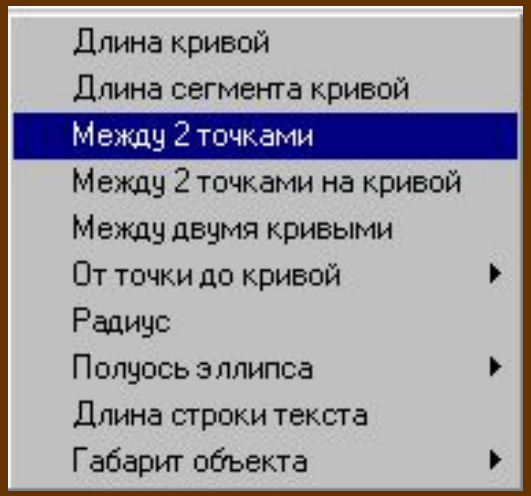

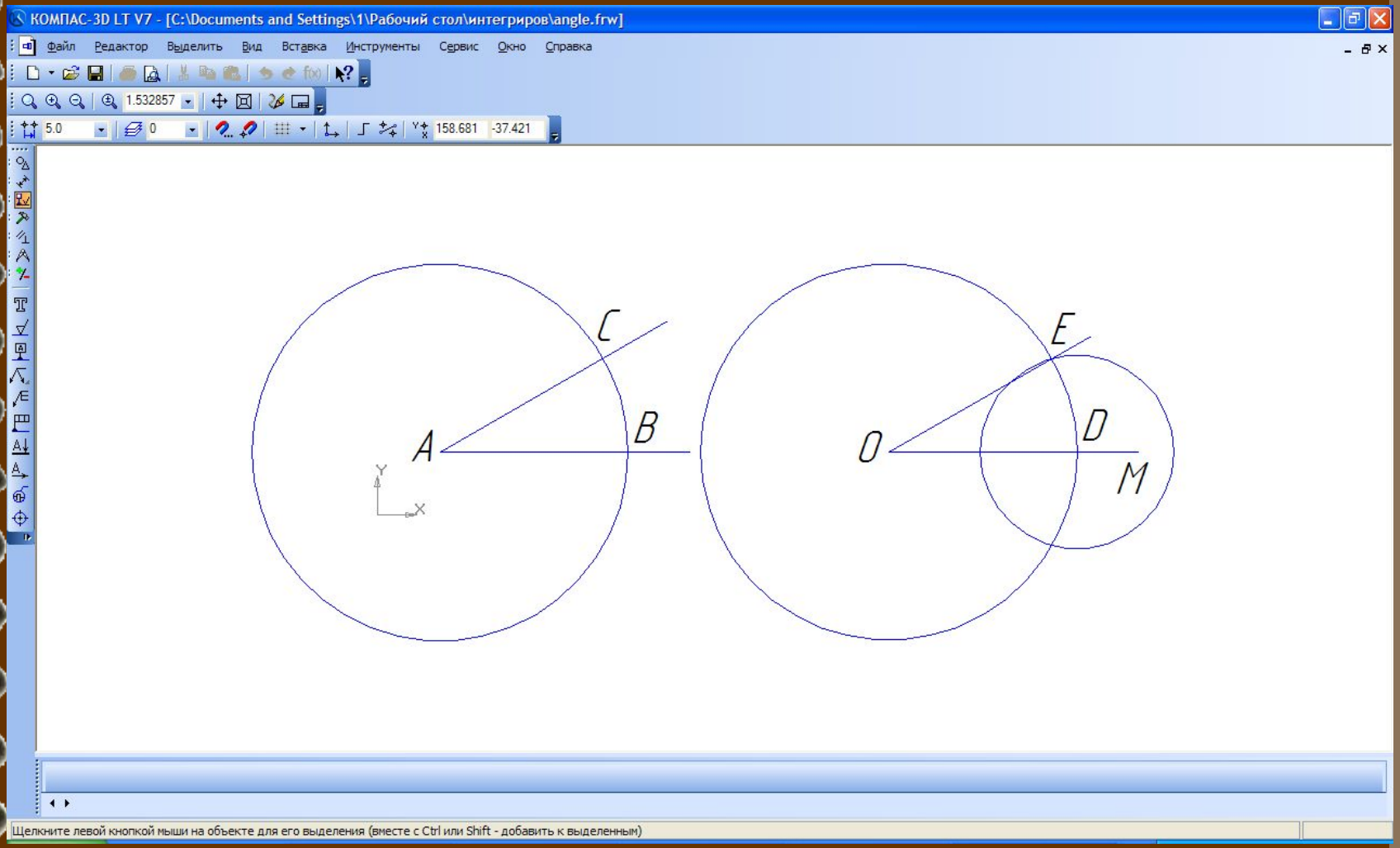

Построить окружность с центром в точке *O* (с использованием ручного ввода) и заданного радиуса *AB* (с использованием геометрического калькулятора).

Для этого щелкнуть по полю радиус правой кнопкой мыши и в контекстном меню выбрать пункт *Между 2 точками*.

Отметить на чертеже точки *A* и *B*, окружность заданного радиуса будет построена.

Обозначить точку пересечения окружности с лучом *OM* буквой *D*.

Построить окружность с центром в точке *D* заданного радиуса *BC*.

Обозначить точку пересечения окружностей буквой *E*.

Соединить отрезком точки *O* и *E*, угол *EOM* равный углу *A* построен.

КОМПАС-3D LT V7 - [C:\Documents and Settings\1\Рабочий стол\интегриров\angle.frw]
Файл Редактор Выделить Вид Вставка Инструменты Сервис Окно Справка
1.532857
5.0
0
158.681
-37.421
C
A
B
E
O
D
M
Y
X
Щелкните левой кнопкой мыши на объекте для его выделения (вместе с Ctrl или Shift - добавить к выделенным)

Практическое задание. «Построение биссектрисы угла». Дан неразвернутый угол А. Построить его биссектрису.

Начертим геометрические объекты, заданные в условии задачи: два отрезка, исходящих из одной точки под произвольным неразвернутым углом.

1. **Построить два отрезка, исходящие из одной точки (начертить отрезки с использованием автоматического ввода параметров).**
2. **Ввести обозначение угла на чертеже буквой *А* с помощью панели *Размеры и технологические обозначения.***

Построим окружность произвольного радиуса с центром в вершине заданного угла *A*.

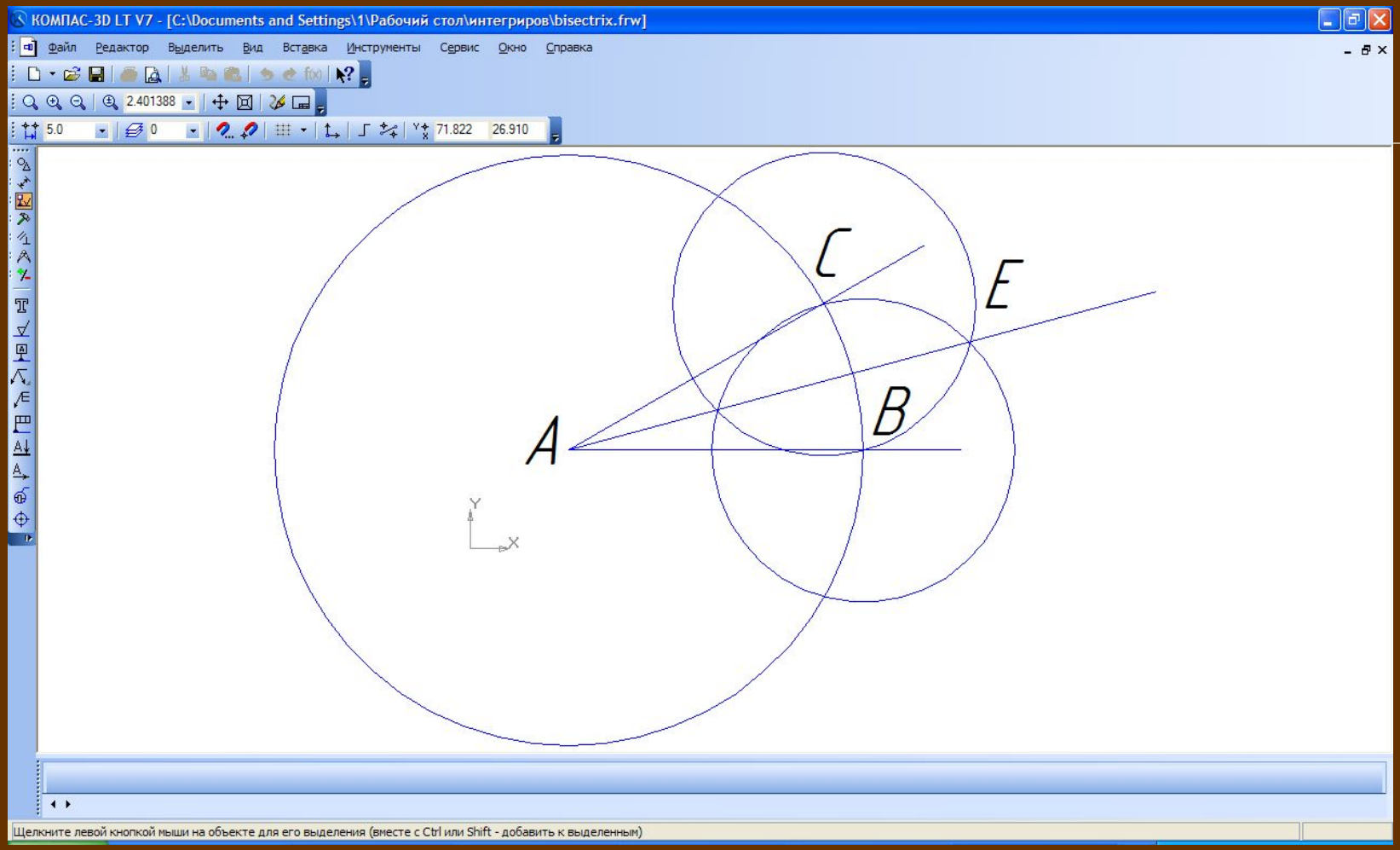

3. Щелкнуть на кнопке *Ввод окружности* и построить окружность произвольного радиуса с центром в точке *A* (в режиме автоматического ввода).
4. Активизировать панель *Размеры и технологические обозначения,* щелкнуть на кнопке *Ввод текста* и ввести обозначения точек пересечения окружности со сторонами угла буквами B и C.

КОМПАС-3D LT V7 - [C:\Documents and Settings\1\Рабочий стол\интегриров\bisectrix.frw]
Файл Редактор Выделить Вид Вставка Инструменты Сервис Окно Справка
2.401388
5.0
0
71.822
26.910
C
E
B
A
Y
X
Щелкните левой кнопкой мыши на объекте для его выделения (вместе с Ctrl или Shift - добавить к выделенным)

Построим две окружности радиуса *BC* с центрами» в точках B и C.

5. **Выбрать инструмент *Ввод окружности* и построить две окружности заданного радиуса с центрами в точках B и C (с использованием Геометрического калькулятора).**

Для этого щелкнуть на поле *радиус* правой кнопкой мыши и в контекстном меню выбрать пункт *Между 2 точками*. Точку пересечения окружностей обозначить *E*.

Через вершину угла *A* и точку пересечения окружностей *E* проведем прямую.

6. Щелкнуть на кнопке *Ввод отрезка* и начертить отрезок через точки *A* и *E* (в режиме автоматического ввода).
Луч *AE* будет являться биссектрисой заданного угла.

Домашнее задание

1 уровень.

Группам поменяться заданиями.

1. Построить биссектрису угла
2. Построить угол, равный данному.

2 уровень.

Построить середину данного отрезка.

3 уровень.

Построение треугольника по двум сторонам и углу между ними.

Построение треугольника по трем сторонам.

Выполнить построение на компьютере с использованием САПР и в тетрадях по математике с помощью циркуля и линейки.

Записать доказательство-обоснование построения.

Рефлексия

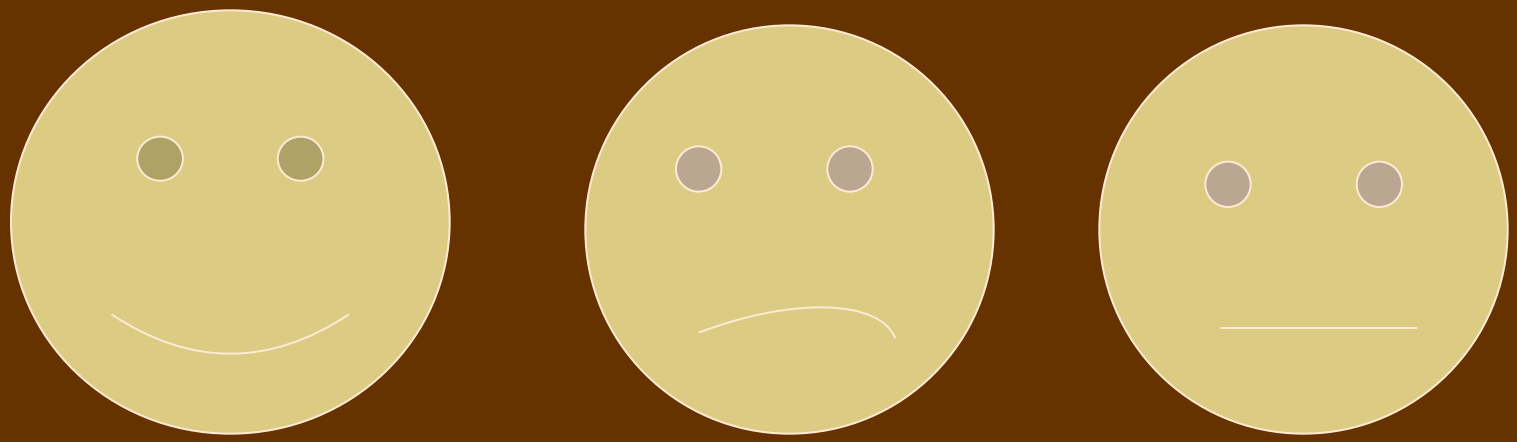

Нарисовать рожицу, которая соответствует вашему состоянию.