Алгоритмы построения графиков функции

График функции y = |x|

*а)

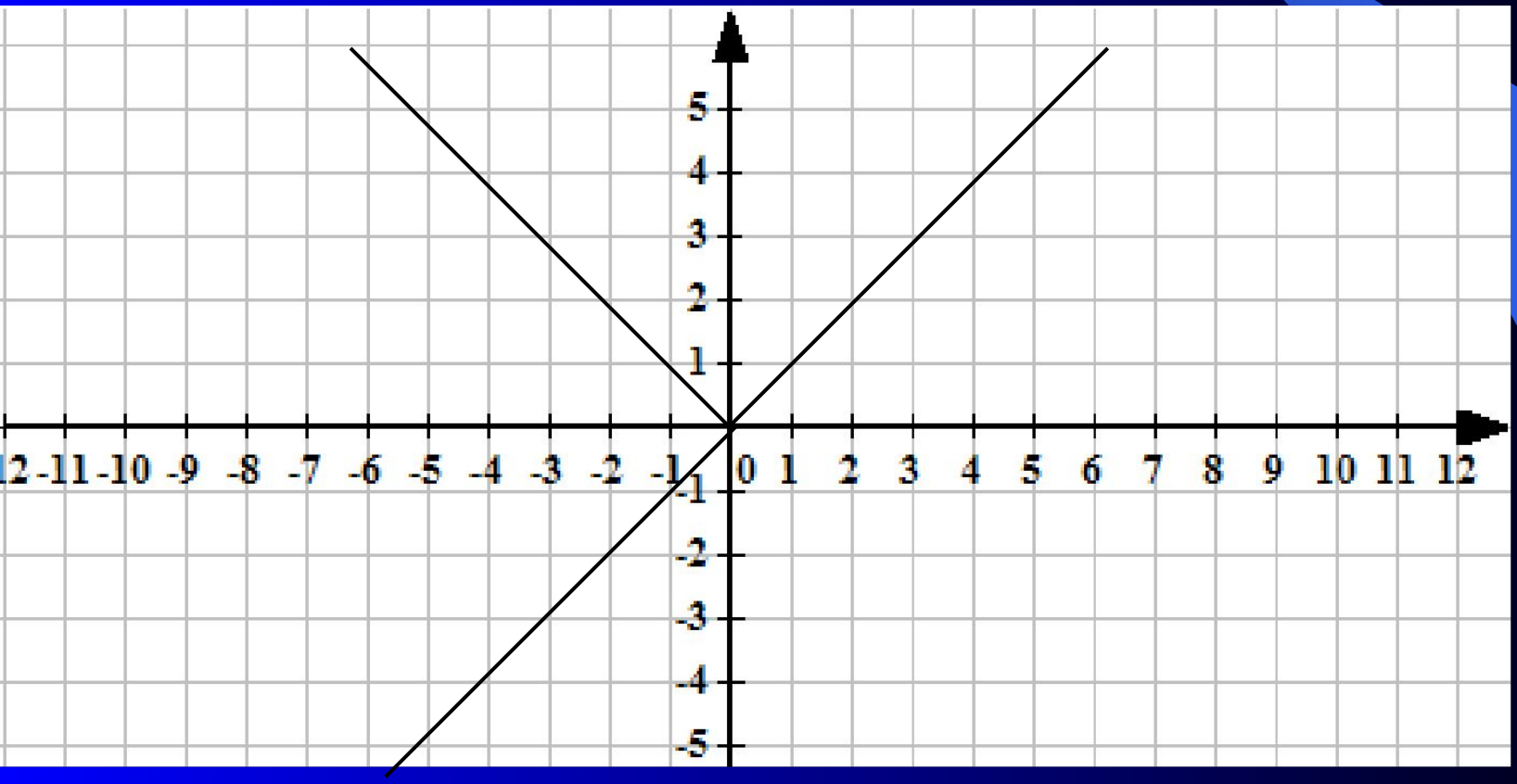

Если x≥0, то |x| = x функция y = x, т.е. график совпадает с биссектрисой первого координатного угла.*

б) Если x<0, то |x| = -x и y = - x. При отрицательных значениях аргумента x график данной функции – прямая y = -x, т.е. биссектриса второго координатного угла.

Построить

Далее

Построить график функции $y=0{,}25\,x^2 - |x| - 3$.

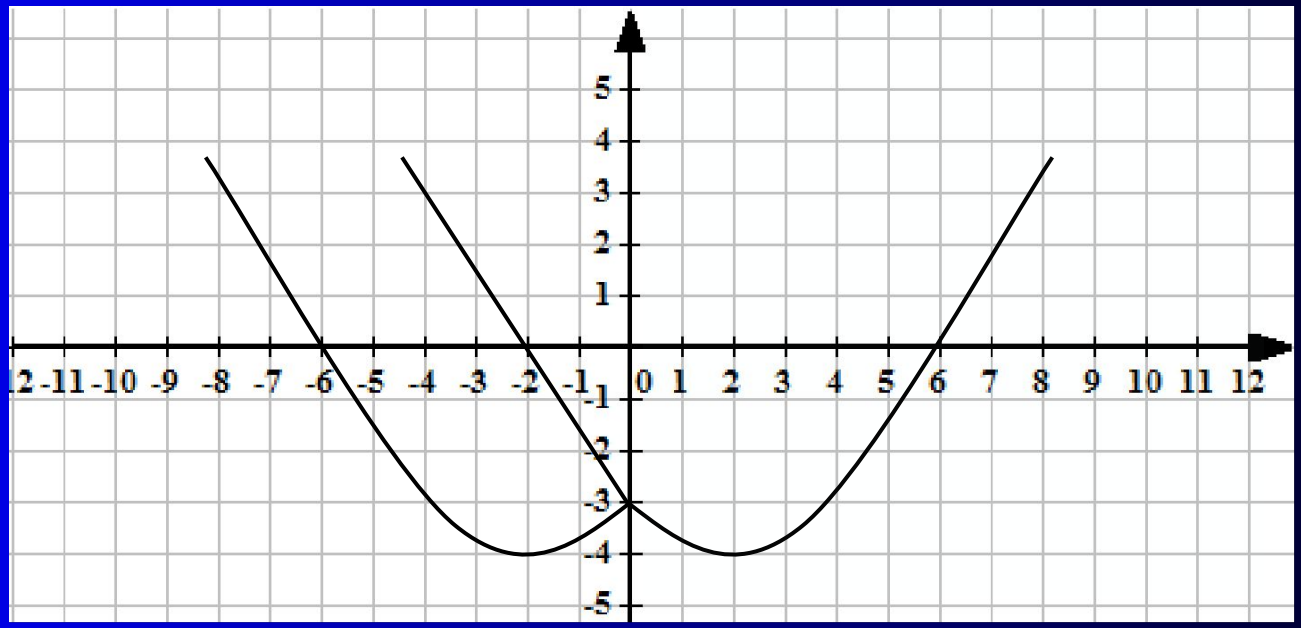

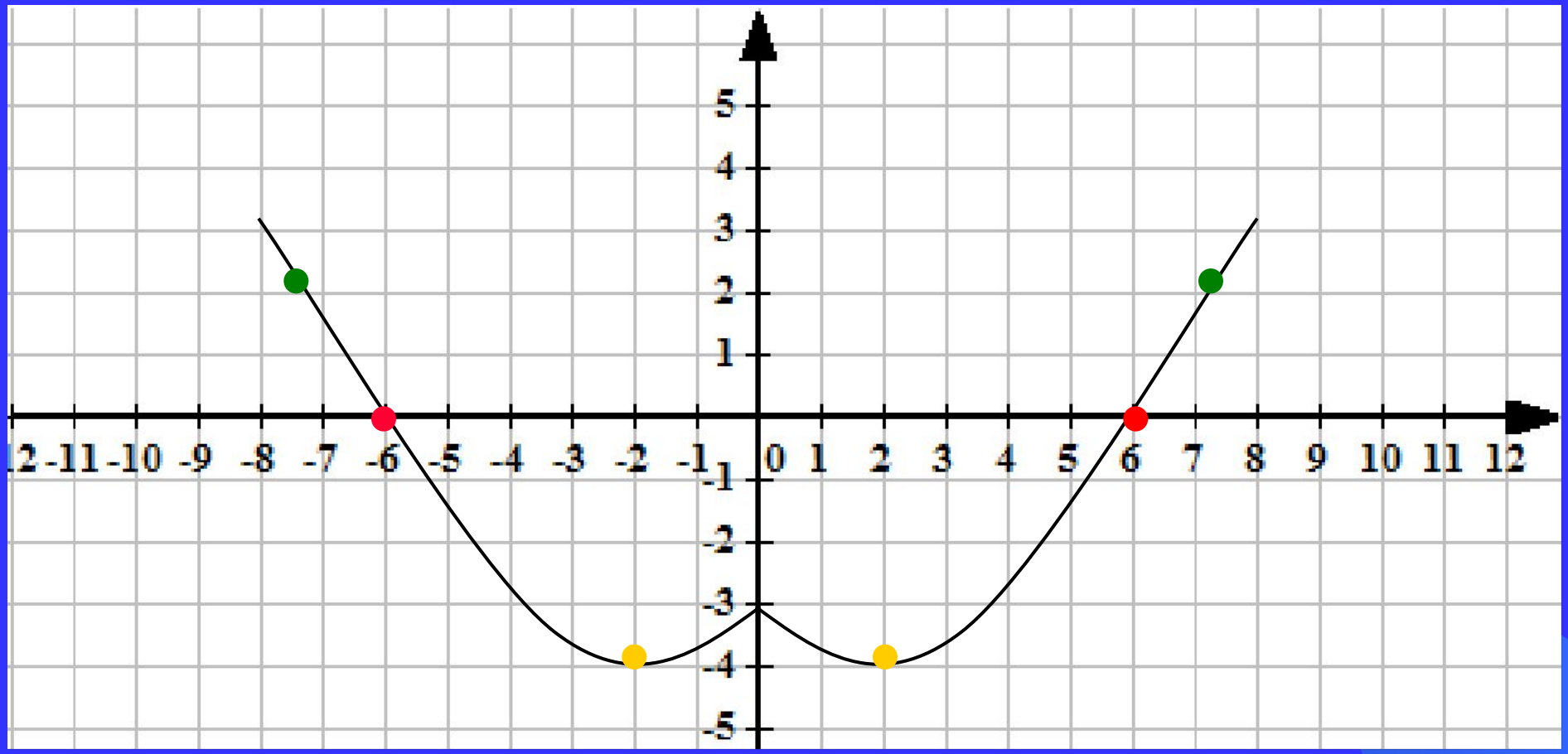

1) Поскольку ***|x| = x при x≥0,*** *требуемый график совпадает с параболой* ***$y=0{,}25\,x^2 - x - 3$.***
Если $x<0$, то поскольку $x^2 = |x|^2$, $|x|=-x$
и требуемый график совпадает с параболой ***$y=0{,}25\,x^2 + x - 3$.***

2) Если рассмотрим график ***$y=0{,}25\,x^2 - x - 3$ при $x\geq 0$ и отобразить его относительно оси ОУ мы получим тот же самый график.***

Построить

Далее

Для построения графика функции $y = f|(x)|$ достаточно:

1. построить график функции $y = f(x)$ для $x>0$;

2. Для $x<0$, симметрично отразить построенную часть относительно оси ОУ.

График функции $y = f|(x)|$

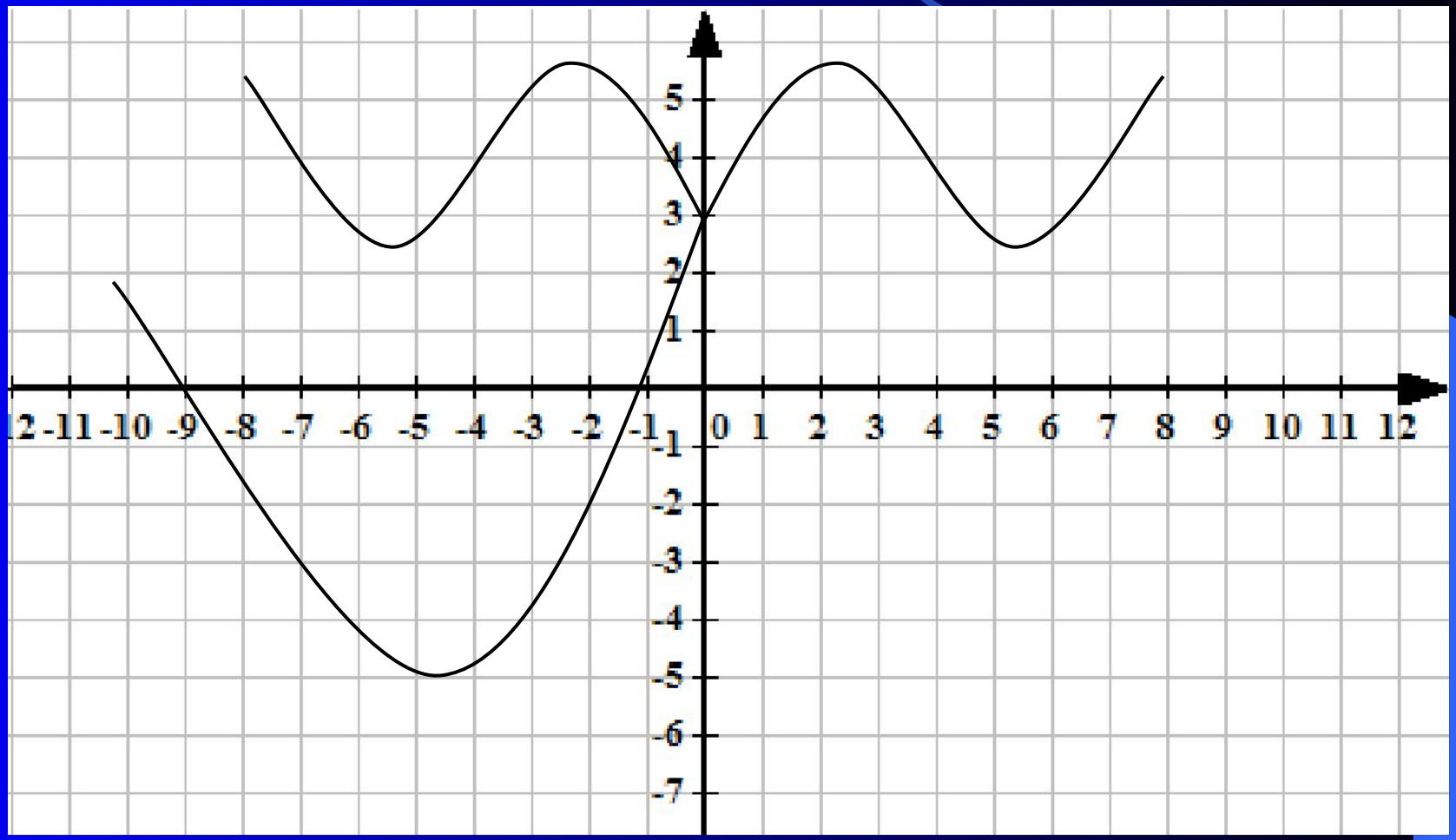

$y = |x^2 - x - 6|$

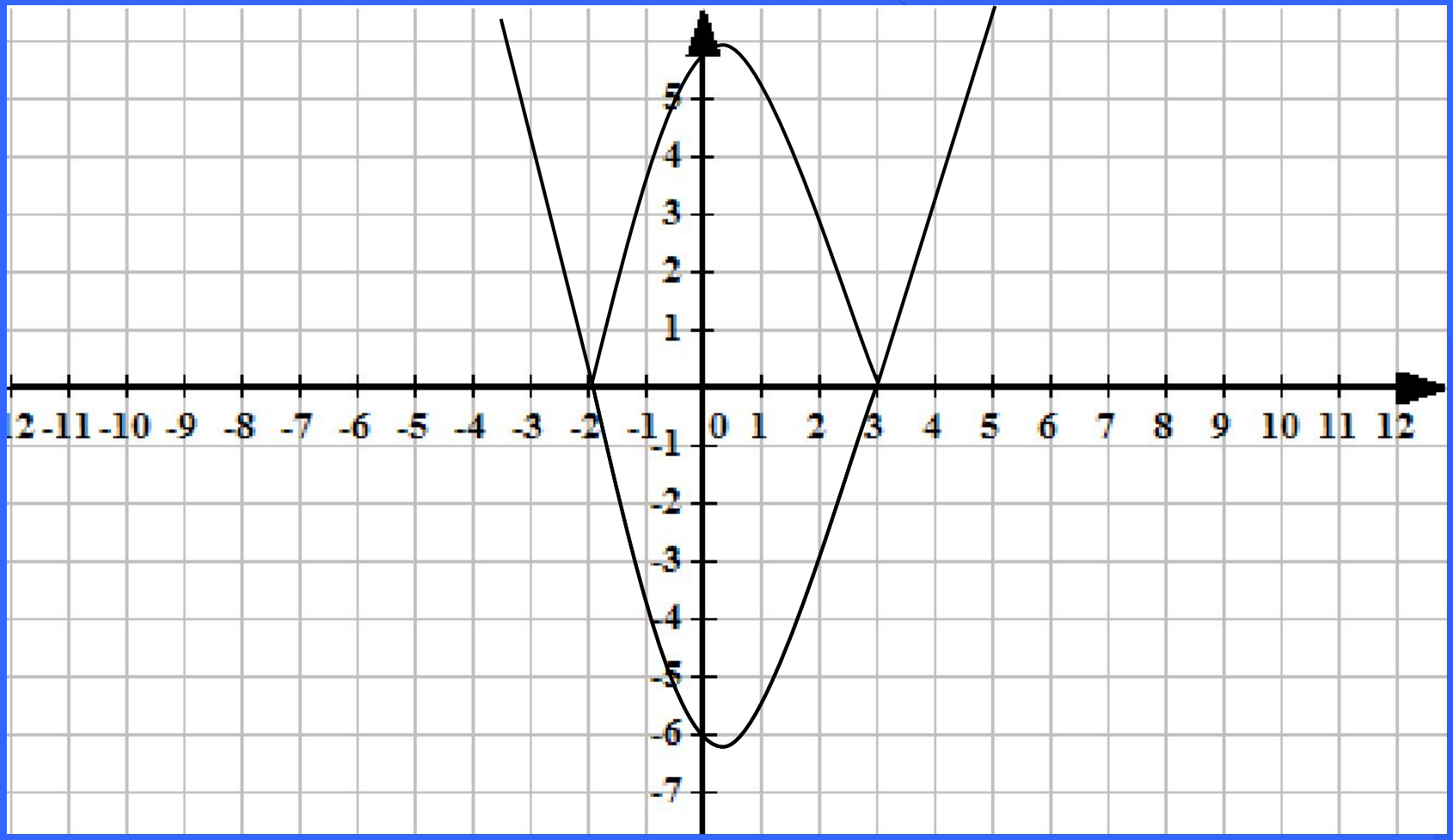

Проверь

1.Построим график функции
$y = x^2 - x - 6$

2. Участки графика, расположенные в нижней полуплоскости, отображаем симметрично относительно оси ОХ.

Далее

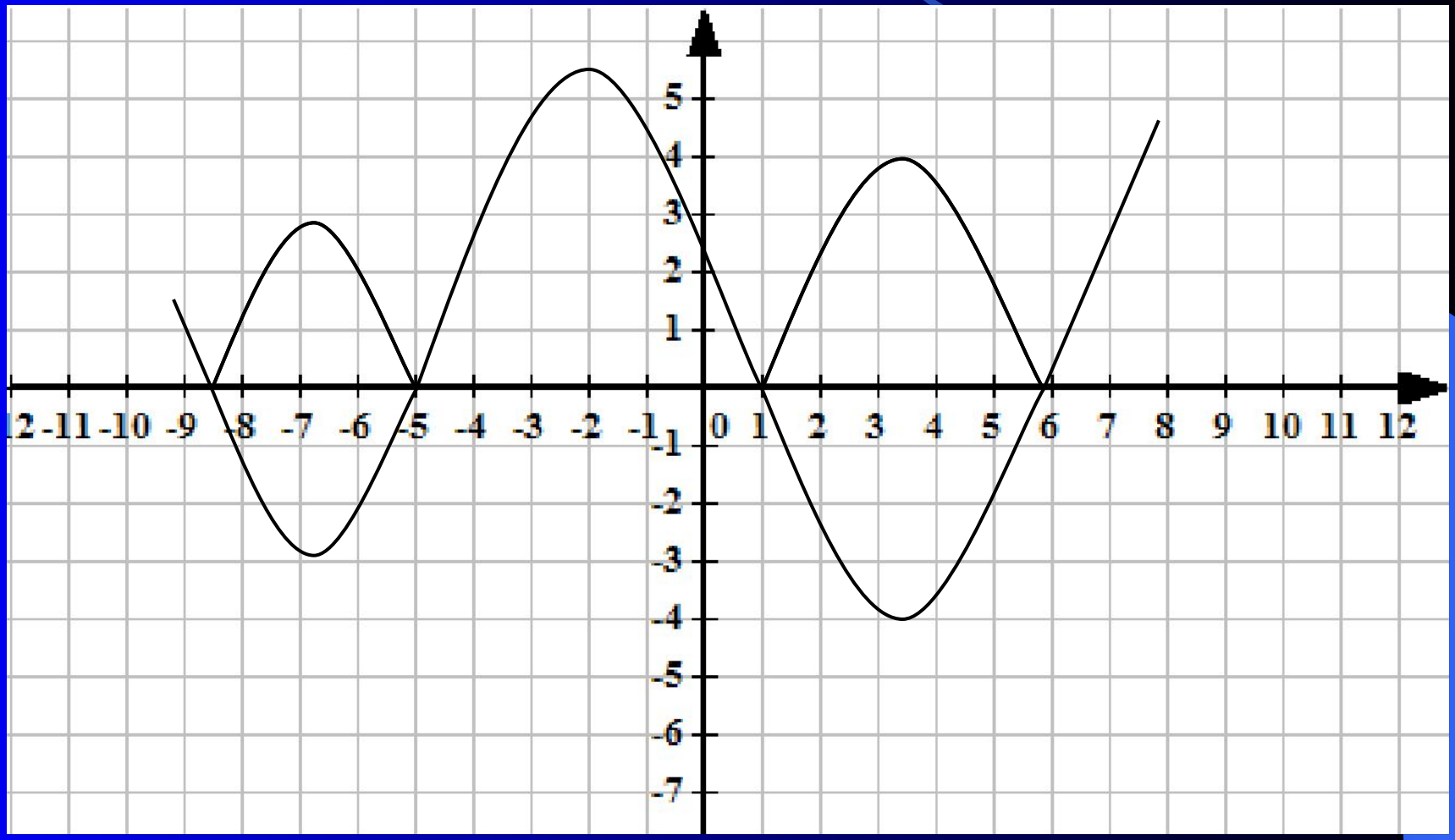

Для построения графика функции $y = |f(x)|$ достаточно:

1.Построить график функции $y = f(x)$;

2. На участках, где график расположен в нижней полуплоскости, т.е., где $f(x) < 0$, симметрично отражаем относительно оси абсцисс.

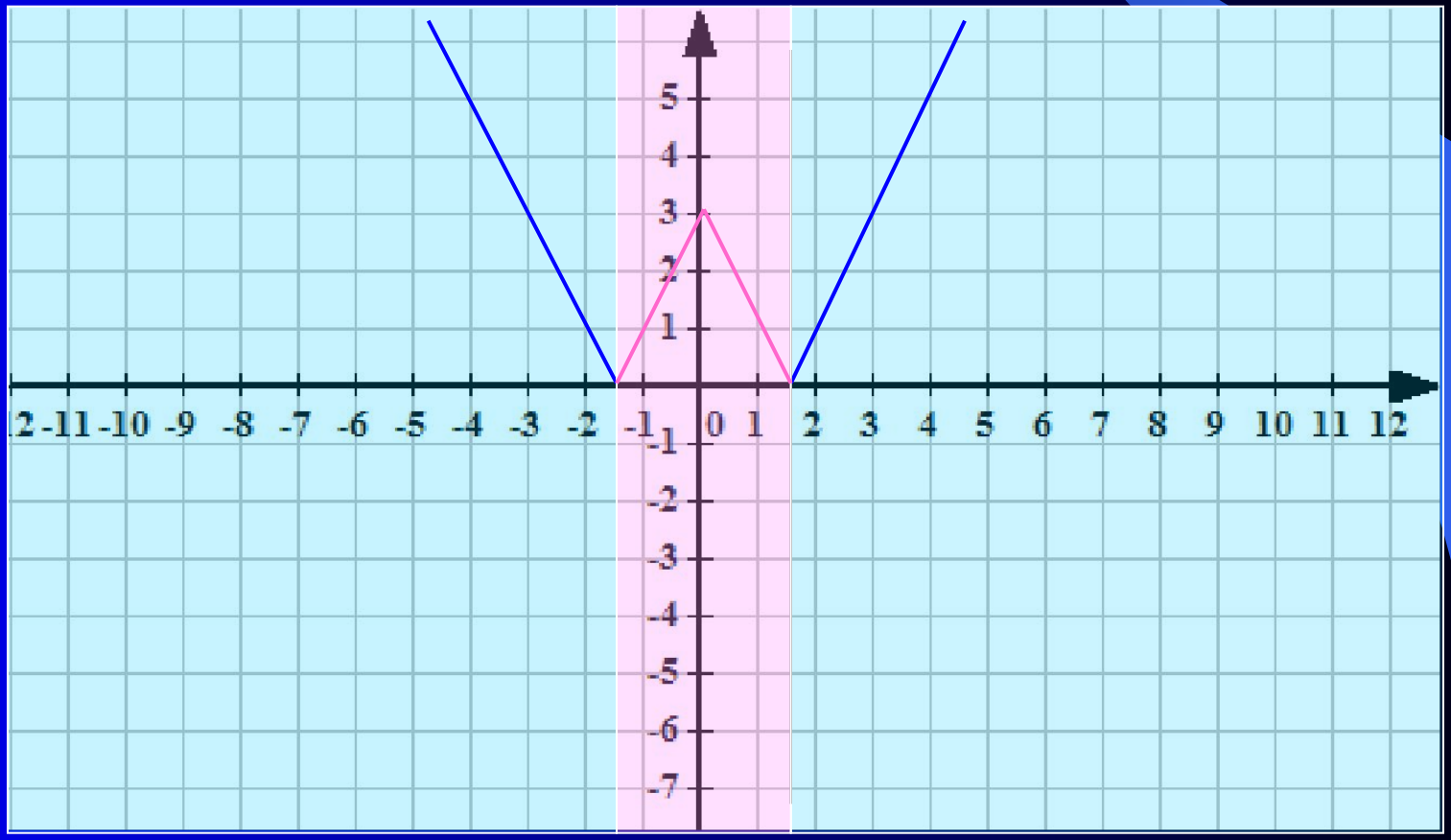

Построить график функции y = | 2|x | - 3|

1. Построить y = **2|x | - 3** , для **2 |x| - 3** > 0 , |x |>1,5 т.е. x< -1,5 и x>1,5

   а) y = **2x - 3** , для x>0

   б) для x<0, симметрично отражаем построенную часть относительно оси ОУ.

2. Построить y = **-2 |x| + 3** , для **2|x | - 3** < 0. т.е. -1,5<x<1,5

   а)y = **-2x + 3** , для x>0

   б) для x<0, симметрично отражаем построенную часть относительно оси ОУ.

1.

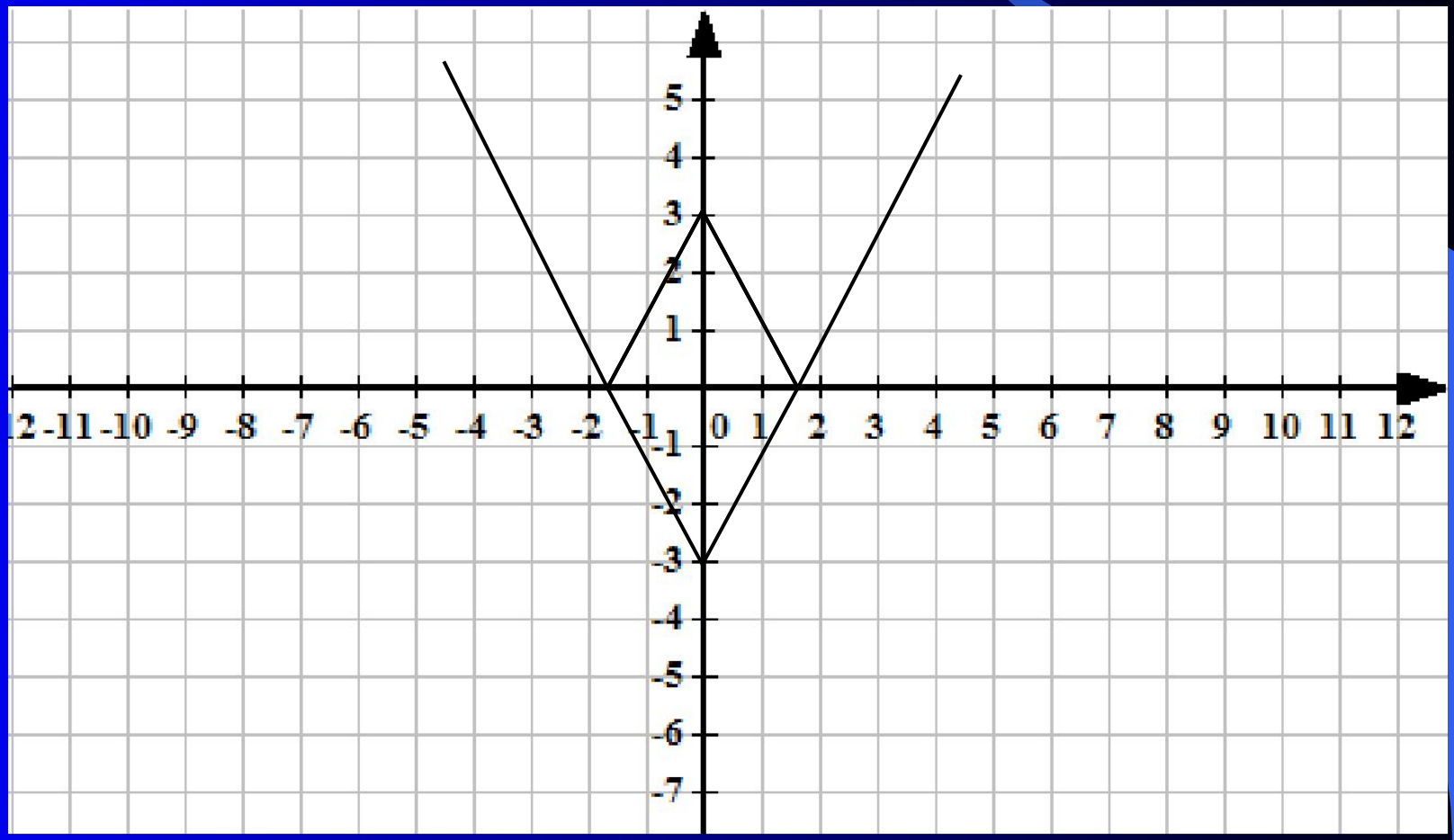

y = | 2|x | - 3|

1) Построить y = 2x-3, для x>0.

2) Построить прямую, симметричную построенной относительно оси ОУ.

3) Участки графика, расположенные в нижней полуплоскости, отображаем симметрично относительно оси ОХ.

Сравнивая оба графика, видим что они одинаковые.

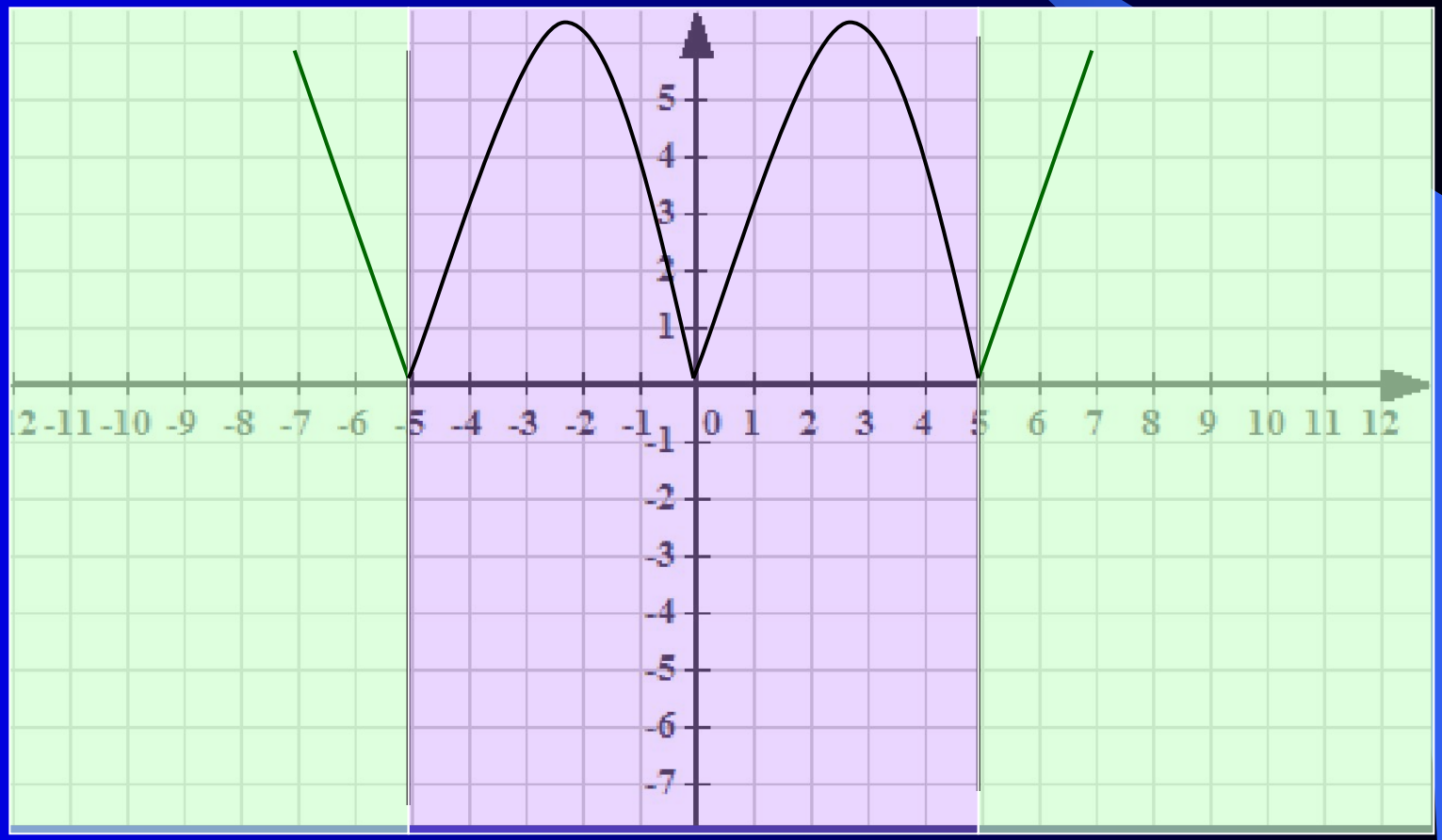

$y = | x^2 – 5|x| |$

1. Построим $y = x^2 – 5 |x|$, для $x^2 – 5 |x| > 0$ т.е. $x > 5$ и $x < -5$

а) $y = x^2 – 5 x$, для $x>0$

б) для $x<0$, симметрично отражаем построенную часть относительно оси ОУ.

2. Построим $y = - x^2 + 5 |x|$, для $x^2 – 5 |x| < 0$. т.е. $-5 \le x \le 5$

а) $y = - x^2 + 5 x$, для $x>0$

б) для $x<0$, симметрично отражаем построенную часть относительно оси ОУ.

2.

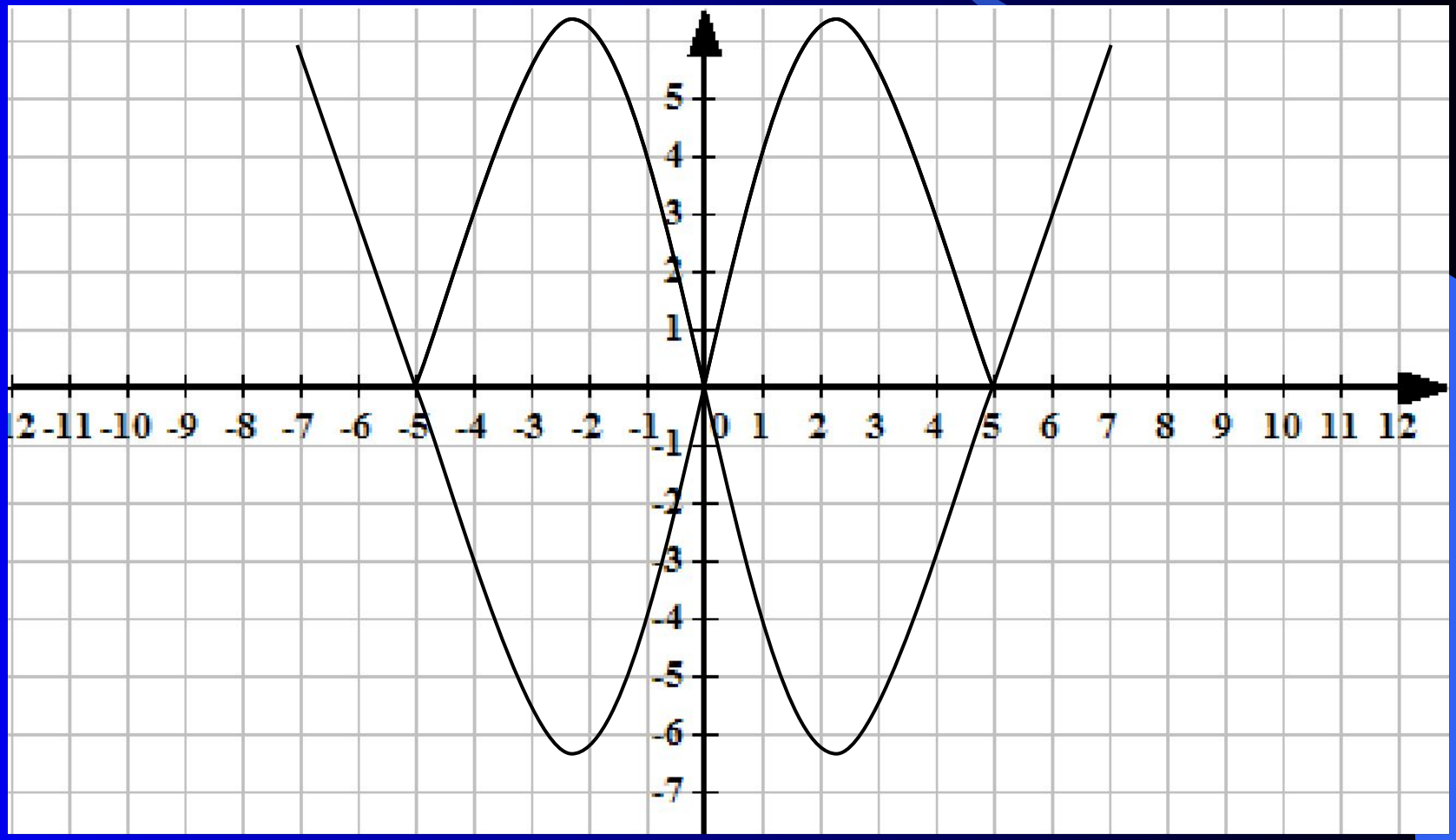

$y = | x^2 – 5|x| |$

а) Построим график функции $y = x^2 – 5x$ для $x>0$.

б) Построим часть графика, симметричную построенной относительно оси ОУ

в) Часть графика, расположенные в нижней полуплоскости, преобразовываем на верхнюю полуплоскость симметрично оси ОХ.

Сравнивая оба графика, видим что они одинаковые.

3.

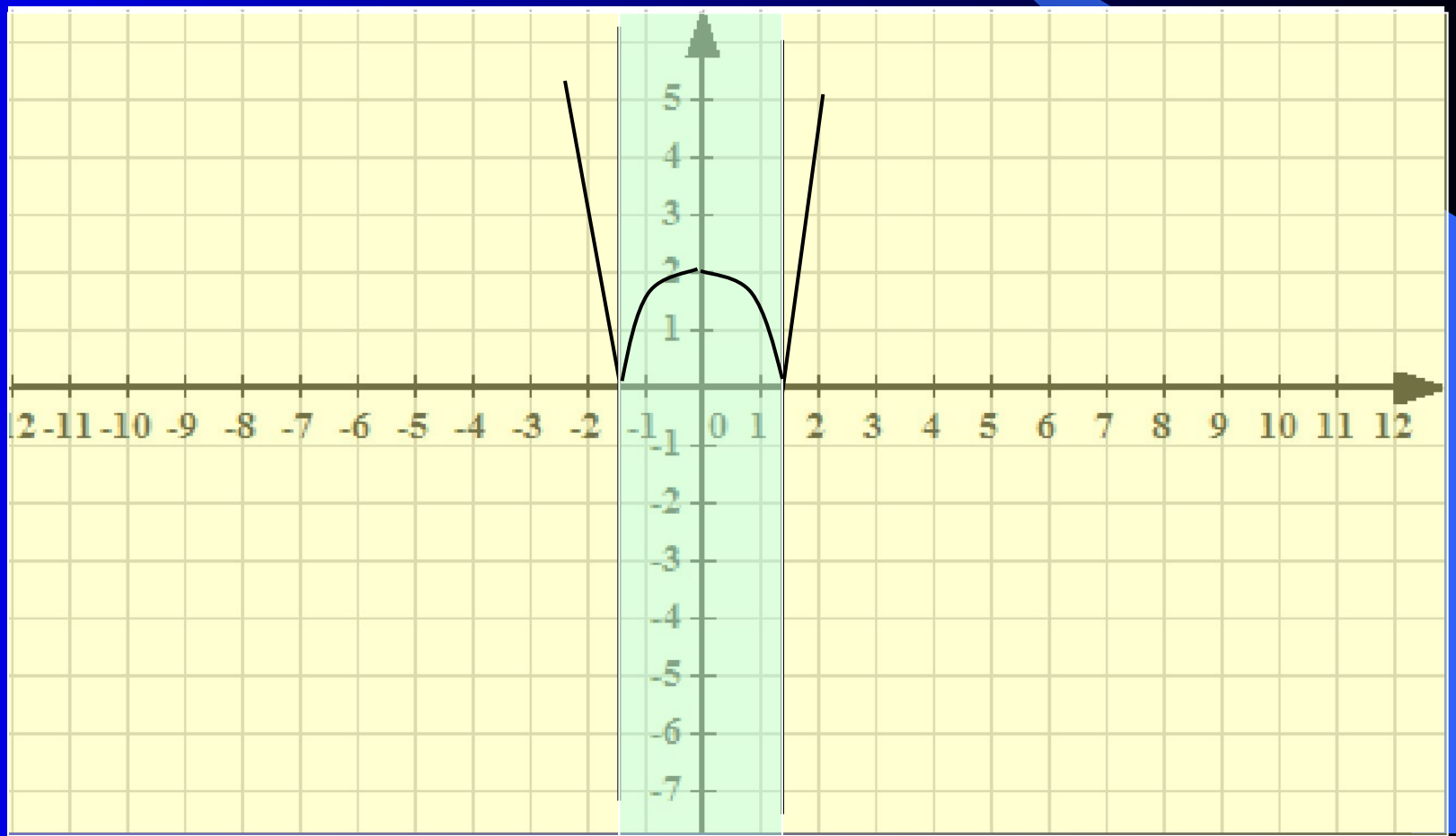

$y = | |x|^3 - 2 |$

1). Построить $y = |x|^3 - 2$, для $|x|^3 - 2 > 0$, $x > \sqrt[3]{2}$ и $x < -\sqrt[3]{2}$

а) $y = x^3 - 2$, для $x>0$

б) для $x<0$, симметрично отражаем построенную часть относительно оси ОУ.

2). Построить $y = - |x|^3 + 2$, для $|x|^3 - 2 < 0$. т.е. $-\sqrt[3]{2} < x < \sqrt[3]{2}$

а) $y = -x^3 + 2$, для $x>0$

б) для $x<0$, симметрично отражаем построенную часть относительно оси ОУ.

3.

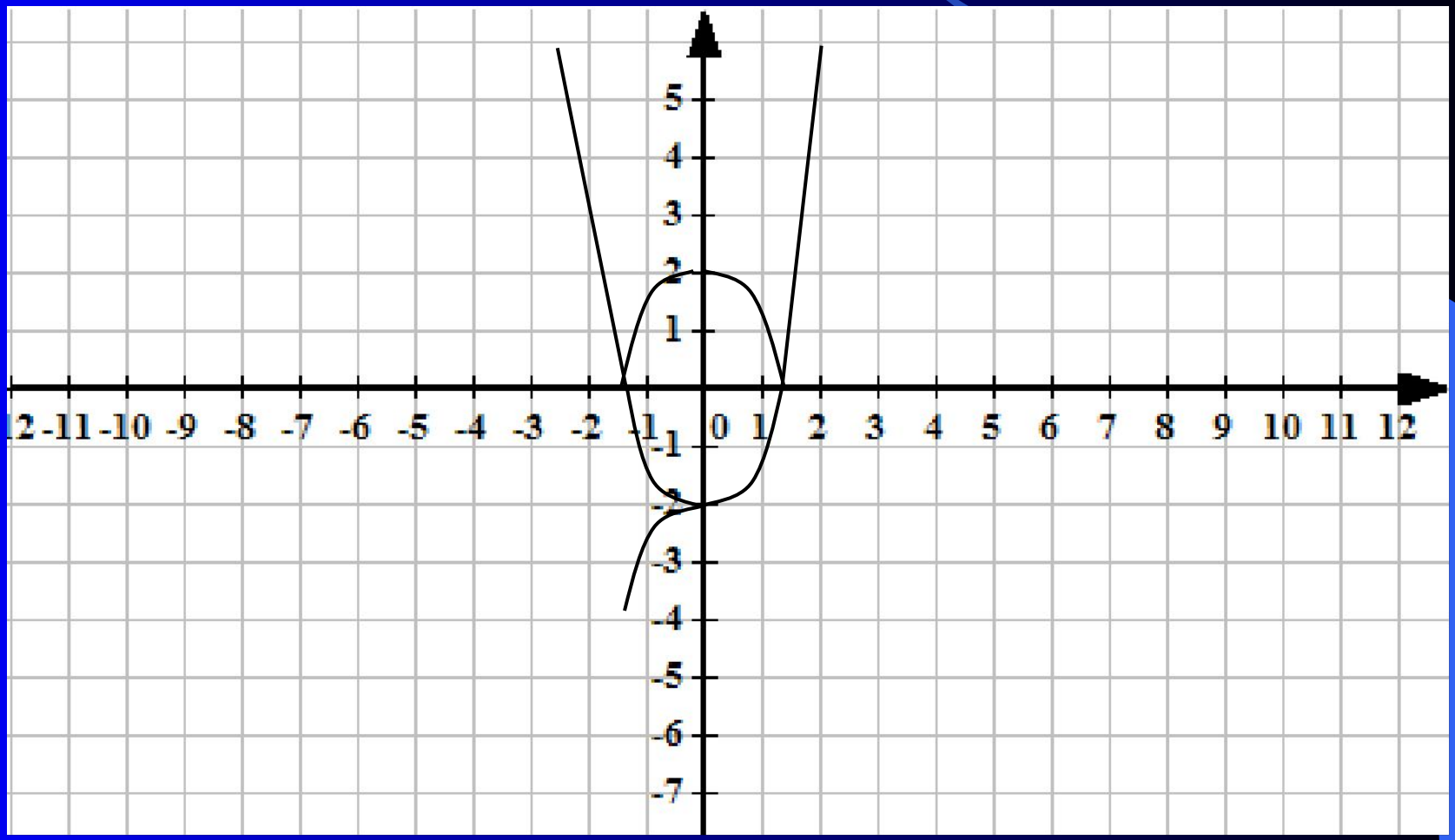

$y = ||x|^3 - 2|$

а) Построить $y = x^3 - 2$ для $x > 0$.

б) Строим часть графика, симметричную построенной относительно оси ОУ

в) Часть графика, расположенные в нижней полуплоскости, преобразовываем на верхнюю полуплоскость симметрично оси ОХ.

Сравнивая оба графика, видим что они одинаковые.

Выводы

- **Для построения графика функции $y = f|(x)|$:**

  1.Построить график функции $y = f(x)$ для $x>0$;

  2.Построить для $x<0$ часть графика, симметричную построенной относительно оси ОУ.

- **Для построения графика функции $y = |f(x)|$**

  1.Построить график функции $y = f(x)$;

  2. На участках, где график расположен в нижней полуплоскости, т.е., где $f(x) <0$, строить кривые, симметричные построенным графикам относительно оси абсцисс.

- **Для построения графика функции $y = |f|(x)|\ |$**

  1. Построить график функции $y = f(x)$ для $x>0$.

  2. Строим вторую часть графика, т. е. построенный график симметрично отражаем относительно ОУ

  3. Участки получившегося графика, расположенные в нижней полуплоскости, преобразовываем на верхнюю полуплоскость симметрично оси ОХ.

Выводы

$y = f|(x)|$

$y = f(x)$, $x>0$

Построить часть для x<0, симметричную относительно оси ОУ

$y = |f(x)|$

$y = f(x)$

Часть графика, расположенного в нижней полуплоскости симметрично отобразить относительно оси ОХ

$y = |f|(x)||$

$y = f(x)$, $x>0$

Построить для x<0 часть графика, симметричную построенной относительно оси ОУ