Муниципальное бюжетноеобразовательное учреждение
средняя общеобразовательная школа № 9
Городской округ г.Выкса Нижегородская область

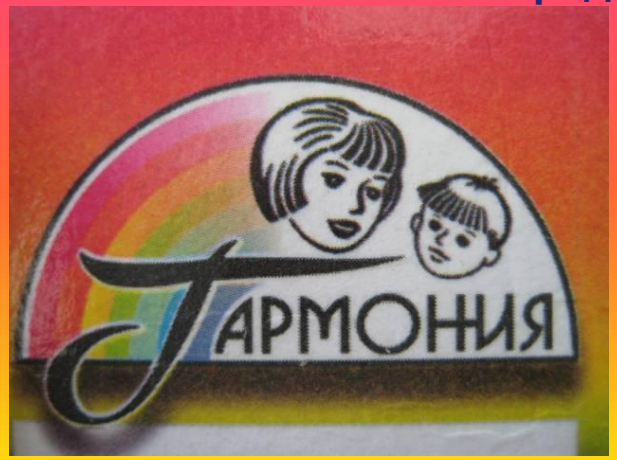

Использование информационно-коммуникационных технологий на уроках математики по УМК*«ГАРМОНИЯ»*

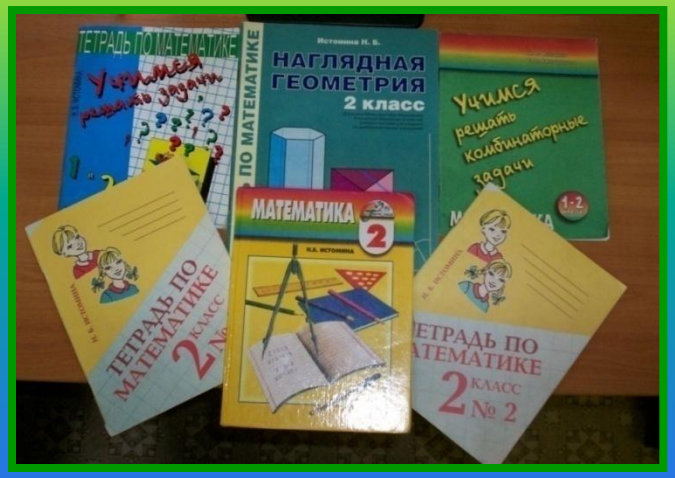

Выполнила:
Аксёнова И.А.
учитель начальных классов
категория высшая

2013

Федеральный Государственный Образовательный СТАНДАРТ

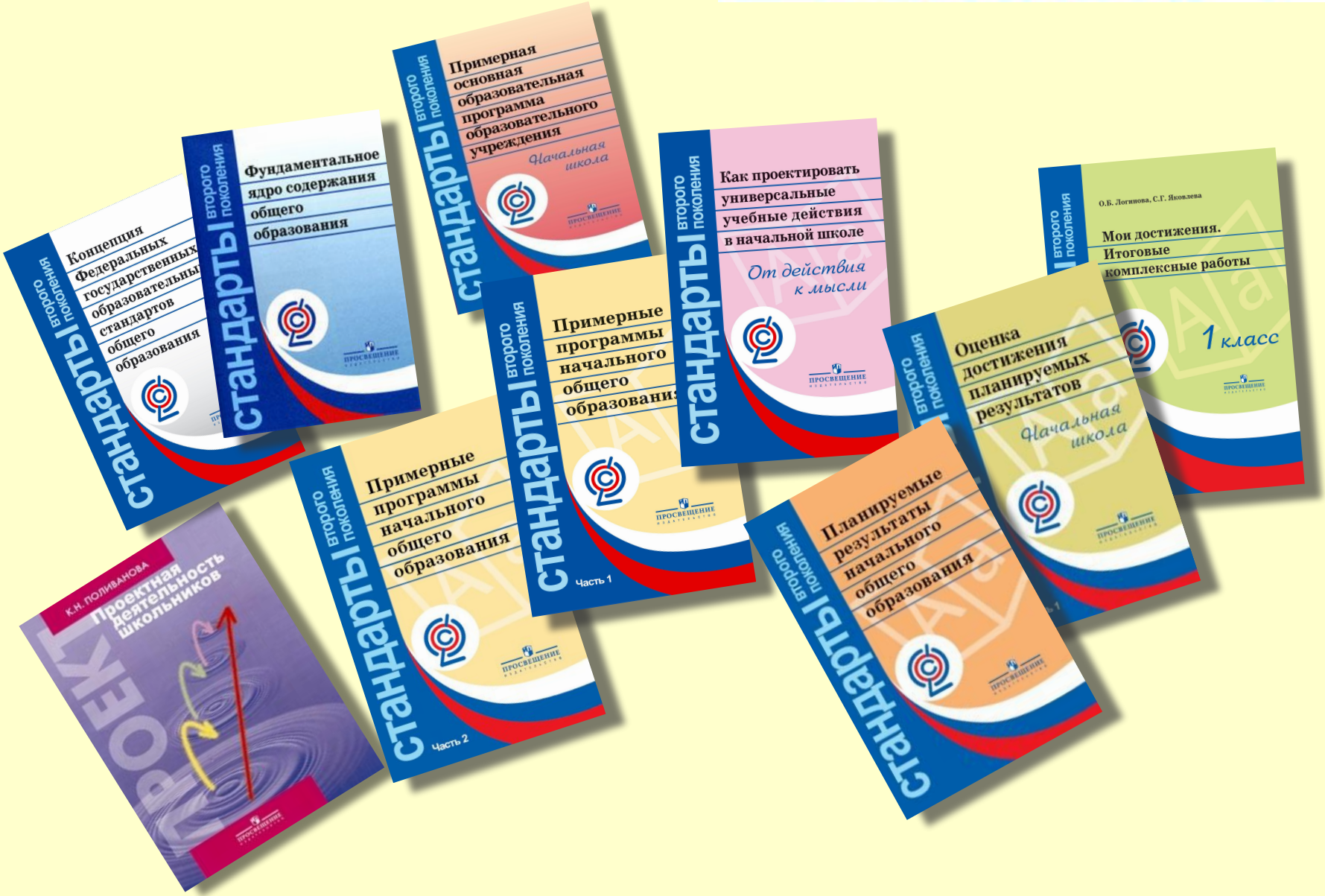

Информационные технологии

Коммуникационные технологии

Информационно-

Коммуникационные

Технологии

Цели использования ИКТ в начальной школе

- развитие способностей ориентироваться в информации разного вида, элементов алгоритмической деятельности, образного и логического мышления;
- овладение практическими способами работы с информацией: ее использование в учебной деятельности и повседневной жизни;
- овладение умениями использовать компьютерную технику для работы с информацией в учебной деятельности и повседневной жизни;
- формирование начальной компьютерной грамотности и элементов информационной культуры;
- воспитание интереса к информационной и коммуникационной деятельности, этических норм работы с информацией, бережного отношения к техническим устройствам.

Использование ИКТ на уроках математики

- развивает познавательные возможности и способности;
- расширяет математический кругозор младших школьников;
- способствует математическому развитию;
- повышает качество математической подготовленности;
- позволяет детям более уверенно ориентироваться в простейших закономерностях окружающей их действительности и активнее использовать математические знания в повседневной жизни.

ФОРМЫ использования ИКТ на уроках

Разработка и использование собственных программ

Интернет

Презентация

Информационно-обучающие программы

Тесты

Тренажёры

Возможности ИКТ:

- создание и подготовка дидактических материалов (варианты заданий, таблицы, памятки, схемы, чертежи, демонстрационные таблицы и т.д.);
- создание мониторингов по отслеживанию результатов обучения и воспитания;
- создание текстовых работ;
- обобщение методического опыта в электронном виде.

Использование ИКТ в обучении направлено на:

- усиление мотивации учения, благодаря новизне работы с компьютером;
- организацию индивидуально - дифференцированного подхода в обучении.

Задания по выбору учащихся

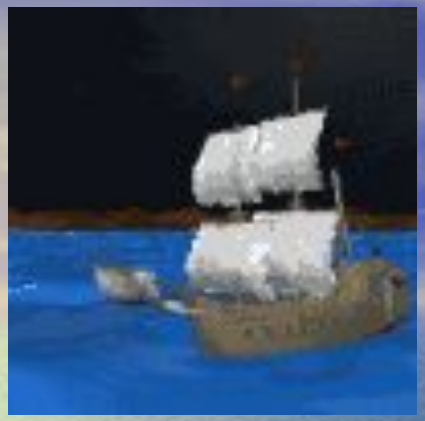

38 и 47

72 и 19

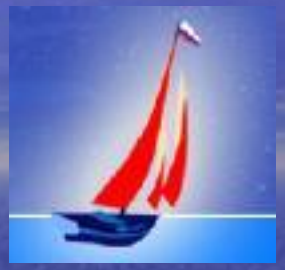

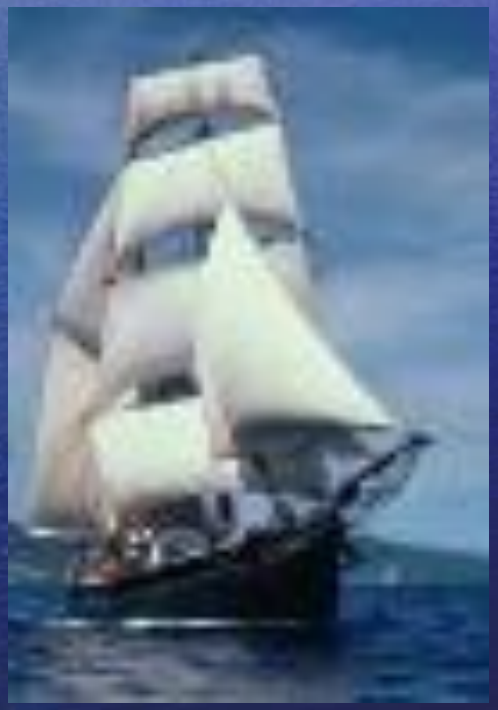

найти сумму и разность

найти сумму

составить неравенства с числовыми выражениями

Дифференциация по степени сложности

28, 7, 4

составить числовые выражениями

составить неравенства с числовыми выражениями

Составить задачи с этими данными

Использование ИКТ в обучении направлено на:

- повышение интенсивности обучения;
- энциклопедичность содержания;
- создание ситуации успеха;
- расширение возможностей получаемой учебной информации.

Расширение возможностей получаемой учебной информации

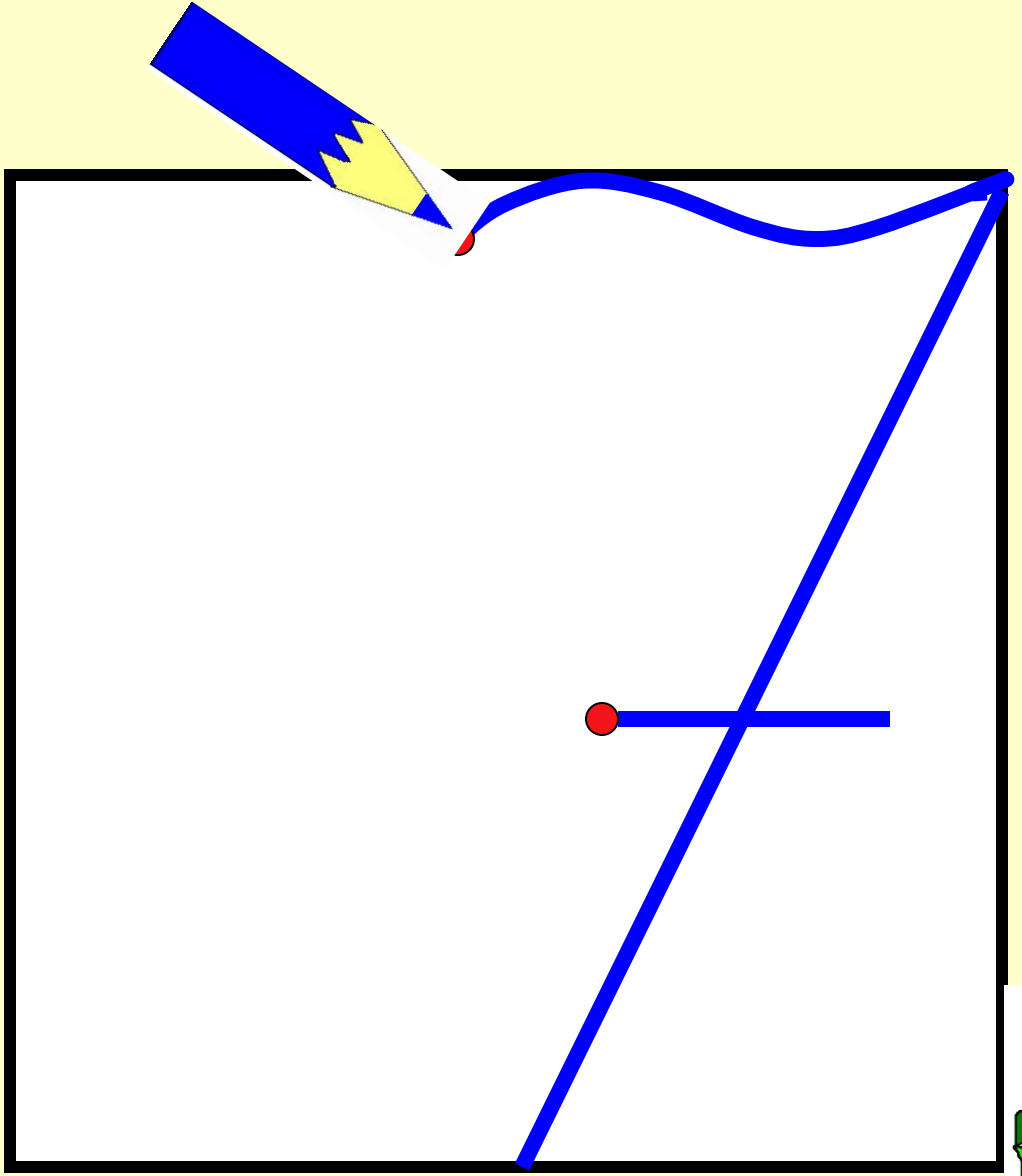

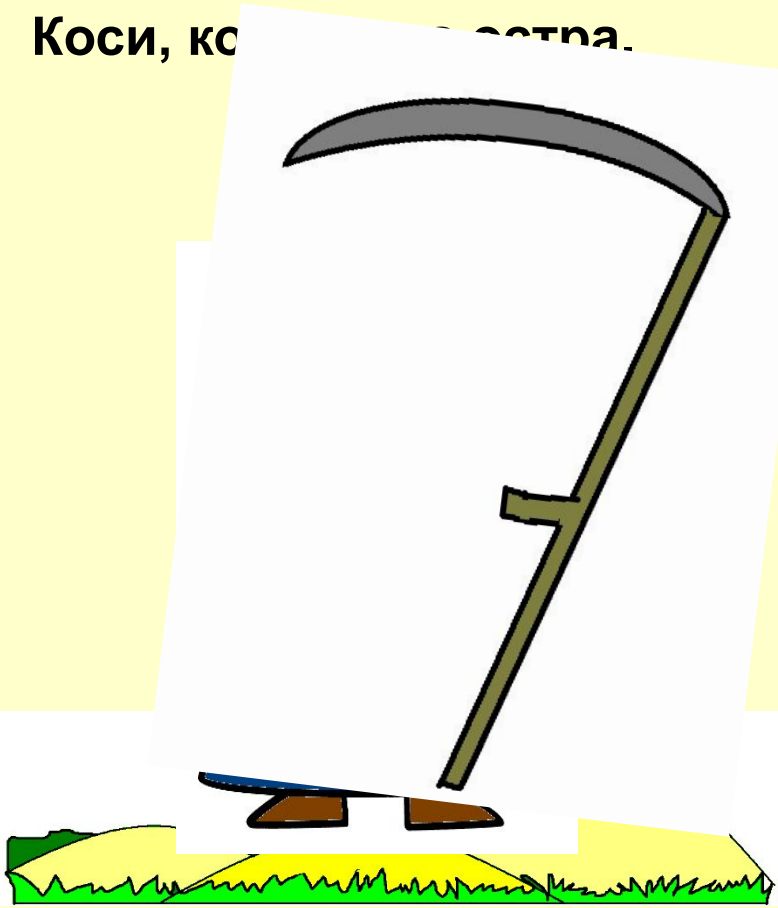

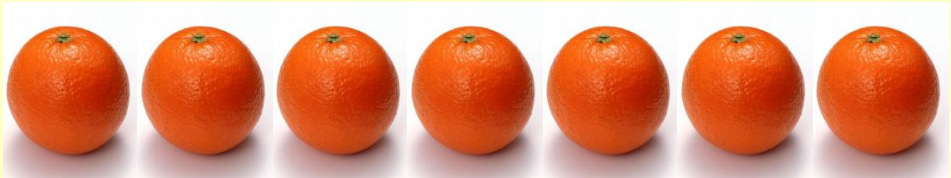

Семь – точно острая коса.

Коси, ко

Использование на этапах урока

- при проведении устного счета;
- во время актуализации знании;
- при объяснении нового материала;
- при закреплении знаний;
- подведение итогов урока;
- домашнее задание.

Организационный момент

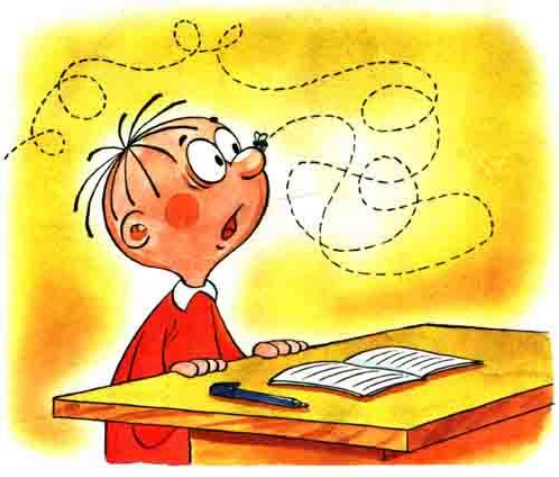

- уметь слушать
- рассуждать
- помогать друг другу
- считать и решать без ошибок

Устный счет

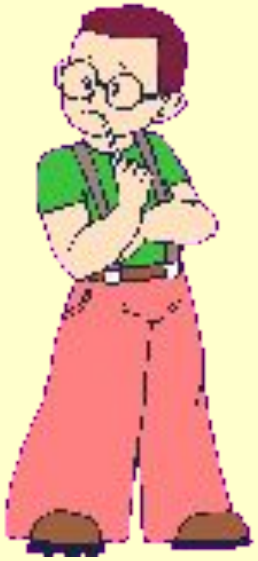

12,16, 20, 24, 28, 32, 36

24, 28, 32, 36

Устный счет

4, 5, 7, 8, 9, 12

2, 45, 63, 4, 81, 6

Чётные числа уменьшить в **2** раза**,** а нечетные числа увеличить в **9** раз

Устный счет

По какому признаку можно разбить числа на две группы?

8540

408

2970

2901

604

107

780

208

3750

Устный счет

В каких числах сумма цифр равна 19?

5095

6080

708

9540

2030

2330

1208

4560

Актуализация знаний

Назовите величины в порядке возрастания:

Какая величина «лишняя»?

18009м

6027дм

4078 кг

5407км

3080см

Изучение нового материала

ПРЯМОУГОЛЬНИК И КВАДРАТ

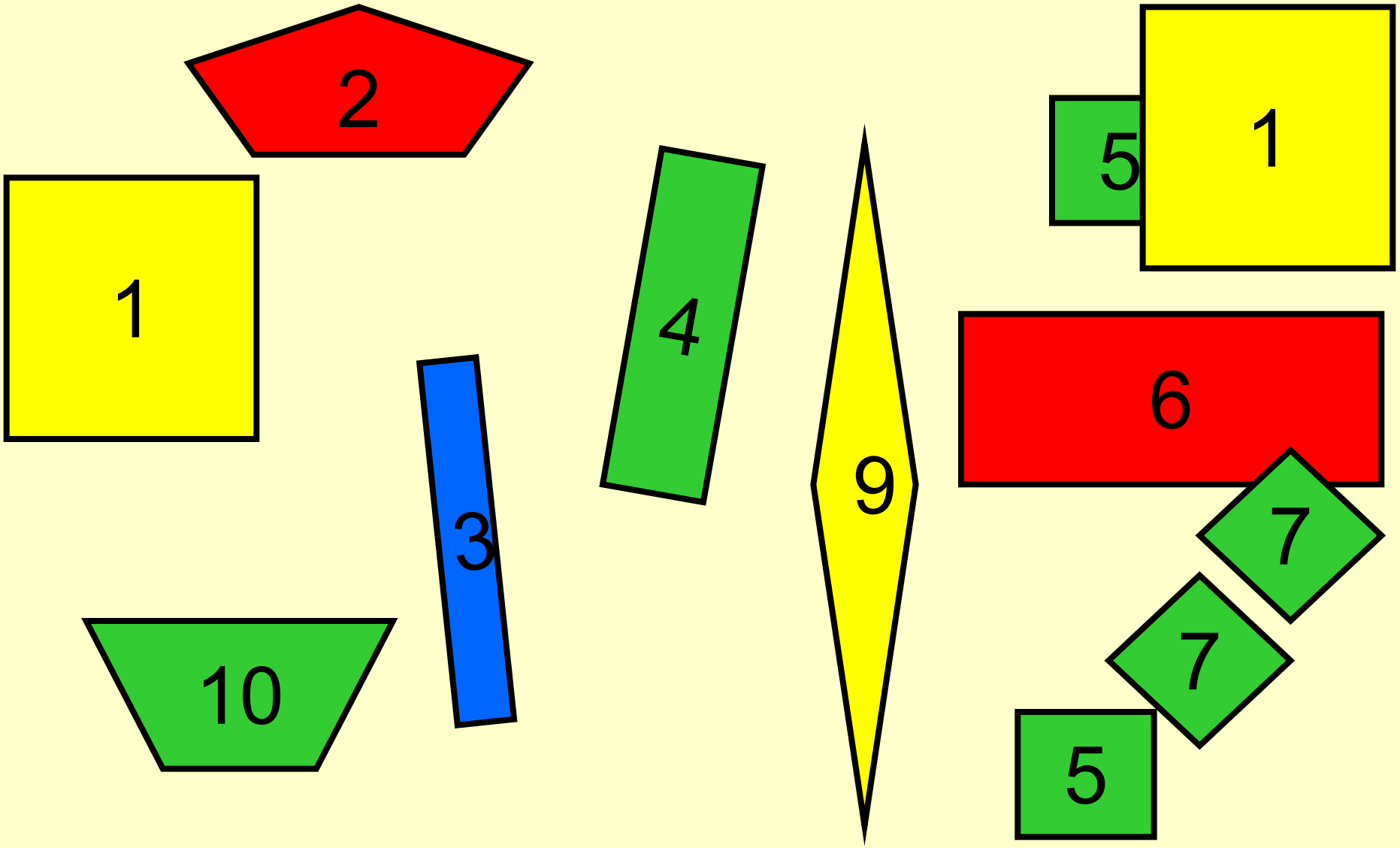

Изучение нового материала

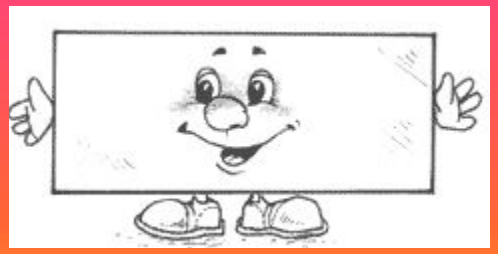

- *4 угла*
- *все углы прямые*
- *4 стороны*
- *противоположные стороны равны*

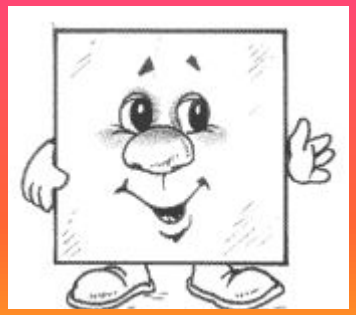

- *4 угла*
- *все углы прямые*
- *4 стороны*
- *все стороны равны*

Изучение нового материала

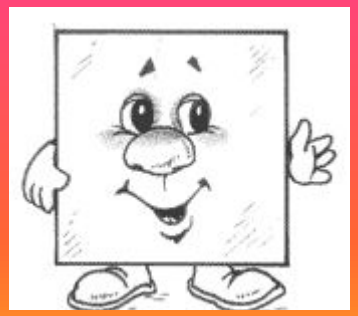

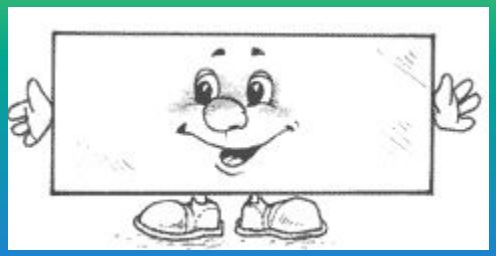

- **Любой квадрат – это прямоугольник**

- **Не каждый прямоугольник –это квадрат**

Изучение нового материала

Построение чертежа

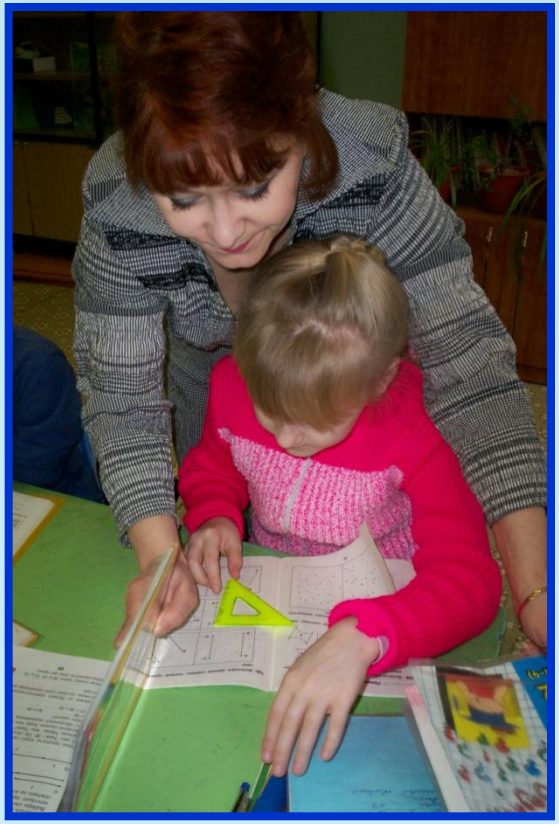

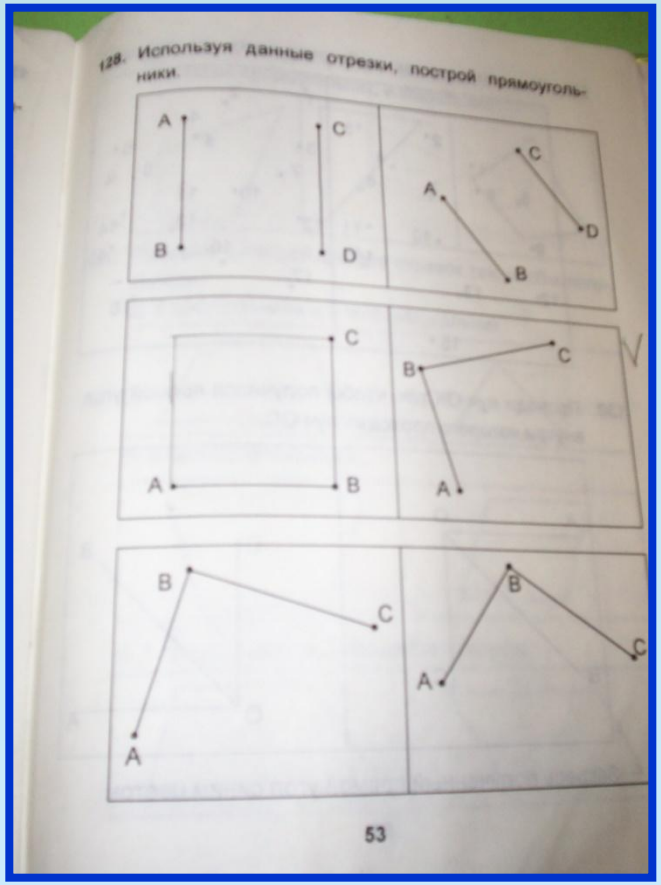

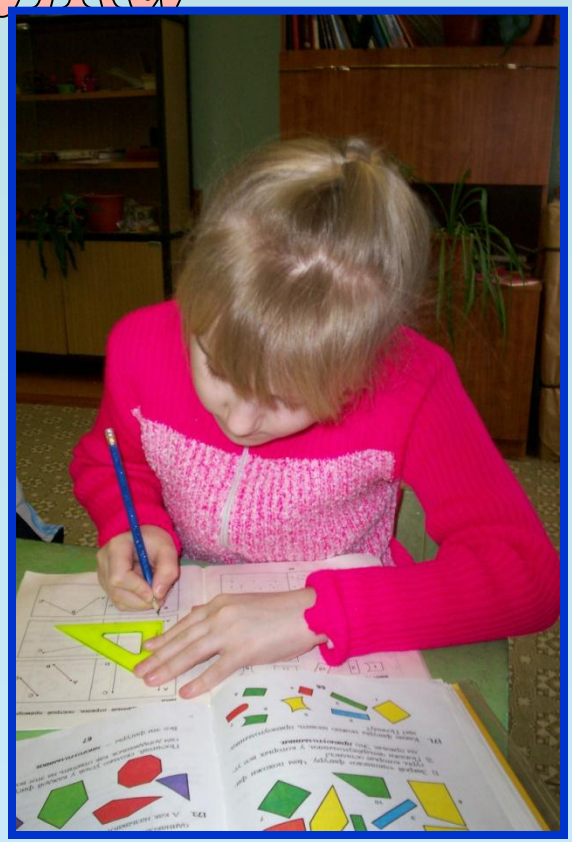

ИНСТРУКТАЖ

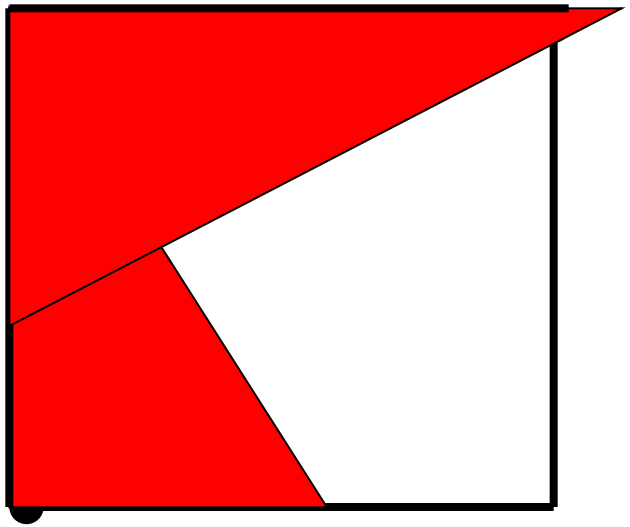

Закрепление нового материала

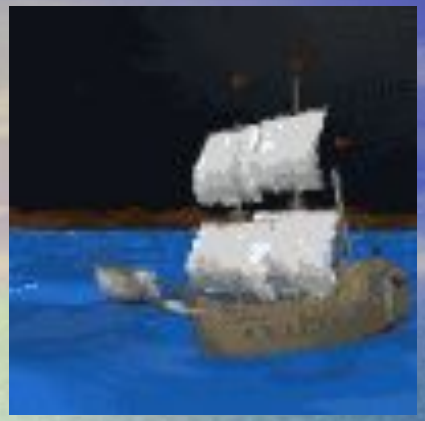

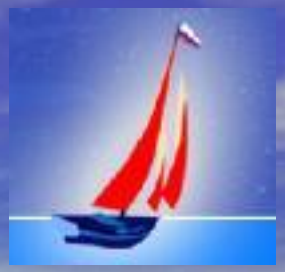

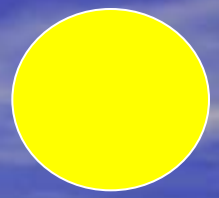

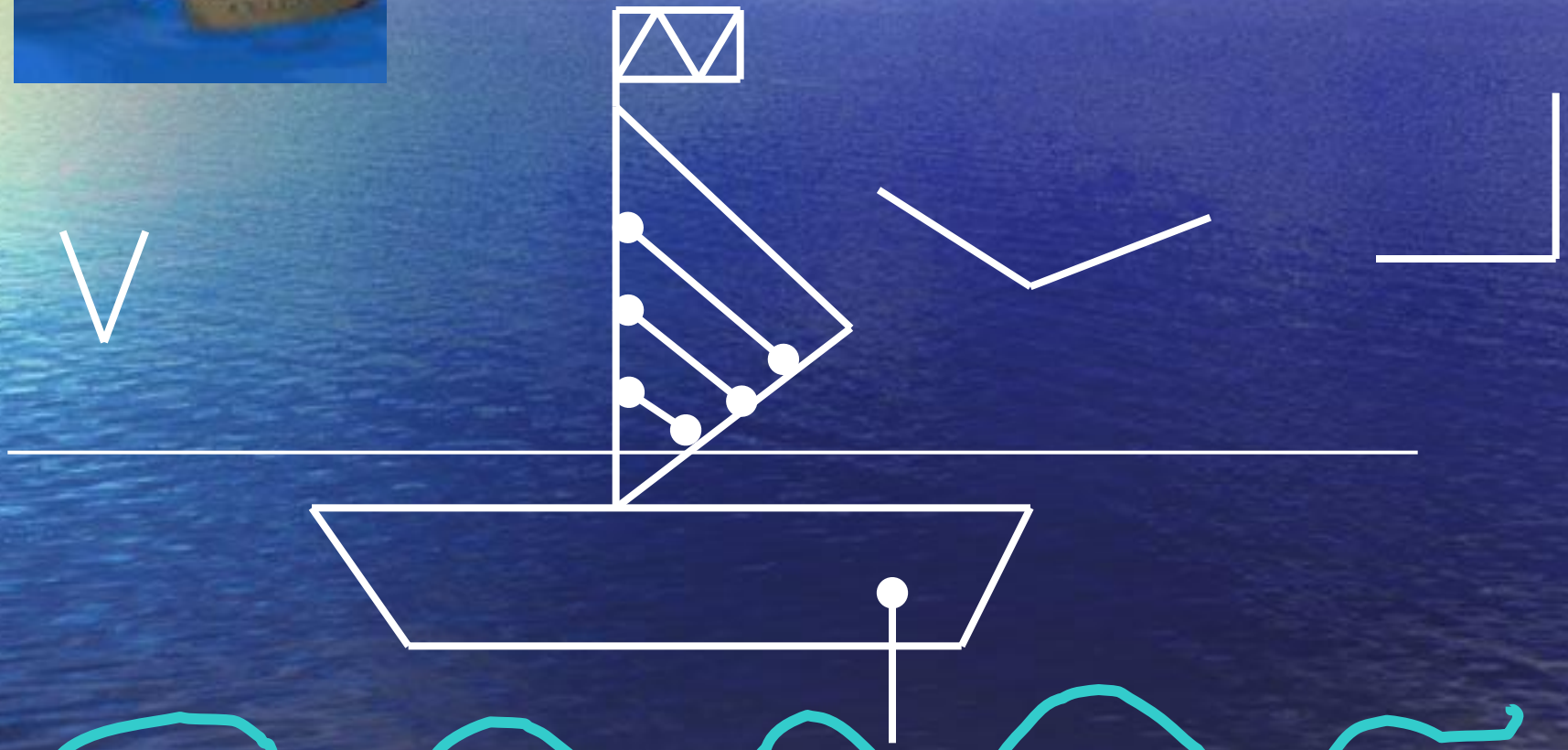

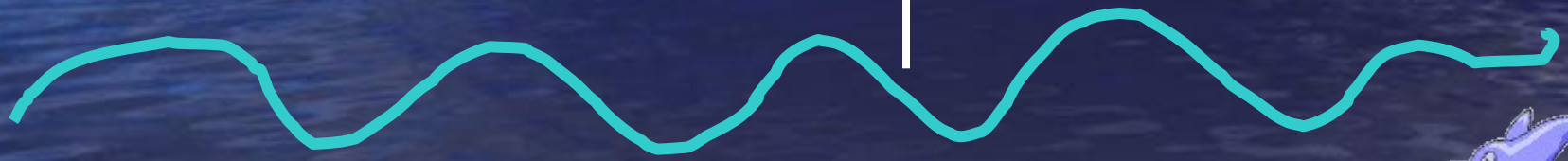

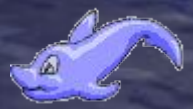

Закрепление нового материала

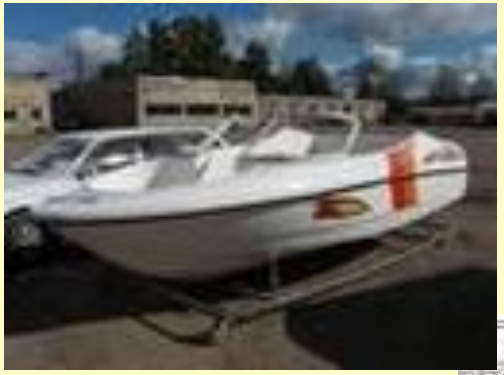

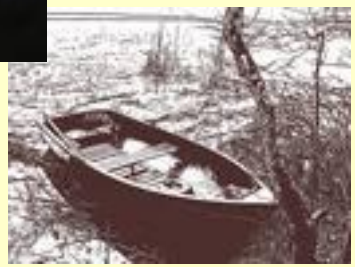

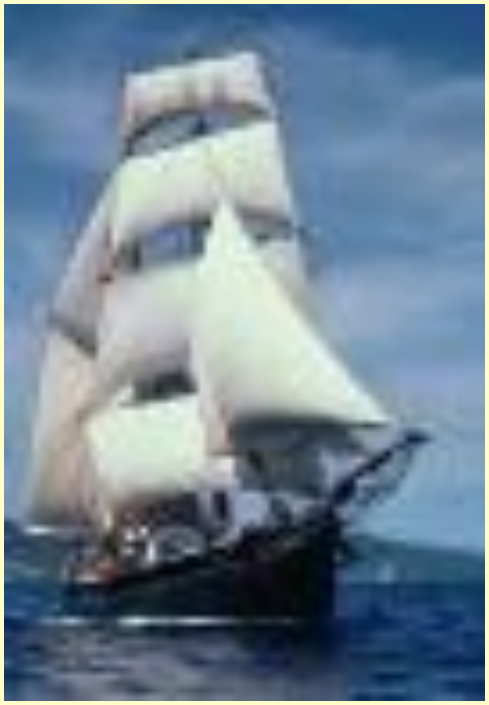

Закрепление нового материала

Если число увеличить в несколько раз, то выполняем действие . . .

умножение

Если число уменьшить в несколько раз, то выполняем действие . . .

деление

Чтобы узнать во сколько раз одно число больше или меньше другого, надо . . .

большее число разделить на меньшее

Закрепление нового материала

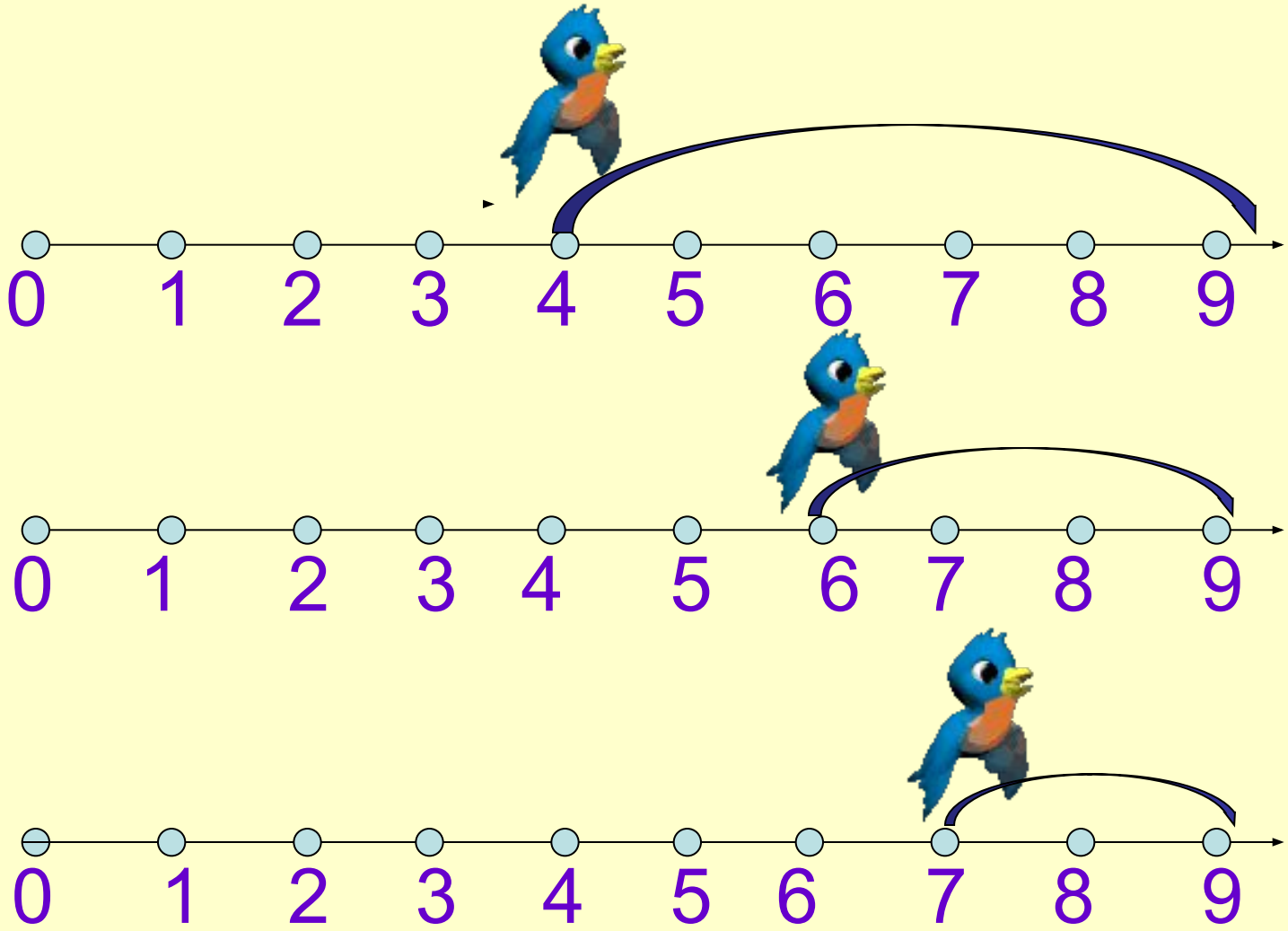

7 + 2 = 9 **4 + 5 = 9** **6 + 3 = 9**

Закрепление нового материала

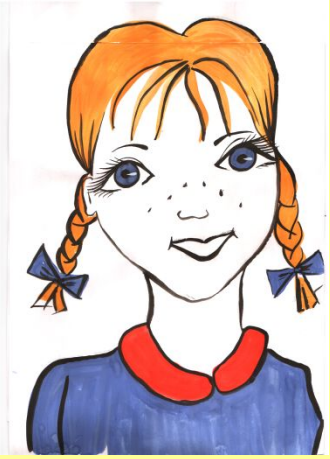

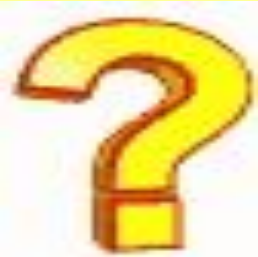

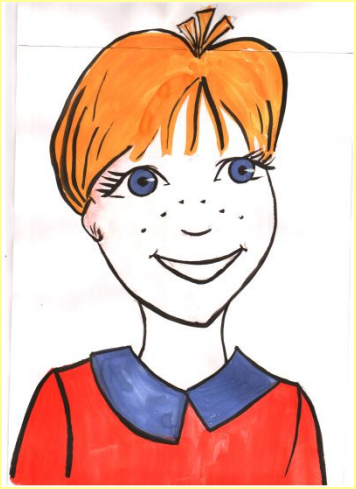

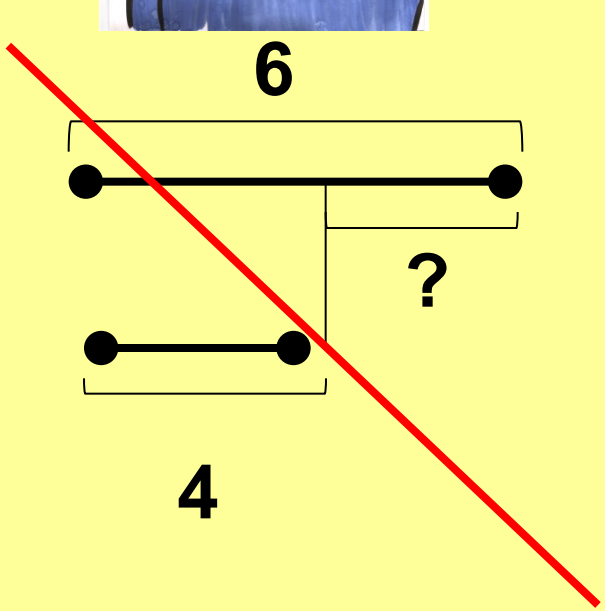

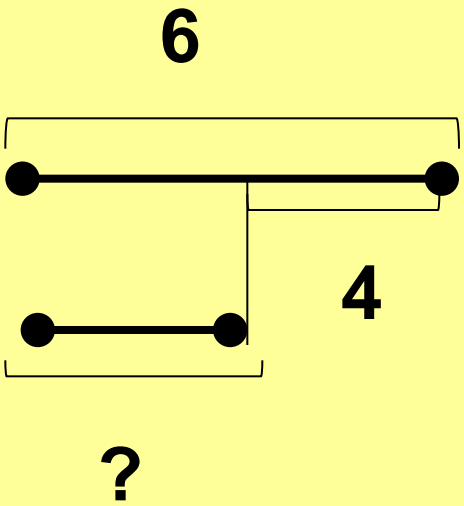

Закрепление нового материала

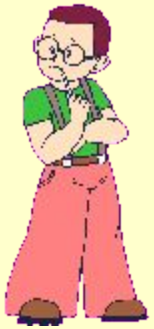

63 ...

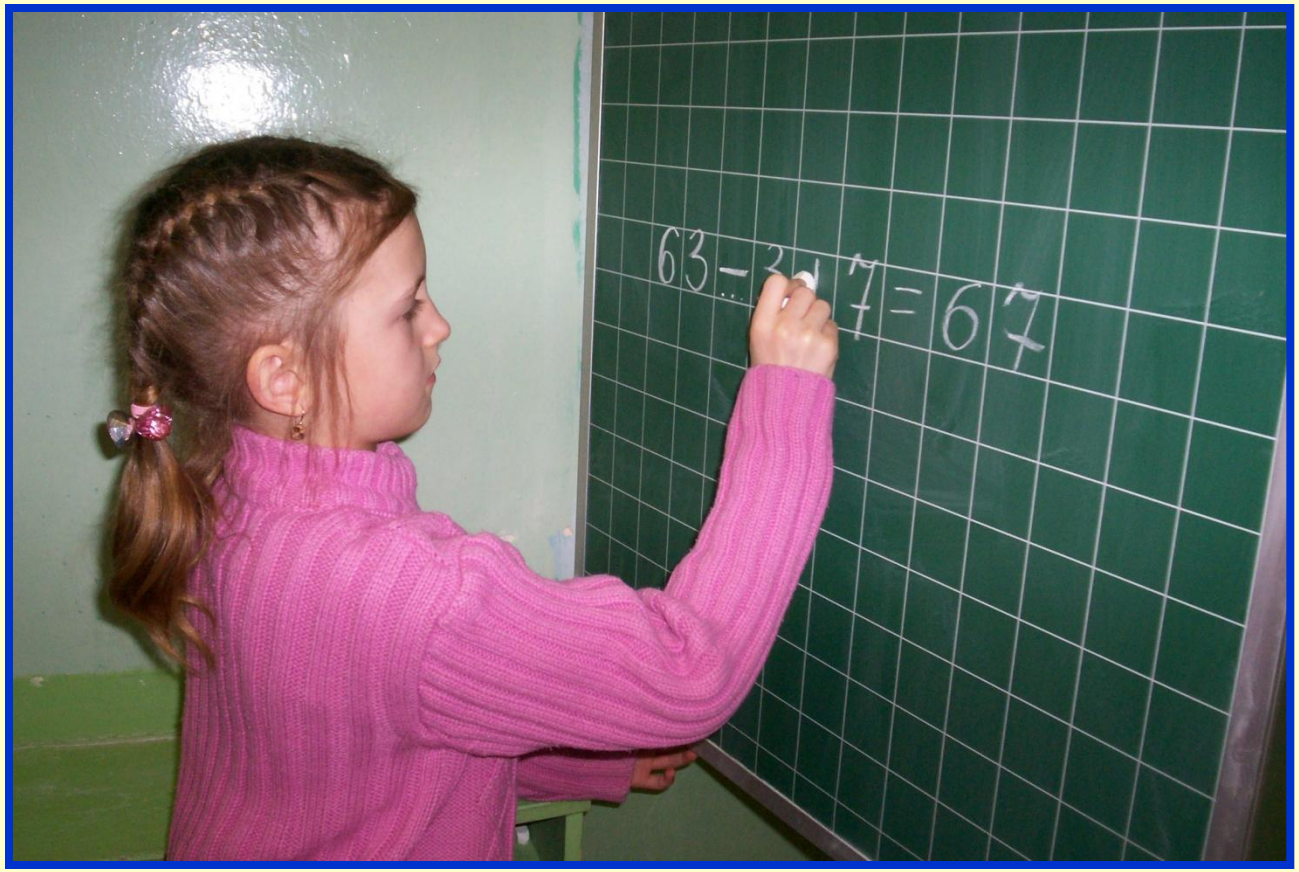

3...7 = 67

Закрепление нового материала

Логические задачи

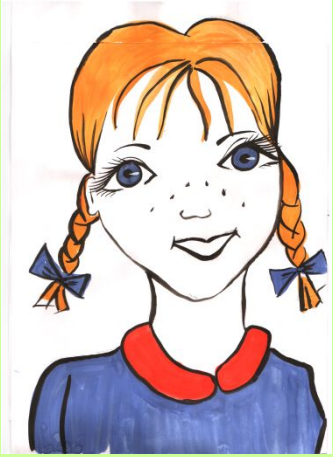

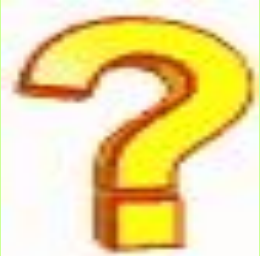

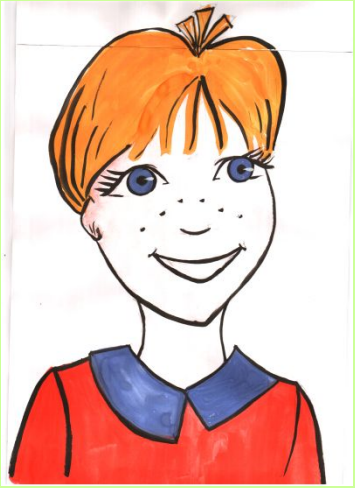

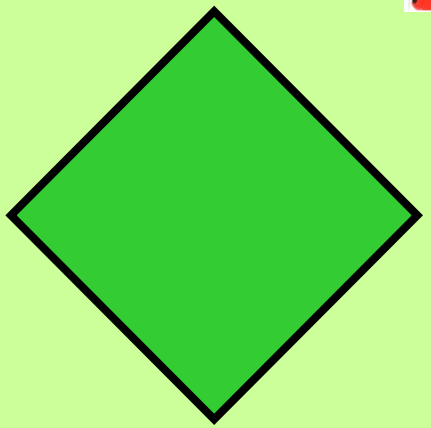

- Маша назвала эту фигуру прямоугольником, а Миша –квадратом. Кто из них прав?
- Маша начертила квадрат, но Мише сказала, что это прямоугольник. Не ошиблась ли Маша?
- Учительница предложила Мише начертить прямоугольник, а Миша начертил квадрат. Правильно ли Миша выполнил задание?

прямоугольник квадрат

Повторение изученного материала

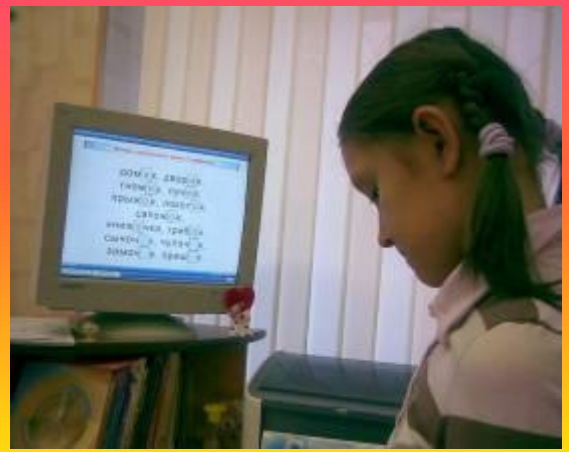

Компьютерное тестирование

Выполнение заданий в программе «CoolTest v1.3»

(авторы тестовых заданий по математике 1-4 классы Истомина Н. Б., Горина О.П.)

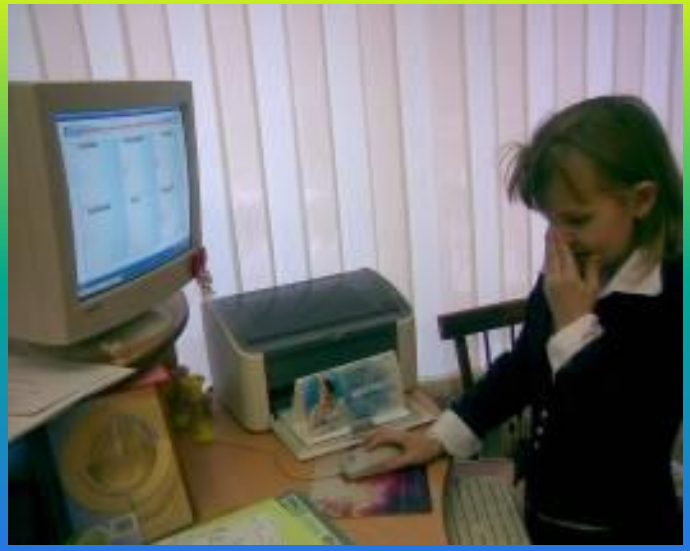

СПАСИБО ЗА ВНИМАНИЕ!

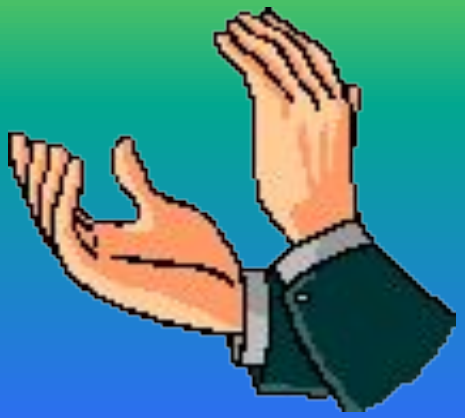