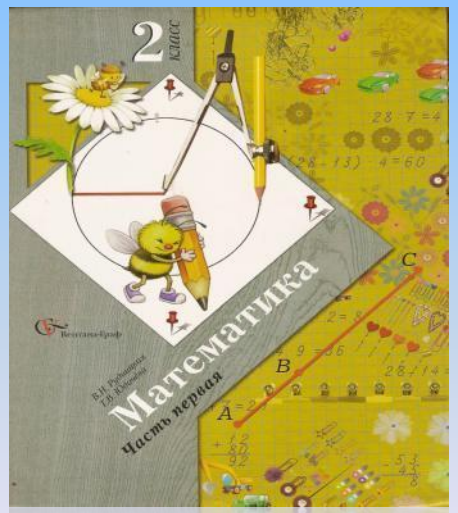

Умножение числа 3

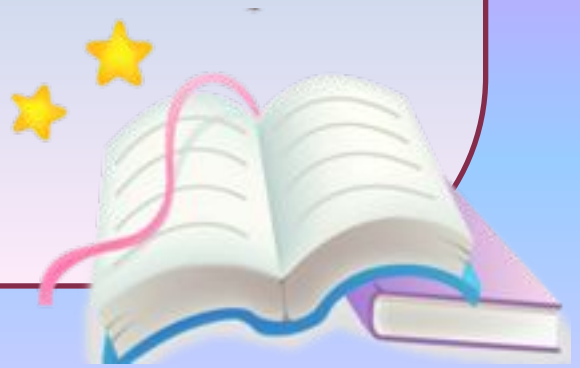

1.

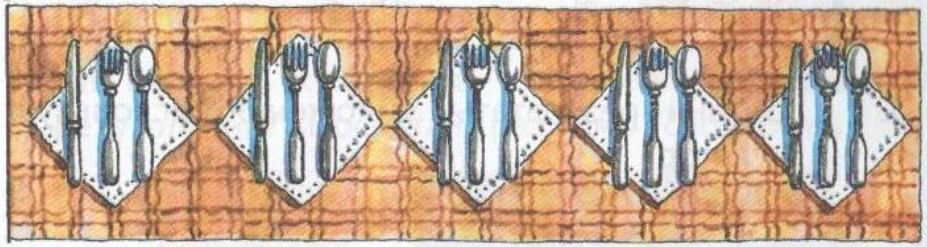

Для гостей разложили столовые приборы: ложки, ножи, вилки. Сколько на рисунке столовых приборов?

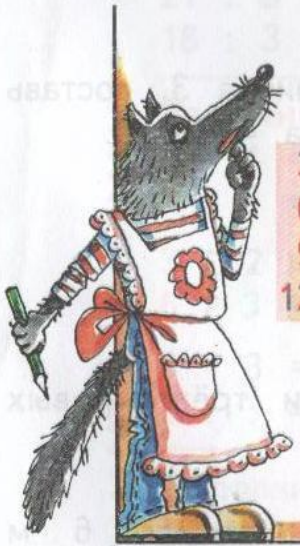

Как решил задачу Волк и как — Заяц? Кто из них быстрее справился с заданием? Почему?

3	+	3	=	6
6	+	3	=	9
9	+	3	=	12
12	+	3	=	15

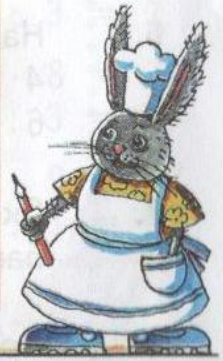

Таблица умножения числа 3

3	·	1	=	3
3	·	2	=	6
3	·	3	=	9
3	·	4	=	12
3	·	5	=	15
3	·	6	=	18
3	·	7	=	21
3	·	8	=	24
3	·	9	=	27

2. Вычисли.

$3 \cdot 2$ $3 \cdot 7$ $3 \cdot 9$

$3 \cdot 6$ $3 \cdot 4$ $3 \cdot 5$

КАРТОЧКА-ПОМОЩНИЦА

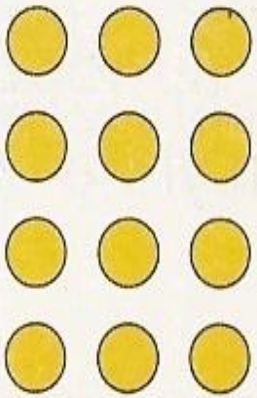

$3 \cdot 4 = 12$

$3 \cdot 4$

$3 \cdot 8$

$3 \cdot 2$

$3 \cdot 7$

$3 \cdot 5$

$3 \cdot 6$

$3 \cdot 9$

$3 \cdot 3$

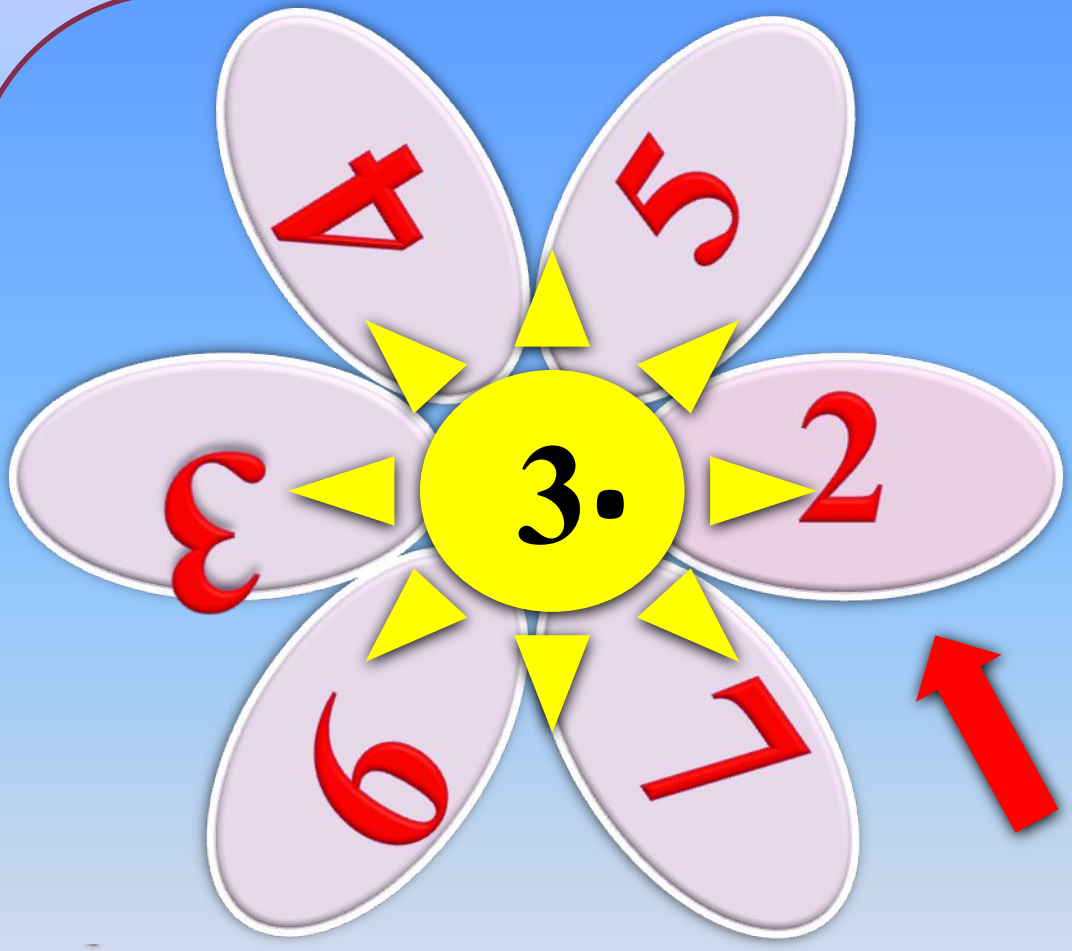
3.
2
7
6
3
4
5

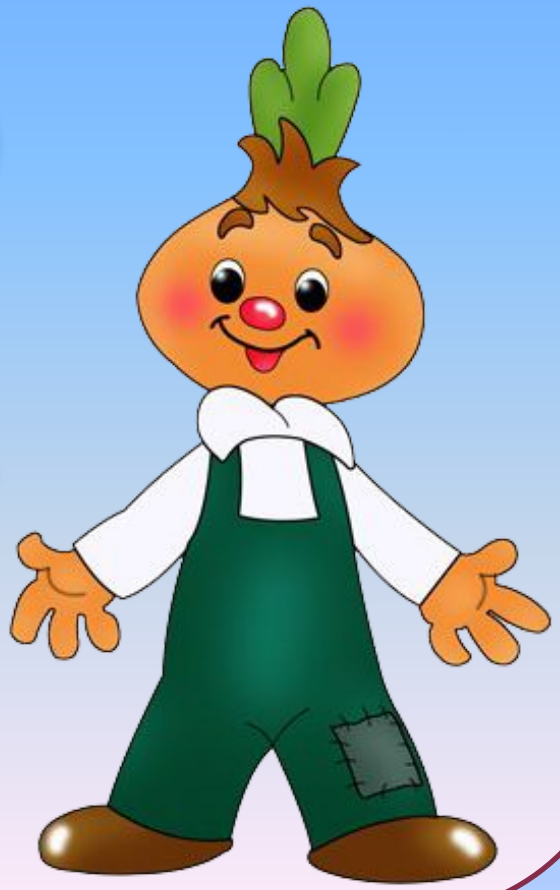

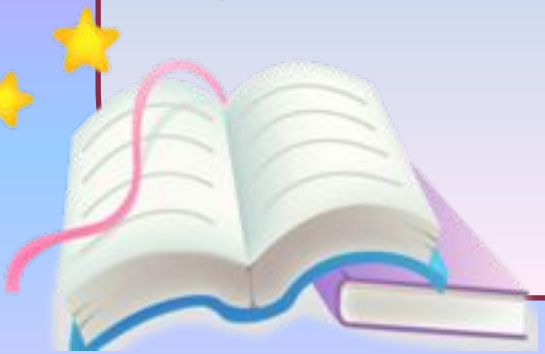

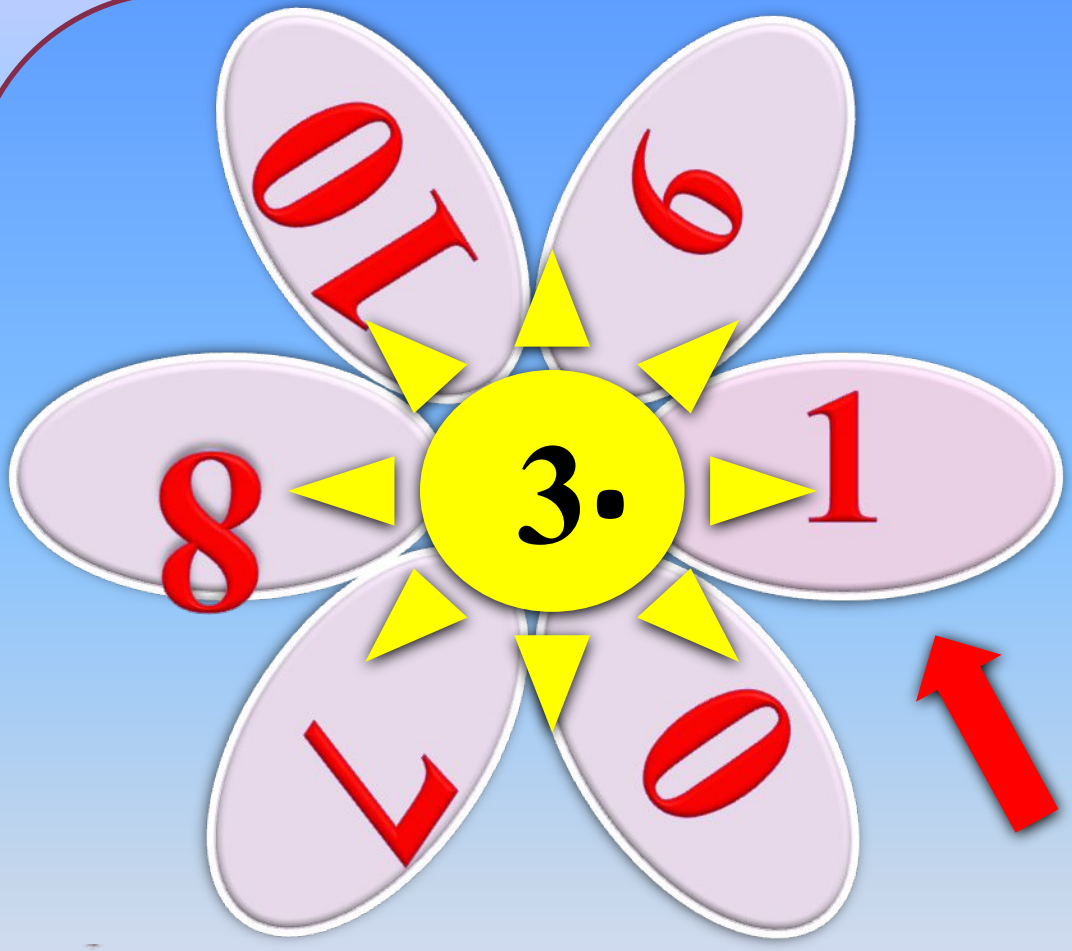
3.
1
0
7
8
10
9

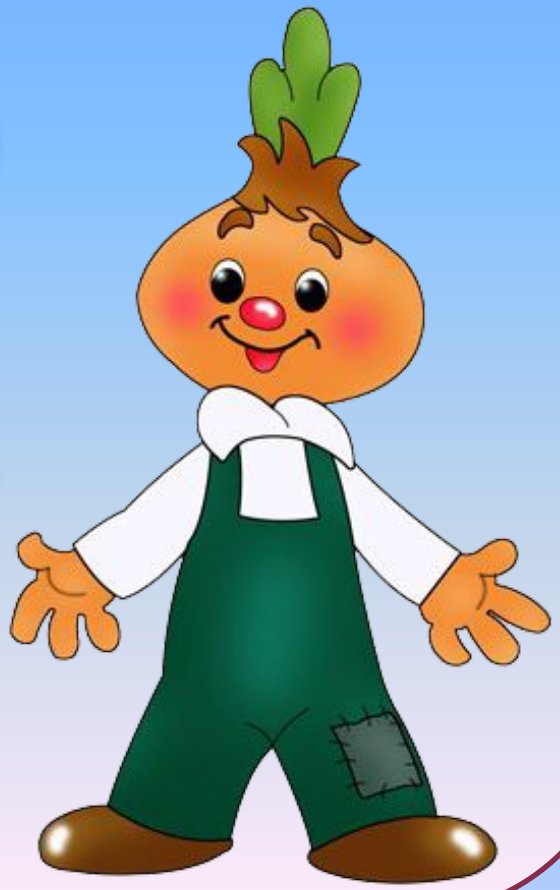

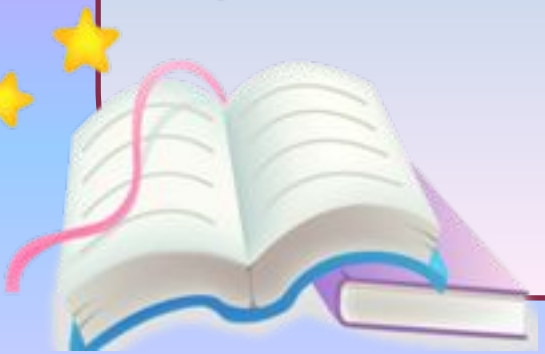

7.

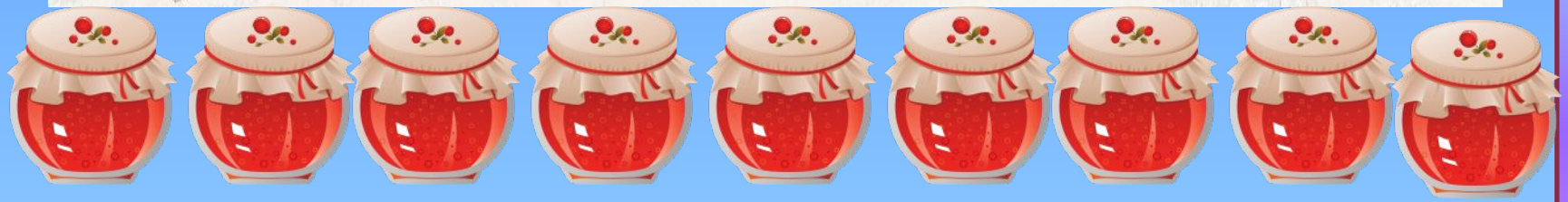

Сколько литров сока в девяти трёхлитровых банках?

3 3 3 3 3 3 3 3 3